بسم الله الرحمن الرحیم

نقشه‌کشی تأسیسات

رشتهٔ تأسیسات

زمینهٔ صنعت

شاخهٔ آموزش فنی و حرفه‌ای

شمارهٔ درس ۱۸۵۵

۶۹۶ نقشه‌کشی تأسیسات/ مؤلفان : داود بیطرفان، رضا افشاری نژاد، محمد قربانی، حسن ضیغمی ،
ن۹۱۸ محمد فرخ‌زاد. ــ تهران : شرکت چاپ و نشر کتاب‌های درسی ایران، ۱۳۹۳.
۱۳۹۳ ۲۵۴ص. : مصور. ــ (آموزش فنی و حرفه‌ای؛ شمارهٔ درس ۱۸۵۵)

متون درسی رشتهٔ تأسیسات، زمینهٔ صنعت.

برنامه‌ریزی و نظارت، بررسی و تصویب محتوا : کمیسیون برنامه‌ریزی و تألیف کتاب‌های درسی رشتهٔ تأسیسات دفتر تألیف کتاب‌های درسی فنی و حرفه‌ای و کاردانش وزارت آموزش و پرورش.

۱. تأسیسات ــ رسم فنی .۲. رسم فنی. افشاری نژاد، رضا. الف. ایران. وزارت آموزش و پرورش. دفتر تألیف کتاب‌های درسی فنی و حرفه‌ای و کاردانش. ب. عنوان. ج. فروست.

۱۳۹۳

همکاران محترم و دانش‌آموزان عزیز :

پیشنهادات و نظرات خود را دربارهٔ محتوای این کتاب به نشانی تهران ـ صندوق پستی شمارهٔ ۴۸۷۴/۱۵ دفتر تألیف کتاب‌های درسی فنی وحرفه‌ای و کاردانش، ارسال فرمایند.

پیام‌نگار (ایمیل) **info@tvoccd.Roshd.ir**

وب‌گاه (وب‌سایت) **www.tvoccd.medu.ir**

وزارت آموزش و پرورش
سازمان پژوهش و برنامه‌ریزی آموزشی

برنامه‌ریزی محتوا و نظارت بر تألیف : **دفتر تألیف کتاب‌های درسی فنی و حرفه‌ای و کاردانش**

نام کتاب : **نقشه کشی تأسیسات ـ ۴۹۷**

مؤلفان : **محمد فرخزاد** (بخش ۱)، **رضا افشاری نژاد، داود بیطرفان، محمد قربانی و حسن ضیغمی**

اعضای کمیسیون تخصصی : **سیدحسن میرمنتظری، محسن جعفرآبادی، احمد آقازاده و امیر لیلازمهرآبادی**

آماده‌سازی و نظارت برچاپ و توزیع : **ادارهٔ کلّ نظارت بر نشر و توزیع مواد آموزشی**

تهران : خیابان ایرانشهر شمالی ـ ساختمان شمارهٔ ۴ آموزش و پرورش (شهید موسوی)

تلفن : ۹ـ ۸۸۸۳۱۱۶۱، دورنگار : ۸۸۳۰۹۲۶۶، کد پستی : ۱۵۸۴۷۴۷۳۵۹،

وب سایت : www.chap.sch.ir

مدیر امور فنی و چاپ : **سیّداحمد حسینی**

رسام : **ابوالفضل شریفیان**

طراح جلد : **مریم کیوان**

صفحه‌آرا : **حمید ثابت کلاچاهی**

حروفچین : **فاطمه باقری‌مهر**

مصحح : **علیرضا کاهه، علیرضا ملکان**

امور آماده‌سازی خبر : **سپیده ملک‌ایزدی**

امور فنی رایانه‌ای : **حمید ثابت‌کلاچاهی، ناهید خیام‌باشی، مریم دهقان‌زاده**

ناشر : **شرکت چاپ و نشر کتاب‌های درسی ایران : تهران ـ کیلومتر ۱۷ جادّهٔ مخصوص کرج ـ خیابان ۶۱ (دارو پخش)**

تلفن : ۵ ـ ۴۴۹۸۵۱۶۱، دورنگار : ۴۴۹۸۵۱۶۰، صندوق پستی : ۱۳۹ـ ۳۷۵۱۵

چاپخانه : **شرکت چاپ و نشر کتاب‌های درسی ایران «سهامی خاص»**

سال انتشار و نوبت چاپ : **چاپ چهارم ۱۳۹۳**

حقّ چاپ محفوظ است.

شابک ۳-۱۹۳۶-۰۵-۹۶۴-۹۷۸ ISBN 978-964-05-1936-3

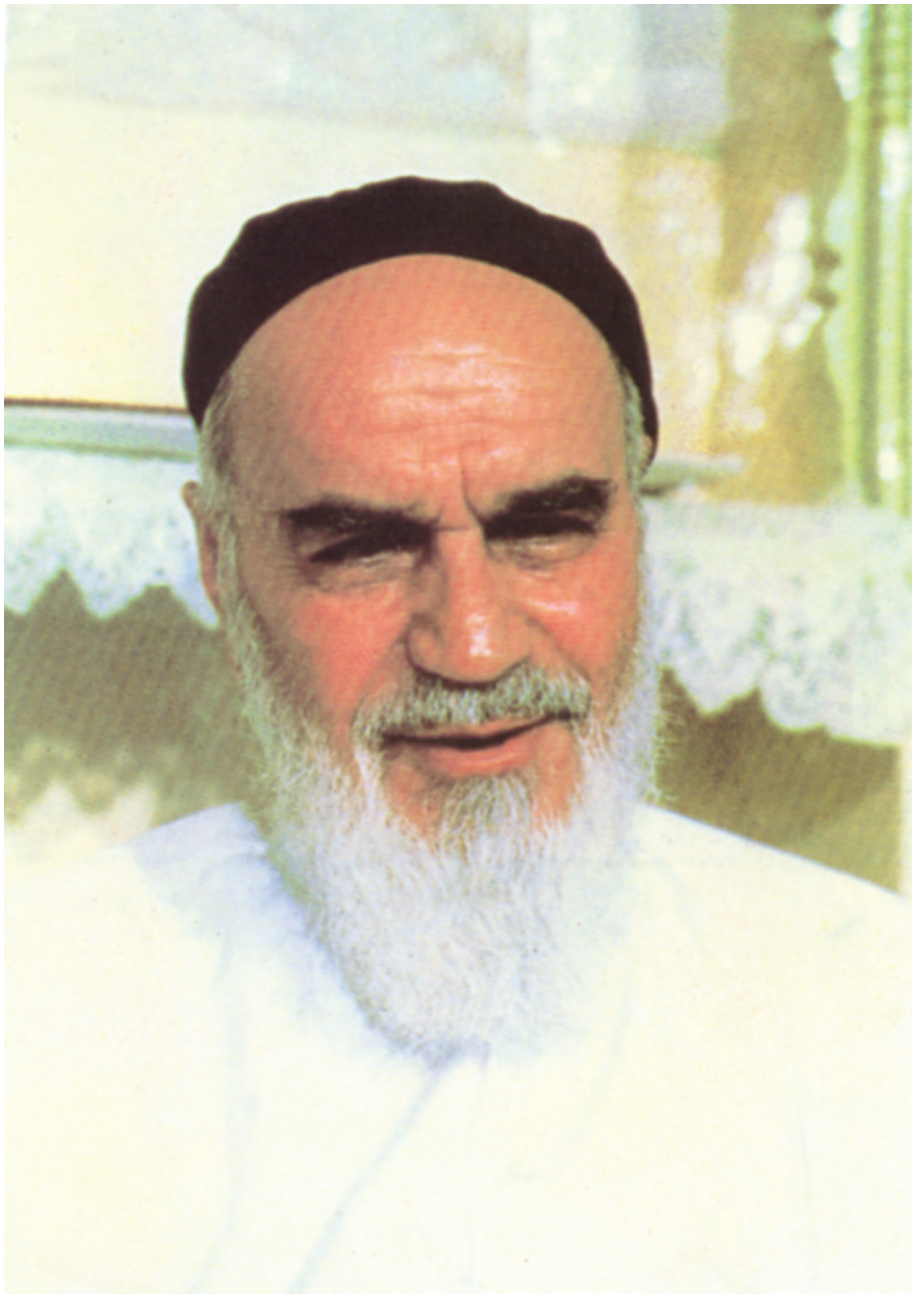

اگر مهلت پیدا کنیم این کشور را بـه برکت این جـوان‌های عـزیز بـه آنجایی مـی‌رسانیم که احتیاجش در هر امری، از کشورهای دیگر منقطع گردد.

امام خمینی «قدّس‌سرّه الشّریف»

فهرست

بخش اوّل : استفاده از نرم‌افزار اتوکد در نقشه‌کشی

فصل اوّل ــ استفاده از اتوکد در ترسیمات مقدماتی	۲
۱ــ۱ــ محیط اصلی اتوکد	۳
۲ــ۱ــ نوار ابزارها	۳
۳ــ۱ــ بازگشت از فرمان اجراشده	۵
۴ــ۱ــ ورود اطلاعات به فرمان	۶
۵ــ۱ــ کاربرد دکمهٔ Enter	۶
۶ــ۱ــ سیستم‌های مختصات اتوکد	۷
سیستم مختصات عمومی‌دکارتی	۷
سیستم مختصات نسبی دکارتی	۷
سیستم مختصات قطبی	۸
سیستم مختصات نسبی قطبی	۸
۷ــ۱ــ ترسیم با استفاده از شکل‌های اولیه	۹
خط	۹
مستطیل	۱۱
دایره	۱۱
کمان	۱۲
بیضی	۱۳
منحنی	۱۴
چندضلعی منتظم	۱۴
چندخطی	۱۵
۸ــ۱ــ ابزارهای کمکی ترسیم در اتوکد	۱۷
روشن و خاموش کردن ابزار کمکی	۱۷
ابزار گیرهٔ شکل‌ها	۱۸
ابزار افقی و عمودی	۲۰
ابزار ترسیم مدولار	۲۱
ترسیم ایزومتریک	۲۳
۹ــ۱ــ چکیدهٔ فرمان‌ها	۲۳

فصل دوم ــ عملیات تکمیلی بر روی شکل‌ها	۲۵
۱ــ۲ــ بزرگ‌نمایی و کوچک‌نمایی صفحه ترسیم	۲۶
کاربرد هرکدام از فرمان‌های Zoom	۲۶
جابه‌جایی مسطح دید در صفحهٔ ترسیم	۲۷
بازسازی نمایش در صفحهٔ ترسیم	۲۸
تغییر واحدهای نمایش و ترسیم	۲۸
۲ــ۲ــ استخراج مشخصات اشکال	۲۹
۳ــ۲ــ هاشورزدن	۳۰
۴ــ۲ــ رنگ‌آمیزی	۳۲
۵ــ۲ــ نشانه‌گذاری با نقطه	۳۲
۶ــ۲ــ نگارش متن در اتوکد	۳۴
نگارش متن فارسی در اتوکد	۳۷
۷ــ۲ــ ویرایش شکل‌ها در اتوکد	۳۹
ترکیب اجرای انتخاب شکل‌ها	۳۹
روش‌های انتخاب شکل‌ها	۳۹
۸ــ۲ــ فرمان‌های ویرایش شکل‌ها	۴۰
حذف	۴۰
جابه‌جایی	۴۰
کپی	۴۱
دَوَران	۴۲
آرایه‌سازی یا کپی منظم	۴۲
قرینه‌سازی	۴۴
تغییر مقیاس	۴۶
کشیدگی خطی	۴۶
کپی موازی	۴۷
قطع	۴۷
قطع در یک نقطه	۴۸
تلاشی شکل‌ها	۴۸
پخ زدن یا کج کردن گوشه‌ها	۴۸
گرد کردن	۴۹
اصلاح لبه‌ها و تقاطع‌ها	۴۹
امتداد دادن شکل‌ها	۵۱

فصل سوم ــ آماده‌سازی نقشه‌ها	۵۳
۱ــ۳ــ ایجاد لایه‌ها و مدیریت اجزای نقشه درون لایه‌ها	۵۴
ویژگی‌های لایه‌ها	۵۴
دسترسی سریع به لایه‌ها هنگام کار در صفحهٔ ترسیم	۵۷
نمایش ضخامت خطوط بر روی نقشه	۵۷
۲ــ۳ــ تغییر ویژگی‌های نمایشی اجزای لایه‌ها به صورت خاص	۵۷
انتقال مشخصات از یک شکل به شکل دیگر	۵۷
مشاهدهٔ مشخصات شکل	۵۸
۳ــ۳ــ ساخت بلوک‌ها	۵۸
فراخوانی بلوک‌ها در صفحهٔ ترسیم	۶۰
انتقال بلوک به دیگر فایل‌ها	۶۰
استفاده از فایل‌های بلوک آماده	۶۲
۴ــ۳ــ به‌کارگیری گروه‌ها	۶۴
۵ــ۳ــ اندازه‌گذاری نقشه‌ها در اتوکد	۶۶
مفهوم اندازه و اجزای اندازه‌گذاری	۶۶
۶ــ۳ــ تعریف شیوهٔ اندازه‌گذاری و تنظیمات آن	۶۶
۷ــ۳ــ روش‌های اندازه‌گذاری شکل‌ها	۷۰
تغییر مشخصات اندازه	۷۲
۸ــ۳ــ چاپ کردن نقشه‌ها	۷۳
۹ــ۳ــ دریافت فایل خروجی گرافیکی از اتوکد	۷۴
۱۰ــ۳ــ رفع اشکالات فنی فایل‌ها	۷۵
۱۱ــ۳ــ استفاده از فایل‌های پشتیبان	۷۵
۱۲ــ۳ــ پاک‌سازی فایل‌های اتوکد	۷۶
منابع بخش اوّل	۷۸

بخش دوم : نقشه‌کشی تأسیسات مکانیکی ساختمان

فصل اوّل ــ نقشه‌کشی تأسیسات بهداشتی	۸۰
۱ــ۱ــ جانمایی لوازم بهداشتی	۸۱
۱ــ۱ــ ۱ــ نمادهای لوازم بهداشتی و لوازم آشپزخانه	۸۱
۲ــ۱ــ ۱ــ جانمایی لوازم بهداشتی و لوازم آشپزخانه	۸۱
۳ــ۱ــ ۱ــ جانمایی لوازم بهداشتی حمام	۸۶
۴ــ۱ــ ۱ــ جانمایی لوازم بهداشتی توالت	۸۷

۵ـ۱ـ ۱ـ فاصله مجاز بین وسایل بهداشتی	۸۹
۲ـ۱ـ لوله‌کشی آب سرد و آب گرم و برگشت آب گرم مصرفی	۹۱
۱ـ۲ـ ۱ـ نماد لوله‌ها، فیتینگ‌ها و شیرها	۹۱
۲ـ۲ـ ۱ـ نقشه‌خوانی	۹۱
۳ـ۲ـ ۱ـ مسیر لوله‌کشی	۱۰۳
۴ـ۲ـ ۱ـ ترسیم نقشه‌های لوله‌کشی آب سرد و آب گرم بهداشتی	۱۰۶
۳ـ۱ـ لوله‌کشی فاضلاب، هواکش و آب باران	۱۱۷
۱ـ۳ـ ۱ـ نماد لوله‌ها و فیتینگ‌ها	۱۱۷
۲ـ۳ـ ۱ـ نقشه خوانی	۱۱۷
۳ـ۳ـ ۱ـ ترسیم نقشه‌های لوله‌کشی فاضلاب، هواکش و آب باران	۱۳۳
۴ـ۱ـ نقشه‌های جزئیات (دتایل‌ها)	۱۳۸
فصل دوم ــ نقشه‌کشی تأسیسات گرمایی ساختمان	**۱۴۹**
۱ـ۲ـ ترسیم جانمایی و لوله‌کشی رادیاتور	۱۵۰
۲ـ۲ـ انواع شبکهٔ لوله‌کشی سیستم گرمایی با آب گرم	۱۵۱
۳ـ۲ـ نقشه‌خوانی و نقشه‌کشی پلان	۱۵۳
۱ـ۳ـ ۲ـ نقشهٔ نمونه ۱	۱۵۳
۲ـ۳ـ ۲ـ نقشهٔ نمونه ۲	۱۵۶
۳ـ۳ـ ۲ـ نقشهٔ نمونه ۳	۱۶۰
۴ـ۳ـ ۲ـ نقشهٔ نمونه ۴	۱۶۱
۴ـ۲ـ لوله‌کشی تأسیسات گرمایی با پکیج دیواری	۱۶۴
۱ـ۴ـ ۲ـ نقشهٔ نمونه ۵	۱۶۵
۲ـ۴ـ ۲ـ نقشهٔ نمونه ۶	۱۶۸
۵ـ۲ـ نقشه‌کشی تأسیسات گرمایی با استفاده از لوله‌های پلی‌مری	۱۶۹
۱ـ۵ـ ۲ـ نقشهٔ نمونه ۷	۱۶۹
۲ـ۵ـ ۲ـ نقشهٔ نمونه ۸	۱۶۹
۶ـ۲ـ نقشه اجزای موتورخانه حرارت مرکزی	۱۷۲
۷ـ۲ـ ترسیم نقشه موتورخانه	۱۸۰
۱ـ۷ـ ۲ـ نقشه‌خوانی و نقشه‌کشی موتورخانه نمونه ۱	۱۸۰
۲ـ۷ـ ۲ـ نقشه‌خوانی و نقشه‌کشی موتورخانه نمونه ۲	۱۸۲
۳ـ۷ـ ۲ـ نقشه‌خوانی و نقشه‌کشی موتورخانه نمونه ۳	۱۸۴
۸ـ۲ـ مدار برقی موتورخانه	۱۸۷
۱ـ۸ـ ۲ـ مدار برقی موتورخانه نمونه ۱	۱۸۷
۲ـ۸ـ ۲ـ مدار برقی موتورخانه نمونه ۲	۱۸۸

۳ـ۸ـ ۲ـ مدار برقی موتورخانه نمونه ۳	۱۸۹
فصل سوم ــ نقشه‌کشی گازرسانی ساختمان	**۱۹۱**
۱ـ۳ـ طراحی سیستم لوله‌کشی گاز	۱۹۲
۱ـ۱ـ ۳ـ انتخاب مسیر لوله‌کشی گاز	۱۹۲
۲ـ۱ـ ۳ـ تهیه نقشه‌های سیستم لوله‌کشی	۱۹۲
۳ـ۱ـ ۳ـ لوله‌کشی رابط	۱۹۴
۴ـ۱ـ ۳ـ کلکتور	۱۹۵
۵ـ۱ـ ۳ـ نمادها در نقشه‌کشی گازرسانی	۱۹۶
۶ـ۱ـ ۳ـ ترسیم نقشهٔ لوله‌کشی گاز	۱۹۶
۷ـ۱ـ ۳ـ محدودیت‌ها و ممنوعیت نصب دستگاه‌های گازسوز	۱۹۷
۸ـ۱ـ ۳ـ موقعیت قرارگیری شیرهای مصرف گاز	۱۹۸
۹ـ۱ـ ۳ـ انتخاب کنتور	۱۹۸
۲ـ۳ـ نقشه‌خوانی	۱۹۹
۱ـ۲ـ ۳ـ نقشهٔ نمونه ۱	۱۹۹
۲ـ۲ـ ۳ـ نقشهٔ نمونه ۲	۲۰۲
۳ـ۲ـ ۳ـ نقشهٔ نمونه ۳	۲۰۶
۴ـ۲ـ ۳ـ نقشهٔ نمونه ۴	۲۱۱
۳ـ۳ـ نقشه‌کشی	۲۱۴
۱ـ۳ـ ۳ـ ترسیم پلان لوله‌کشی	۲۱۴
۲ـ۳ـ ۳ـ ترسیم ایزومتریک لوله‌کشی	۲۱۶
۳ـ۳ـ ۳ـ ترسیم نقشه‌های نمونه دیگر	۲۱۸
تمرین ۱	۲۲۲
تمرین ۲	۲۲۵
فصل چهارم ــ نقشه‌کشی تأسیسات آتش‌نشانی	**۲۲۹**
۱ـ۴ـ نقشه‌خوانی	۲۳۰
۱ـ۱ـ ۴ـ نقشه‌خوانی نمونه ۱ سیستم خشک	۲۳۰
۲ـ۱ـ ۴ـ نقشه‌خوانی نمونه ۲	۲۳۴
۲ـ۴ـ نقشه‌کشی	۲۳۸
۳ـ۴ـ نقشه‌های جزییات	۲۴۲
۱ـ۳ـ ۴ـ نقشهٔ جزییات جعبه آتش‌نشانی	۲۴۲
۲ـ۳ـ ۴ـ نقشهٔ جزییات کپسول آتش‌نشانی	۲۴۳
۵ــ پیوست	**۲۴۴**
فهرست منابع و مآخذ	**۲۵۴**

مقدمه

به‌نام آن که جان را فکرت آموخت　　چراغ دل به نور جان بیفروخت

ز فضلش هر دو عالم گشت روشن　　ز فیضش خاک عالم گشت گلشن

خواندن و تفسیر نقشه‌های تأسیسات مکانیکی ساختمان برای دست‌اندرکاران این رشته امری مهم و ضروری است. نقشه‌های تأسیسات مکانیکی ساختمان توسط مهندسان این رشته طراحی می‌شوند و توسط نقشه‌کش‌ها ترسیم می‌شوند.

نقشه‌های ترسیم شده باید دارای ویژگی‌هایی باشند که همه متخصصان، ناظران، مجریان قرائت یکسانی از آن داشته باشند. بنابراین ضمن رعایت اصول نقشه‌کشی باید از نمادها و سیستم‌های استاندارد و مورد توافق در ترسیم آنها استفاده شود. در این خصوص بیشتر از استاندارد ASHRAE[1] استفاده شده است.

ابزارهای مورد استفاده در نقشه‌کشی با گذشت زمان سیر تکاملی داشته است، به موازات تسهیلاتی که رایانه در علوم و فنون ایجاد کرده است، در نقشه‌کشی نیز کارها را آسانتر و تندتر و زیباتر نموده است. امروزه دیگر در ترسیم نقشه‌ها از ابزارهای دستی استفاده نمی‌شود، بلکه برای ترسیم نقشه از رایانه و نرم‌افزار استفاده می‌شود.

برای اینکه هنرجوی رشته تأسیسات مکانیکی ساختمان، با زمان و فناوری روز همگام شود، کمیسیون تخصصی رشته بر آن شد که در آموزش نقشه‌کشی نیز به این مهم پرداخته شود و کتاب نقشه‌کشی تأسیسات بر پایه استفاده از رایانه و نرم‌افزار اتوکد تألیف گردد.

کتاب نقشه‌کشی تأسیسات دارای دو بخش است؛ در بخش اوّل که در سه فصل ارائه شده است چگونگی ترسیم نقشه با استفاده از نرم‌افزار اتوکد، بزرگ‌نمایی، هاشور زدن، رنگ‌آمیزی، نشانه‌گذاری، نگارش متن، ویرایش، آماده‌سازی نقشه، ایجاد لایه‌ها، ساخت بلوک‌ها، چاپ نقشه و... آموزش داده می‌شود تا هنرجو با آموزشی که در این بخش می‌بیند بتواند نقشه‌های تأسیسات مکانیکی ساختمان در بخش دوم را ترسیم نماید.

بخش دوم کتاب دارای چهار فصل ۱ــ تأسیسات بهداشتی ساختمان ۲ــ تأسیسات گرمایی ساختمان ۳ــ تأسیسات گازرسانی ساختمان و ۴ــ تأسیسات آتش‌نشانی ساختمان است. در این فصل‌ها ابتدا ضمن ارائه یک نقشه و توضیح آن، هنرجویان را با اصول نقشه‌کشی تأسیسات مکانیکی و نمادهای مورد استفاده آشنا می‌کند. بدین‌ترتیب هنرجو می‌تواند نقشه‌های تأسیساتی را بخواند و توضیح دهد، سپس از هنرجویان خواسته شده است تا نقشه‌های خوانده شده و نقشه‌های دیگر را ترسیم نمایند.

۱ــ American Society of Heating, Refrigerating and Airconditioning Engineers

بدین ترتیب اگر هنرجوی رشته تأسیسات پس از اشتغال، وظیفه‌اش نقشه‌کشی باشد توانایی ترسیم نقشه‌ها را خواهد داشت.

برای موفقیت در آموزش این کتاب موارد زیر را توصیه می‌نماید.

۱ــ مدرس این کتاب علاوه بر داشتن تخصص در رشته‌های تأسیسات مکانیکی ساختمان به استفاده از نرم‌افزار اتوکد در ترسیم نقشه‌ها مسلط باشد.

۲ــ برای حداقل دو نفر هنرجو یک دستگاه کامپیوتر اختصاص یابد تا فرصت کافی پرداختن به تمرین‌های کتاب برای هنرجویان فراهم باشد.

۳ــ پلان‌های خام نقشه‌های کتاب در اختیار هنرجویان باشد تا وقت آنان فقط به ترسیم نقشه‌های تخصصی مصروف شود.

۴ــ نقشه بلوک‌های تأسیسات مکانیکی به‌صورت لوح فشرده در اختیار هنرجویان باشد تا سرعت ترسیم نقشه‌ها افزایش یابد.

از این که توفیق تألیف این کتاب را پیدا کرده‌ایم خداوند منان را شکر گزاریم و امید است مورد قبول همکاران ارجمند نیز قرار گیرد و با راهنمایی، انتقادها و پیشنهادهای خود مؤلفان را در بهبود کیفی و کمی کتاب در چاپ‌های بعدی هدایت فرمایند.

و من‌اللّه التوفیق، مؤلفان

هدف کلی

توانایی نقشه‌خوانی و نقشه‌کشی در تأسیسات بهداشتی ساختمان ، تأسیسات گرمایی ساختمان، تأسیسات گازرسانی ساختمان و تأسیسات آتش‌نشانی ساختمان

بخش اوّل

استفاده از نرم‌افزار اتوکد در نقشه‌کشی

فصل اوّل

استفاده از اتوکد در ترسیمات مقدماتی

هدف‌های رفتاری : پس از پایان آموزش این فصل از هنرجو انتظار می‌رود :

۱ــ محیط اصلی اتوکد را توضیح دهد.

۲ــ نوار ابزارها مانند Layers – Draw و ...توضیح دهد.

۳ــ روش بازگشت از فرمان اجرا شده را توضیح دهد.

۴ــ چگونگی ورود اطلاعات عددی و گزینشی به فرمان را توضیح دهد.

۵ــ چگونگی استفاده از دکمهٔ Enter را توضیح دهد.

۶ــ سیستم مختصات مناسب هر شکل را انتخاب کند.

۷ــ کلیه شکل زیرمجموعه Draw را در اتوکد انجام دهد.

۸ــ در هنگام ترسیم شکل از ابزارهای کمکی مانند گیره شکل‌ها، افقی و عمودی ترسیم مدولار، ایزومتریک استفاده کند.

۹ــ چکیده فرمان‌های اتوکد با اعمال تغییرات دلخواه به‌طور شخصی تنظیم کند.

۱ــ۱ــ محیط اصلی اتوکد

محیط کار اتوکد بخشی است که بیش‌تر ترسیمات، مخصوصاً نقشه‌های دو بعدی، در آن صورت می‌گیرد. این محیط به گونه‌ای طراحی شده که استفاده از روش های بصری[1] ترسیم در اولویت قرار بگیرد. در نتیجه کاربر مستقیماً آن چه را که رسم می‌کند، می‌بیند و بر آن تسلط کامل دارد.

محیط کار اتوکد شامل بخش‌های زیر است :

۱ــ صفحهٔ ترسیم[2]، که عملیات اصلی رسم به صورت بصری در آن اجرا می‌شود.

۲ــ خط فرمان[3]، که به منظور ورود اطلاعات و داده‌ها از صفحه کلید استفاده می‌شود.

۳ــ نوار ابزار[4] یا دکمه‌ها، که برای اجرای فرمان‌های کاربردی‌تر از آن‌ها استفاده می‌گردد.

۴ــ منوها[5]، که همانند اکثر برنامه‌ها، کلیهٔ عملیات، تنظیمات و فرمان‌ها در آن‌ها موجود است.

۵ــ نوار وضعیت[6]، که مختصات جاری را در صفحهٔ ترسیم نشان می‌دهد و نیز دکمه‌های کمکی ترسیم در آن قرار دارد.

۶ ــ زبانه‌های مدل سازی و جانمایی[7] که در بخش پایین صفحهٔ ترسیم قرار دارند.

۷ــ شمایل یو سی اس (UCS)[8] یا علامت نمایش محورهای مختصات که در گوشهٔ صفحهٔ ترسیم واقع است.

۸ ــ نشانگر ترسیم[9]، که در صفحهٔ ترسیم همراه با ماوس حرکت می‌کند.

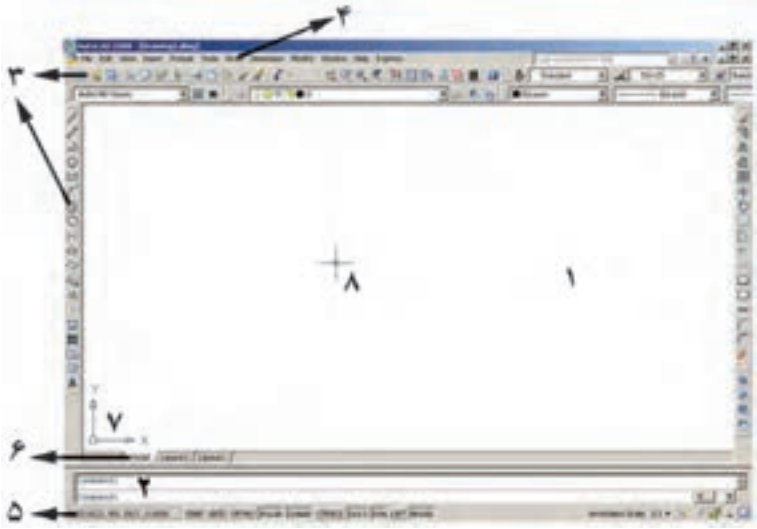

در تصویر زیر اجزای محیط کار اتوکد به نمایش درآمده است :

۲ــ۱ــ نوار ابزارها

نوار ابزارها، که شامل دکمه‌های کمکی اجرای فرمان‌ها در نرم‌افزارند، یکی از کاربردی‌ترین بخش‌های محیط کار اتوکد محسوب می‌شوند. زمانی که یک کاربر برنامه اتوکد را اجرا می‌کند، چندین نوار ابزار را که معمول‌ترین فرمان‌های مورد نیاز را در خود دارند در کناره‌های محیط نرم‌افزار مشاهده می‌کند.

این نوارابزارها عبارت اند از :

Draw, Layers, Modify, Properties, Standard, Styles, Workspaces

هر کدام از این نوار ابزارها شامل دکمه‌های متعددی از

۱ــ Visual ۲ــ Drawing Screen ۳ــ Command Line ۴ــ Toolbar ۵ــ Menus

۶ــ Status bar ۷ــ Model and Layout tabs ۸ ــ UCS Icon ۹ــ Crosshair

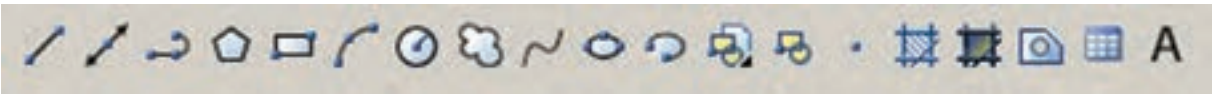

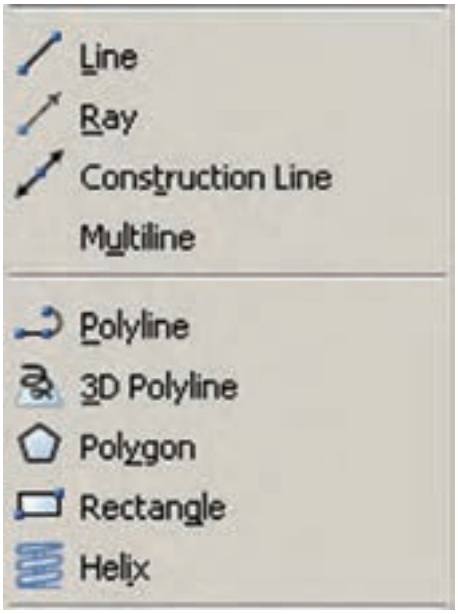

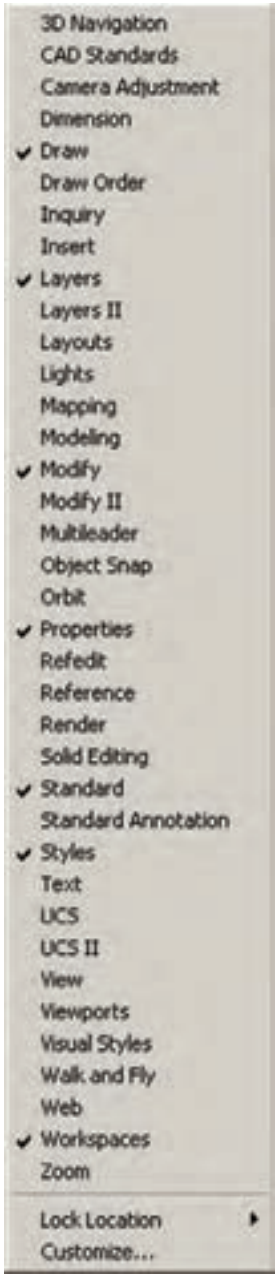

یک گروه فرمان‌اند. مثلاً نوار ابزار Draw مجموعه دکمه‌های فرمان های رسم را شامل می‌شود که این فرمان‌ها در منویی با همین نام در محیط اتوکد موجود است. در نگارش‌های اخیر اتوکد، شکل دکمه‌های کمکی فرمان‌های منوها در کنار آن‌ها قرار داده شده‌اند تا کاربر به راحتی تصاویر دکمه‌ها را با خود فرمان تطابق دهد. در زیر نوار ابزار Draw و بخشی از منوی آن نمایش داده شده است.

به منظور اضافه یا کم نمودن نوار ابزارها کافی است برروی یکی از نوار ابزارهای موجود کلیک راست کنیم و از پنجرهٔ باز شده نمونه‌های مورد نیاز را انتخاب، یا از انتخاب خارج کنیم. تصویر زیر، این پنجره را نشان می‌دهد.

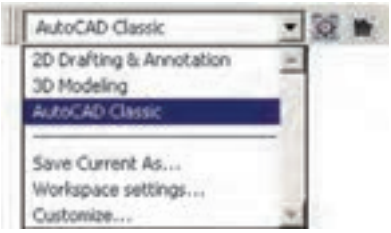

محیط‌های کار اتوکد: در نگارش‌های اخیر اتوکد محیط‌های گوناگونی، به منظور سهولت استفاده کاربران، طراحی شده است. نوارابزاری برای تغییر محیط ترسیم در بخش بالایی اتوکد قرار داده شده است، که در میان ترسیم نیز می‌توان از آن طریق، محیط را تعویض نمود.

سه محیط اصلی قابل استفاده، که در اتوکد با نام Workspace شناخته می‌شوند، عبارت اند از :

- 2D Drafting & Annotation : محیطی به منظور ترسیمات اولیهٔ دوبعدی
- 3D Modeling : محیطی برای مدل سازی سه بعدی
- AutoCAD Classic : محیط اصلی اتوکد، که همهٔ کاربران قدیمی با آن آشنا هستند.

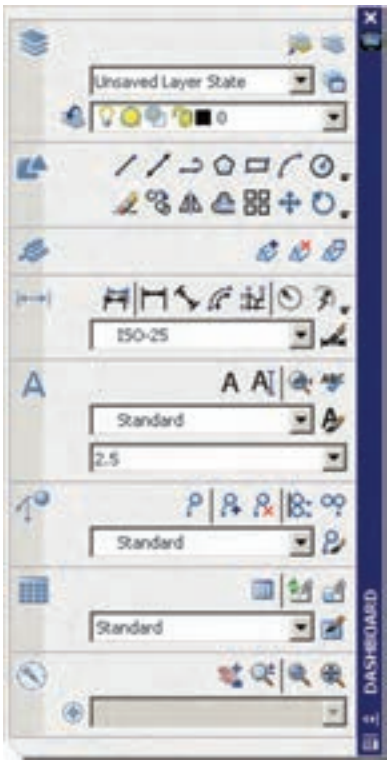

در هر کدام از محیط های مذکور، به جز اختصاصی بودن نوارابزارها، پنجره‌های کمکی تحت عنوان داشبورد[1] وجود دارد که دسترسی به فرمان‌های کاربردی دسته‌بندی شده را فراهم می‌سازد. کاربر اگر مایل بود می‌تواند این داشبوردها را با دکمهٔ «-» بالای آن‌ها مخفی نماید یا این که با دکمهٔ «X» آن‌ها را کاملاً ببندد. برای بازگرداندن داشبورد به محیط کار اتوکد از منوی Tools گزینهٔ Palettes فرمان Dashboard را اجرا می‌کنیم. در تصویر زیر نمونهٔ داشبورد محیط کار دوبعدی (2D Drafting) به نمایش درآمده‌اند.

هم‌چنین کاربران می‌توانند با ایجاد تغییراتی در محیط، نحوهٔ نمایش و نیز تغییر نوارابزارهای آن، محیط جدید را با نامی دل‌خواه ذخیره نمایند. بدین منظور از فرمان ...Save Current As در نوارابزار محیط کار استفاده می‌شود.

ممکن است، زمانی که اتوکد را برای اولین مرتبه اجرا می‌کنید، صفحه‌ای مبنی بر انتخاب محیط کار ظاهر شود که طبق توضیحات قبلی می‌توانید یکی از سه محیط را برای آغاز به کار اتوکد انتخاب نمایید.

در این کتاب عموماً سعی شده آموزش، در محیط اصلی اتوکد یعنی AutoCAD Classic انجام گیرد.

۳ــ۱ــ بازگشت از فرمان اجرا شده

همانند بسیاری از نرم‌افزارها در اتوکد نیز، وقتی فرمانی اجرا می‌شود، می‌توان برنامه را به‌عقب برگرداند؛ یعنی فرمان اجرا شده را حذف نمود، به گونه‌ای که گویی آن فرمان اجرا نشده است. مثلاً شکلی را از صفحهٔ اتوکد حذف می‌کنید. سپس از این فرمان منصرف می‌شوید و می‌خواهید عملیات حذف را به عقب بازگردانید؛ آن چنان که آن شکل حذف شده دوباره به صفحهٔ ترسیم اتوکد باز گردد. به چنین عملیاتی در برنامه‌های رایانه‌ای Undo اطلاق می‌شود. در اتوکد، هر فعالیتی را که در محیط رسم اجرا کنید، امکان بازگشت آن وجود دارد. حتی عملیات بزرگ نمایی، کوچک نمایی و جابه جایی دید نیز می‌توانند بازگردند. دکمهٔ در نوار ابزار Standard اتوکد عملیات Undo را انجام می‌دهد. همین فرمان را می‌توان از منوی Edit نیز اجرا نمود. دکمه‌های کمکی آن نیز Ctrl+z است.

در فرمان Undo امکان بازگشت تا چندین مرحله به عقب وجود دارد؛ یعنی با اجرای هر بار فرمان Undo عملیات اجرا شده در اتوکد، مرحله به مرحله و به‌طور معکوس، به عقب برمی‌گردد. می‌توان این چند مرحله Undo را یک باره به انجام رسانید. به این منظور با کلیک بر دکمهٔ ، که در کنار دکمهٔ Undo قرار دارد، در لیست باز شده تعداد فرمان های موردنظر را برای بازگشت کلیک می‌کنیم.

۱ــ Dashboard

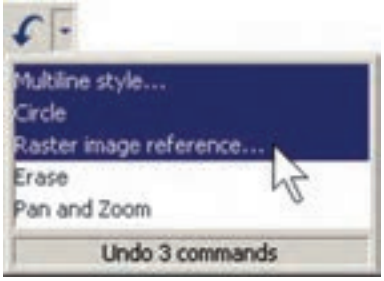

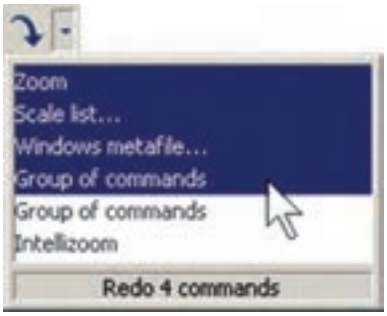

حال، چنان چه فرمانی به اشتباه Undo شد، می توان از اجرای فرمان Undo صرف نظر نمود و با استفاده از فرمان Redo فرمان حذف شده را مجدداً به محیط رسم بازگرداند. این فرمان نیز با استفاده از دکمهٔ یا فرمان Redo از منوی Edit یا دکمه‌های کمکی Ctrl+y قابل اجراست و مانند Undo پنجره‌ای دارد که می‌توان از طریق آن به یک باره تعدادی از فرمان‌های Undo شده را بازگرداند. البته توجه داشته باشید که استفاده از فرمان Redo تنها بلافاصله پس از اجرای Undo میسر می‌شود.

انصراف از اجرای یک فرمان : اگر طی اجرای یک فرمان از ادامهٔ آن منصرف شدیم می‌توانیم، با استفاده از دکمهٔ Esc روی صفحه کلید، آن را لغو نماییم. البته انقطاع فرمان، با استفاده از Esc، به نوع آن فرمان بستگی دارد. اگر فرمانی منفرد و مجزا در حال اجراست، به کلی عملیات آن از بین می‌رود (مانند جابه جا کردن یک شکل). اگر فرمانی چند قسمتی اجرا می‌شود، از زمان فشردن دکمهٔ Esc، مراحل بعدی فرمان اجرا نخواهد شد (مانند رسم یک خط شکسته). اگر هیچ فرمانی در حال اجرا نباشد و اشتباهاً با ماوس بر روی شکلی کلیک کنید، آن شکل انتخاب شده و بدنهٔ آن به صورت خط چین نشان داده خواهد شد. در این حال، برای خارج کردن آن شکل از انتخاب نیز، از دکمهٔ Esc استفاده می‌شود.

۴ــ۱ــ ورود اطلاعات به فرمان

بسیاری از فرمان‌های اتوکد در حین اجرا نیاز به دریافت اطلاعاتی از کاربر دارند. این اطلاعات را می‌توان در دو بخش خلاصه نمود :

۱ــ اطلاعات عددی : این ورودی‌ها شامل مختصات برخی نقاط ترسیمی یا ابعاد بعضی از شکل‌های در حال رسم و یا فاصلهٔ اجرای عملیات بر روی شکل‌ها هستند.

۲ــ اطلاعات گزینشی : این گزینش در بین فرمان‌هایی صورت می‌گیرد که، طی اجرای آن‌ها، کاربر لازم دارد روشی خاص از آن فرمان را انتخاب کند یا در حین اجرا، اتوکد سؤالی را، برای گزینش تنظیماتی از آن فرمان، از کاربر می‌پرسد و اساساً در شرایطی که فرمان‌ها دارای بخش‌ها و شیوه‌های ترسیمی یا ویرایشی گوناگونی هستند، چنین گزینشی لازم است.

۵ــ۱ــ کاربرد دکمهٔ Enter

دکمهٔ Enter یا ↵، که یکی از کاربردی‌ترین دکمه‌های صفحه کلید محسوب می‌شود، در اتوکد نیز چند کاربرد دارد :

۱ــ هنگامی که حین اجرای یک فرمان لازم است تا اطلاعاتی (عددی یا گزینشی) در خط فرمان یا جعبه متن‌های صفحه ترسیم وارد شود، پس از تایپ آن اطلاعات لازم است از دکمهٔ Enter به منظور تأیید ورود آن استفاده گردد.

۲ــ در اکثر فرمان‌ها هنگام اجرا، برای تأیید و پایان دادن به آن فرمان، از دکمهٔ Enter استفاده می‌شود.

۳ــ زمانی که هیچ فرمانی در حال اجرا نیست، با فشردن دکمهٔ Enter می‌توان آخرین فرمان اجرا شده را دوباره اجرا نمود، بدون نیاز به آن که از منوها یا دکمه‌های نوارابزار استفاده شود.

توضیح دیگر آن که در محیط اتوکد، دکمهٔ Space نیز همان نقش Enter را بازی می‌کند.

پرسش و تمرین

۱ــ مختصات جاری کار در صفحهٔ ترسیم اتوکد در کدام بخش از محیط کار آن نمایش داده می‌شود؟

۲ــ در محیط اتوکد نوارابزارهای Dimension و Zoom را فعال نمایید.

۳ــ اگر پس از اجرای چند عملیات در محیط اتوکد، خواستیم یک‌باره چهار مرحله به عقب برگردیم، به چه ترتیب عمل می‌کنیم؟

۴ ــ چند روش برای ورود اطلاعات گزینشی به اتوکد وجود دارد و به چه ترتیب؟

۵ــ سه کاربرد دکمهٔ Enter را در اتوکد بیان کنید.

۶ــ۱ــ سیستم‌های مختصات اتوکد

در صفحهٔ رسم اتوکد، هر نقطه دارای یک بُعد مشخص است که طبق اصول هندسی به آن «مختصات نقطه» گویند. صفحهٔ رسم، یک مبدأ مختصات با ابعاد صفر دارد که سایر نقاط نسبت به آن سنجیده می‌شوند. هر چند مختصات صفحهٔ ترسیم اتوکد یک مختصات سه بعدی است اما از آن جا که در این کتاب تنها به نقشه کشی دو بعدی پرداخته می‌شود، به بیان ترسیمات مرتبط با مختصات دوبعدی اکتفا می‌کنیم.

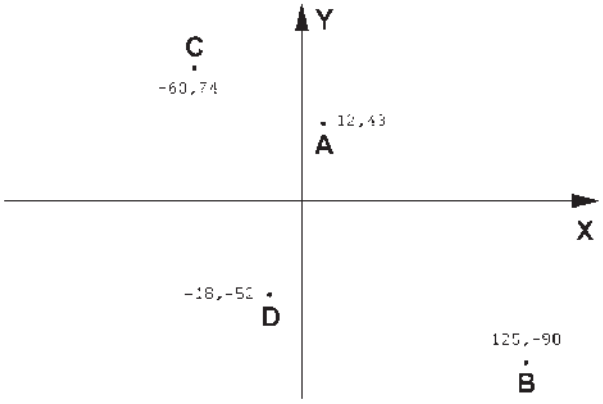

سیستم مختصات عمومی دکارتی : این سیستم ، که متداول‌ترین نوع کاربردی آن در ترسیمات است، صفحهٔ رسم را به دو راستای افقی و عمودی که به ترتیب با X و Y نمایش داده می‌شوند، تقسیم می‌کند. در این سیستم، هر نقطه نسبت به مبدأ مختصات دارای یک طول (x) و یک عرض (y) است که این دو از چپ به راست پشت سر هم و با یک جدا کنندهٔ کاما (,) نشان داده می‌شوند. مثال‌هایی از این قسم در زیر آمده و در تصویر نشان داده شده است :

A=12,43

B=125, – 90

C=–60,74

D=–18, – 52

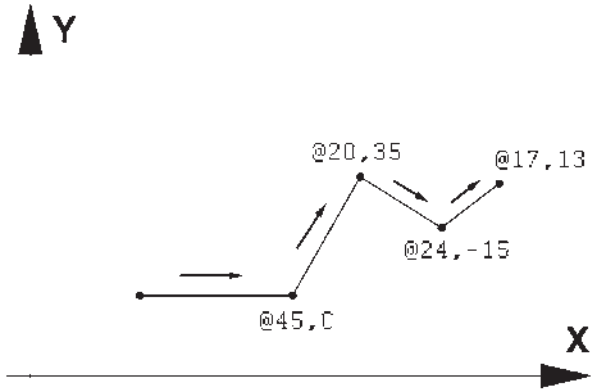

سیستم مختصات نسبی دکارتی : در ترسیم نقشه‌ها، بالاخص موارد پیچیده، امکان نقطه‌یابی همهٔ اجزای نقشه با استفاده از سیستم مختصات دکارتی وجود ندارد؛ زیرا محاسبهٔ مکان واقعی همهٔ نقاط اگر غیرممکن نباشد، کار بسیار سختی است. لذا در اکثر موارد مختصات دکارتی را به صورت نسبی به کار می‌برند. در سیستم نسبی، مبدأ مختصات ثابت نیست بلکه برای هر نقطه در ترسیم، نقطهٔ قبلی ترسیم شده به عنوان مبدأ در نظر گرفته می‌شود. بنابراین، ابعاد نقطه های اصلی نقشه نسبت به یکدیگرسنجیده

می‌شوند یا به بیان دیگر فاصلهٔ طولی و عرضی هر نقطه نسبت به نقطهٔ مجاور آن در نظر گرفته می‌شود نه نسبت به مبدأ اصلی صفحهٔ رسم. نشانهٔ استفاده از این سیستم به کارگیری علامت @ در ابتدای ورود مختصات دکارتی است. در زیر مثالی از ترسیم با سیستم مختصات نسبی دکارتی نشان داده شده است.

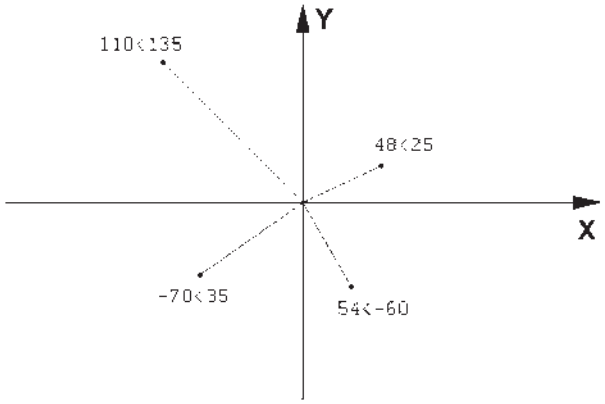

سیستم مختصات قطبی : مبدأ مختصات در سیستم قطبی همان مبدأ مختصات در سیستم دکارتی است، اما فاصلهٔ مکانی نقاط نسبت به این مبدأ به صورت طولی و عرضی اندازه‌گیری نمی‌شود بلکه فاصلهٔ مستقیم آن‌ها تا مبدأ در نظر گرفته می‌شود. در کنار این فاصله، زاویهٔ خط فرضی که از مبدأ و نقطهٔ مذکور عبور می‌کند نیز منظور می‌گردد. این زاویه در جهت مثلثاتی؛ یعنی برعکس جهت حرکت عقربه‌های ساعت، مثبت در نظر گرفته می‌شود و طبیعتاً در جهت عقربه‌های ساعت، منفی خواهد بود. بنابراین، در این سیستم مختصات هر نقطه شامل دو عدد است. اولی فاصلهٔ مستقیمش با مبدأ و دومی زاویهٔ خط فرضی عبوری از آن و مبدأ با محور افقی است. در زیر نمونه‌هایی از این سیستم مختصاتی آورده شده است.

48<25

110<135

54< – 60

– 70<35

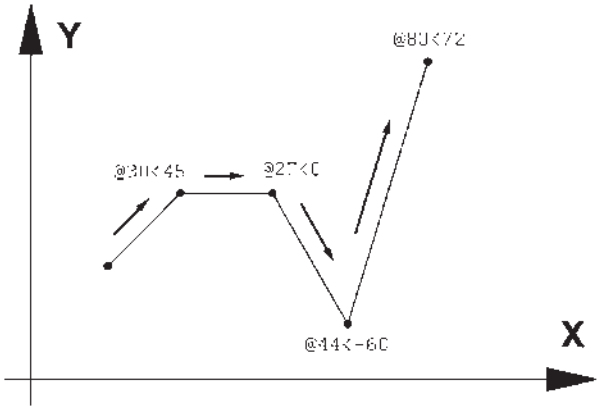

سیستم مختصات نسبی قطبی : همانند سیستم دکارتی، نقطه‌یابی مکان هندسی اجزای نقشه با استفاده از سیستم قطبی نیز پیچیده و کار با آن مشکل است. بنابراین، سعی می‌شود در موارد لازم به استفاده از سیستم قطبی، مختصات نقاط به طور نسبی اندازه گیری شوند. بدین معنا که مبدأ مختصات ثابت نیست و مکان هر نقطه به صورت قطبی، نسبت به نقطهٔ قبلی ترسیم شده در نظر گرفته می‌شود. به بیان دیگر مکان نقاط به طور نسبی با نقاط مجاورشان سنجیده می‌شود. نشانهٔ استفاده از این سیستم

به‌کارگیری علامت @ در ابتدای ورود مختصات قطبی است. درزیر نمونه‌ای از ترسیم با مختصات نسبی قطبی به نمایش درآمده است.

۷ــ۱ــ ترسیم با استفاده از شکل های اولیه

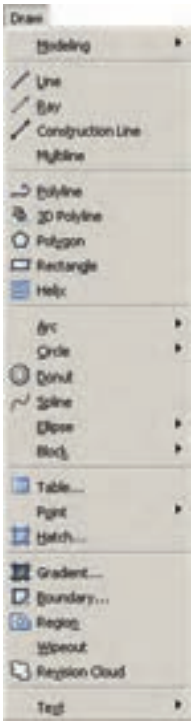

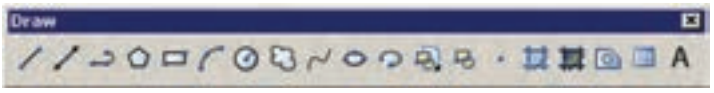

اکنون، که با سیستم‌های مختصات صفحهٔ رسم آشنا شدیم، می‌توانیم به ترسیم شکل‌های مبتدی در اتوکد بپردازیم. این شکل‌ها در منوی Draw قرار دارند. دکمه‌های کمکی فرمان‌های آن نیز در نوار ابزاری با همین نام قابل استفاده است. تصویر منوی Draw و نوار ابزار (دکمه‌ها) آن در زیر نشان داده شده است. اکنون به این فرمان‌ها می‌پردازیم.

خط (Line) : این فرمان را از منوی Draw یا از دکمهٔ 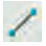 اجرا می‌کنیم. برای ترسیم خط، دو نقطهٔ ابتدا و انتهای آن را تعیین می‌کنیم. این تعیین مکان یا از طریق سیستم‌های مختصات، که در بالا ذکر شد، صورت می‌گیرد و یا با استفاده از کلیک ماوس اجرا می‌شود. مزیت فرمان Line آن است که خطوط مختلف را به صورت پیوسته و بدون قطع فرمان ترسیم می‌کند. بنابراین، وقتی لازم است که دو خط پشت سر هم کشیده شوند، نقطهٔ دوم به عنوان انتهای خط اول و نیز ابتدای خط دوم

در نظر گرفته می‌شود و کاربر اتوکد به وارد کردن دوبارهٔ مختصات اولیهٔ خط دوم نیاز ندارد. همان گونه که در فصل قبل بیان شد، برای پایان دادن به فرمان و خروج از آن از دکمهٔ Enter استفاده می‌شود. مراحل رسم یک خط در سیستم مختصات دکارتی در زیر نشان داده شده است.

10,0

20,10

40,10

40,20

20,30

50,30

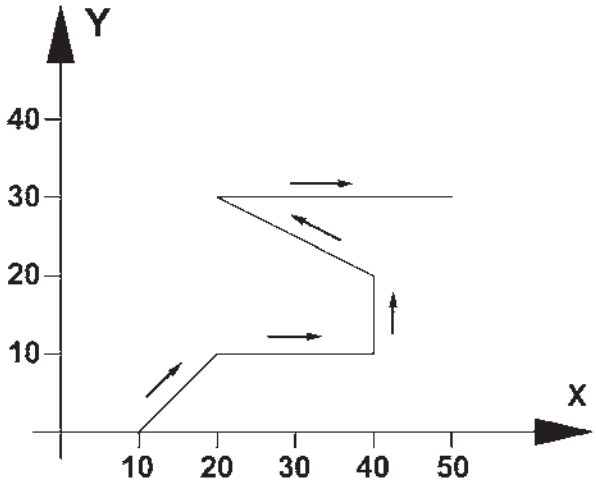

در تصویر زیر، مراحل ورود اطلاعات خط فوق را در خط فرمان اتوکد ملاحظه می‌کنید.

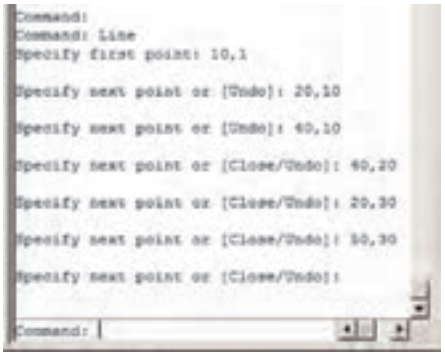

هنگامی که فرمان Line اجرا می‌شود به منظور وارد کردن مختصات نقاط ابتدایی و انتهایی می‌توان از خط فرمان اتوکد استفاده نمود و یا در صورتی که ویژگی کمکی Dynamic فعال باشد، می‌توانیم مقدار عددی را درون جعبه متن‌هایی که در کنار ماوس به نمایش درمی‌آید، تایپ کنیم. **توجه کنید که در شرایطی که اطلاعات مختصات در جعبه متن‌های کنار نشان‌گر ماوس وارد شود،به صورت نسبی فرض می‌شود و حتی لازم نیست علامت @ را ابتدای آن تایپ نمایید.**

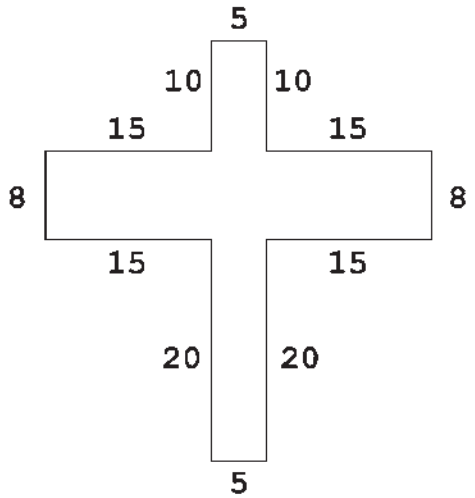

تمرین ۱ : با استفاده از مختصات نسبی دکارتی، شکل زیر را در مکان دل‌خواهی از صفحه رسم، ترسیم کنید.

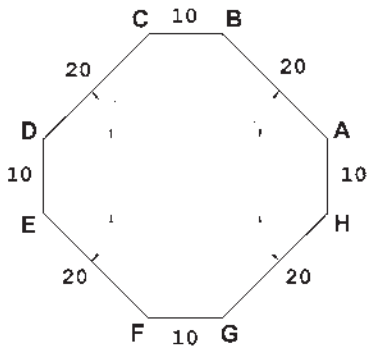

تمرین ۲ : با استفاده از مختصات نسبی قطبی، شکل زیر را در مکان دل خواهی از صفحه رسم، ترسیم کنید. در صورتی که بخواهید این رسم را در جهت مثلثاتی یا معکوس جهت عقربه‌های ساعت اجرا کنید (از نقطهٔ A شروع کنید و به H ختم نمایید)، زوایا نسبت به خط افقی، که رو به سمت راست نقطهٔ شروع قرار می‌گیرد، اندازه گیری می‌شود؛ یعنی برای زاویهٔ A به B، ۱۳۵ درجه، زاویهٔ C به D، ۲۲۵ درجه و ... .

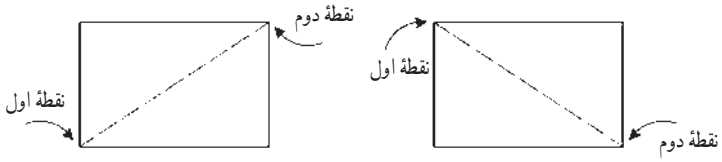

مستطیل (Rectangle) : این فرمان نیز از منوی Draw یا با آیکن قابل اجراست. به منظور رسم مستطیل باید طول و عرض آن توسط کاربر به اتوکد داده شود. بنابراین، با اجرای فرمان مذکور، ابتدا مکان یکی از چهار نقطهٔ گوشه‌های مستطیل تعیین شده و سپس مختصات نقطهٔ قطری مقابل، که فاصلهٔ افقی و عمودی آن از نقطهٔ اول همان طول و عرض مستطیل است، در نرم‌افزار وارد می‌شود.

مثلاً برای رسم مستطیلی با طول ۴۵ و عرض ۲۲، که یک گوشه از آن در نقطهٔ 15,30 قرار دارد، به ترتیب زیر عمل می‌کنیم :

۱ــ اجرای فرمان Rectangle

۲ــ ورود مختصات نقطهٔ اول با سیستم دکارتی 15,30

۳ــ ورود نقطهٔ قطری مقابل، با سیستم دکارتی 60,52 یا با سیستم نسبی دکارتی @45,22

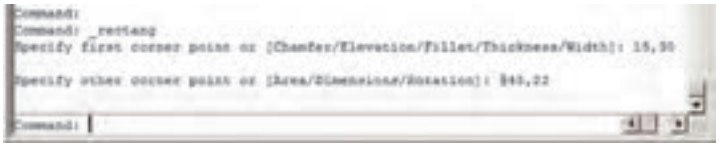

خط فرمان اتوکد، در ورود فرمان فوق، به صورت زیر خواهد بود.

یادآوری : همان طور که ملاحظه می‌شود استفاده از سیستم نسبی دکارتی ساده تر و کاراتر از سیستم عمومی آن است. بنابراین، توصیه می‌شود حتی الامکان از سیستم نسبی استفاده نماییم.

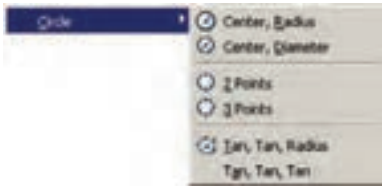

دایره (Circle) : فرمان رسم دایره که از منوی Draw اجرا می‌شود با ۶ روش قابل اجراست. در واقع، با به کارگیری یکی از این ۶ شیوهٔ رسم، می‌توان دایره ای رسم نمود.

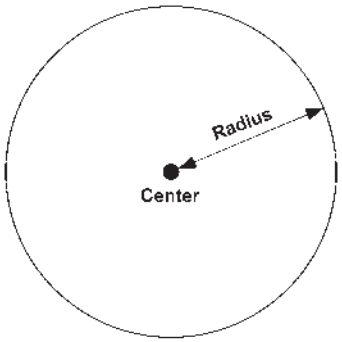

روش اول : مرکز، شعاع (Center,Radius) : در این روش مختصات مرکز دایره را به نرم‌افزار می‌دهند و در مرحلهٔ بعد، شعاع دایره یا نقطه‌ای از محیط آن، وارد می‌شود. این روش با به کارگیری دکمهٔ نیز امکان پذیر است.

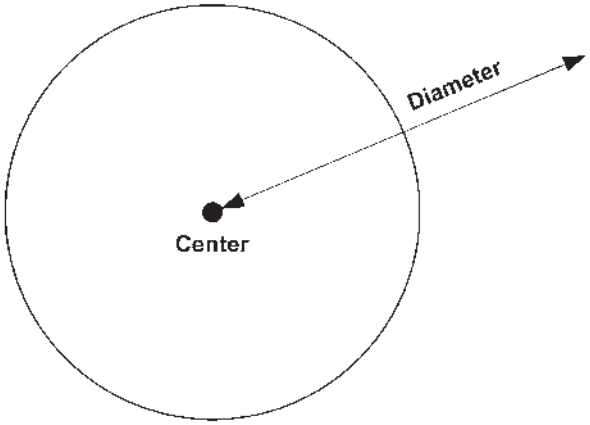

روش دوم : مرکز، قطر (Center,Diameter) : تنها تفاوت این روش با روش قبل آن است که به جای شعاع قطر دایره، که دو برابر شعاع است، وارد می‌شود.

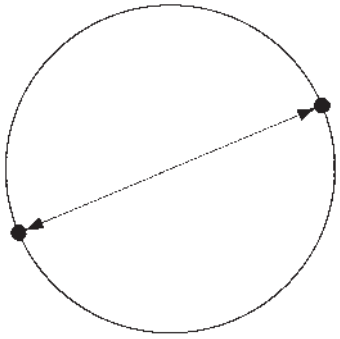

روش سوم : دو نقطه (2-Points) : در این روش مختصات دو نقطهٔ دایره، که دو سوی یک قطر قرار دارند (و مرکز دایره در میان آن‌هاست)، به نرم‌افزار داده می‌شود.

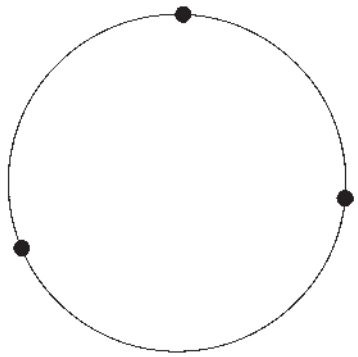

روش چهارم : سه نقطه (3-Points) : طبق یک اصل هندسی، می‌دانیم که از هر سه نقطه که بر روی یک خط راست نباشند، یک دایره عبور می‌کند. بنابراین، در روش چهارم با وارد کردن مختصات سه نقطه از دایره، می‌توان آن دایره را رسم نمود.

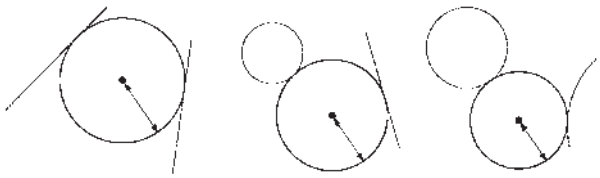

روش پنجم : دو مماس، شعاع (Tan, Tan, Radius) :
در روش پنجم، ابتدا با کلیک ماوس دو شکل موجود را که دایره با آن‌ها مماس است، تعیین می‌کنیم. سپس مقدار عددی شعاع دایره را وارد می‌کنیم. دو شکل مذکور می‌توانند خط، دایره، کمان، بیضی، و یا هر شکل دیگری باشند که یک دایره می‌تواند با آن‌ها مماس شود.

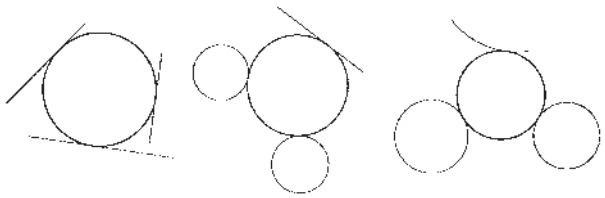

روش ششم : سه مماس (Tan, Tan,Tan) : در این روش، برای رسم دایره به مشخصات اولیه چون مرکز یا شعاع، نیاز نیست، بلکه ما دایره‌ای را رسم می‌کنیم که بر سه شکل موجود در صفحهٔ رسم مماس باشد. مانند سه خط یا سه دایره یا دو خط و یک دایره یا ...

کمان (Arc) : کمان یک دایرهٔ ناقص است، یا به بیان دیگر، کمان قسمتی از یک دایره است. بنابراین، کمان همانند دایره دارای مرکز و شعاع است. اما از آن‌جا که بخش بریده شده‌ای از دایره است، مشخصات دیگری که منحصر به همان کمان است نیز در ترسیم آن وجود خواهد داشت. به طورکلی در ترسیم کمان از مشخصات زیر استفاده می‌شود :

۱ــ مرکز (Center)
۲ــ شعاع (Radius)
۳ــ وتر (Length)
۴ــ زاویه (Angle)
۵ ــ نقطهٔ شروع (Start)
۶ ــ نقطهٔ پایان (End)
۷ــ نقطهٔ دوم یا نقطه‌ای روی کمان (Second Point)
۸ ــ زاویهٔ خط مماس به شروع (Direction)

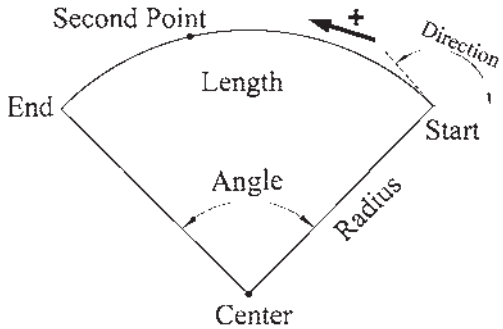

این مشخصات در تصویر زیر به نمایش درآمده است.

لازم به توضیح است که ترسیم کمان همیشه در جهت مثلثاتی؛ یعنی خلاف عقربه‌های ساعت انجام می‌شود (که در تصویر پایین صفحه این جهت با پیکان ضخیم و علامت + نشان داده شده است) و کاربران اتوکد در ترتیب انتخاب نقاط شروع و پایان باید به این نکته توجه نمایند.

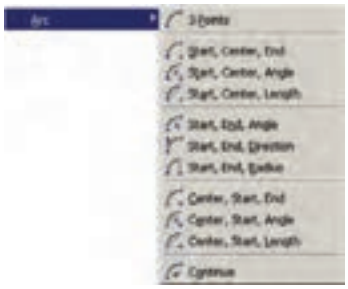

برای رسم یک کمان به تعیین همهٔ هشت مشخصهٔ فوق نیاز نیست، بلکه در هر کدام از روش‌هایی از رسم، که در زیر بیان خواهد شد، تنها سه مشخصه از هشت مشخصهٔ فوق برای ترسیم یک کمان کافی است. روش‌های ترسیم کمان به شرح زیرند :

۱ــ 3-Points تعیین نقطهٔ شروع، نقطه‌ای روی کمان و نقطهٔ پایان کمان، این فرمان را می‌توان با استفاده از دکمهٔ نیز اجرا نمود.

۲ــ Start, Center, End تعیین نقطهٔ شروع، مرکز و نقطهٔ پایان کمان

۳ــ Start, Center, Angle تعیین نقطهٔ شروع، مرکز و زاویهٔ کمان

۴ــ Start, Center, Length تعیین نقطهٔ شروع، مرکز و وتر کمان

۵ ــ Start, End, Angle تعیین نقطهٔ شروع، پایان و زاویهٔ کمان

۶ ــ Start, End, Direction تعیین نقطهٔ شروع، پایان و زاویهٔ خط مماس به شروع کمان

۷ــ Start, End, Radius تعیین نقطهٔ شروع، پایان و شعاع کمان

۸ ــ Center, Start, End تعیین مرکز، نقطهٔ شروع و پایان کمان

۹ــ Center, Start, Angle تعیین مرکز، نقطهٔ شروع و زاویهٔ کمان

۱۰ــ Center, Start, Length تعیین مرکز، نقطهٔ شروع و وتر کمان

۱۱ــ Continue ادامه دادن کمان رسم شدهٔ قبلی با استفاده از نقطهٔ پایان

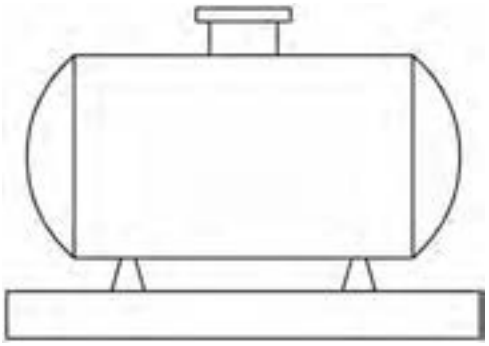

تمرین ۳ : نمای یک مخزن را همانند تصویر زیر ترسیم کنید (ابعاد و اندازه‌ها تقریبی است)

بیضی (Ellipse) : بیضی شکلی هندسی، شبیه به دایره است که شعاع آن متغیر است و یک قطر بزرگ و یک قطر کوچک دارد. بیضی همانند دایره یک مرکز دارد. بنابراین، در رسم بیضی، مهم‌ترین ویژگی‌ها جهت ترسیم، مرکز و قطرهای آن است.

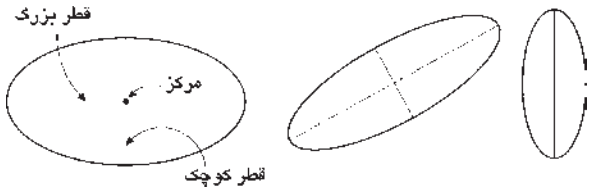

برای رسم این شکل دو روش وجود دارد.

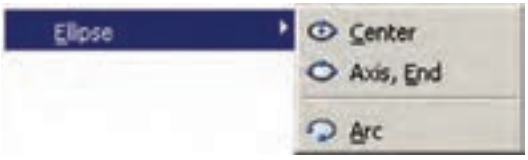

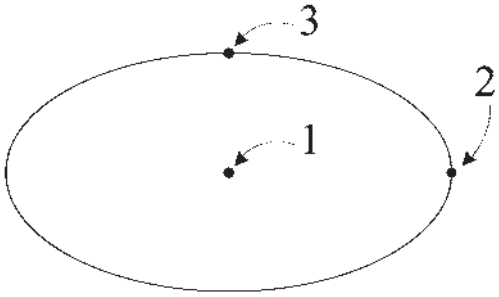

مرکز، انتهای دو قطر (Center) : در این شیوه، ابتدا مختصات مرکز بیضی تعیین می‌شود، سپس مختصات انتهای هر یک از دو قطر بزرگ و کوچک به اتوکد داده می‌شود. این سه نقطه در تصویر نمایش داده شده است.

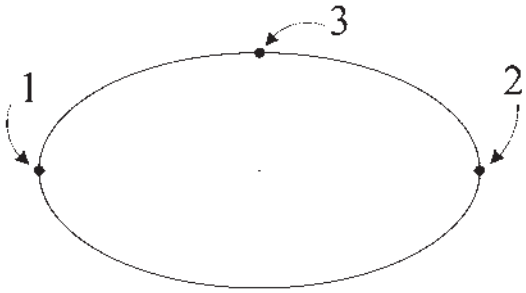

یک قطر، انتهای قطر دیگر (Axis, End) : این شیوه، با استفاده از دکمهٔ نیز قابل اجراست که در آن می‌توان به جای تعیین مرکز بیضی ابتدا دو رأس یکی از قطرها را تعیین نمود (که در واقع مرکز بیضی در وسط آن قرار می‌گیرد) و در مرحلهٔ بعد رأس قطر دیگر را به نرم‌افزار داد. در این شیوه و نیز شیوهٔ قبلی تفاوتی در ترتیب تعیین قطرها وجود ندارد. بنابراین، می‌توان ابتدا قطر بزرگ و سپس قطر کوچک یا ابتدا قطر کوچک و سپس قطر بزرگ را مشخص نمود.

رسم کمان بیضی : اتوکد این قابلیت را در فرمان Ellipse قرار داده است تا بتوان بخشی از یک بیضی را به‌صورت یک کمان ترسیم نمود. این فرمان با عنوان Arc در زیر مجموعهٔ Ellipse از منوی Draw قرار دارد و نیز با به کارگیری دکمهٔ امکان پذیر است.

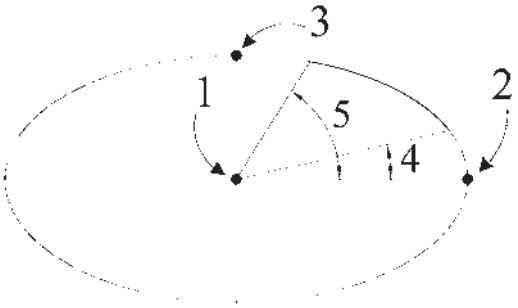

در این فرمان، به منظور رسم کمان بیضی، ابتدا یک بیضی کامل با همان روش Center (که در بالا ذکر شد) ترسیم می‌شود، سپس زاویهٔ شروع و پایان کمان به نرم‌افزار داده می‌شود. بخشی از بیضی که در جهت مثلثاتی میان این دو زاویه قرار می‌گیرد به‌صورت کمانی از بیضی کشیده خواهد شد.

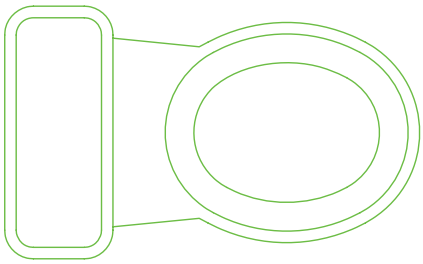

تمرین ۴ : با استفاده از بیضی و کمان بیضی یک توالت فرنگی مطابق تصویر زیر رسم کنید. (ابعاد و اندازه‌ها تقریبی است.)

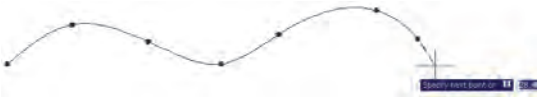

منحنی (Spline) : نرم‌افزار اتوکد این توانایی را دارد که یک منحنی را از تعدادی نقطهٔ مفروض عبور دهد و آن را ترسیم کند. به منظور ترسیم منحنی، از فرمان Spline یا دکمهٔ استفاده می‌کنیم. برای رسم منحنی، پس از اجرای فرمان، کافی است که مختصات نقطه‌های قرار گرفته روی منحنی موردنظر را به ترتیب از ابتدا تا انتها وارد نماییم.

پس از ورود همهٔ نقطه‌ها دکمهٔ Enter را می‌زنیم. در این‌جا اتوکد ابتدا زاویهٔ خط مماس بر منحنی در نقطهٔ شروع را می‌پرسد. پس از ورود زاویهٔ موردنظر، همین زاویه را برای نقطهٔ پایانی درخواست می‌کند. چنان چه زاویهٔ خاصی مد نظرمان نباشد و بخواهیم به سادگی شروع و انتهای منحنی در راستای بقیهٔ ساختار آن باشد، کافی است در دو سؤال مذکور هیچ زاویه‌ای وارد نکنیم و تنها Enter را بزنیم. انتخاب دیگری که در اختیار کاربر است اتصال ابتدا و انتهای منحنی به صورت یک شکل بسته است. بدین منظور پس از تعیین کلیهٔ نقاط رسم منحنی، پیش از تعیین زاویهٔ شروع و پایان، حرف C، ابتدای کلمهٔ Close را تایپ می‌کنیم تا یک منحنی بسته به دست آید.

چندضلعی منتظم (Polygon) : یک چندضلعی منتظم، شکلی است که طول همهٔ اضلاع و نیز زاویهٔ میان آن‌ها با هم برابرند. دو روش کلی برای رسم چندضلعی های منتظم در اتوکد وجود دارد. این دو روش عبارت اند از :

۱ــ تعیین دوایر محیطی یا محاطی چندضلعی

۲ــ تعیین یکی از ضلع‌ها

به منظور استفاده از هر کدام از این شیوه‌ها، ابتدا فرمان Polygon را اجرا می‌کنیم یا دکمهٔ را به کار می‌بریم. وقتی فرمان Polygon اجرا می‌شود، پیش از تعیین روش رسم، ابتدا تعداد اضلاع آن را در پاسخ به Enter number of sides وارد می‌کنیم. از این به بعد، پیش فرض فرمان همان روش اول، یعنی استفاده از دوایر محیطی یا محاطی است. بدین جهت سؤال بعدی ترسیم، مکان مرکز چندضلعی است، که با عبارت Specify center of polygon پرسیده می‌شود و دراین جا لازم است مختصات مرکز آن را تعیین کنیم. در مرحلهٔ بعد، از کاربر خواسته

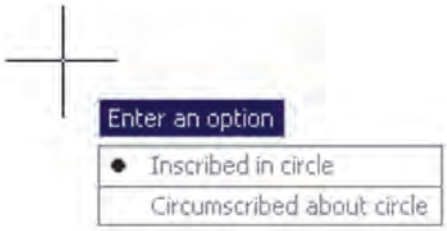

می‌شود تا یکی از گزینه‌ها را انتخاب نماید :

الف) چند ضلعی که درون یک دایره است (چند ضلعی محاطی) Inscribed in circle

ب) چند ضلعی که پیرامون یک دایره است (چند ضلعی محیطی) Circumscribed about circle

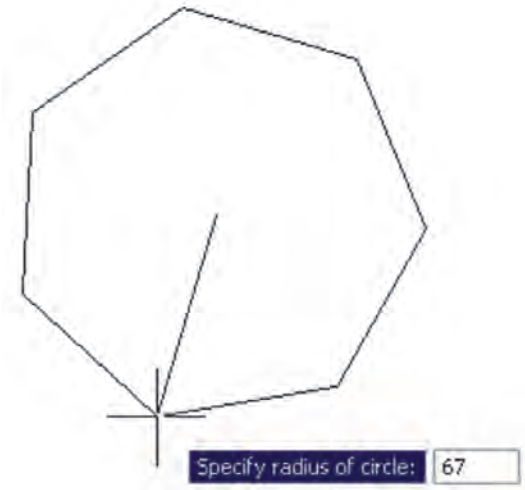

در حقیقت با انتخاب اولی شعاع دایرهٔ محیطی ارائه می‌گردد و با انتخاب گزینهٔ دوم شعاع دایرهٔ محاطی از کاربر دریافت می‌شود. برای انتخاب هر کدام از این دو گزینه، یا حرف اول آن‌ها (I یا C) را وارد می‌نماییم و یا روی صفحهٔ رسم بر روی یکی از این دو مورد ــ که در کنار ماوس ظاهر شده است ــ کلیک می‌کنیم. با انتخاب دایرهٔ موردنظر برای رسم، در آخرین مرحله، شعاع دایره باید وارد شود و یا آن که با حرکت ماوس و کلیک روی صفحهٔ مختصات، انتهای شعاع را تعیین می‌کنیم.

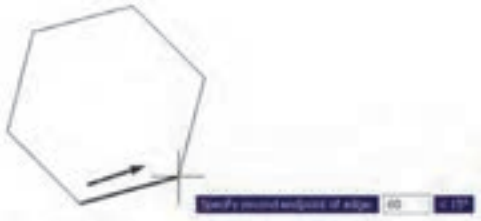

در روش دوم رسم چند ضلعی منتظم، پس از اجرای فرمان و تعیین تعداد اضلاع، به جای وارد کردن مرکز چندضلعی، حرف E را که اول کلمهٔ Edge است تایپ می‌کنیم. بدین ترتیب برای اتوکد مشخص می‌کنیم که می‌خواهیم از روش دوم رسم چندضلعی استفاده نماییم. در این حال، اتوکد ابتدا مختصات نقطهٔ اول و سپس نقطهٔ دوم یکی از اضلاع چندضلعی را از کاربر می‌خواهد. بنابراین، با ورود مختصات نقطهٔ ابتدا و انتهای ضلع مورد نظر، به طور خودکار طول ضلع چندضلعی و قرارگیری سایر اضلاع، نسبت به آن پردازش می‌شود و مجموعهٔ این چندضلعی ترسیم خواهد شد.

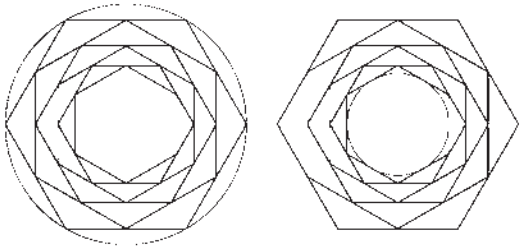

تمرین ۵ : با استفاده از فرمان Polygon تصاویر زیر را، ضمن بهره گیری از یک دایرهٔ ترسیم شدهٔ مفروض، رسم نمایید. تصویر (الف) از داخل به بیرون رسم شود و تصویر (ب) از بیرون به داخل رسم گردد.

الف ب

چندخطی (Polyline) : شکل Polyline یا چند خطی از اشکال ویژهٔ اتوکد است که واقعیت هندسی ندارد بلکه به منظور تسهیل برخی ترسیمات، این فرمان در نرم‌افزار پیش بینی شده است. چندخطی دارای این ویژگی‌هاست :

۱ــ پیوستگی اجزای آن به طور متوالی

۲ــ امکان استفادهٔ همزمان از خط (Line) و کمان (Arc)

۳ــ قابلیت تغییر ضخامت اجزا در طی ترسیم

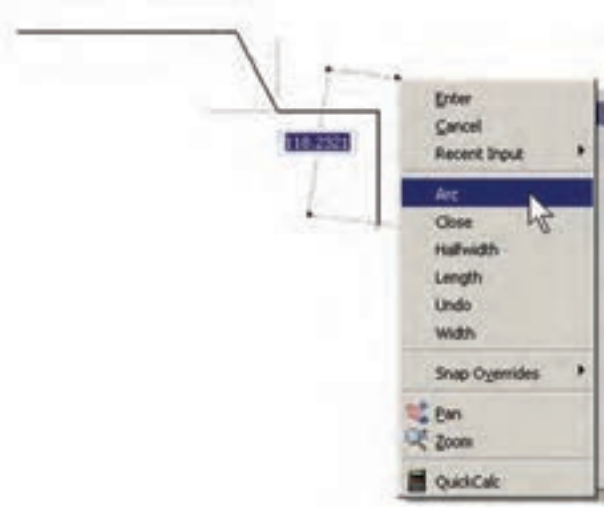

پس از اجرای فرمان Polyline یا دکمهٔ ، اتوکد به طور پیش فرض امکان ترسیم خط را در اختیار کاربر قرار می‌دهد. بنابراین، همانند فرمان Line می‌توان خطوط به هم پیوسته را رسم کرد. چنان چه بخواهیم مابین ترسیم خط، کمان یا کمان‌هایی نیز رسم کنیم، در خط فرمان حرف A ابتدای کلمهٔ Arc را تایپ و

Enter می‌کنیم و یا با کلیک راست ماوس از پنجرهٔ باز شده Arc را انتخاب می‌نماییم.

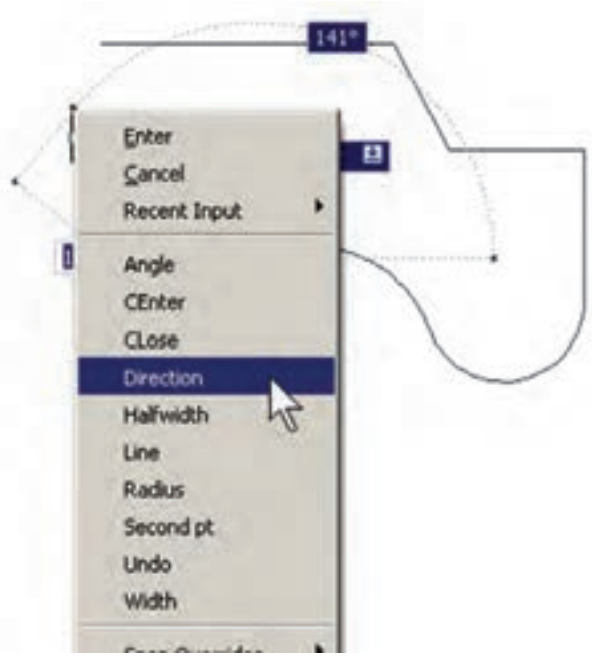

با ورود به بخش کمان، در فرمان Polyline امکان ورود برخی مشخصات کمان در خط فرمان یا در پنجرهٔ باز شده از کلیک راست ماوس فراهم می‌شود، مانند زاویه (Angle)، مرکز (Center)، زاویهٔ خط مماس (Direction)، شعاع (Radius)، نقطهٔ دل خواه روی کمان (Second pt).

چنان‌چه بخواهیم، با استفاده از کمان، آخرین نقطهٔ چندخطی را به ابتدای آن وصل کنیم از Close استفاده می‌کنیم. هم چنین اگر لازم شد به رسم کمان پایان دهیم و دوباره خط رسم شود، از گزینهٔ Line استفاده می‌کنیم.

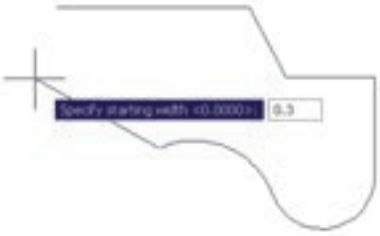

در تمام مراحل رسم چندخطی، هر جا نیاز بود تا بخش جدیدِ در حال رسم، با ضخامتی متفاوت، ترسیم شود می‌توان گزینهٔ Width را، که هم در بخش خط و هم بخش کمان وجود دارد، انتخاب نمود. با انتخاب Width ضخامت ابتدا و انتهای قطعهٔ در حالِ ترسیم از طریق دو سؤال زیر پرسیده می‌شود :

Specify starting width

Specify ending width

امکان بستن انتها به ابتدای چند خطی، از طریق گزینهٔ Close در بخش ترسیم خط، نیز وجود دارد.

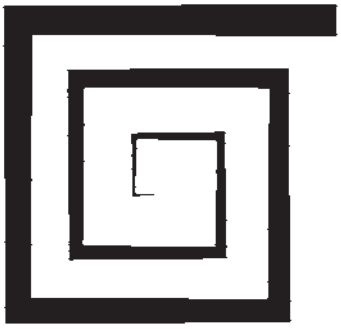

تمرین ۶ : با استفاده از فرمان چندخطی Polyline، شکل زیر را ترسیم کنید. در این شکل از مرکز به بیرون، ضخامت خط در هر مرحله ۱ واحد و طول آن ۱۰ واحد اضافه می‌شود. به منظور راهنمایی در ترسیم این چندخطی، سه مرحلهٔ اول آن در خط فرمان نشان داده شده است.

```
Command:
PLINE
Specify start point:
Current line-width is 0.0000
Specify next point or [Arc/Halfwidth/Length/Undo/Width]: w

Specify starting width <0.0000>: 0

Specify ending width <0.0000>: 1

Specify next point or [Arc/Halfwidth/Length/Undo/Width]: @-10,0

Specify next point or [Arc/Close/Halfwidth/Length/Undo/Width]: w

Specify starting width <1.0000>: 1

Specify ending width <1.0000>: 2

Specify next point or [Arc/Close/Halfwidth/Length/Undo/Width]: @0,20

Specify next point or [Arc/Close/Halfwidth/Length/Undo/Width]: w

Specify starting width <2.0000>: 2

Specify ending width <2.0000>: 0

Specify next point or [Arc/Close/Halfwidth/Length/Undo/Width]: @30,0
```

پرسش و تمرین

۱ــ سیستم مختصات عمومی دکارتی با سیستم مختصات نسبی دکارتی چه تفاوتی دارد؟

۲ــ در سیستم مختصات قطبی چه مشخصاتی از هر نقطه لازم است به اتوکد داده شود؟

۳ــ چرا در همهٔ سیستم‌های مختصات، استفاده از حالت نسبی ساده‌تر و کاربردی‌تر از دیگر سیستم‌هاست؟

۴ــ اگر بخواهید دایره‌ای رسم کنید، که از سه رأس یک مثلث عبور کند، از کدام روش رسم دایره استفاده می‌نمایید؟

۵ ــ به چند روش می‌توانید دایره‌ای رسم کنید که از چهار رأس یک مربع عبور کند؟

۸ ــ ۱ــ ابزارهای کمکی ترسیم در اتوکد

به کارگیری اعداد در انواع مختصات چهارگانهٔ اتوکد تنها روش رسم نیست، بلکه کاربران اتوکد هم‌زمان از روش‌های گوناگونی به منظور ترسیم نقشه‌ها استفاده می‌کنند. به کارگیری این شیوه‌ها و نیز فعال نمودن برخی ابزار کمکی در بعضی مراحل، به نقشه‌کش کمک می‌کند تا با سرعت بیش‌تری به نتیجه برسد. در این جا به معرفی این روش‌ها پرداخته خواهد شد.

روشن و خاموش کردن ابزار کمکی : تقریباً همهٔ ابزارهای کمکی ترسیم دارای دکمه‌هایی هستند که در نوار وضعیت[1] صفحهٔ اتوکد قرار گرفته‌اند. دکمه‌های مذکور، هم به منظور روشن و خاموش کردن این ابزارها به کار می‌رود و هم می‌توان پنجرهٔ تنظیمات مربوط به آن‌ها را فعال کرد و قابلیت‌های مورد نیاز را در آن فعال نمود. این دکمه‌ها در تصویر زیر به نمایش درآمده‌اند.

SNAP GRID ORTHO POLAR OSNAP OTRACK DUCS DYN LWT MODEL

ملاحظه می‌کنید که در دکمه‌های فوق فقط دو حالت وجود دارد : روشن و خاموش یا فعال و غیرفعال. مثلاً دکمه‌های OSNAP و DYN و MODEL روشن و مابقی خاموش‌اند. برای تغییر حالت هرکدام از این ابزارها کافی است با ماوس بر آن‌ها کلیک کنید تا دکمهٔ روشن، خاموش شود و یا دکمهٔ خاموش به حالت روشن و فعال درآید. **به خاطر داشته باشید که این ابزارها، خودشان به تنهایی فرمان نیستند بلکه هنگام اجرای دیگر فرمان‌ها مورد استفاده قرار می‌گیرند.**

۱ــ Status bar

ابزار «گیرهٔ شکل‌ها» : یکی از پرکاربردترین وسایل کاربران در ترسیمات اتوکد، ابزار «گیرهٔ شکل‌ها»[1]ست که در نوار وضعیت به اختصار OSNAP نامیده شده است. همهٔ شکل‌ها دارای نقاط خاص و مهمی هستند که اغلب در ترسیم دیگر شکل‌ها از این نقاط استفاده می‌شود. برای به‌دست آوردن این نقاط ویژه می‌توان ابزار متنوع گیرهٔ شکل را به‌کار گرفت.

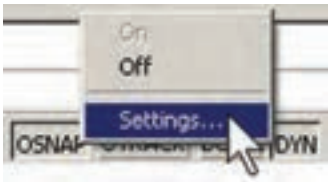

برای روشن کردن این ابزار، دکمهٔ OSNAP را فعال کنید؛ البته معمولاً این دکمه به صورت پیش فرض فعال است. برای فعال یا غیرفعال نمودن این قابلیت، می‌توانید از کلید F3 نیز استفاده نمایید. به منظور تغییر تنظیمات این ابزار، ضمن کلیک راست بر روی دکمهٔ آن، بر عبارت... Settings نیز کلیک می‌کنیم.

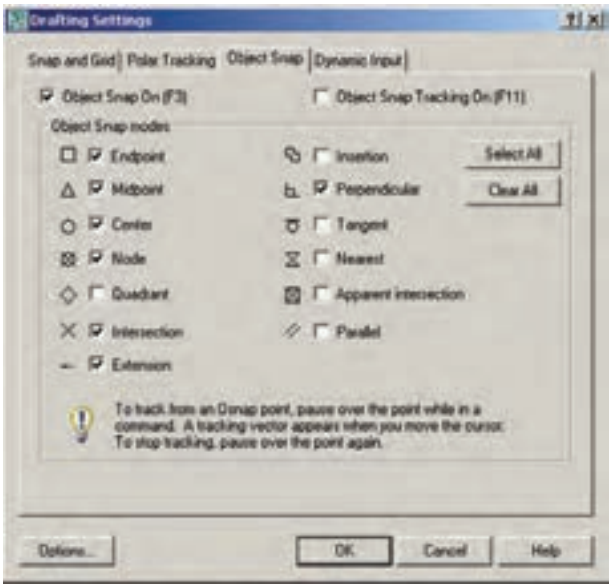

در پنجرهٔ باز شده، زبانهٔ Object Snap را فعال می‌کنیم. هرکدام از گزینه‌های این ابزار برای انتخاب نقاط ویژه‌ای از شکل‌های ترسیمی استفاده می‌شوند که برخی از آن‌ها در زیر بیان می‌شوند.

Endpoint : □ نقاط انتهایی شکل‌های باز/ گوشه‌های شکل‌های شکسته

Midpoint : △ وسط شکل‌های گرد و منحنی/ نقطهٔ میانی دو Endpoint

Center : ○ مرکز دایره، کمان و بیضی

Quadrant : ◇ چهار نقطهٔ اصلی روی دایره، کمان و بیضی که در حالت مثلثاتی با زوایای صفر، ۹۰، ۱۸۰ و ۲۷۰ درجه مشخص می‌شوند.

Intersection : ╳ نقطهٔ برخورد دو شکل

Extension : امتداد یک شکل باز

Perpendicular : ⊾ عمود بر یک شکل از بیرون آن

Tangent : مماس بر دایره، کمان، بیضی و منحنی از بیرون آن‌ها

Nearest : نزدیک‌ترین نقطه روی هر شکل به نشانگر ماوس

Parallel : ∥ موازی یک شکل غیرمنحنی

هرکدام از این گزینه‌ها که در پنجرهٔ فوق فعال شده باشد، هنگام رسم یا اجرای دیگر فرمان‌های اتوکد، می‌تواند مورد استفاده قرار بگیرد؛ بدین صورت که وقتی ماوس به نقطهٔ مورد نظر نزدیک می‌شود، علامت آن گزینه ظاهر خواهد شد و عبارت آن گزینه نیز در یک مستطیل آبی‌رنگ در کنار ماوس به نمایش درخواهد آمد. در زیر مثال‌هایی از این گزینه‌ها ذکر شده و متعاقب آن یک تمرین نیز بیان گردیده است.

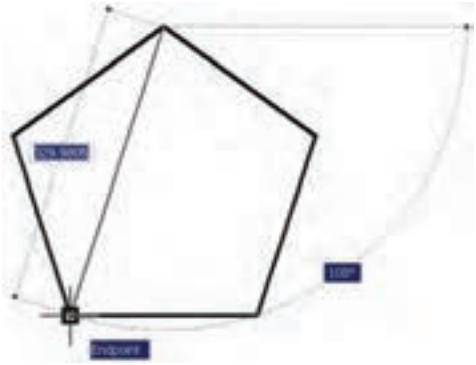

در تصویر زیر، دو نقطهٔ Endpoint از یک پنج‌ضلعی منتظم با یک خط به یکدیگر وصل شده‌اند.

۱ــ Object Snap

تمرین ۷ : با استفاده از ابزار گیرهٔ شکل‌ها، تصویر زیر را ترسیم نمایید. (از polygon و Line استفاده کنید.)

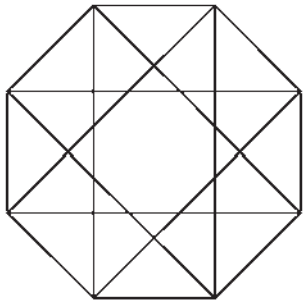

در تصویر زیر، نقاط Midpoint از یک مستطیل به وسیلهٔ خط به یکدیگر وصل شده‌اند.

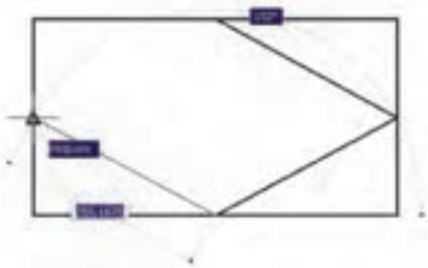

تمرین ۸ : با استفاده از ابزار گیرهٔ شکل‌ها، تصویر زیر را ترسیم کنید.

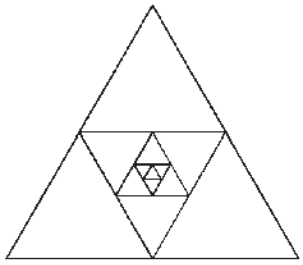

در تصویر زیر، مراکز (Center) دو دایره به عنوان رئوس یک مستطیل ترسیمی درنظر گرفته شده است.

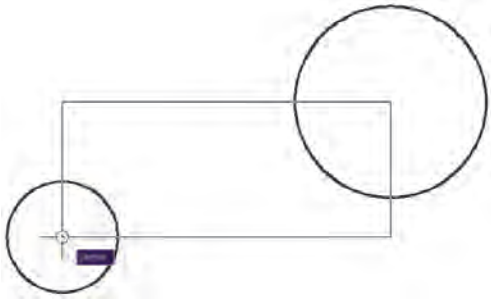

تمرین ۹ : با استفاده از ابزار گیرهٔ شکل‌ها، تصویر زیر را ترسیم نمایید.

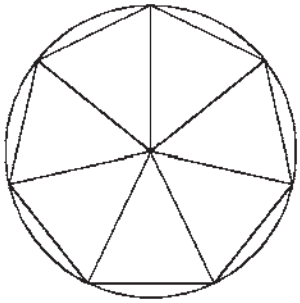

در تصویر زیر، چهار نقطهٔ اصلی (Quadrant) یک دایره به صورت یک درمیان به هم وصل شده‌اند.

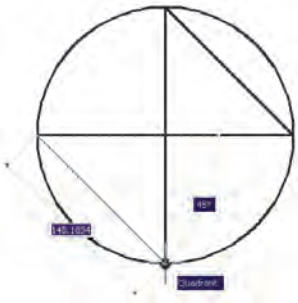

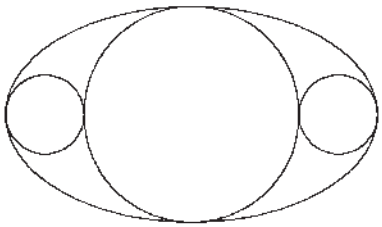

تمرین ۱۰ : با استفاده از ابزار گیرهٔ شکل‌ها، تصویر زیر را ترسیم نمایید. (**راهنمایی :** ابتدا بیضی را رسم کنید؛ سپس دایرهٔ بزرگ‌تر و نهایتاً دو دایرهٔ کوچک‌تر را رسم کنید.)

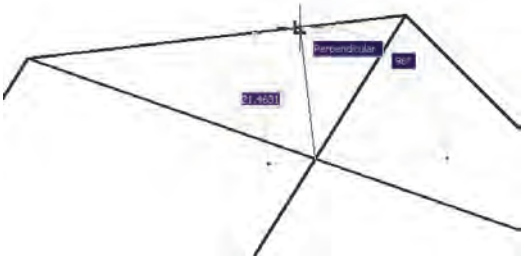

در تصویر زیر، از محل برخورد دو خط (Intersection)، خط سومی عمود بر ضلع یک چندضلعی (Perpendicular) رسم شده است.

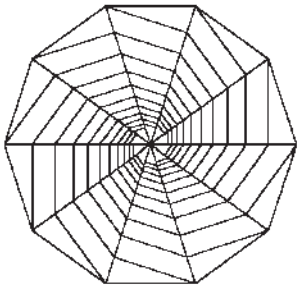

تمرین ۱۱ : با استفاده از ابزار گیرهٔ شکل‌ها، تصویر زیر را ترسیم نمایید. (**راهنمایی :** ابتدا یک ۱۰ ضلعی منتظم رسم نمایید و قطرهای آن را ترسیم کنید. در پایان رسم، خطوط داخلی را از رئوس ۱۰ ضلعی شروع کنید به گونه‌ای که این خطوط در جهت حرکت عقربه‌های ساعت به قطرها عمود باشند.)

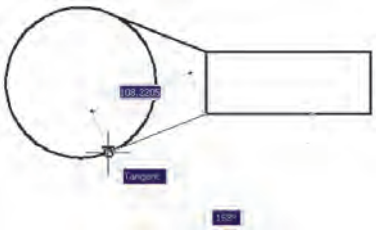

در تصویر بالای صفحه (سمت چپ)، از دو رأس یک مستطیل دو خط مماس بر یک دایره (Tangent) رسم شده‌اند.

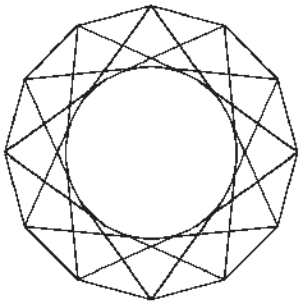

تمرین ۱۲ : با استفاده از ابزار گیرهٔ شکل‌ها، تصویر زیر را ترسیم نمایید. شعاع دایره دل‌خواه است و خطوط داخلی از رئوس ۱۲ ضلعی به دایره مماس‌اند.

هیچ‌گاه توصیه نمی‌شود که همهٔ گزینه‌های گیرهٔ شکل روشن باشند. زیرا ممکن است هنگام ترسیم، نقاط مشابهی نزدیک به نقطهٔ موردنظر کاربر قرار داشته باشد و امکان انتخاب نقطهٔ مذکور را مشکل سازد و سرعت ترسیم را کُند نماید. بهتر است بسته به تجربهٔ کار با شکل‌ها، تنها گزینه‌هایی را، که در رسم بیش‌تر با آن‌ها سروکار داریم، فعال کنیم.

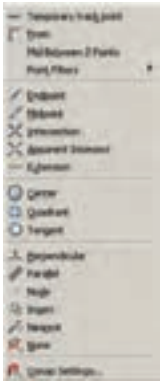

چنان‌چه در میان اجرای یک فرمان به گزینه‌ای از گیره‌های شکل‌ها نیاز داشتیم، که قبلاً فعال نشده بود، می‌توانیم آن را، فقط برای یک مرحله، فعال نماییم. بدین‌منظور کافی است که بر روی صفحهٔ رسم، کلید Ctrl یا Shift را به همراه کلیک راست ماوس فشار دهیم تا پنجرهٔ زیر ظاهر شود. سپس بر روی هرکدام از گزینه‌های مورد نیاز از گیره‌های شکل‌ها کلیک کرده و فرمان در حال اجرا را با استفاده از آن ادامه دهیم.

در این پنجره، گزینه‌های دیگری به غیر از مواردی که در بخش تنظیمات گیرهٔ شکل‌ها ملاحظه شد، وجود دارد. مثلاً گزینهٔ Mid Between 2 Points برای پیدا کردن نقطهٔ میان دو نقطهٔ دیگر روی صفحهٔ رسم است. از Point Filters در زمان‌هایی استفاده می‌شود که لازم است تنها یکی از ابعاد مختصاتی یک نقطه (مثلاً فقط X یا Y) در گیرهٔ شکل‌ها استفاده گردد. در نهایت، وقتی در یک مرحله نیازی به گیرهٔ شکل‌ها نداشته باشیم، گزینهٔ None را انتخاب می‌کنیم.

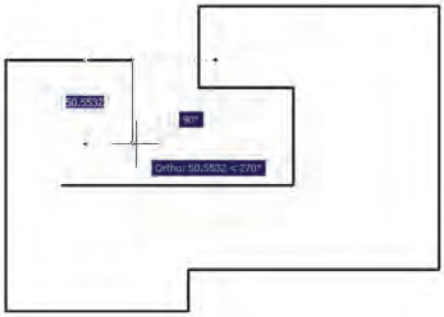

ابزار «افقی و عمودی» : بسیاری اوقات کاربران، هنگام ترسیم یک نقشه، با خطوط افقی و عمودی سروکار دارند و کم‌تر از خطوط زاویه‌دار و مایل استفاده می‌شود. بنابراین، اتوکد ابزار بسیار ساده‌ای برای رسم خطوط افقی و عمودی تدارک دیده است، که با نام Ortho شناخته می‌شود. این ابزار در نوار وضعیت نیز با عنوان ORTHO قرار داده شده است و با کلید F8 روشن و خاموش می‌گردد. ابزار افقی و عمودی تنظیمات خاصی ندارد، اما وقتی روشن است، حرکت ماوس (در صفحهٔ ترسیم) به‌گونه‌ای هدایت می‌شود که فقط بتوان خطوط افقی و عمودی را ترسیم نمود.

یکی از قابلیت‌های اتوکد هنگام ترسیم یا اجرای عملیات عددی آن است که اگر ماوس درجهت خاصی روی صفحهٔ ترسیم نگه‌داشته شود و توسط کاربر عددی تایپ گردد و کلید Enter زده شود، ترسیم یا عملیات مذکور، در همان راستا و با طول آن عدد، عملی می‌شود. حال وقتی این امکان با ابزار افقی و عمودی همراه شود، می‌تواند سرعت ترسیم نقشه را با اعداد دقیق بالا ببرد.

مثلاً وقتی می‌خواهیم نمای کناری پله‌ای را، که طول کف هر پلهٔ آن ۳۰ سانتی‌متر و ارتفاع آن ۲۰ سانتی‌متر است، رسم کنیم. ضمن روشن کردن Ortho، ماوس را در جهت افقی قرار می‌دهیم و عدد ۳۰ را تایپ می‌کنیم. سپس ماوس را عمودی می‌گیریم و عدد ۲۰ را تایپ می‌کنیم. دوباره آن را افقی می‌گیریم و ۳۰ را تایپ می‌کنیم و به همین ترتیب ادامه می‌دهیم.

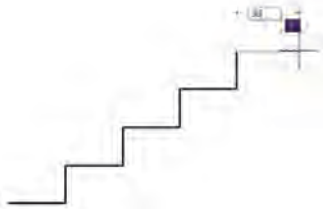

تمرین ۱۳ : با استفاده از ابزار افقی و عمودی، نقش زیر را ترسیم نمایید.

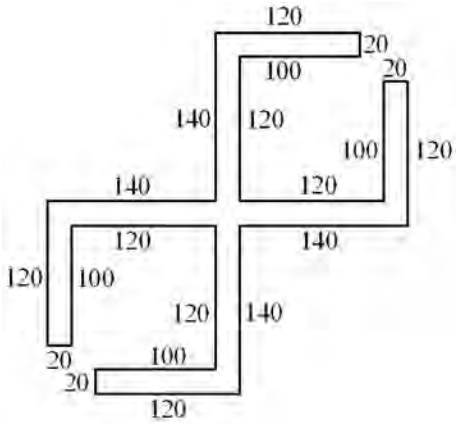

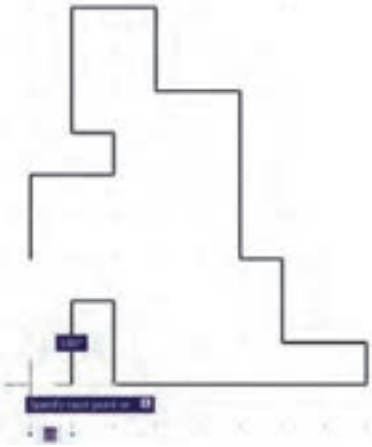

ابزار ترسیم مدولار : دو قابلیت در میان ابزارهای کمکی اتوکد وجود دارد که عموماً با هم مورد استفاده قرار می‌گیرند. این دو ابزار «شبکهٔ شطرنجی» و «پرش ماوس»اند، که به ترتیب با عناوین GRID و SNAP در نوار وضعیت وجود دارند و با کلیدهای F7 و F9 روشن و خاموش می‌شوند. شبکهٔ شطرنجی صفحهٔ ترسیم اتوکد را با نقاطی منظم به ردیف‌های افقی و ستون‌های عمودی تقسیم می‌کند. فاصلهٔ این تقسیمات در تنظیمات آن قابل تغییر است. پرش ماوس همان‌گونه که از نامش مشخص است، نشانگر ماوس را با فواصل منظمی در جهت افقی و عمودی حرکت می‌دهد و در واقع ماوس نمی‌تواند بر روی همهٔ نقاط صفحهٔ ترسیم قرار بگیرد. هنگامی که این دو ابزار با هم هماهنگ شود ــ یعنی پرش ماوس دقیقاً بر روی شبکهٔ شطرنجی منطبق گردد ــ ترسیمی صورت می‌گیرد که واحد مشخصی ازنظر طولی و عرضی دارد و به صورت مدولار رسم می‌شود. تصویر زیر نمونه‌ای از رسم مدولار را نشان می‌دهد.

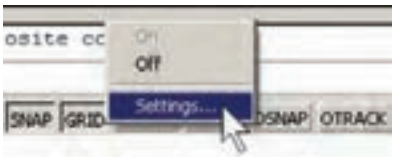

برای دسترسی به تنظیمات این ابزارها کافی است ضمن کلیک راست بر روی دکمهٔ آن در نوار وضعیت، بر گزینهٔ... Settings نیز کلیک کنید.

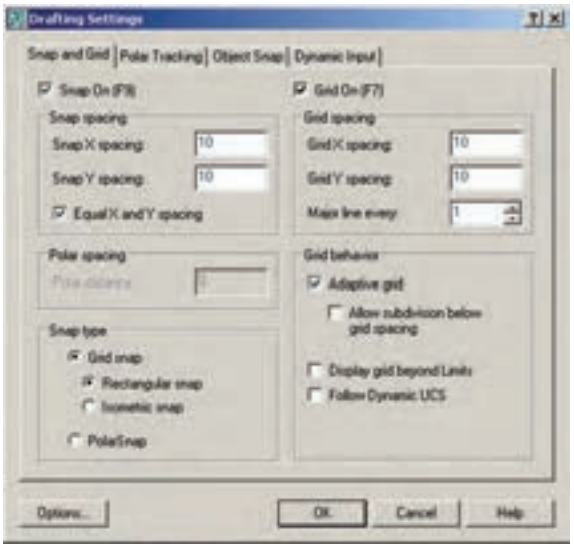

در پنجرهٔ باز شده زبانهٔ Snap and Grid را فعال کنید و فواصل افقی و عمودی این شبکهٔ مدولار را تعیین نمایید. بدین‌منظور، در Snap X spacing و Snap Y spacing فاصلهٔ افقی و عمودی پرش ماوس و در Grid X spacing و Grid Y spacing فاصلهٔ افقی و عمودی شبکهٔ شطرنجی را تنظیم می‌نمایید. هرچند این دو مجموعه می‌توانند مستقل از یکدیگر باشند اما، همان‌گونه که ذکر شد، بهتر است فواصل افقی آن‌ها با هم و فواصل عمودی نیز با هم یکی شوند تا پرش ماوس بر شبکهٔ شطرنجی ترسیم

منطبق گردد. ضمناً اگر بخواهیم فواصل افقی و عمودی این دو ابزار نیز با هم برابر باشند، گزینهٔ Equal X and Y spacing را فعال می‌کنیم.

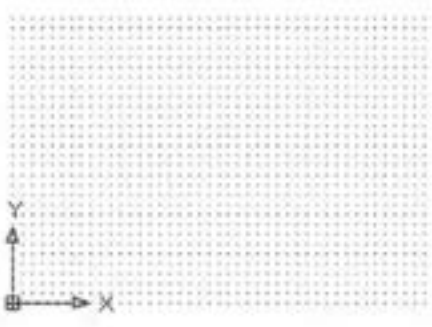

ممکن است به این نکته برخورد کنید که شبکهٔ شطرنجیِ مورد استفاده، تنها در بخش کوچکی از صفحهٔ ترسیم به نمایش درمی‌آید، اما پرش ماوس در همهٔ آن اتفاق می‌افتد. اگر به مورد فوق توجه نکرده‌اید کافی است با استفاده از غلتک ماوس صفحه را کوچک‌نمایی کنید تا مانند تصویر زیر، محدودیت شبکهٔ شطرنجی را ملاحظه نمایید.

یکی از تنظیمات مربوط به صفحهٔ ترسیم اتوکد، «محدودهٔ ترسیم»[1] است. این یک محدودهٔ قراردادی است که کاربر آن را به راحتی تغییر می‌دهد و برخی فرمان‌ها تنها در آن اجرا می‌شوند.

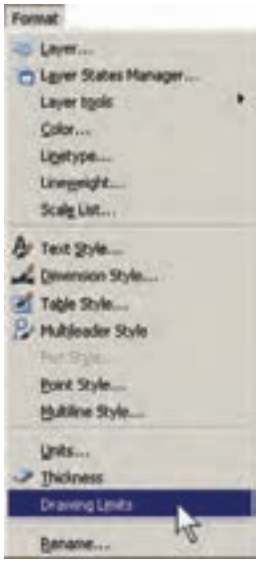

نمایش شبکهٔ شطرنجی نیز فقط در این محدوده اتفاق می‌افتد. برای تنظیم محدودهٔ ترسیم از منوی Format فرمان Drawing Limits را اجرا می‌کنیم.

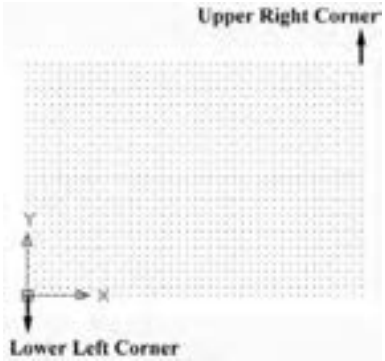

این فرمان، مختصات دو نقطه را از کاربر می‌پرسد که می‌توان آن‌ها را به صورت عددی تایپ کرد و یا با کلیک ماوس بر روی صفحهٔ ترسیم، مکان تقریبی آن‌ها را مشخص نمود. این دو نقطه عبارت‌اند از :

Lower Left Corner

نقطهٔ محدودهٔ پایین و سمت چپ

Upper Right Corner

نقطهٔ محدودهٔ بالا و سمت راست

۱ــ Drawing Limits

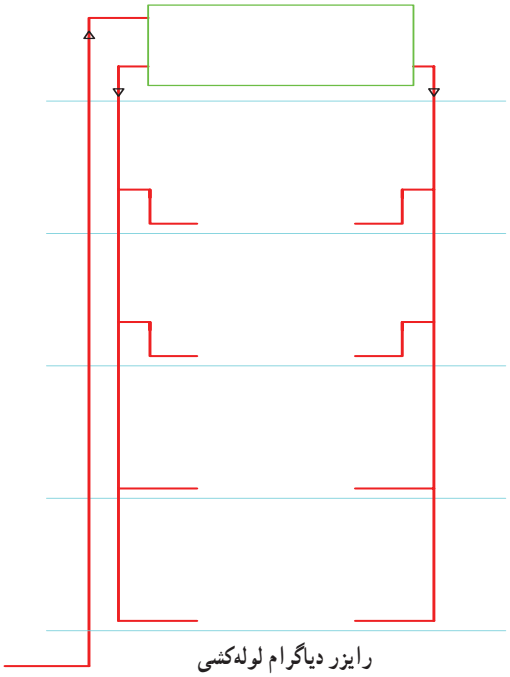

تمرین ۱۴ : با استفاده از ابزار مدولار، مسیر فرضی حرکت لوله‌کشی آب به مخزن بام و توزیع آن را در طبقات ساختمان ترسیم کنید.

رایزر دیاگرام لوله‌کشی

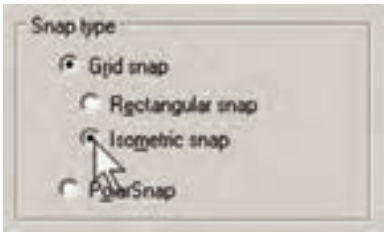

ترسیم ایزومتریک : ابزارهای مدولار، به جز ایجاد شبکهٔ افقی و عمودی جهت ترسیم، می‌توانند شبکهٔ شطرنجی و پرش ماوس را مطابق ترسیم ایزومتریک شکل‌های سه‌بعدی تنظیم نمایند. برای استفاده از قابلیت ایزومتریک این ابزارها کافی است، در پنجرهٔ تنظیمات آن‌ها در بخش Snap type ، گزینهٔ Isometric snap را فعال کنید.

با فعال شدن این قسمت، زوایای شبکهٔ مدولار با زوایای ایزومتریک هماهنگ خواهد شد.

برای بازگشت به حالت اولیهٔ ترسیم باید گزینهٔ Rectangular snap فعال شود.

رسم ایزومتریک در نمایش مسیر حرکت لوله‌کشی گاز و نیز جزئیات کانال‌های هواساز به‌کار می‌رود.

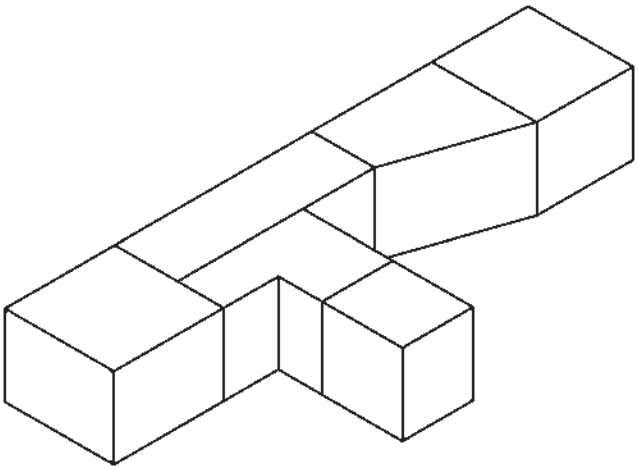

تمرین ۱۵ : با استفاده از ابزار مدولار ایزومتریک، تصویر سه‌بعدی کانال هواساز زیر را ترسیم کنید.

۹ــ۱ــ چکیدهٔ فرمان‌ها

همان‌گونه که ملاحظه شد، اجرای فرمان‌ها، از جمله فرمان‌های ترسیمی، به دو روش امکان‌پذیر است؛ اول اجرا از طریق منوها و دوم با استفاده از دکمه‌های نوار ابزار. اما روش سومی نیز برای اجرای هر فرمان وجود دارد که کاربران حرفه‌ای اتوکد اغلب از آن استفاده می‌کنند و آن شیوهٔ به‌کارگیری صفحه کلید است. زمانی که فرمانی در حال اجرا نباشد، می‌توان برای شروع به یک فرمان جدید به جای استفاده از منوها یا دکمه‌ها،چکیدهٔ آن را در خط فرمان تایپ نمود. به‌طور مثال، برای اجرای فرمان Line می‌توان در خط فرمان حرف L را تایپ کرد و کلید Enter را فشار داد. بدین ترتیب کاربرد صفحه کلید در عملیات محیط اتوکد بسیار زیاد خواهد شد و ضمناً سرعت اجرای آن‌ها نیز بالا خواهد رفت.

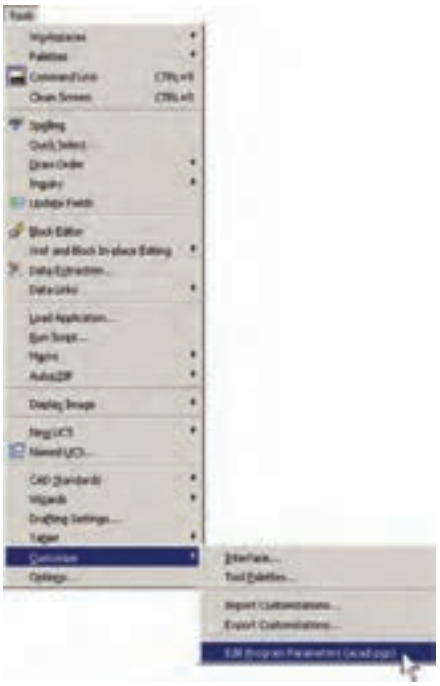

این چکیدهٔ فرمان‌ها در فایل متنی به نام acad.pgp وجود دارد که برای دسترسی به آن از منوی Tools به زیرفرمان‌های Customize می‌رویم و فرمان Edit Program Parameters (acad.pgp)را اجرا می‌کنیم.

با اجرای آن، فایل acad.pgp از طریق برنامهٔ Notepad ویندوز باز می‌شود. اگر در این فایل کمی به پایین بروید، به چکیدهٔ فرمان‌ها خواهید رسید. در این بخش هر چکیده، ابتدا نوشته شده و علامت , در انتهای آن آمده است. سپس، با رعایت یک فاصله، کل فرمان بعد از یک علامت * قید گردیده است؛ مثلاً نوشته شده :

A, *ARC

یعنی حرف A چکیدهٔ اجرای فرمان Arc (کمان) است.

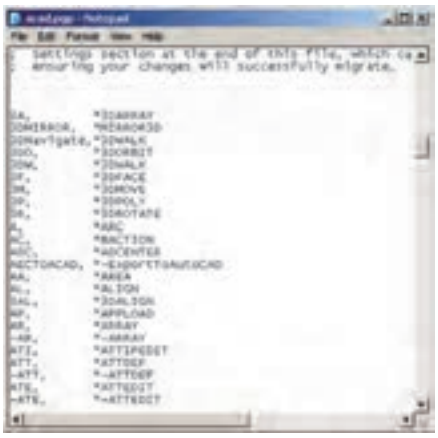

کاربران اتوکد، عموماً به منظور سرعت بخشیدن به کار،

تغییراتی در این اختصارات ایجاد می‌کنند. مثلاً اگر فرمانی کاربرد بیش‌تری دارد و اختصاری برای آن تعیین نگردیده است، به این لیست اضافه می‌کنند و برای آن چکیده‌ای انتخاب می‌نمایند. هم‌چنین اگر فرمان کم‌کاربردی دارای یک چکیده است آن را با یک فرمان کاربردی جای‌گزین می‌کنند. در انتهای تغییرات، کافی است فایل acad.pgp را ذخیره کنید و اتوکد را ببندید و مجدداً راه‌اندازی کنید تا چکیده‌های جدید در آن رعایت گردد. دربارهٔ اضافه کردن چکیده‌های جدید به این فایل، باید به دو نکتهٔ مهم توجه نمایید :

۱ــ ترتیب حروف الفبا در چکیده‌ها رعایت گردد.

۲ــ می‌توان برای یک فرمان دو چکیده تعیین کرد اما نمی‌توان یک چکیده را برای دو فرمان قرار داد.

پرسش و تمرین

۱ــ برای روشن و خاموش کردن ابزارهای کمکی ترسیم از کدام بخش محیط اتوکد استفاده می‌شود؟

۲ــ آیا می‌توان همهٔ گزینه‌های ابزار گیرهٔ شکل‌ها را با هم روشن نمود؟ در این صورت چه مشکلاتی ممکن است برای کاربر پیش آید؟

۳ــ اگر در حین ترسیم یک چندخطی، بخواهید بدون قطع کردن فرمان، از ابزار افقی و عمودی استفاده کنید چگونه عمل می‌کنید؟

۴ــ چگونه محدودهٔ نقاط شبکهٔ شطرنجی را در صفحهٔ ترسیم اتوکد مشخص می‌کنید؟

۵ــ آیا می‌توان برای یک فرمان ۲ چکیده تعیین نمود؟

۶ــ عبارت POL در چکیدهٔ فرمان‌ها برای رسم چندضلعی منتظم (Polygon) استفاده می‌شود. برای اتوکد تعریف کنید که با چکیدهٔ PN این فرمان را اجرا نماید.

فصل دوم

عملیات تکمیلی برروی شکل‌ها

هدف‌های رفتاری : پس از پایان آموزش این فصل از هنرجو انتظار می‌رود :

۱ــ از فرمان های ذوم (Zoom) و پن (Pan) به منظور پیمایش درون نقشه‌های اتوکد استفاده کند.

۲ــ با واحدهای نقشه و فرمان‌های استخراج مشخصات عددی اشکال کار کند.

۳ــ هاشور زدن نقشه را انجام دهد.

۴ــ رنگ‌آمیزی نقشه را اجرا کند.

۵ــ نشانه‌گذاری با نقطه را اجرا کند.

۶ــ انواع متون انگلیسی و فارسی را با تنظیم دلخواه مشخصات درون محیط اتوکد نگارش کند.

۷ــ از انواع روش‌های انتخاب شکل‌ها در اتوکد متناسب با کاربردشان استفاده کند.

۸ــ از انواع فرمان‌های ویرایشی Modify در محل کاربردشان با رعایت ترتیب و اعمال تنظیمات استفاده کند.

۱ــ۲ــ بزرگ‌نمایی و کوچک‌نمایی صفحه ترسیم

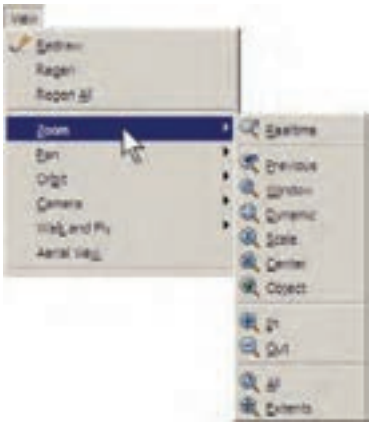

مجموعه فرمان های Zoom در منوی View و در زیرشاخه‌ای با همین نام قرار دارند.

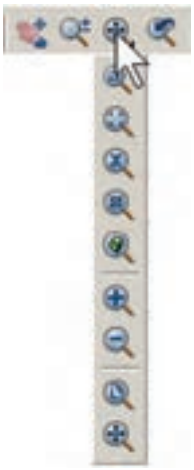

دکمه‌های معادل این فرمان‌ها نیز در نوار ابزار فوقانی اتوکد، که با نام Standard شناخته می‌شود، وجود دارد. بخشی از این دکمه‌ها، با نگه‌داشتن سومین دکمهٔ این مجموعه از سمت چپ، در زیر آن باز می‌شوند.

کاربرد هرکدام از فرمان‌های Zoom

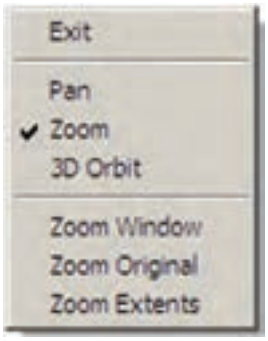

Zoom Realtime : با اجرای این فرمان نشانگر ماوس تبدیل به یک علامت ذره‌بین مانند می‌شود و با نگه‌داشتن دکمهٔ چپ ماوس و حرکت‌دادن آن، تصاویر صفحه نزدیک و دور می‌شوند. این فرمان، بالاخص برای استفاده از ماوس‌هایی که غلتک ندارند، کاربرد دارد. چنان‌چه هنگام اجرای آن، بر روی صفحه کلیک راست کنیم، پنجرهٔ بالای صفحه باز می‌شود.

اگر گزینهٔ Exit انتخاب شود، فرمان به پایان می‌رسد؛ هرچند که با زدن کلید Enter نیز فرمان پایان می‌یابد. قسمت دوم این پنجره، فرمان Zoom را به دو فرمان دیگر Pan و 3D Orbit منتقل می‌کند بخش سوم پنجره شامل سه فرمان Zoom است که دربارهٔ آن‌ها (Zoom Window و Zoom Extents) در ادامه توضیح داده خواهد شد. Zoom Original وضعیتی از بزرگ‌نمایی صفحه است که هنگام اجرای Zoom Realtime در آن قرار دارد و با اجرای Zoom Original بزرگ‌نمایی تصاویر صفحهٔ رسم دوباره به همان وضعیت برمی‌گردد.

Zoom Previous : این فرمان همیشه وضعیت بزرگ‌نمایی صفحه را به حالت قبل برمی‌گرداند و در واقع آخرین عملیات Zoom را Undo می‌کند. بنابراین، این فرمان را می‌توان پس از هریک از فرمان‌های دیگر Zoom اجرا نمود. توجه نمایید که این فرمان تا ۱۰ عملیات بزرگ‌نمایی یا کوچک‌نمایی قبل را در حافظهٔ خود نگاه می‌دارد.

Zoom Window : با استفاده از این فرمان می‌توانید، در هر بخش ازصفحهٔ ترسیم، پنجره‌ای باز کنید تا اتوکد با بزرگ‌نمایی آن قسمت، بخش مورد نظر را به شما نمایش دهد. هنگام اجرای فرمان، کافی است همانند ترسیم یک مستطیل در دو نقطه از صفحه به صورت جداگانه، کلیک کنید تا مستطیل تعیین شده بزرگ شود.

همان‌گونه که ملاحظه نمودید، این فرمان در پنجرهٔ بازشدهٔ فرمان Zoom Realtime نیز وجود داشت که می‌توان در میانهٔ اجرای این فرمان، با انتخاب Zoom Window پنجره‌ای نیز برای بزرگ‌نمایی باز نمود. تنها به‌خاطر داشته باشید که فرمان Zoom Window در این جا به این شکل اجرا می‌شود که باید هنگام بازکردن پنجرهٔ بزرگ‌نمایی، دکمهٔ چپ ماوس پایین نگاه داشته شود

و اصطلاحاً کلیک و Drag اِعمال گردد.

Zoom Scale : این فرمان با یک عدد مقیاس کار می کند. با اجرای آن عبارت Enter a scale factor ظاهر می‌شود. کاربر در پاسخ به آن، یک عدد وارد می کند. این عدد مقیاس بزرگ‌نمایی یا کوچک‌نمایی صفحهٔ ترسیم را تعیین می‌نماید. مثلاً وقتی آن را ۲ وارد کنیم، بزرگ‌نمایی دو برابر می‌شود و اگر ۰/۵ وارد کنیم کوچک‌نمایی نصف می‌شود. بنابراین، برای بزرگ‌نمایی همیشه باید عددی بزرگ‌تر از ۱ وارد شود و برای کوچک‌نمایی لازم است این عدد کوچک‌تر از ۱ باشد.

Zoom Center : در این فرمان، ابتدا مرکز بزرگ‌نمایی و سپس ارتفاع پنجرهٔ بزرگ‌نمایی تعیین می‌شوند.

Zoom Object : این فرمان، که یکی از فرمان‌های جدید Zoom است و در نگارش‌های قبلی اتوکد وجود نداشت، می‌تواند بزرگ‌نمایی را بر روی یک شیء ترسیم شده اجرا کند. برای استفاده از آن پس از اجرا لازم است یک یا چند شکل را انتخاب نمایید. این فرمان به‌صورت شیء/ دستور نیز قابل اجراست، یعنی می‌توانید شکل‌های مورد نظر را انتخاب و سپس فرمان Zoom Object را اجرا کنید.

Zoom In /Zoom Out : این دو فرمان برای بزرگ‌نمایی و کوچک‌نمایی در یک مرحله اجرا می‌شوند. یعنی با اجرای Zoom In بزرگ‌نمایی، نسبت به وضعیت فعلی نمایش صفحهٔ ترسیم، صورت می‌گیرد و با اجرای Zoom Out کوچک‌نمایی، نسبت به وضعیت جاری، اجرا می‌شود.

Zoom Extents : این فرمان، که یکی از کاربردی‌ترین فرمان‌های Zoom است، می‌تواند کلیهٔ شکل‌های رسم شده در صفحهٔ ترسیم را یک‌باره بزرگ‌نمایی کند، به‌گونه‌ای که تمامی اجزای نقشه با بزرگ‌ترین Zoom ممکن، به نمایش درآیند.

همان‌گونه که پیش از این ملاحظه نمودید، این فرمان یکی از گزینه‌های پنجرهٔ Zoom Realtime نیز هست که در حین اجرای Zoom Realtime می‌توان از آن استفاده نمود.

Zoom All : همان‌گونه که از نام این فرمان پیداست، از آن برای اجرای عملیات Zoom بر روی کل صفحه استفاده می‌شود. محدوده‌ای که این فرمان بزرگ‌نمایی می کند همان محدودهٔ ترسیم یا Drawing Limits است، اما چنان‌چه مجموعه ترسیمات اجرا شده در صفحه فراتر از محدودهٔ ترسیم باشد، این فرمان بیرونی‌ترین لبه‌های ترسیمات را به‌عنوان محدودهٔ ترسیم در نظر می‌گیرد. در واقع زمانی که شکل‌های رسم‌شده در صفحهٔ ترسیم از محدودهٔ ترسیم بزرگ‌تر باشند فرمان Zoom All همان عملیاتی را اجرا می کند که Zoom Extents اجرا می‌کرد. در زیر، وضعیت نقشهٔ موجود را قبل و بعد از اجرای Zoom All نشان می‌دهد.

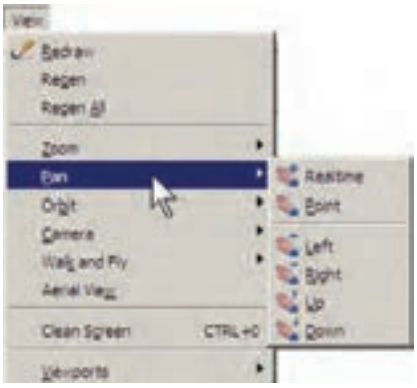

جابه‌جایی مسطح دید در صفحهٔ ترسیم : یکی دیگر از امکانات کنترل صفحهٔ ترسیم، جابه‌جایی مسطح دید است. همان‌طورکه در فصل اول ملاحظه نمودید، جابه‌جایی مسطح دید یا Pan با نگه‌داشتن غلتک ماوس بر روی صفحه امکان‌پذیر است. این فرمان را به‌طور کامل می‌توانید از منوی View اجرا نمایید.

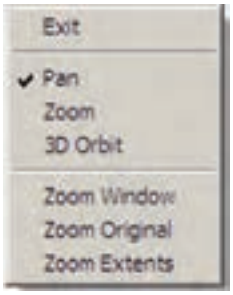

مهم‌ترین فرمان از این مجموعه Pan Realtime است، که دکمهٔ آن در مجموعه دکمه‌های Zoom، به‌صورت ، وجود دارد. با اجرای آن، نشانگر ماوس به یک دست تبدیل می‌شود و با نگه‌داشتن دکمهٔ چپ ماوس و حرکت آن، می‌توان بدون هیچ بزرگ‌نمایی یا کوچک‌نمایی، موقعیت دید را نسبت به اَشکال صفحهٔ ترسیم تغییر داد. هنگامی که فرمان فوق در حال اجراست با کلیک راست برروی صفحه، همان پنجرهٔ Zoom Realtime باز می‌شود. بنابراین، می‌توان هرجا لازم بود از فرمان Zoom به Pan رفت یا بالعکس از Pan به Zoom منتقل شد.

در فرمان Pan Point، اتوکد تنها دو نقطه را از کاربر دریافت می‌کند. جابه‌جایی مسطح به اندازهٔ فاصلهٔ نقطهٔ اول تا نقطهٔ دوم صورت می‌گیرد. چهار فرمان Pan Right، Pan Left، Pan Up و Pan Down، به ترتیب، جابه‌جایی مسطح را با اندازهٔ ثابت به سمت چپ، راست، بالا و پایین اجرا می‌کنند.

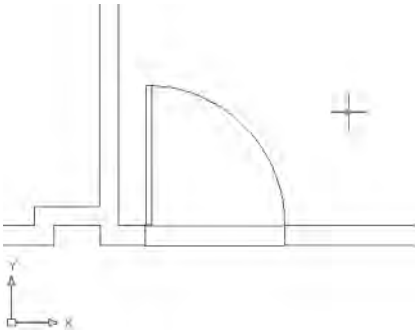

بازسازی نمایش در صفحهٔ ترسیم : اتوکد یک نرم‌افزار گرافیکی برداری است، به این معنا که کلیهٔ شکل‌ها را با مجموعه مختصاتشان در فایل مورد نظر ذخیره می‌کند نه با حالت ترسیم‌شده. بنابراین، بسیاری از اوقات، هنگام اجرای عملیات Zoom و Pan، به منظور افزایش سرعت پردازش، اَشکال دایره‌ای و منحنی به‌صورت شکسته (چندضلعی) به نمایش درمی‌آیند. در تصویر زیر بخشی از فایل قبلی را پس از اجرای عملیات Zoom ملاحظه می‌کنید که کمان نمایش درها را به‌صورت شکسته نمایش داده است.

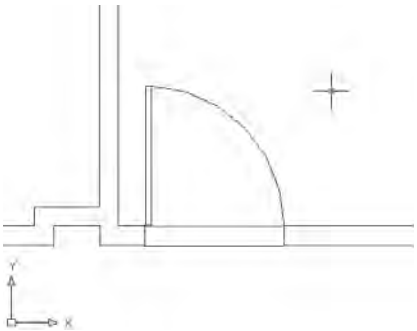

برای رفع این حالت و بازگرداندن منحنی‌ها به حالت واقعی‌شان، کافی است فرمان Regen را از منوی View اجرا نمایید. به‌طور عمومی فرمان Regen برای بازسازی نمایش ترسیمات در صفحه به‌کار می‌رود. صحنهٔ فوق را پس از اجرای فرمان Regen در تصویر زیر ببینید.

تغییر واحدهای نمایش و ترسیم : اتوکد می‌تواند، هنگام شروع به کار یا ضمن عملیات در یک فایل نقشه، واحدهای نمایش و ترسیم را تغییر دهد.

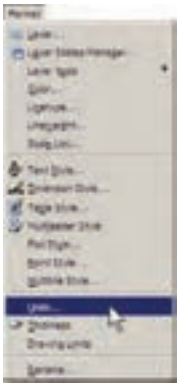

برای تغییر واحدهای فعال در فایل، به منوی Format می‌رویم و فرمان ...Units را اجرا می‌کنیم.

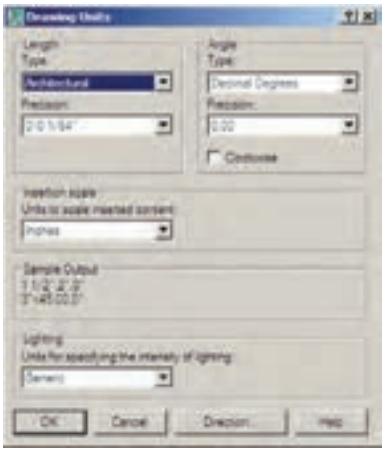

در پنجرهٔ بازشده، واحدهای طولی ترسیم و نمایش را در بخش Length و واحدهای زاویه را در بخش Angle، تغییر می‌دهیم. در هریک از بخش‌ها، Type نوع واحد و Precision تعداد ارقام پس از اعشار را در دقت نمایش آن واحد، تنظیم می‌کند.

برای تبدیل واحدهای ترسیم به سیستم ده‌دهی از پنجرهٔ Type در Length، گزینهٔ Decimal را انتخاب کنید. برای تعیین واحد اندازه‌گیری زاویه در پنجرهٔ Type از Angle، گزینهٔ Decimal Degrees را انتخاب نمایید. همان‌گونه که پیش از این ملاحظه نموده‌اید، جهت مثبت برای تعیین زوایا در اتوکد، جهت مثلثاتی است؛ اما چنان‌چه بخواهید آن را در خلاف جهت مثلثاتی تنظیم کنید می‌توانید گزینهٔ Clockwise (جهت حرکت عقربه‌های ساعت) را در این پنجره فعال نمایید.

۲ــ۲ــ استخراج مشخصات اشکال

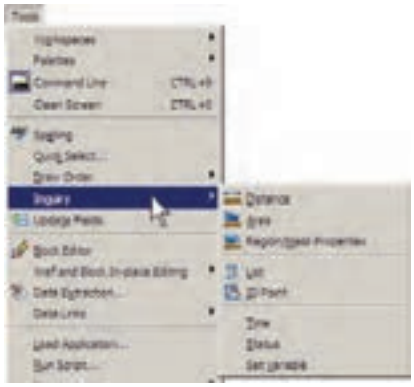

اتوکد می‌تواند مشخصات شکل‌های رسم‌شده در صفحهٔ ترسیم را نمایش دهد. این مشخصات شامل طول، زاویه، مختصات، مساحت، محیط، حجم و ... است، که بسته به نوع شکل‌ها متفاوت‌اند. مجموعه فرمان‌های کاربردی این امکان در بخش Inquiry از منوی Tools قرار دارد.

Distance : این فرمان به‌منظور نمایش فاصلهٔ دو نقطه به‌کار می‌رود. هنگام اجرای این فرمان دو نقطه را در صفحهٔ ترسیم و از اشکال رسم‌شدهٔ موجود انتخاب می‌نماییم. مشخصات به‌دست‌آمده، هم در کنار نشانگر ماوس ظاهر می‌شود (چنان‌چه ابزار Dynamic فعال باشد)، و هم در خط فرمان به نمایش درمی‌آید.

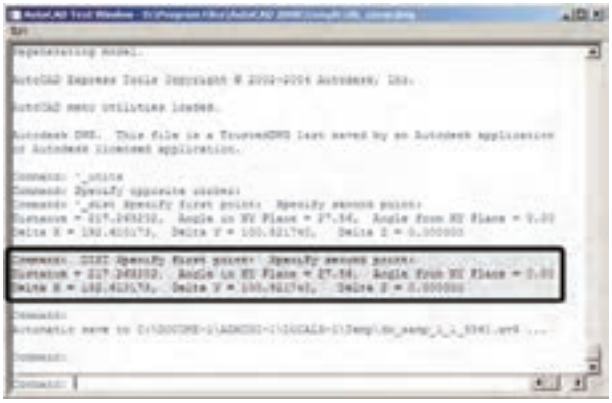

این مشخصات شامل ۶ عدد است، که در آن Distance فاصلهٔ مستقیم دو نقطه، Angle in XY plane زاویهٔ خط ارتباطی دو نقطه در صفحهٔ XY، Angle from XY Plane زاویهٔ خط ارتباطی دو خط در جهت عمود بر صفحهٔ XY، Delta X فاصلهٔ افقی دو نقطه، Delta Y فاصلهٔ عرضی دو نقطه و Delta Z فاصلهٔ ارتفاعی دو نقطه محسوب می‌شوند. چنان‌چه خواستید مشخصات استخراج شده را با دقت مطالعه نمایید کلید F2 را می‌زنید تا آخرین فرمان‌های اجرا شده در خط فرمان با یک پنجرهٔ بزرگ نمایش داده شوند. در این پنجره خروجی‌های به دست آمده از فرمان‌های Inquiry به‌خوبی قابل ملاحظه و مرور هستند. در تصویر زیر پنجرهٔ باز شدهٔ خط فرمان را به همراه نتایج فرمان Distance مشاهده می‌کنید.

Area : از این فرمان، به منظور محاسبهٔ محیط و مساحت یک محدودهٔ بسته بر روی نقشه، استفاده می‌شود. برای آزمودن این فرمان، ابتدا فرمان Area را به اجرا درآورید و از یک گوشهٔ محدودهٔ موردنظر شروع نمایید. به این ترتیب که تمامی گوشه‌های آن را به‌صورت متوالی انتخاب کنید تا دوباره به نقطهٔ اول برسید. در تصویر زیر، ترتیب انتخاب گوشه‌های محدودهٔ یک اتاق به نمایش درآمده است.

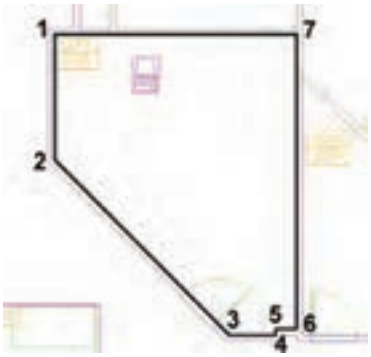

سپس Enter را بزنید تا نتیجه بر روی صفحه در کنار ماوس یا در خط فرمان ظاهر شود.

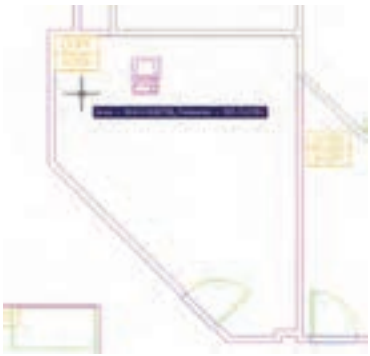

عدد Area مساحت و عدد Perimeter محیط را نشان می‌دهد. در شرایطی که محدوده‌ای مانند حوزهٔ درون یک دایره دارای گوشه‌های مشخص نباشد پس از اجرای فرمان Area، حرف O (اول کلمهٔ Object) را تایپ و سپس آن شکل را انتخاب می‌کنیم تا مساحت و محیط آن تعیین شود. توجه کنید که بخش Object از فرمان Area فقط بر روی شکل‌های پیوسته و بسته کار می‌کند، مانند دایره، بیضی، مستطیل، چندضلعی منتظم و چندخطی که ابتدا و انتهای آن به هم رسیده باشد.

فرمان Region/Mass Properties، به منظور به‌دست‌آوردن مشخصات احجام سه‌بعدی، در اتوکد به‌کار می‌رود، که از توضیح بیش‌تر آن در این‌جا اجتناب می‌شود.

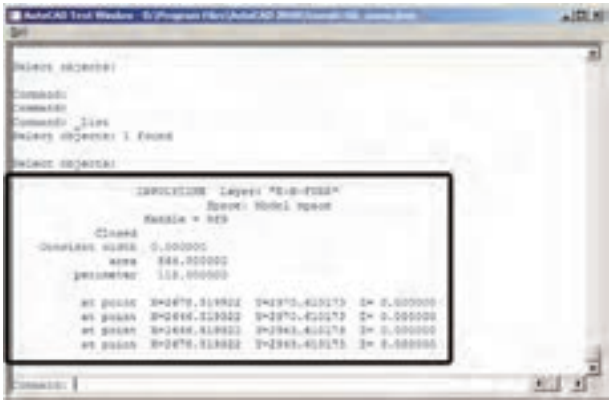

List : این فرمان آماری کلی از تمامی مشخصات شکل، هم‌چون مختصات، مساحت، محیط، زاویهٔ قرارگیری و ... به کاربر می‌دهد. برخی مشخصات خاص مربوط به نوع شکل‌ها نیز در نتایج این فرمان ظاهر می‌شود (مثلاً برای دایره، مرکز و شعاع آن، برای مستطیل، مختصات چهار نقطهٔ گوشه‌های آن و ...). پس از اجرای فرمان List، کافی است شکل مورد نظر انتخاب گردد و Enter زده شود. نمونه‌ای از نتایج فرمان List در تصویر زیر به نمایش درآمده است.

ID Point : این فرمان تنها مختصات یک نقطهٔ مشخص را در صفحهٔ ترسیم به نمایش می‌گذارد و برای اجرای آن باید برروی نقطهٔ مورد نظر کلیک نمایید.

۳ــ۲ــ هاشورزدن

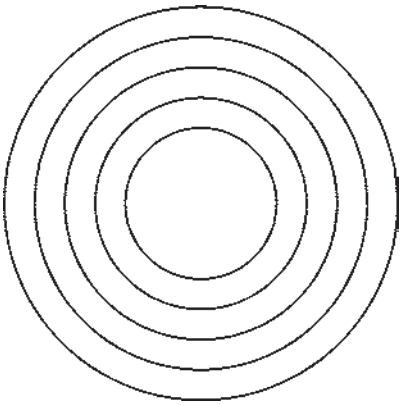

یکی از امکانات کاربردی اتوکد قراردادن الگوی هاشور در یک محیط بسته از نقشه‌های ترسیمی است. برای استفاده از هاشور، ابتدا دایره‌ای به شعاع ۵۰ واحد رسم کنید. سپس با استفاده از فرمان ویرایشی Offset آن را به فاصلهٔ ۲۰ واحد و به تعداد ۴ عدد به بیرون کپی موازی نمایید تا شکل زیر ایجاد شود.

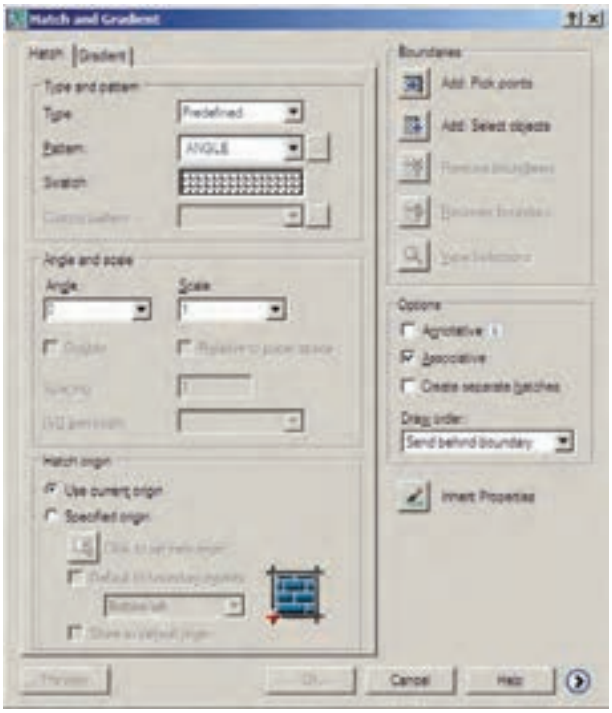

فرمان Hatch را از منوی Draw اجرا کنید و یا از دکمهٔ استفاده نمایید. در پنجرهٔ باز شدهٔ هاشور، در بخش سمت چپ، الگوی هاشور را انتخاب می‌کنیم و تنظیمات مربوط به اندازه و زاویهٔ آن را تعیین می‌نماییم. در بخش سمت راست محدودهٔ قرارگیری هاشور و تنظیمات مربوط به نوع انتخاب محدوده را تعیین می‌کنیم.

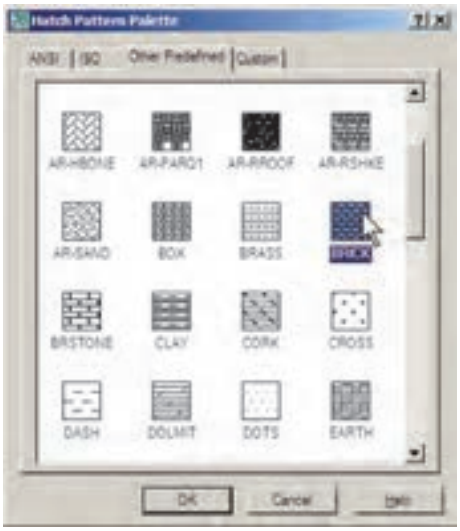

بر روی کادر Swatch کلیک کنید تا پنجرهٔ Hatch Pattern Palette باز شود. در زبانهٔ Other Predefined اغلب الگوهای کاربردی هاشور را مشاهده می‌کنید. هرچند در زبانه‌های دیگر نیز برخی از این الگوها وجود دارند. از این مجموعه، الگوی BRICK یا آجر را انتخاب کنید و دکمهٔ OK را بزنید تا به پنجرهٔ اصلی هاشور بازگردید.

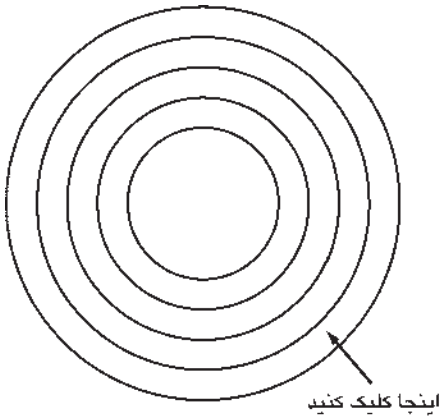

اکنون دکمهٔ Add: Pick points را کلیک کنید تا بتوانید محدودهٔ هاشور را تعیین نمایید. پنجرهٔ هاشور موقتاً ناپدید می‌شود. نشانگر ماوس را در حدفاصل بین دایرهٔ چهارم و پنجم قرار دهید و کلیک کنید.

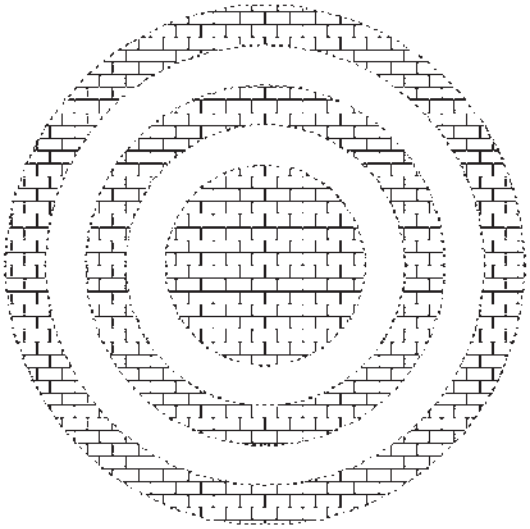

با زدن دکمهٔ Enter بار دیگر به پنجرهٔ اصلی هاشور برمی‌گردید. درواقع مکانی که کلیک کردید نقطه‌ای در درون محدودهٔ بستهٔ هاشور بود. اکنون برای مشاهدهٔ پیش‌نمایش هاشور از دکمهٔ Preview استفاده کنید.

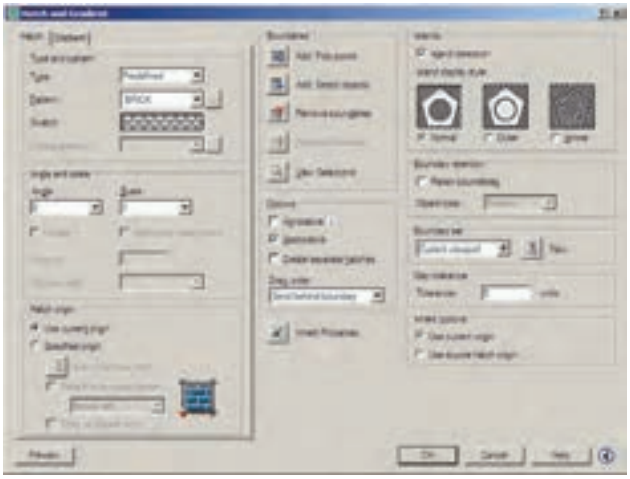

مشاهده می‌کنید که شیوهٔ هاشورزدن اتوکد برای فضاهای بستهٔ تودرتو به‌صورت یک‌درمیان به داخل است. برای بازگشت به پنجرهٔ هاشور از دکمهٔ Esc استفاده نمایید. چنان‌چه دکمهٔ Enter در این‌جا زده شود به معنای تأیید و خروج از فرمان هاشور است. اکنون برای تغییر دیگر تنظیمات مربوط به هاشور می‌توانید از Angle و Scale استفاده کنید، که به‌ترتیب برای تغییر زاویهٔ الگوی هاشور و تغییر مقیاس یا اندازهٔ هاشور به‌کار می‌روند. پس از تغییر زاویه و مقیاس، می‌توانید مجدداً پیش‌نمایش هاشور تغییرکرده را ببینید و به پنجرهٔ اصلی باز گردید. با کلیک بر روی دکمهٔ قسمت تنظیمات تکمیلی هاشور باز می‌شود.

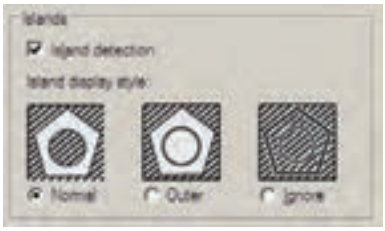

در بخش Island detection می‌توانید تعیین کنید که شیوهٔ هاشور زدن محدوده‌های تودرتو چگونه باشد. تصویر زیر، سه حالت مشخص شده را، با استفاده از شکل این شیوه‌ها، به‌خوبی به نمایش گذاشته است.

حال، تنظیمات مورد نظرتان را انجام دهید و فرمان را با زدن دکمهٔ OK به پایان برسانید تا هاشور تعیین‌شده بر روی شکل باقی بماند.

۴ــ۲ــ رنگ آمیزی

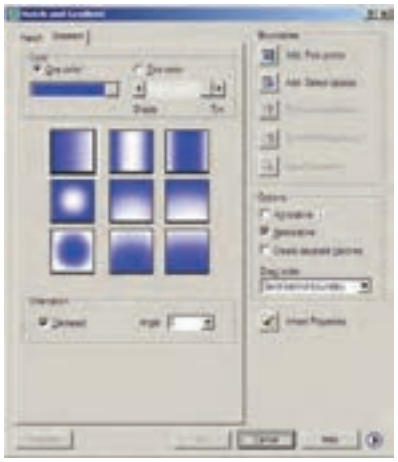

فرمان تکمیلی هاشور فرمانی است که، به جای استفاده از الگوهای هاشور، قالب‌های رنگی را به‌کار می‌گیرد. برای اجرای این فرمان از منوی Draw فرمان Gradient و یا دکمهٔ استفاده نمایید. در پنجرهٔ باز شده امکان انتخاب دو حالت «تک‌رنگ» (One color) و «دو رنگ» (Two color) وجود دارد. در حالت اول رنگ تعیین‌شده، با شیوه‌ای که از ۹ مربع زیرین آن انتخاب می‌کنید، به رنگ سفید و یا مشکی خاتمه می‌یابد و در حالت دوم این تغییر رنگ از رنگ اول به رنگ دوم اتفاق می‌افتد. حالت تک‌رنگ این پنجره را در زیر ملاحظه می‌کنید.

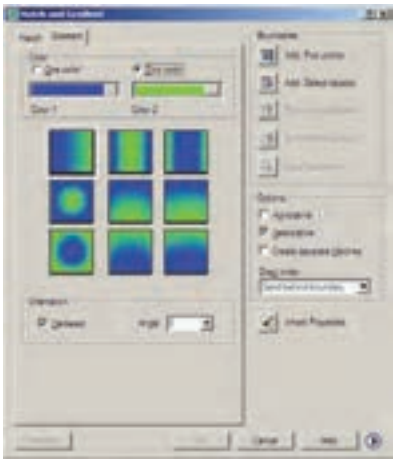

نوار کشویی Shade–Tint تعیین می‌کند که رنگ انتخاب شده به کدام رنگ سفید یا سیاه ختم خواهد شد. در بخش Orientation دو گزینه موجود است. گزینهٔ Centered تعیین می‌نماید که کلیهٔ ۹ شیوهٔ فوق به‌صورت متقارن و مرکزگرا اجرا شوند و چنان‌چه این گزینه خاموش شود تمایل آن‌ها به یک سو اتفاق خواهد افتاد. گزینهٔ Angle زاویهٔ حرکت از یک رنگ به رنگ دیگر را تعیین

می‌کند. با تغییر این دو گزینه، تغییرات نمایش را در ۹ مربع فوقانی خواهید دید. تصویر بالا، حالت دو رنگ را نشان می‌دهد که تنها تفاوت آن با حالت قبل انتخاب دو رنگ به جای یک رنگ است.

سایر قسمت‌های این پنجره و نحوهٔ انتخاب محدوده‌های رنگ‌آمیزی و مشاهدهٔ پیش‌نمایش آن کاملاً همانند فرمان Hatch است، که به این جهت از توضیح بیش‌تر آن صرف‌نظر می‌شود.

۵ــ۲ــ نشانه‌گذاری با نقطه

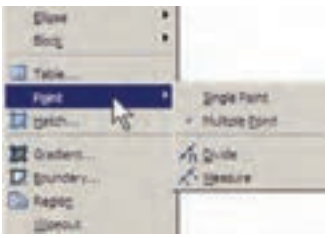

یکی از مجموعه فرمان‌های منوی Draw نشانه‌گذاری با استفاده از نقطه (Point) است. این مجموعه شامل ۴ فرمان است، که دو فرمان اول تنها برای ترسیم نقطه توسط کاربر اتوکد به‌کار می‌رود و از فرمان‌های بعدی برای نشانه‌گذاری منظم بر روی سایر شکل‌ها استفاده می‌شود.

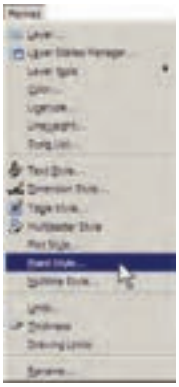

فرمان Single Point تنها یک نقطه بر روی صفحهٔ ترسیم قرار می‌دهد و با استفاده از فرمان Multiple Point می‌توان به تعداد مورد نیاز نقطه در صفحه ایجاد نمود.

برای خروج از فرمان اخیر لازم است از کلید Esc استفاده نمایید. ملاحظه می‌کنید که کلیهٔ نقطه‌های رسم شده بسیار ریزند و کنترل نمایش آن‌ها مشکل است. لذا می‌توان شکل نمایش نقطه‌ها را در اتوکد تغییر داد. به این منظور از منوی Format فرمان ... Point Style را اجرا نمایید.

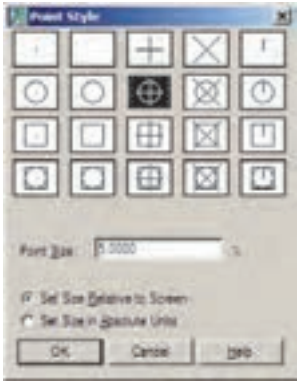

در پنجرهٔ بازشده، ضمن انتخاب شکل نقطه‌ها، در Point Size اندازهٔ نمایش علائم نقطه‌ها را وارد می‌کنیم. دو گزینهٔ موجود، به‌منظور تعیین چگونگی اعمال اندازهٔ مذکور، به شرح زیر است :

تنظیم اندازهٔ مطابق با بزرگ‌نمایی صفحهٔ نمایش

Set Size Relative to Screen

تنظیم اندازهٔ مطابق با واحدهای حقیقی صفحه

Set Size in Absolute Units

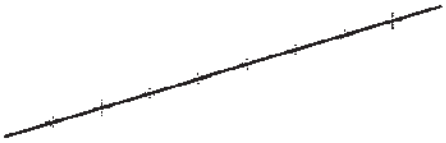

اکنون، ابتدا یک فایل جدید ایجاد کنید (برای ایجاد فایل جدید فرمان New را از منوی File به‌کار ببرید) و سپس خطی به اندازهٔ ۱۴۰ واحد ترسیم نمایید. فرمان Divide از این مجموعه به‌منظور تقسیم یک خط به قسمت‌های مساوی به‌کار می‌رود. آن را اجرا کنید و بر روی خط ترسیم‌شده کلیک نمایید. حال عدد ۹ را تایپ کنید و Enter را بزنید. خط فوق‌الذکر، با استفاده از نشانه‌گذاری نقطه، به ۹ بخش مساوی تقسیم می‌شود. چنان‌چه لازم است شکل نقطه‌ها را تغییر دهید.

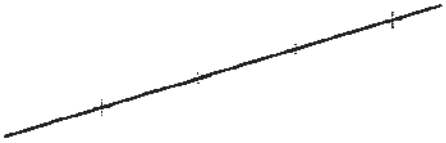

اکنون، مجدداً خطی به طول ۱۴۰ رسم کنید و فرمان Measure از مجموعهٔ Point را اجرا نمایید. این فرمان همانند فرمان Divide عمل می‌کند، با این تفاوت که به جای تعداد قطعات تقسیم، فاصلهٔ تقسیمات در آن تعیین می‌شود. بنابراین، پس از انتخاب خط، عدد ۳۰ را وارد کنید و Enter را بزنید. مشاهده می‌نمایید که خط فوق به ۴ قطعهٔ ۳۰ واحدی تقسیم می‌شود و قطعه‌ای ۲۰ واحدی نیز در انتهای آن باقی می‌ماند.

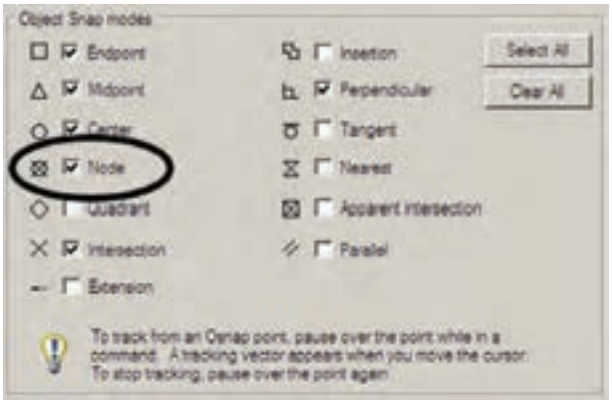

در ابزار «گیرهٔ شکل‌ها» یا OSNAP، که در فصل سوم توضیح داده شد، گزینه‌ای با نام Node وجود دارد، که اگر فعال شود، هنگام ترسیم می‌توانید با استفاده از مکان قرارگیری نقطه‌ها، آن‌ها را انتخاب کنید یا در واقع نشانگر ماوس می‌تواند به آن‌ها گیر کند.

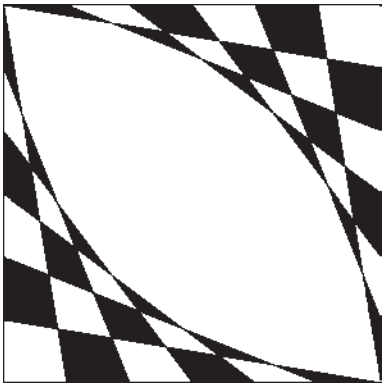

تمرین ۱ : شکل صفحهٔ بعد را ترسیم نمایید. (**راهنمایی :** ابتدا دو خط مساوی و عمود بر هم از یک نقطه رسم و آن‌ها را به ۶ قسمت مساوی تقسیم کنید. سپس تقسیمات را مانند شکل به یکدیگر وصل نمایید و در انتها با فرمان Hatch درون آن را یک درمیان پرکنید. در آخرین مرحله شکل ایجاد شده را با فرمان

Mirror قرینه‌سازی نمایید.)

۶ــ۲ــ نگارش متن در اتوکد

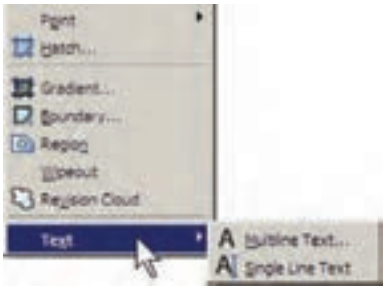

نگارش متن یکی از الزامات نقشه‌های ترسیمی در اتوکد است که در موارد متعددی، چون عنوان نقشه‌ها، فهرست فضاها، توضیحات تکمیلی نقشه و ... کاربرد دارد. لذا اغلب در پایان ترسیم نقشه‌ها، با استفاده از فرمان‌های متن‌نویسی اتوکد، نوشتار مورد نیاز درون آن‌ها قرار می‌گیرد. فرمان‌های مذکور در بخش Text از منوی Draw قرار دارند.

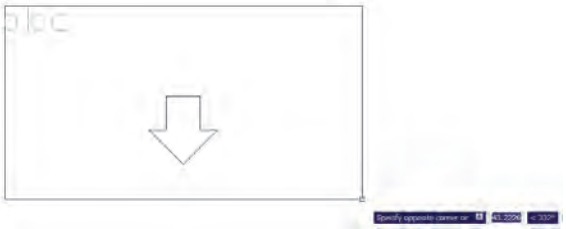

Multiline Text : در این روش پس از اجرای فرمان، نشانگر ماوس را به مکانی، که لازم است متن در آن‌جا نوشته شود، می‌بریم و با کلیک و حرکت آن پنجره‌ای باز می‌کنیم. این پنجره محدوده‌ای است که متن مورد نظر در آن جای می‌گیرد و چنان‌چه اندازهٔ متن نوشته شده بیش از ابعاد این پنجره باشد عرض پنجره محفوظ می‌ماند و تنها به ارتفاع آن افزوده می‌شود. توجه کنید که این پنجره تنها یک محدوده بوده و در صفحهٔ ترسیم دیده نمی‌شود.

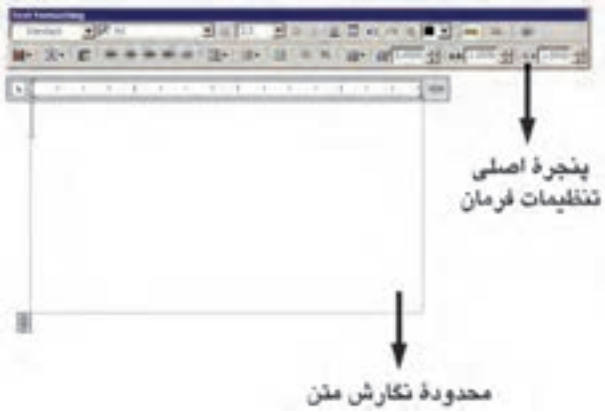

پس از بازکردن پنجره، کادر اصلی تنظیمات فرمان Multiline Text در بالای صفحه ظاهر می‌شود. محدودهٔ پنجرهٔ تعیین‌شده نیز به‌صورت یک مستطیل با عرض مدرج به نمایش درمی‌آید.

می‌توانید در حین اجرای فرمان فوق، اندازهٔ محدودهٔ نگارش را، هم از نظر عرضی، و هم از نظر ارتفاعی تغییر دهید. به این منظور ماوس را بر روی علامت ◁▷ یا ⇕ ببرید و با کلیک و حرکت، اندازهٔ مذکور را تنظیم نمایید.

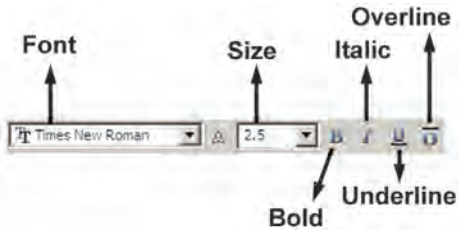

پیش از شروع به نگارش متن، ابتدا در پنجرهٔ اصلیِ باز شده، فونت (Font) و اندازهٔ (Size) آن انتخاب می‌شود. توجه نمایید که برای تعیین اندازه، مقدار عددی آن را باید تایپ کنید. هم‌چنین می‌توانید حالت نوشتن متن را به‌صورت توپر (Bold)، کج (Italic)، زیرخط‌دار (Underline) و بالاخط‌دار (Overline) تنظیم کنید.

توجه کنید که اتوکد از دو مجموعه فونت استفاده می‌کند: اول فونت‌های ویژهٔ اتوکد، که در مسیر نصب اتوکد شاخهٔ Font قرار دارند و پسوند همهٔ این فایل‌ها shx است. دوم فونت‌های عمومی ویندوز که در شاخهٔ Font از مسیر نصب ویندوز قرار دارند. بنابراین، فهرستی که از فونت‌ها در این پنجره مشاهده می‌کنید مجموعه‌ای از هر دوی این فونت‌هاست. برای تفکیک

این دو گروه فونت، اتوکد دو نوع علامت در کنار آن‌ها نمایش می‌دهد، که نشانهٔ برای گروه اول یعنی فونت‌های اختصاصی، و نشانهٔ برای گروه دوم یعنی فونت‌های عمومی به‌کار می‌رود.

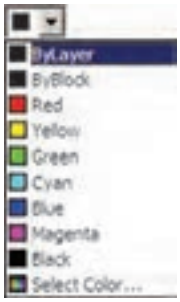

رنگ متن را نیز از بخش Color تنظیم می‌کنیم؛ هرچند توصیه می‌شود که رنگ متن از رنگ لایهٔ اصلی‌اش تبعیت کند، یعنی گزینهٔ ByLayer فعال باشد. دربارهٔ لایه‌های اتوکد در فصل‌های آتی توضیح داده خواهد شد.

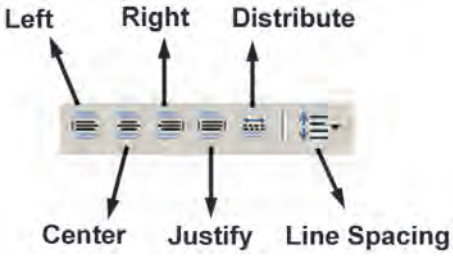

در ردیف دوم از امکانات این پنجره، می‌توانید نوع چیدمان متن‌های چندخطی را به یکی از حالت‌های چپ‌چین (Left)، وسط‌چین (Center)، راست‌چین (Right)، هم‌تراز (Justify) یا توزیع در عرض خط (Distribute) تغییر دهید. هم‌چنین فاصلهٔ ارتفاعی خطوط را از طریق Line Spacing تنظیم کنید.

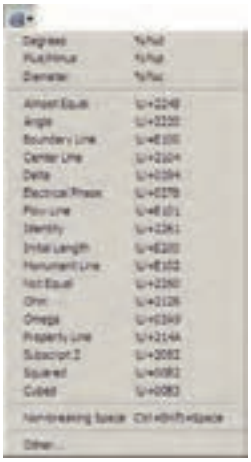

برای استفاده از برخی علامت‌ها (Symbol) در متن از دکمه‌ای، که علامت @ بر روی آن قرار دارد، استفاده می‌کنیم و چنان‌چه علامت مورد نظر را در علائم موجود در آن نداشتیم از گزینهٔ... Other استفاده می‌کنیم و از پنجرهٔ بازشده علامت مذکور را از فونت مشخص آن برمی‌گزینیم و به پنجرهٔ متن فرا می‌خوانیم.

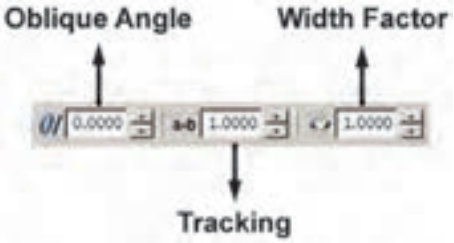

هم‌چنین می‌توانید در پنجرهٔ اصلی فرمان Multiline Text زاویهٔ متن اصلی نسبت به محور عمودی (Oblique Angle)، فاصلهٔ افقی بین کاراکترهای متن (Tracking) و نسبت عرض به ارتفاع کاراکترها (Width Factor) را تعیین نمایید.

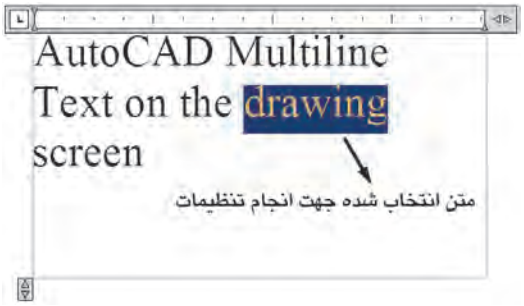

یادآوری می‌شود، بهتر است همهٔ تنظیمات فوق، پیش از شروع به تایپ متن، اجرا شود. اما چنان‌چه ابتدا متن تایپ شد و لازم بود پس از آن، بعضی از این تنظیمات بر روی متن تغییر نماید، کافی است ابتدا با کلیک و حرکت ماوس روی آن بخش از متن مورد نظر، آن را انتخاب کنید و سپس این امکانات را تنظیم نمایید.

در پایان برای تأیید و خروج از فرمان بر روی دکمهٔ OK از پنجرهٔ اصلی Multiline Text کلیک می‌کنیم. هر زمان لازم بود تغییراتی در متنِ نوشته شده بر روی صفحهٔ ترسیم صورت گیرد، کافی است بر روی آن دوبار کلیک کنید تا مجدداً پنجرهٔ اصلی Multiline Text باز شود و بتوانید امکانات آن را تغییر دهید.

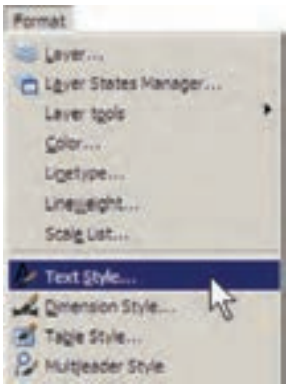

Single Line Text: تفاوت این فرمان با فرمان Multiline Text آن است که باید ابتدا کلیهٔ تنظیمات مربوط به فونت، اندازه، حالت و... را در قالب یک «شیوهٔ متن» (Text Style) ذخیره نمود و آن‌گاه با استفاده از آن شیوه در فرمان Single Line Text، متن مورد نظر را به نگارش درآورد. برای دسترسی به شیوه‌های متن از منوی Format فرمان Text Style را اجرا می‌کنیم.

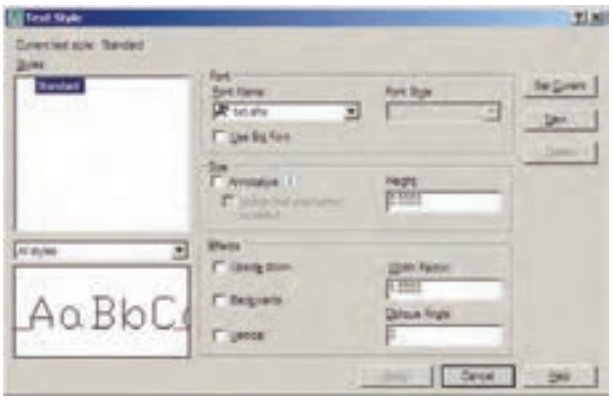

ملاحظه می‌شود که در پنجرهٔ باز شده تنها یک شیوهٔ متن با نام Standard قرار دارد؛ هرچند ممکن است در برخی نگارش‌های اتوکد شیوه‌های دیگری نیز به جز Standard وجود داشته باشد. بهتر است برای تنظیم شیوهٔ متن، Standard را تغییر ندهید زیرا چنان‌چه در آینده بخواهید اجزائی ازاین فایل را به فایل یا کامپیوتری دیگر انتقال دهید ممکن است تغییراتی که اعمال نموده‌اید، به دلیل هماهنگ‌نبودن با شیوهٔ Standard در مقصد، به حال اولیه باز گردد.

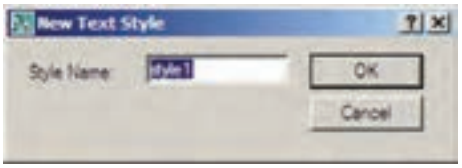

بنابراین، برای استفاده از پنجرهٔ حاضر و اجرای تنظیمات متن، با دکمهٔ New ... یک شیوهٔ جدید و با نام دل‌خواه (مثلاً Style 1) بسازید.

بخش‌های قابل تنظیم عبارت‌اند از :

Font : فونت

Font Style : حالت‌های متن (توپر، توپر کج، کج، معمولی)

Height : ارتفاع متن (که چنان‌چه صفر قرار داده شود هنگام اجرای فرمان Single Line Text از کاربر پرسیده خواهد شد.)

Upside down : حالت معکوس یا وارونه نوشته‌شدن متن (مانند ⊥ǝxʇ)

Backwards : حالت تغییر جهت متن که از راست به چپ است (مانند ʇxǝT)

Vertical : حالت عمودی یا از بالا به پایین نوشتن متن (مانند T e x t)

Width Factor : نسبت عرض به ارتفاع حروف

Oblique Angle : زاویهٔ کاراکترهای متن نسبت به محور عمودی

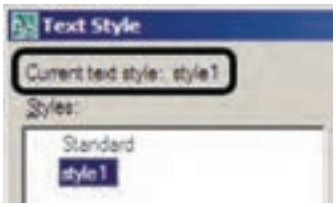

پس از اجرای همهٔ تنظیمات مربوط به شیوهٔ جدید، برای فعال‌سازی آن در فرمان Single Line Text دکمهٔ Set Current را در همین پنجره کلیک می‌کنیم تا در بالای پنجره، نام شیوهٔ جدید، در مقابل عبارت : Current text style، به نمایش درآید. در انتها دکمهٔ Apply را می‌زنیم و از پنجرهٔ Text Style خارج می‌شویم.

اکنون فرمان Single Line Text را اجرا کنید. اولین درخواست اتوکد از کاربر تعیین مکان شروع تایپ است که با عبارت Specify start point of text پرسیده می‌شود. در نقطه‌ای از صفحه کلیک کنید یا آن که مختصات دقیق محل متن را وارد نمایید. اکنون چنان‌چه ارتفاع متن را در Text Style صفر داده باشید در این جا مقدار آن از طریق عبارت Specify height پرسیده می‌شود. در این صورت، یا برای آن عددی وارد

کنید و یا با حرکت ماوس بر روی نقطهٔ دوم کلیک کنید تا فاصلهٔ کلیک اول و دوم به‌عنوان ارتفاع متن در نظر گرفته شود. در این مرحله زاویهٔ قرارگیری متن بر روی صفحه با عبارت Specify rotation angle of text پرسیده می‌شود. برای نوشتن متن در راستای مستقیم، عدد صفر را برای این زاویه به اتوکد می‌دهیم. اکنون اتوکد آمادهٔ نوشتن متن است. در این روش هیچ محدوده‌ای برای متن در نظر گرفته نمی‌شود و کاربر به راحتی می‌تواند هر متنی و با هر اندازه‌ای را تایپ کند. هم‌چنین می‌توانید متن را در چند خط وارد کنید. یعنی در انتهای هر خط Enter را بزنید تا به ابتدای خط بعدی برود. در انتها برای پایان‌یافتن فرمان باید دوبار Enter را بزنید.

هر زمان که مجدداً فرمان Single Line Text را اجرا کردید و خواستید عبارتی را در ادامهٔ آخرین متن تایپ کنید کافی است به جای تعیین مکان متن، تنها یک Enter بزنید. در این صورت، دیگر به وارد کردن ارتفاع و زاویهٔ متن نیاز نیست؛ چرا که اتوکد مقدار آن را از آخرین متن نوشته شده دریافت می‌کند.

اگر خواستید متن دیگری با شیوه‌ای متفاوت تایپ کنید مجدداً به پنجرهٔ Text Style بروید و پس از ایجاد شیوه‌ای جدید، آن را فعال (Current) نمایید و بعد از خروج، دوباره فرمان Single Line Text را اجرا می‌کنید. چنان‌چه شیوه‌ای را قبلاً ایجاد نموده‌اید، تنها کافی است به پنجرهٔ Text Style بروید و با کلیک بر روی آن در کادر Styles و زدن دکمهٔ Set Current آن را فعال نمایید.

برای تصحیح هرکدام از متن‌های نگارش شده نیز کافی است بر روی آن دوبار کلیک کنید تا اتوکد آمادهٔ ویرایش متن مذکور شود. توجه کنید که اکثر فرمان‌های ویرایشی (Modify)، که در فصل قبل به آن‌ها اشاره شد، بر روی متون نگارش شده نیز قابل اجرا هستند.

نگارش متن فارسی در اتوکد: تاکنون روش‌های گوناگونی برای نوشتن متن فارسی در اتوکد ابداع گردیده است. اما عمومی‌ترین شیوه‌ای که در اکثر دفاتر معماری و توسط نقشه‌کشان به کار می‌رود با نام «کاتب» شناخته می‌شود و در این بخش کتاب نیز همین روش توضیح داده شده است.

بستهٔ فایل‌های کاتب، که آن را می‌توانید از دفاتر فنی و نقشه‌کشی تهیه نمایید و یا از طریق نشانی اینترنتی زیر دانلود نمایید، شامل دو سری فایل است؛ اول فایل Kateb.lsp، که برنامهٔ اصلی آن است و دوم مجموعه فایل‌های فونت فارسی، که از نوع shx یا اختصاصی اتوکد هستند.

http: //www. pooyesh. com/palapal/pcprog/farsi–ca.zip

برای شروع به کار با متن فارسی برای اولین بار، برنامهٔ اتوکد را ببندید. فونت‌های فارسی را به شاخهٔ Font از مسیر نصب اتوکد کپی کنید. مثلاً ممکن است این مسیر به صورت زیر باشد:

C: \Program Files\AutoCAD 2008\Fonts

سپس فایل Kateb.lsp را به شاخهٔ Support از مسیر نصب اتوکد کپی کنید. به طور مثال، این مسیر مانند زیر است:

C: \Program Files\AutoCAD 2008\Support

اکنون اتوکدِ رایانهٔ شما می‌تواند از امکانات فارسی استفاده نماید. بنابراین، برنامهٔ اتوکد را باز کنید. توجه کنید که مراحل فوق را فقط یک بار اجرا کنید و دفعات آینده، که از اتوکد استفاده می‌کنید، به کپی مجدد این فایل‌ها نیاز ندارید.

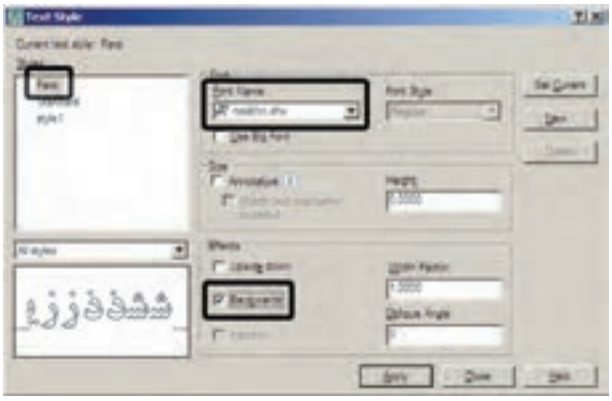

برای نوشتن متن فارسی از روشی شبیه به روش Single Line Text استفاده می‌کنیم. ابتدا فرمان Text Style را اجرا نمایید و یک شیوهٔ جدید ایجاد کنید. در این شیوهٔ جدید یکی از فونت‌های فارسی مربوط به کاتب را انتخاب و گزینهٔ Backwards را فعال نمایید و با تأیید از پنجره خارج شوید.

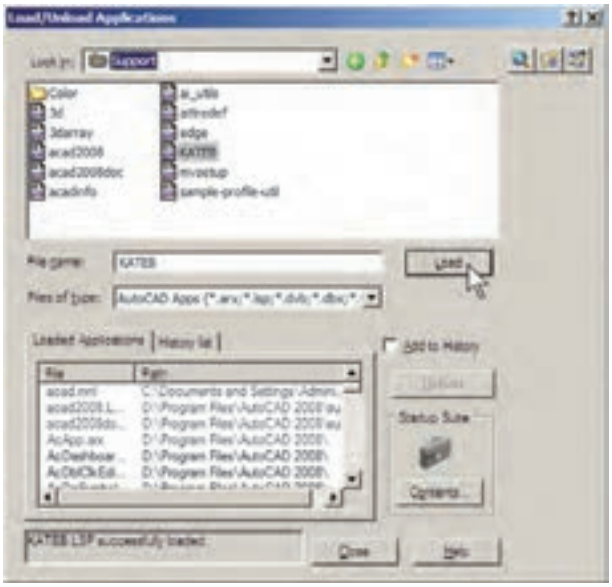

حال، فرمان... Load Application را از منوی Tools اجرا نمایید. در پنجرهٔ باز شده از مسیر Support نصب اتوکد، فایل Kateb.lsp را انتخاب کنید و دکمهٔ Load را بزنید تا برنامهٔ فارسی اتوکد بارگذاری گردد.

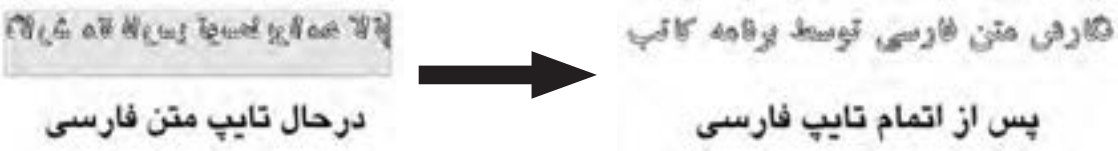

عبارت KATEB.LSP successfully loaded. در زیر پنجره به نمایش درمی‌آید که گویای موفقیت برنامه در بارگذاری برنامهٔ کاتب بوده است. اکنون از این پنجره خارج شوید و هر زمان که نیاز به تایپ فارسی داشتید، عبارت kateb را در خط فرمان تایپ کنید تا همانند فرمان Single Line Text نگارش متن به اجرا درآید. بر روی صفحه کلیک کنید و ارتفاع متن را تعیین نمایید و در نهایت، تایپ فارسی را شروع کنید. چنان‌چه هنگام نوشتن متن فارسی ملاحظه کردید که متن اشتباهاً از چپ به راست تایپ می‌شود و یا حروف فارسی به یکدیگر نمی‌چسبند، نگران نباشید و به تایپ خود ادامه دهید. در پایان، وقتی برای خاتمه‌دادن به تایپ فارسی دوبار Enter را زدید متن از راست به چپ تغییر می‌کند و کلیهٔ حروف فارسی به یکدیگر خواهند چسبید.

هر زمان، که فایل جدیدی برای نقشه‌کشی در اتوکد بازکردید، لازم است مراحل ایجاد شیوهٔ متن فارسی و بارگذاری برنامهٔ کاتب را دوباره در آن انجام دهید. هم‌چنین توجه نمایید که هنگام تایپ فارسی باید چراغ Caps Lock بر روی صفحه کلید خاموش باشد.

پرسش و تمرین

۱ــ فرمان Zoom Realtime به طور هم‌زمان چه فرمان‌هایی را می‌تواند در محیط اتوکد اجرا نماید؟

۲ــ فرمان Zoom Previous چه محدودیت‌هایی در اجرا دارد؟

۳ــ فرمان‌های Zoom Extents و Zoom All چه تفاوتی با یکدیگر دارند؟

۴ــ واحدهای نمایش و ترسیم را چگونه تغییر می‌دهیم و این تغییرات در چه بخش‌هایی از اتوکد به‌وجود می‌آید؟

۵ــ برای به‌دست آوردن مساحت و محیط بخشی از نقشه، چگونه عمل می کنیم؟

۶ــ تنظیمات Island detection در فرمان هاشور زدن، چه کاربردی دارد؟

۷ــ تنظیمات فرمان رنگ‌آمیزی با فرمان هاشورزدن چه تفاوت‌هایی دارد؟

۸ ــ دو روش Divide و Measure، در تقسیم شکل‌ها به قطعات مساوی، چه تفاوتی با یکدیگر دارند؟

۹ــ چه تفاوت‌هایی میان دو روش متن‌نویسی در اتوکد وجود دارد؟

۱۰ــ در روش Single Line Text چگونه می‌توان با فونت‌های گوناگون متن‌نویسی انجام داد؟

۷ــ۲ــ ویرایش شکل‌ها در اتوکد

همان‌طور که دیده شد، شکل‌های معمول در اتوکد تنها اشکال هندسی ساده‌ای هستند که روش‌های مشخصی در ترسیم دارند. چنان‌چه بخواهیم از اتوکد، به‌منظور رسم شکل‌های پیچیده‌ای استفاده کنیم لازم است بتوانیم عملیاتی ویرایشی بر روی آن‌ها اجرا کنیم. در نتیجه این ترسیمات باهم ترکیب می‌شوند و ساختارهای جدید موردنیاز حاصل می‌گردد. در عملیات ویرایشی همیشه لازم است تا بتوان شکل‌های موردنظر را انتخاب نمود. بنابراین، امکانات انتخاب (Selection) با عملیات ویرایش (Modify) ارتباط مستقیم دارند. در این‌جا، ابتدا به جزئیات روش‌های انتخاب در اتوکد می‌پردازیم. سپس فرمان‌های متداول ویرایش را معرفی خواهیم کرد.

ترکیب اجرای انتخاب شکل‌ها : در اغلب فرمان‌های ویرایشی اتوکد، دو روش متداول در ترتیب انتخاب وجود دارد. روش اول به این صورت است که کاربر، پس از اجرای این فرمان ویرایش، شکل یا شکل‌هایی را انتخاب می‌کند تا آن عملیات ویرایشی بر روی آن اعمال شود. به این روش، که تقریباً در همهٔ فرمان‌های ویرایشی قابل اجراست، شیوهٔ Verb/ Noun یا دستور/ شیء گویند. در روش دوم، ابتدا شکل یا شکل‌های موردنظر را انتخاب می‌کنند. سپس فرمان ویرایش اجرا می‌شود و در نتیجه عملیات موردنظر بر آن شکل‌ها اعمال خواهد شد. به این روش، که در بیش‌تر فرمان‌های ویرایشی قابل اجراست، شیوهٔ Noun/Verb یا شیء/ دستور اطلاق می‌گردد. از آن‌جا که روش دوم در برخی فرمان‌ها قابل استفاده نیست در این فصل اجرای فرمان‌ها به شیوهٔ اول توضیح داده خواهد شد و در مواردی که روش شیء/ دستور نیز کاربردی است، ذکر می‌گردد.

روش‌های انتخاب شکل‌ها : در انتخاب شکل‌ها، جهت انجام عملیات ویرایشی، چهار روش کلی وجود دارد که در زیر بیان می‌گردد.

۱ــ انتخاب تکی یا مجرد (Single Selection) : اگر کاربر بخواهد یک یا چند شکل را به صورت جداگانه انتخاب نماید، کافی است بر روی هرکدام از شکل‌ها کلیک نماید.

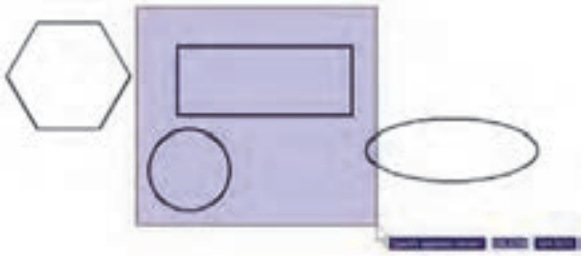

۲ــ انتخاب پنجرهٔ کامل (Window Selection) : برای انتخاب چند شکل در کنار یکدیگر، می‌توان پنجره‌ای کامل پیرامون آن‌ها باز نمود. به این ترتیب که برای شروع عملیات انتخاب، می‌باید بیرون از شکل‌ها کلیک کرد و پنجرهٔ کامل را از چپ به راست باز نمود. این پنجره، که خطوط آن به صورت پیوسته و رنگ داخل آن آبی نمایش داده می‌شود، تنها شکل‌هایی را

انتخاب می‌نماید که به صورت کامل درون پنجره قرار گرفته باشند. تصویر زیر چگونگی انتخاب به وسیلهٔ پنجرهٔ کامل را نشان می‌دهد.

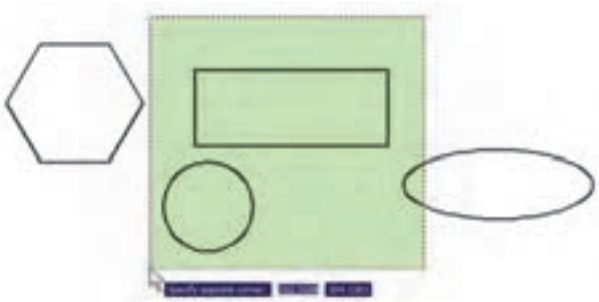

۳ــ انتخاب پنجرهٔ برشی (Crossing Selection) :
برای انتخاب چندین شکل مجاور یکدیگر، می‌توان به جای پنجرهٔ کامل از پنجرهٔ برشی استفاده نمود. این پنجره از راست به چپ باز می‌شود و خطوط آن منقطع و رنگ داخل آن سبز است. نوع انتخاب این پنجره به این ترتیب است که به جز شکل‌های درون پنجره، مواردی که به وسیلهٔ پنجره قطع شده‌اند نیز انتخاب می‌شوند. در تصویر زیر انتخاب توسط پنجرهٔ برشی نمایش داده شده است.

۴ــ انتخاب کلی (All Selection) : اگر کاربر بخواهد عملیاتی ویرایشی را بر روی کلیهٔ شکل‌های موجود در صفحهٔ ترسیم اتوکد انجام دهد، می‌تواند آن‌ها را به صورت کلی انتخاب نماید. بدین منظور لازم است تا هنگام انتخاب، به جای استفاده از نشانگر ماوس، کلمهٔ All را در خط فرمان تایپ نماید و Enter را بزند. باید توجه داشت که استفاده از این روش انتخاب، تنها در حالت ترتیبی دستور/ شیء امکان‌پذیر است و چنان‌چه بخواهیم همهٔ شکل‌ها را در شیوهٔ شیء/ دستور انتخاب نماییم باید از منوی Edit فرمان Select All را اجرا کنیم، یا از دکمه‌های کمکی Ctrl+A استفاده نماییم.

۸ــ۲ــ فرمان‌های ویرایش شکل‌ها

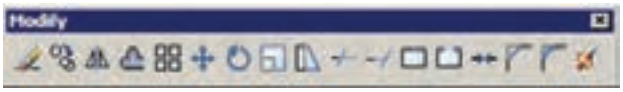

کلیهٔ فرمان‌های ویرایشی، که در این فصل بیان خواهد شد، از منوی Modify قابل اجرا هستند و نیز می‌توان آن‌ها را از طریق دکمه‌های نوار ابزار Modify که در زیر نمایش داده شده، اجرا نمود. این فرمان‌ها به شرح زیرند :

حذف (Erase) : به‌منظور حذف شکل‌ها، پس از اجرای فرمان Erase ، یک یا چند شکل موردنظر را در جواب Select Objects انتخاب می‌کنیم و در انتها دکمهٔ Enter را می‌زنیم. دکمهٔ این فرمان به این شکل است و به صورت شیء/ دستور نیز قابل اجراست.

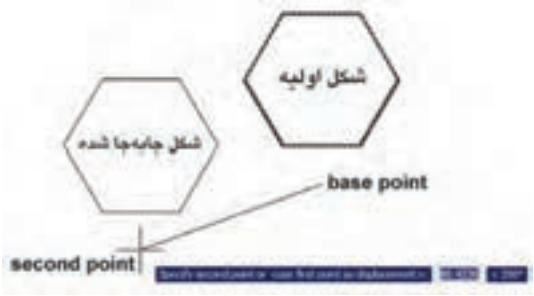

جابه‌جایی (Move) : اگر لازم باشد مکان شکلی در صفحهٔ ترسیم تغییر کند، از فرمان Move استفاده می‌کنیم، یا دکمهٔ به‌کار گرفته می‌شود. پس از اجرای فرمان جابه‌جایی، شکل یا شکل‌های موردنظر را انتخاب می‌کنیم و Enter را می‌زنیم. سپس نقطه‌ای از صفحهٔ رسم به عنوان نقطهٔ مبنا (Base Point) تعیین می‌شود. این تعیین نقطه که در پاسخ سؤال Specify base point صورت می‌گیرد، می‌تواند هم مختصات دقیق آن تایپ شود و هم با استفاده از ماوس بر روی صفحهٔ ترسیم کلیک شود. نقطهٔ مبنا به این‌منظور تعیین می‌شود که با جابه‌جا شدن آن نقطه، کل شکل‌های انتخاب شده نیز در همان راستا و با همان اندازه جابه‌جا شوند. پس از تعیین نقطهٔ مبنا باید در پاسخ به درخواست Specify second point ، نقطهٔ دوم به اتوکد داده شود. در واقع فاصلهٔ بین نقطهٔ مبنا و نقطهٔ دوم میزان جابه‌جایی است که برای شکل‌های انتخاب شده درنظر گرفته شده است. برای تعیین نقطهٔ دوم نیز می‌توان هم از ماوس و هم از تایپ مختصات استفاده نمود و کاربر باید توجه داشته باشد که مختصات نقطهٔ دوم را می‌تواند به صورت نسبی نیز وارد کند (یعنی نسبت به نقطهٔ مبنا). در تصویر زیر چگونگی جابه‌جایی یک شش‌ضلعی منتظم به نمایش درآمده است.

بنابراین، مراحل اجرای فرمان Move ، مختصراً به صورت زیر است :

اجرای فرمان Move ← انتخاب شکل‌ها ← Enter تعیین مختصات نقطهٔ مبنا ← تعیین مختصات نقطهٔ دوم

چنان چه فرمان Move به صورت شیء / دستور اجرا شود ترتیب اجرا به صورت زیر تغییر می کند :

انتخاب شکل ها ← اجرای فرمان Move ← تعیین مختصات نقطهٔ مبنا ← تعیین مختصات نقطهٔ دوم

کپی (Copy) : کپی کردن شکل‌ها یکی از فرمان‌های کاربردی و پراستفاده در ترسیمات و نقشه‌کشی است. بسیاری از اوقات لازم است تا شکلی پیچیده که رسم گردیده، در نقاط دیگری از نقشه نیز کپی شود تا از رسم مجدد آن خودداری گردد. به این ترتیب، فرمان کپی اتوکد قابلیت تکثیر شکل‌ها را به تعداد نامحدودی در اختیار کاربران قرار می‌دهد. روش اجرای فرمان کپی تقریباً همانند جابه‌جایی (Move) است. به این ترتیب که پس از اجرای فرمان Copy از منوی Modify یا استفاده از دکمهٔ ، شکل‌ها انتخاب می‌شوند و نقطهٔ مبنایی برای شروع کار تعیین می گردد. سپس نقطهٔ دوم در فاصله‌ای مشخص از نقطهٔ مبنا به اتوکد داده می‌شود. در نتیجه شکل، ضمن جابه‌جا شدن، کپی نیز می‌شود. اما تفاوت این فرمان با فرمان جابه‌جایی در آن است که پس از تعیین نقطهٔ دوم، اجرای عملیات کپی تمام نمی‌شود، بلکه می توان چندین نقطه تعیین نمود و به ازای هر نقطه، یک رونوشت از شکل موردنظر تهیه کرد. برای اتمام عملیات از دکمهٔ Enter استفاده می‌شود. بنابراین، ترتیب اجرای عملیات کپی به صورت زیر خواهد بود :

اجرای فرمان ← انتخاب شکل‌ها ← Enter ← تعیین مختصات نقطهٔ مبنا ← تعیین نقطهٔ دوم ← تعیین نقطهٔ سوم ← تعیین نقطهٔ چهارم ← ... ← Enter

چنان‌چه فرمان کپی از شیوهٔ شیء/ دستور اجرا گردد ترتیب به صورت زیر تغییر می کند :

انتخاب شکل‌ها ← اجرای فرمان ← Enter ← تعیین مختصات نقطهٔ مبنا ← تعیین نقطهٔ دوم ← تعیین نقطهٔ سوم ← تعیین نقطهٔ چهارم ← ... ← Enter

تصویر زیر کپی شدن یک بیضی را نمایش می‌دهد.

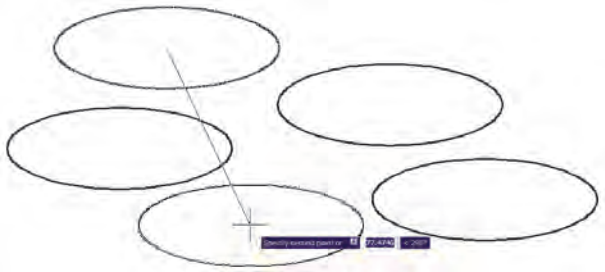

تمرین ۲ : تصاویر زیر را از طریق کپی ایجاد نمایید.

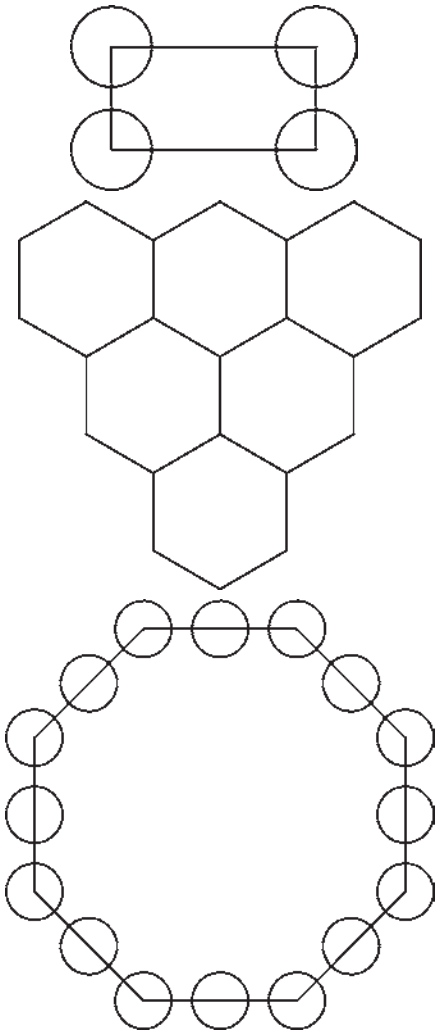

دَوَران (Rotate) : فرمان Rotate در منوی Modify یا دکمهٔ در نوار ابزار، به منظور ایجاد دوران با زاویه‌ای معین، در یک یا چند شکل به کار می‌رود. در چرخاندن یا دوران دادن به شکل، دو اطلاعات اصلی مورد نیاز است. اول مرکز دوران و دوم زاویهٔ دوران. بنابراین، وقتی فرمان Rotate اجرا می‌شود همانند فرمان‌های پیشین، ابتدا شکل یا شکل‌های موردنظر را انتخاب می‌کنیم و سپس دکمهٔ Enter را می‌زنیم. آن‌گاه در پاسخ به سؤال Specify base point ، نقطه‌ای را به عنوان مرکز دوران تعیین می‌کنیم و در نهایت در پاسخ به Specify rotation angle ، زاویهٔ دوران با واحد درجه و در جهت مثلثاتی (برخلاف جهت عقربه‌های ساعت) به اتوکد داده می‌شود. به منظور مشخص کردن مرکز و زاویهٔ دوران می‌توان هم از نشانگر ماوس استفاده کرد و هم مختصات و زاویه را به صورت عددی وارد نمود. بنابراین، اجرای مراحل فرمان Rotate به صورت زیر خواهد بود :

اجرای فرمان ← انتخاب شکل‌ها ← Enter ← تعیین مختصات مرکز دوران ← تعیین زاویهٔ دوران

چنان‌چه این فرمان نیز به شیوهٔ شیء/ دستور اجرا گردد، ترتیب اجرا به این شکل تغییر خواهد نمود.

انتخاب شکل‌ها ← اجرای فرمان ← Enter ← تعیین مختصات مرکز دوران ← تعیین زاویهٔ دوران

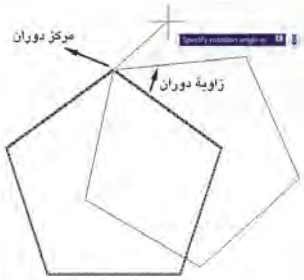

تصویر زیر دوران یک پنج‌ضلعی را حول یکی از رأس‌های آن نشان می‌دهد.

ملاحظه می‌کنید که با پرداختن به عملیات دوران، شکل اول حذف می‌شود و شکل دوران یافته پدیدار می‌گردد. اما می‌توان در حین اجرای فرمان Rotate، از شکل اصلی یک کپی تهیه نمود. به این منظور، پس از اجرای فرمان و انتخاب شکل‌ها و زدن Enter، پیش از تعیین نقطهٔ مبنا، حرف C (ابتدای کلمهٔ Copy) را تایپ می‌کنیم و دکمهٔ Enter را می‌زنیم یا آن‌که، پس از کلیک راست، گزینهٔ Copy را انتخاب می‌کنیم. آن‌گاه مابقی فرمان را ادامه می‌دهیم. به این ترتیب شکل اولیه و شکل دوران یافته، هر دو بر روی صفحهٔ ترسیم باقی می‌مانند. بنابراین، مراحل اجرای فرمان دوران به‌گونه‌ای که یک کپی از شکل اولیه تهیه شود به‌صورت زیر خواهد بود.

اجرای فرمان ← انتخاب شکل‌ها ← Enter ← تایپ حرف C و زدن Enter ← تعیین مختصات مرکز دوران ← تعیین زاویهٔ دوران

آرایه‌سازی یا کپی منظم (Array) : اتوکد امکاناتی را به عنوان آرایه‌سازی در اختیار کاربران قرار داده است که با استفاده از آن می‌توان شکل یا اشکالی را در فواصل منظم و به تعداد لازم کپی نمود. این فرمان به دو روش عملیات کپی را اجرا می‌کند.

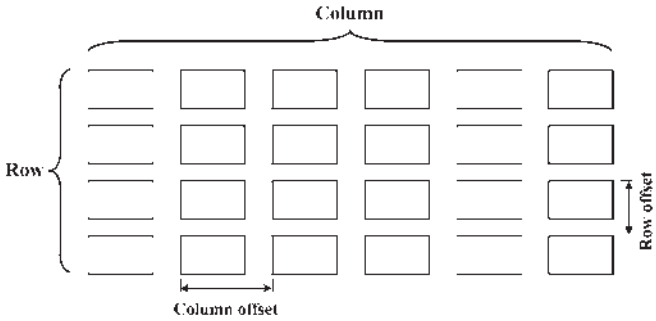

۱ــ آرایهٔ مستطیلی (Rectangular Array) : در این روش از شکل‌های موردنظر، درفواصل منظم افقی و عمودی و با فواصل مشخص، کپی تهیه می‌شود. در نهایت، به محصولات افقی این فرمان، ردیف (Row) و به محصولات عمودی، ستون (Column) گفته می‌شود. بنابراین، اطلاعات اصلی مورد نیاز چهارتاست : تعداد ردیف‌ها، تعداد ستون‌ها، فاصله ردیف‌ها نسبت به هم و فاصلهٔ ستون‌ها نسبت به یکدیگر. در تصویر زیر ستون‌ها، ردیف‌ها و فواصل آن‌ها در یک آرایهٔ مستطیلی نمایش داده شده است.

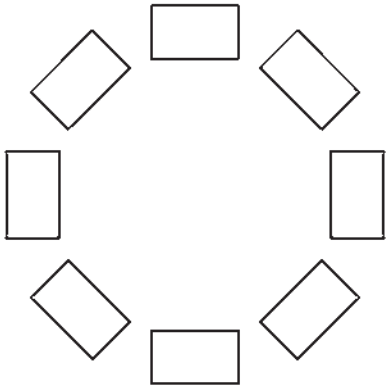

۲ــ آرایهٔ چرخشی (Polar Array) : در این شیوه، از شکل بر روی یک مسیر دایره‌ای کپی می‌شود و فواصل منظم بین شکل‌ها را زاویه‌هایی مشخص می‌کنند که هرکدام در آن دایره با مرکز ساخته‌اند. درواقع آرایهٔ چرخشی ترکیب عملیات کپی و

دوران است. در این روش لازم است تعداد شکل ها و زاویهٔ کلی، که از اولین شکل تا آخرین شکل بر روی دایره ساخته می‌شود و نیز مرکز دوران، به اتوکد داده شود. در نمونهٔ آرایهٔ چرخشی زیر یک شکل به تعداد ۸ عدد و با زاویهٔ ۳۶۰ درجه آرایه‌سازی قطبی شده است.

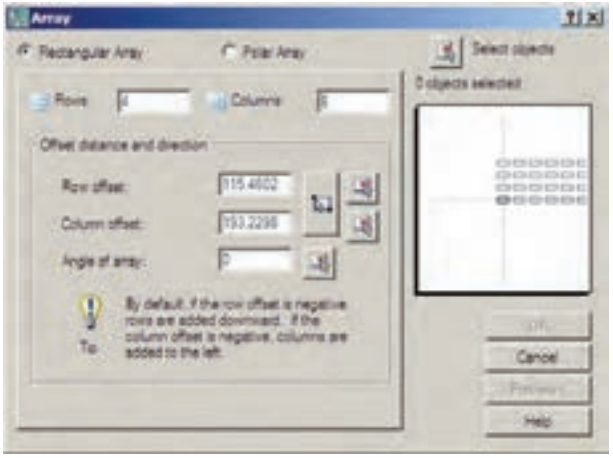

اکنون مستطیلی به ابعاد ۲۰×۳۵ رسم کنید. فرمان Array را اجرا کنید یا دکمهٔ را بزنید. پنجرهٔ زیر باز می‌شود.

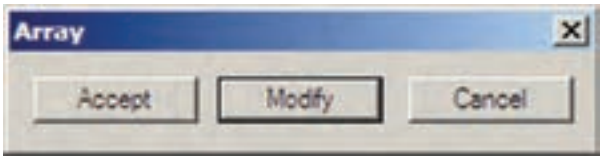

از بخش فوقانی پنجره، عبارت Rectangular Array را فعال نمایید. بر روی دکمهٔ Select objects یا کلیک کنید تا پنجره موقتاً بسته شود و بتوان برای انتخاب شکل ها آماده شد. سپس مستطیل را انتخاب کنید و Enter را بزنید تا مجدداً پنجرهٔ آرایه باز شود. حال در بخش Row offset ، مقدار ۵۰ و در بخش Column offset، مقدار ۲۵ را وارد کنید. این دو، فواصل عمودی و افقیِ ردیف‌ها و ستون‌های آرایه هستند. به عدد Row ۶ و به عدد Column ۴ بدهید. این دو، تعداد ردیف‌ها و ستون‌های آرایه‌اند. به‌منظور مشاهدهٔ تغییرات اعمال شده می‌توانید دکمهٔ Preview را بزنید. به‌طور موقت آرایهٔ ایجاد شده از مستطیل فوق نمایش داده می‌شود. اگر خواستید مقادیر آن را مجدداً تغییر دهید از پنجرهٔ باز شده، دکمهٔ Modify را کلیک می‌کنید و چنان‌چه آرایهٔ موردنظر قابل قبول است مستقیماً دکمهٔ Accept را می‌زنید. دکمهٔ Cancel نیز جهت انصراف و خروج از فرمان استفاده می‌شود.

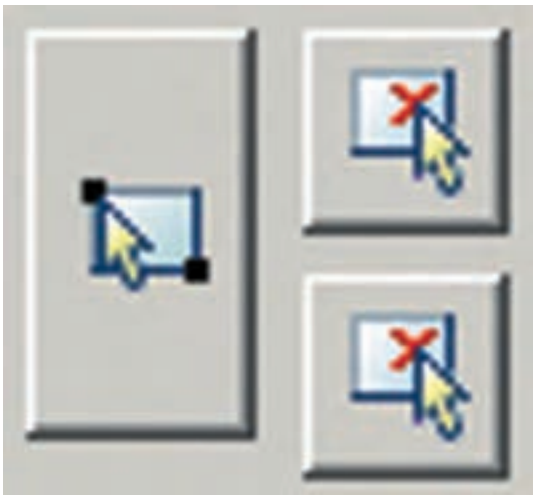

چنان‌چه نخواهید پیش نمایش فوق را ببینید و مستقیماً فرمان را تأیید کنید، دکمهٔ OK روی پنجرهٔ آرایه را بزنید. توجه کنید که فواصل افقی و عمودی میان ردیف‌ها و ستون‌ها، فاصلهٔ مرکز یک شکل تا مرکز شکل بعدی است. علاوه بر این فواصل را می‌توانید به صورت عددی وارد کنید، می‌توانید با کلیک بر روی دکمه‌های مقابل این دو عدد، فواصل افقی و عمودی را نیز، با استفاده از کلیک ماوس بر روی صفحهٔ ترسیم، تعیین نمایید.

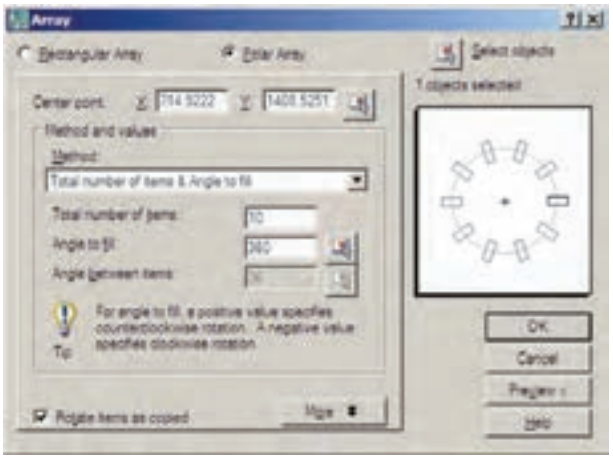

برای استفاده از آرایهٔ چرخشی، ابتدا یک مربع به ابعاد دل‌خواه رسم کنید. آن‌گاه با اجرای فرمان Array، در پنجرهٔ آن، گزینهٔ Polar Array را انتخاب کنید. با زدن دکمهٔ Select Objects ، مربع فوق را انتخاب نمایید و دکمهٔ Enter را بزنید. در بخش Center point مختصات مرکز دوران را وارد می‌کنید و چنان‌چه بخواهید این نقطه را با ماوس تعیین نمایید بر دکمهٔ

در مقابل آن کلیک کنید و در صفحهٔ ترسیم، این نقطه را برای فرمان مشخص می‌نمایید. در این تمرین می‌توانید یکی از نقاط رأس مربع را انتخاب کنید. سپس در بخش Angle to fill زاویهٔ سراسری دوران یعنی از اولین شکل تا آخرین شکل را تعیین نمایید. در مقدار Total number of items نیز تعداد شکل‌های نهایی آرایه را وارد می‌کنید. چنان‌چه گزینهٔ Rotate items as copied فعال باشد، هنگام آرایه‌سازی قطبی، ضمن تغییر مکان هرکدام از شکل‌ها، آن‌ها را با همان زاویه دوران می‌دهد. اما اگر این گزینه را خاموش نمایید با انجام آرایه‌سازی، شکل‌های مذکور هیچ دورانی انجام نمی‌دهند. حال با استفاده از دکمهٔ Preview می‌توانید پیش نمایش آرایه را ببینید و همانند آرایهٔ مستطیلی، آن را تأیید یا اصلاح نمایید.

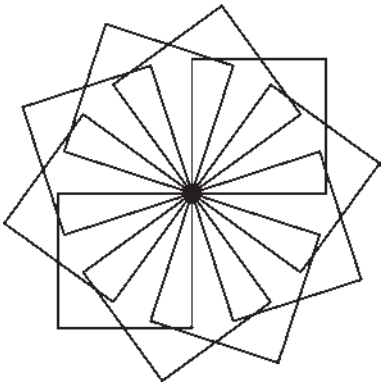

تصویر زیر مربعی را نشان می‌دهد که با مرکزیت یکی از رئوسش به تعداد ۱۰ عدد و با زاویهٔ ۳۶۰ درجه آرایه‌سازی چرخشی شده است.

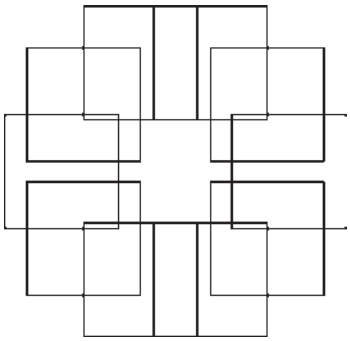

اگر شکل فوق را بدون فعال‌سازی گزینهٔ Rotate items as copied آرایه‌سازی نمایید حاصل به صورت زیر می‌شود.

چنان‌چه بخواهید فرمان Array را به صورت شیء/ دستور اجرا کنید. پس از انتخاب شکل‌ها دیگر لازم نیست از بخش Select Objects در پنجرهٔ باز شدهٔ Array استفاده نمایید و مابقی قسمت‌های فرمان مشابه قبل خواهد بود.

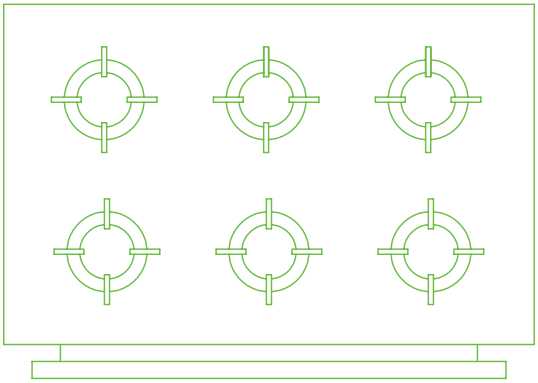

تمرین ۳ : با استفاده از آرایهٔ چرخشی و آرایه مستطیلی پلان یک گاز ۶ شعله را مطابق شکل زیر ترسیم کنید.

قرینه‌سازی (Mirror) : هرگاه لازم باشد تا از شکلی، نسبت به یک خط، شکل متقارن دیگری تولید شود از فرمان mirror یا دکمهٔ استفاده می‌کنیم. در فرمان Mirror تنها باید دو نقطه از خط فرضیِ تقارن مشخص باشد.

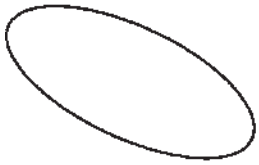

به‌منظور اجرای عملیات قرینه‌سازی، مطابق شکل، ابتدا یک بیضی رسم نمایید و با فاصله‌ای دل‌خواه، از آن یک خط ترسیم کنید. آن‌گاه با اجرای فرمان Mirror، بیضی را انتخاب کنید و سپس دکمهٔ Enter را بزنید. با استفاده از ابزار کمکی گیرهٔ شکل‌ها (Object Snap) دو انتهای خط را انتخاب کنید. سؤالی

به صورت زیر پرسیده می‌شود که آیا می‌خواهید شکل اولیه را حذف نمایید. چنان‌چه پاسخ مثبت به آن بدهید، بیضی اول حذف و شکل قرینه شده ایجاد می‌گردد و اگر پاسخ منفی باشد هر دو شکل در صفحهٔ ترسیم باقی می‌مانند.

Erase source objects?

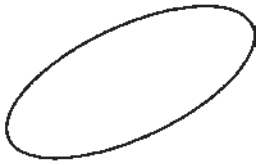

محصول نهایی به صورت شکل زیر خواهد بود. توجه کنید که در فرمان Mirror لازم نیست خطی به عنوان خط آینه یا تقارن ترسیم شده باشد بلکه می‌توانید خطی فرضی درنظر بگیرید که تنها دو نقطه از آن در صفحهٔ ترسیم مشخص است و آن دو نقطه را هنگام اجرای فرمان به اتوکد بدهید.

مراحل استفاده از فرمان قرینه‌سازی به‌ترتیب زیر خواهد بود.

اجرای فرمان ← انتخاب شکل‌ها ← Enter ← تعیین نقطهٔ اول خط تقارن ← تعیین نقطهٔ دوم خط تقارن ← آیا شکل اولیه حذف شود یا خیر؟ (Y/N)

اگر فرمان Mirror به‌صورت شیء / دستور اجرا شود به‌صورت روبه‌رو خواهد بود.

انتخاب شکل‌ها ← اجرای فرمان ← تعیین نقطهٔ اول خط تقارن ← تعیین نقطهٔ دوم خط تقارن ← آیا شکل اولیه حذف شود یا خیر؟ (Y/N)

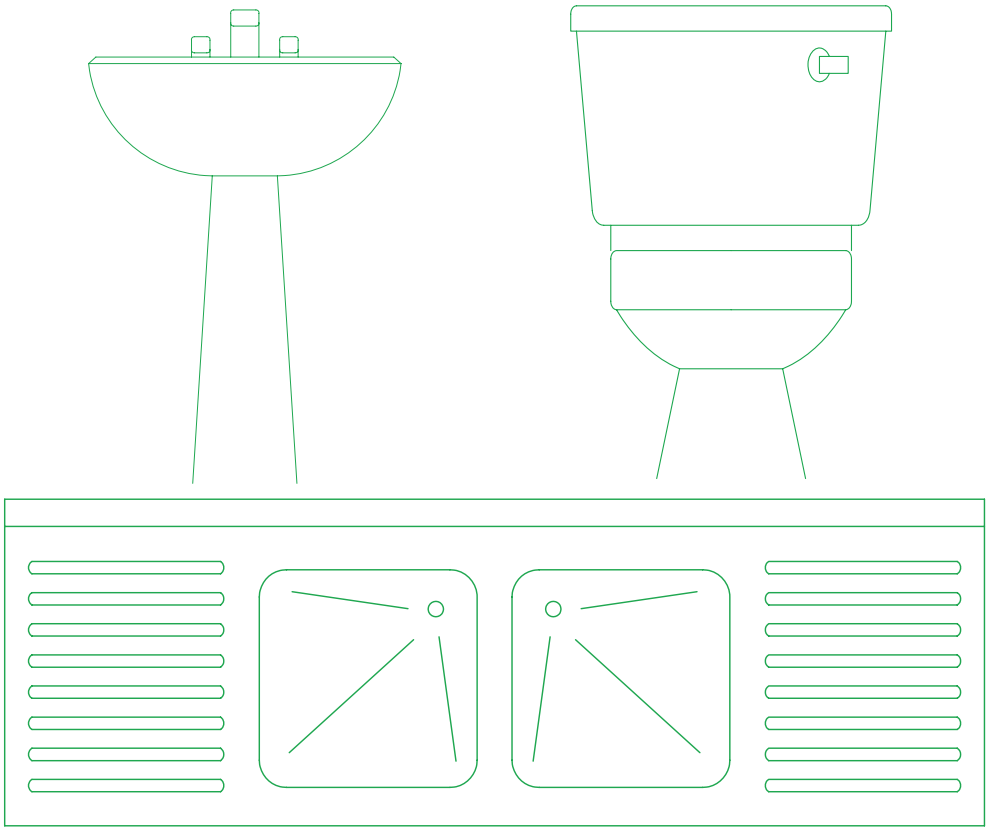

تمرین ۴ : سه نمونه از تجهیزات تأسیساتی ساختمان را که به‌طور متقارن ترسیم می‌شوند مطابق تصویر زیر با استفاده از فرمان Mirror بکشید.

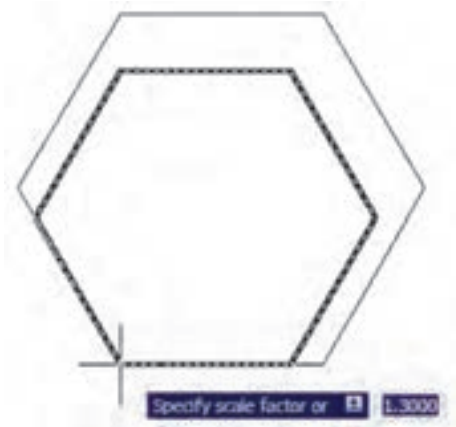

تغییر مقیاس (Scale) : گاهی اوقات لازم می‌شود که اندازهٔ کلی مجموعه‌ای از شکل‌های ترسیم شده تغییر کند؛ به‌طور مثال دو برابر یا نصف شود. در این حال از فرمان Scale یا دکمهٔ استفاده می‌شود. اکنون یک شش‌ضلعی منتظم با ابعاد دل‌خواه رسم نمایید. فرض کنید می‌خواهیم این شش‌ضلعی را دو برابر کنیم. با اجرای فرمان Scale، شکل را انتخاب کنید و Enter را بزنید. در این حال برنامه از شما یک نقطهٔ مبنا (Base Point) می‌خواهد. در پاسخ به سؤال Specify base point، با نشانگر ماوس بر روی یکی از رأس‌های شش‌ضلعی کلیک کنید و ببینید چگونه با حرکت ماوس و دور و نزدیک شدن آن به نقطهٔ فوق، اندازهٔ شکل تغییر می‌کند.

اگر مقدار دقیقی را به‌عنوان ضریب تغییر اندازهٔ شکل (Scale Factor) مد نظر دارید می‌توانید آن را در پاسخ به سؤال Specify scale factor تایپ کنید. مثلاً در این تمرین عدد ۲ را وارد می‌کنیم. ابعاد شش‌ضلعی دوبرابر خواهد شد. در واقع اتفاقی که می‌افتد آن است که فاصلهٔ هرکدام از نقاط شش‌ضلعی از نقطهٔ مبنای تعیین شده دوبرابر خواهد شد. بنابراین، اگر نقطهٔ مذکور بیرون از شکل تعیین شود، آن شکل به جز تغییر اندازه، جابه‌جا نیز خواهد شد. مراحل تغییر اندازهٔ شکل‌ها به‌صورت زیر خواهد بود.

اجرای فرمان ← انتخاب شکل‌ها ← Enter ← تعیین نقطهٔ مبنا ← ورود ضریب تغییر اندازه

چنان‌چه فرمان Scale به‌صورت شیء / دستور اجرا گردد ترتیب عملیات بدین شکل تغییر می‌نماید.

انتخاب شکل‌ها ← اجرای فرمان ← تعیین نقطهٔ مبنا ← ورود ضریب تغییر اندازه

همانند فرمان دوران (Rotate)، در این فرمان نیز می‌توان هنگام اجرای عملیات بر روی شکل، یک کپی از آن تهیه نمود. بدین منظور پس از اجرای فرمان Scale و انتخاب شکل‌ها و زدن دکمهٔ Enter، پیش از انتخاب نقطهٔ مبنا، ضمن تایپ حرف C (ابتدای کلمهٔ Copy) دکمهٔ Enter را می‌زنیم یا با کلیک راست برروی صفحهٔ ترسیم، گزینهٔ Copy را انتخاب می‌کنیم؛ آن‌گاه مابقی فرمان را به‌ترتیب قبل اجرا می‌کنیم. پس مراحل اجرای فرمان تغییر مقیاس با استفاده از گزینهٔ کپی به‌صورت زیر خواهد بود :

اجرای فرمان ← انتخاب شکل‌ها ← Enter ← تایپ حرف C و زدن Enter ← تعیین نقطهٔ مبنا ← ورود ضریب تغییر اندازه

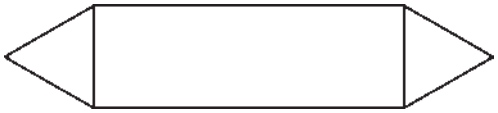

کشیدگی خطی (Stretch) : گاهی ضرورت دارد اندازهٔ برخی شکل‌ها فقط در یک راستا تغییر کند و در واقع در راستای یک خط کشیده شود. در این حال از فرمان Stretch یا دکمهٔ استفاده می‌شود. برای اجرای فرمان Stretch ابتدا شکل زیر را با استفاده از مستطیل و سه‌ضلعی منتظم رسم کنید.

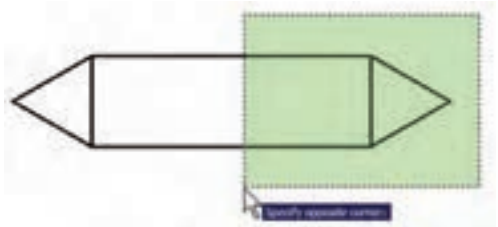

اکنون فرمان را اجرا نمایید. توجه کنید که در این فرمان تنها روش انتخاب، پنجرهٔ برشی (Crossing Selection) است. بنابراین، مطابق تصویر زیر پنجرهٔ برشی را به‌گونه‌ای باز کنید که مثلث سمت راست، درون پنجره بیفتد و خطوط افقی مستطیل به‌وسیلهٔ پنجره بریده شوند.

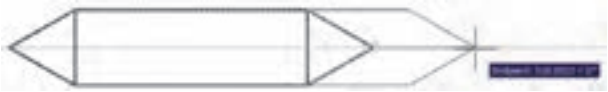

اکنون دکمهٔ Enter را بزنید. به‌منظور ادامهٔ فرمان، باید نقطهٔ مبنایی (Base Point) از صفحهٔ رسم تعیین شود. می‌توانید رأس بیرونی مثلث سمت راست (مثلث انتخاب‌شده) را انتخاب کنید. حال ملاحظه می‌کنید که با جابه‌جا کردن این نقطه شکل تغییر طول

می‌دهد. در این مرحله کافی است مکان جدید این نقطه را تعیین نمایید تا شکل انتخاب شده به‌اندازهٔ فاصلهٔ نقطهٔ مبنای اولیه تا نقطهٔ جدید تغییر طول پیدا کند.

شکل‌هایی که در فرمان Stretch انتخاب می‌شوند از دو حالت خارج نیستند یا شکل‌هایی هستند که کاملاً درون پنجرهٔ انتخاب برشی قرار می‌گیرند (این شکل‌ها تنها جابه‌جا می‌شوند) و یا شکل‌هایی هستند که توسط پنجرهٔ انتخاب برشی بریده شده‌اند. رئوسی از این شکل‌ها، که درون پنجره واقع‌اند، جابه‌جا می‌شوند و اضلاعی که پنجره، آن‌ها را قطع کرده است تغییر طول می‌دهند. توجه کنید چنان‌چه در این فرمان، شکل‌ها به‌وسیلهٔ یکی دیگر از روش‌های ذکرشده، انتخاب گردند تنها جابه‌جا خواهند شد و تغییر طول نمی‌دهند.

ترتیب اجرای فرمان Stretch به شرح زیر است :

اجرای فرمان ← انتخاب شکل‌ها به‌وسیلهٔ پنجرهٔ برشی ← تعیین نقطهٔ مبنا ← تعیین نقطهٔ دوم ← Enter

چنان‌چه این فرمان به‌صورت شیء / دستور اجرا گردد این ترتیب به‌صورت ذیل خواهد بود :

انتخاب شکل‌ها به‌وسیلهٔ پنجرهٔ برشی ← اجرای فرمان ← تعیین نقطهٔ مبنا ← تعیین نقطهٔ دوم

کپی موازی (Offset) : این فرمان که با استفاده از دکمهٔ نیز اجرا می‌شود در مواقعی به‌کار می‌رود که لازم است از یک شکل به موازات خودش کپی شود، به‌گونه‌ای که کلیهٔ نقاط شکل کپی شده نسبت به نقاط متناظرشان در شکل اول فاصله‌ای مساوی داشته باشند. در این فرمان شکل‌های مورد نظر فقط با روش تکی (Single) انتخاب می‌شوند. یک مستطیل به ابعاد ۸۰ × ۱۴۰، یک دایره به شعاع ۵۵ و یک خط به طول دل‌خواه رسم کنید.

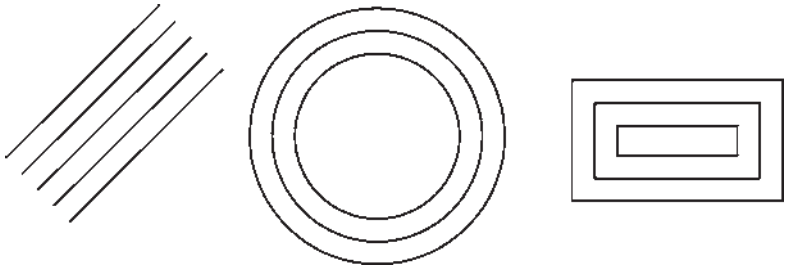

فرمان Offset را اجرا کنید. پیش از انتخاب شکل‌ها لازم است فاصلهٔ کپی تعیین شود. می‌توان آن را به‌صورت عددی وارد نمود و یا با کلیک بر روی دو نقطه از صفحهٔ رسم فاصلهٔ آن دو نقطه را به‌عنوان فاصلهٔ کپی تعیین نمود. اکنون این فاصله را ۱۵ واحد وارد نمایید و Enter را بزنید. با نشانگر ماوس مستطیل را انتخاب کنید. در این مرحله لازم است جهت کپی مستطیل را تعیین کنید. کافی است با ماوس در داخل مستطیل کلیک کنید. ملاحظه می‌نمایید که یک مستطیل به فاصلهٔ ۱۵ واحد در داخل مستطیل قبلی ایجاد می‌شود. اکنون دایره را انتخاب نمایید و بیرون آن کلیک کنید. سپس خط را انتخاب کنید و در یکی از دو طرف خط کلیک نمایید. تا زمانی که دکمهٔ Enter را نزده‌اید می‌توانید به این عملیات کپی ادامه دهید.

بنابراین، مراحل انجام کپی موازی به‌ترتیب زیر خواهد بود :

اجرای فرمان ← تعیین فاصلهٔ کپی ← انتخاب شکل اول ← کلیک در جهت کپی شکل اول ← انتخاب شکل دوم ← کلیک در جهت کپی شکل دوم ← ... ← Enter

چنان‌چه این فرمان از طریق شیء / دستور اجرا گردد، ترتیب زیر انجام خواهد شد :

انتخاب شکل اول ← اجرای فرمان ← تعیین فاصلهٔ کپی ← کلیک در جهت کپی شکل اول ← انتخاب شکل دوم ← کلیک در جهت کپی شکل دوم ← ... ← Enter

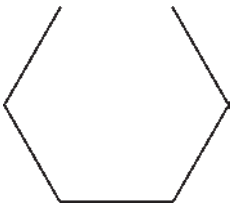

قطع (Break) : از فرمان Break یا دکمهٔ زمانی استفاده می‌شود که بخواهیم یک شکل را در دو نقطه، قطع و حدفاصل آن دو نقطه را حذف کنیم. فرمان قطع نیز تنها به روش تکی (Single) اجرا می‌شود. اکنون با رسم یک شش‌ضلعی فرض کنید می‌خواهید یکی از ضلع‌های آن را حذف کنید. فرمان Break

را اجرا کنید و شش‌ضلعی را انتخاب نمایید. در این حال اتوکد فرض می‌کند که نقطهٔ کلیک شده همان نقطهٔ اول برش است. اما چنان‌چه می‌خواهید مجدداً نقطهٔ اول را برای فرمان تعیین نمایید، پس از تایپ حرف F دکمهٔ Enter را بزنید (این حرف اول کلمهٔ First است). حال برروی ابتدای یکی از ضلع‌ها و سپس بر انتهای آن کلیک کنید. اما چنان‌چه حرف F را تایپ نکنید می‌توانید مستقیماً نقطهٔ دوم قطع شکل را تعیین نمایید.

بنابراین، اجرای فرمان Break به دو صورت زیر امکان‌پذیر خواهد بود:

اجرای فرمان ← انتخاب شکل ← (با فرض نقطهٔ انتخاب به‌عنوان نقطهٔ اول قطع) ← تعیین نقطهٔ دوم قطع

اجرای فرمان ← انتخاب شکل ← حرف F ← Enter ← تعیین نقطهٔ اول قطع ← تعیین نقطهٔ دوم قطع

شکل‌هایی که توسط فرمان Break انتخاب می‌شوند از دو حالت خارج نیستند یا شکل‌های باز هستند، که ابتدا و انتهای آن‌ها به یک‌دیگر متصل نیست و محدودهٔ انتخابی آن‌ها به‌سادگی قطع می‌شود یا شکل‌هایی هستند که بسته‌اند و در این شکل‌های بسته حدفاصل دو نقطهٔ انتخابی در کوتاه‌ترین مسیر حذف می‌گردد. تنها در حالتی که شکل مورد نظر دایره است، در جهت مثلثاتی انقطاع صورت می‌گیرد.

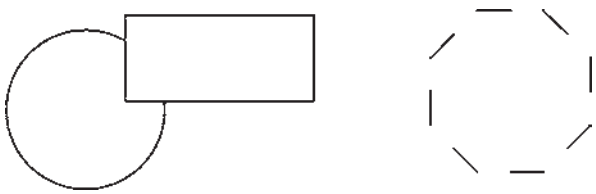

تمرین ۵ : شکل‌های زیر را، با استفاده از فرمان Break، ایجاد نمایید.

قطع در یک نقطه (Break at Point) : این فرمان نوعی از فرمان قطع است که به جای دو نقطه، تنها یک نقطه در آن تعیین می‌شود و بدون حذف هیچ بخشی، شکل مذکور فقط از یک نقطه به دو قسمت تفکیک می‌گردد. این فرمان در منوی Modify وجود ندارد و تنها از طریق دکمهٔ اجرا می‌شود. اکنون یک خط دل‌خواه رسم کنید و با اجرای این فرمان، آن را از وسط به دو نیم تقسیم نمایید. ترتیب اجرای فرمان به شرح زیر است.

اجرای فرمان ← انتخاب شکل ← تعیین نقطهٔ تقسیم

تلاشی شکل‌ها (Explode) : بعضی از شکل‌های ترسیمی اتوکد با وجود آن که از چند بخش تشکیل شده‌اند، یک شیء واحد محسوب می‌شوند و در عملیات انتخاب (Selection) همهٔ اجزای آن‌ها با هم انتخاب می‌شوند. از این شکل‌ها می‌توان به این موارد اشاره نمود: مستطیل، چندخطی، چندضلعی منتظم. هرگاه لازم باشد اجزای این شکل‌ها تفکیک شوند و هرکدام مستقل شوند، می‌توان از فرمان Explode یا دکمهٔ استفاده کرد. ترتیب اجرای این فرمان به‌صورت زیر است.

اجرای فرمان ← انتخاب شکل‌ها ← Enter

چنان‌چه به‌صورت شیء / دستور اجرا شود شیوهٔ این فرمان به شکل زیر تغییر می‌کند:

انتخاب شکل‌ها ← اجرای فرمان

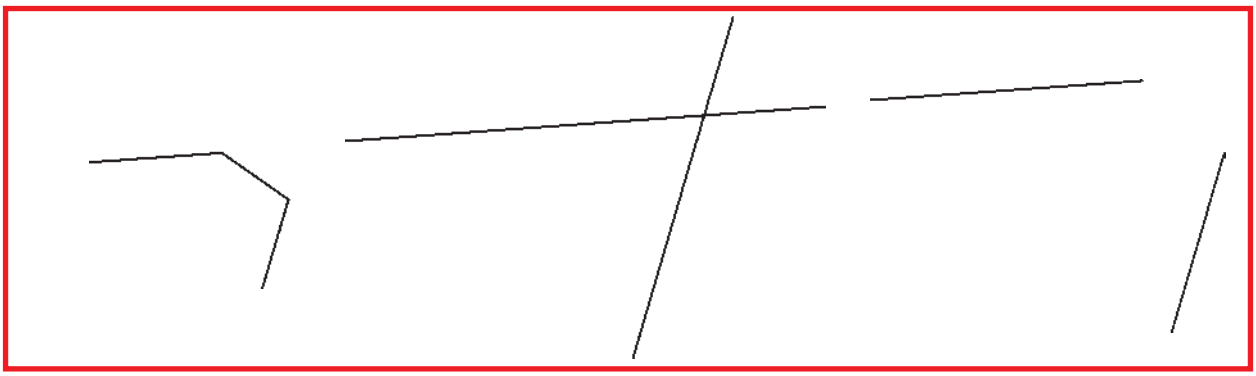

پخ‌زدن یا کج‌کردن گوشه‌ها (Chamfer) : فرمان Chamfer یا دکمهٔ بر روی دو خط غیرموازی عمل می‌کند. با اجرای این فرمان می‌توان دو خط مذکور را به یک‌دیگر رسانید و در محل برخورد، خط کجی ایجاد نمود. این فرمان فقط به‌صورت دستور / شیء اجرا شده و انتخاب‌های آن از نوع تکی (Single) است. فرمان Chamfer بدین ترتیب عمل می‌کند که چنان‌چه دو خط مورد نظر به یک‌دیگر نرسیده باشند آن‌ها را به هم می‌رساند و در نقطهٔ برخورد یک پخ ایجاد می‌کند و اگر این دو خط از همدیگر عبور کرده بودند آن‌ها را کوتاه نموده و از محل برخورد، این پخ را به‌وجود می‌آورد.

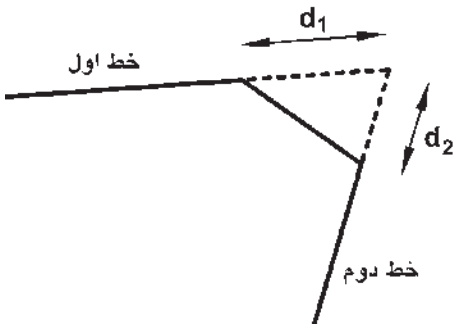

در فرمان Chamfer، دو فاصلهٔ لبه‌های پخ از نقطهٔ برخورد خط‌ها اهمیت دارد. این دو اندازه در شکل زیر با d_1 و d_2 نمایش داده شده‌اند.

اولین بار که فرمان Chamfer اجرا می‌شود لازم است تا این دو فاصله تعیین شوند. لذا پس از اجرای فرمان مذکور حرف d (ابتدای کلمهٔ distance) را تایپ کرده و دکمهٔ Enter را می‌زنیم. در پاسخ به سؤال Specify first chamfer distance مقدار فاصلهٔ اول (d_1) را وارد می‌کنیم و Enter را می‌زنیم. سپس فاصلهٔ دوم (d_2) را در برابر سؤال Specify Second chamfer distance به برنامه می‌دهیم و Enter را می‌زنیم. اکنون، به روش انتخاب فردی (Single) ابتدا خط اول و سپس خط دوم را انتخاب می‌کنیم تا فرمان به پایان رسد.

دفعات آینده، که فرمان Chamfer اجرا می‌گردد، فواصل d_1 و d_2 به‌صورت پیش‌فرض همان مقادیری، که در آخرین اجرا تعیین شده بودند، در نظر گرفته می‌شود. لذا می‌توان دیگر فاصلهٔ جدیدی وارد نکرد و تنها دو خط مورد نظر را انتخاب نمود. در ترسیماتی که کاربر مایل است دو خط را به یک‌دیگر برساند، اما پخ ایجاد نکند، می‌تواند فواصل فوق‌الذکر را صفر تعیین کند.

بنابراین، مراحل اجرای فرمان Chamfer به صورت زیرند، با این توضیح که بخش داخل پرانتز تنها هر زمان که لازم است اعداد فواصل تغییر کنند، اجرا می‌شود.

اجرای فرمان ← (تایپ d و سپس Enter ← تعیین فاصلهٔ اول و سپس Enter ← تعیین فاصلهٔ دوم و سپس Enter ←) انتخاب خط اول ← انتخاب خط دوم

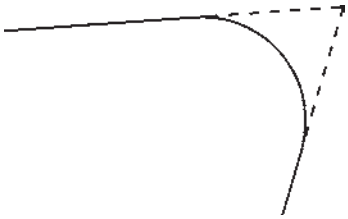

گردکردن (Fillet) : فرمان Fillet یا دکمهٔ نیز، که به‌منظور گردکردن محل برخورد دو خط استفاده می‌شود، همانند فرمان Chamfer عمل می‌کند. با این تفاوت که در این فرمان به جای وارد کردن دو مقدار d_1 و d_2، شعاع کمانی، که گوشهٔ موردنظر را گرد می‌کند، به اتوکد داده می‌شود. در این فرمان نیز، که تنها از طریق دستور / شیء اجرا می‌گردد، مقدار شعاع (r) یک مرتبه به برنامه داده می‌شود و در دفعات بعدی اجرا، دیگر به ورود مجدد این شعاع نیاز نیست.

مراحل اجرای این فرمان به‌ترتیب زیر است :

اجرای فرمان ← (تایپ r و سپس Enter ← تعیین شعاع گرد شدن و Enter←) انتخاب خط اول ← انتخاب خط دوم

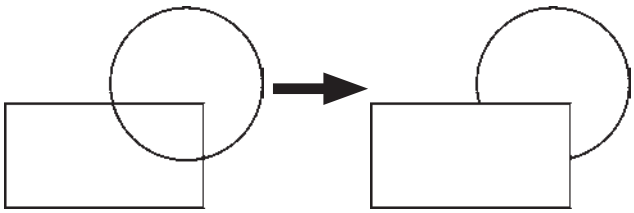

اصلاح لبه‌ها و تقاطع‌ها (Trim) : فرمان Trim که با دکمهٔ نیز قابل اجراست یکی از پرکاربردترین فرمان‌های ویرایشی در انواع ترسیمات، از جمله نقشه‌کشی با اتوکد است. بسیاری اوقات لازم است در محل تقاطع شکل‌های ترسیمی اتوکد،

بخش‌های اضافی یک شکل اصلاح یا در واقع حذف شود. مثلاً در شکل زیر ممکن است بخواهیم بخشی از دایره را، که درون مستطیل قرار گرفته است، حذف نماییم.

در فرمان Trim، که بر روی اکثر شکل‌های ترسیمی اتوکد کار می‌کند، همیشه دو گروه از شکل‌ها وجود دارند. اول شکل‌هایی که بخشی از آن‌ها حذف می‌شود (در مثال فوق دایره)؛ دوم شکل‌هایی که محدودهٔ حذف را مشخص می‌کنند (در مثال فوق مستطیل). بنابراین، در اجرای این فرمان همیشه دو مرحلهٔ انتخاب وجود دارد. مرحلهٔ اول انتخاب بر روی شکل‌های گروه دوم اجرا می‌شود و مرحلهٔ دوم انتخاب بر روی شکل‌های گروه اول به انجام می‌رسد. اکنون، با رسم مثال فوق (مستطیل و دایره)، فرمان Trim را اجرا و مستطیل را انتخاب کنید. سپس دکمهٔ Enter را بزنید و بر روی لبهٔ داخلی دایره کلیک کنید تا حذف شود. برای پایان فرمان دکمهٔ Enter را بزنید.

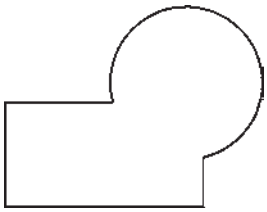

تمرین ۶ : اکنون در ادامه و با استفاده از فرمان Trim شکل فوق را به‌صورت زیر اصلاح نمایید.

در فرمان Trim کلیهٔ انتخاب‌ها می‌توانند هم به‌صورت تکی و هم با استفاده از پنجره‌های انتخاب صورت گیرند. در نگارش‌های قدیمی اتوکد، انتخاب مستقیم مرحلهٔ دوم می‌بایست به‌صورت تکی اعمال می‌شد. این محدودیت در اتوکد ۲۰۰۸ وجود ندارد.

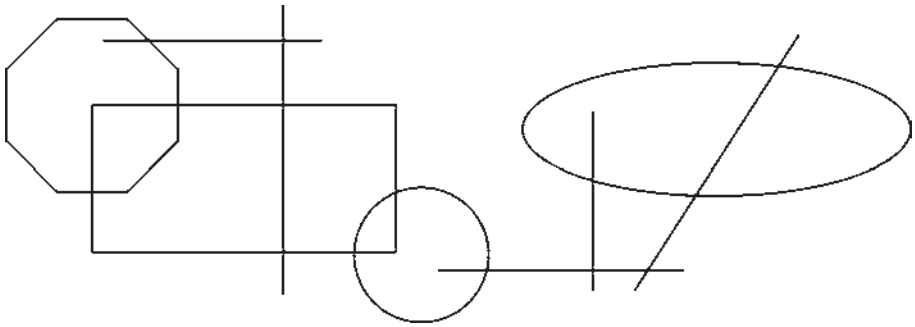

روش دیگری که در اجرای فرمان Trim وجود دارد در مواقعی است که تعداد اصلاحات مورد نیاز، از حد معمول بسیار بیش‌تر است و انتخاب مرحلهٔ اول این فرمان گسترده است. لذا در این حالت از انتخاب مرحلهٔ اول صرف‌نظر می‌شود و اتوکد فرض می‌کند که کلیهٔ شکل‌های موجود در محیط ترسیم، به‌عنوان محدوده‌های اصلاح، در نظر گرفته می‌شوند. حال، شکل‌های زیر را با ابعاد دل‌خواه ترسیم نمایید.

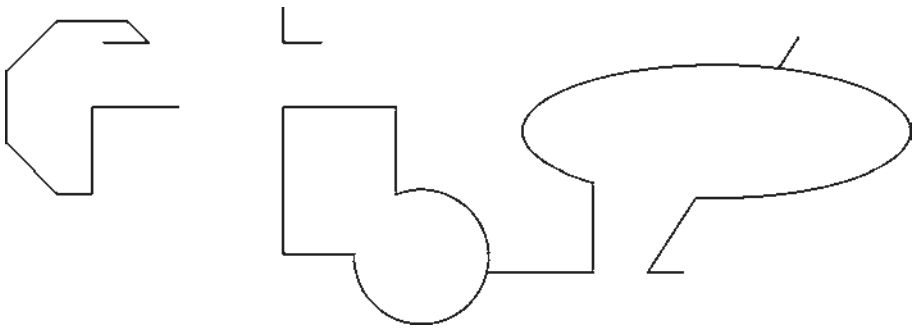

فرمان Trim را اجرا نمایید و بدون انتخاب هیچ شکلی یک مرتبه Enter را بزنید. اکنون می‌توانید مستقیماً مرحلهٔ دوم را انتخاب و لبه‌های مورد نظر را اصلاح کنید، به‌گونه‌ای که در پایان، تصاویر فوق به‌صورت زیر تصحیح شده باشند.

بنابراین مراحل اجرای فرمان Trim به‌دو صورت زیر خواهد بود :

اجرای فرمان ← انتخاب شکل‌های محدودهٔ اصلاح ← Enter ← انتخاب لبه‌های شکل‌های اصلاحی جهت حذف ← Enter

اجرای فرمان ← Enter ← انتخاب لبه‌های شکل‌های اصلاحی جهت حذف ← Enter

چنان‌چه فرمان Trim به‌صورت شیء / دستور اجرا شود شکل‌هایی که قبل از اجرای فرمان انتخاب شده‌اند، به‌عنوان محدوده‌های اصلاح، در نظر گرفته می‌شوند و لذا ترتیب اجرای فرمان به این قسم خواهد بود :

انتخاب شکل‌ها ← اجرای فرمان ← انتخاب لبه‌های شکل‌های اصلاحی جهت حذف ← Enter

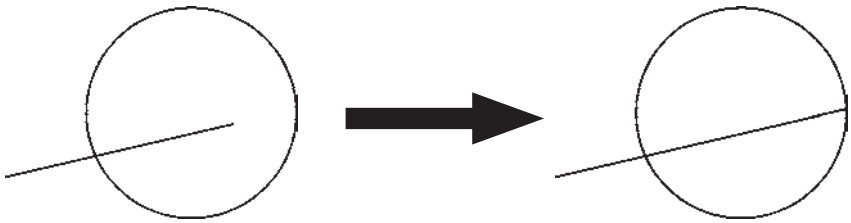

امتداد دادن شکل‌ها (Extend) : فرمان Extend یا دکمهٔ ، عملیاتی معکوس Trim اجرا می‌کند. به‌این ترتیب که می‌تواند شکلی را امتداد دهد تا به شکل دوم برسد. بنابراین اَشکال این فرمان نیز دو گروه‌اند : شکل‌هایی که باز هستند و باید از یک سو یا هر دو سو امتداد یابند، دوم شکل‌هایی که محدوده‌های امتداد را مشخص می‌نمایند. همانند فرمان Trim، در این فرمان نیز پس از اجرا، ابتدا شکل‌های گروه دوم انتخاب می‌شوند و پس از زدن Enter، لبه‌هایی از شکل‌های اول، که باید امتداد یابند، انتخاب می‌شوند. مثلاً در شکل زیر برای امتداد دادن خط و رسانیدن آن به دایره، پس از اجرای Extend، دایره را انتخاب می‌کنیم و Enter را می‌زنیم. سپس انتهای سمت راست خط را انتخاب می‌کنیم.

روش دوم اجرای فرمان Extend نیز به‌این ترتیب است که پس از اجرای فرمان، بدون انتخاب هیچ شکلی، Enter را می‌زنیم و لبه‌های مورد نظر از شکل‌های اول را انتخاب می‌کنیم. این لبه‌ها، تا نزدیک‌ترین شکلی که در صفحهٔ ترسیم به آن‌ها وجود دارد، امتداد می‌یابند. بنابراین، مراحل اجرای فرمان Extend به دو صورت زیرند :

اجرای فرمان ← انتخاب شکل‌های محدودهٔ امتداد ← Enter ← انتخاب لبه‌های شکل‌ها جهت امتداد ← Enter

اجرای فرمان ← Enter ← انتخاب لبه‌های شکل‌ها جهت امتداد ← Enter

چنان‌چه فرمان Extend به‌صورت شیء/دستور اجرا شود شکل‌هایی که قبل از اجرای فرمان انتخاب شده‌اند، به‌عنوان محدوده‌های امتداد، در نظر گرفته می‌شوند. لذا ترتیب اجرای فرمان به این قسم خواهد بود :

انتخاب شکل‌ها ← اجرای فرمان ← انتخاب لبه‌های شکل‌ها جهت امتداد ← Enter

تمرین و پرسش

۱ــ انتخاب پنجرهٔ کامل (Window) و پنجرهٔ برشی (Crossing) چه تفاوتی با یک‌دیگر دارند؟

۲ــ اکنون که فرمان‌های ویرایشی را آموخته‌اید فکر می‌کنید روش انتخاب کلی (All) در چه موارد و چه فرمان‌هایی می‌تواند کاربرد داشته باشد؟

۳ــ گزینهٔ Rotate items as copied در فرمان آرایه‌سازی (Array) چه کاربردی دارد؟ به نظر شما در آرایه‌سازی، بیش‌تر از حالت فعال این گزینه استفاده می‌شود یا از حالت غیرفعال آن؟

۴ــ در چه مواردی می‌توان در فرمان قرینه‌سازی (Mirror) حذف‌کردن شکل اولیه را در پایان اجرای آن اعمال نمود؟

۵ــ فرمان Scale و Stretch چه تفاوت‌هایی با یک‌دیگر دارند؟

۶ــ فرمان تلاشی شکل‌ها (Explode) در چه زمان‌هایی مورد استفاده قرار می‌گیرد؟

۷ــ فکر می‌کنید فرمان پخ‌زدن (Chamfer) و گرد کردن (Fillet) در ترسیم نقشه‌های تأسیساتی چه کاربردهایی می‌تواند داشته باشد؟

فصل سوم

آماده‌سازی نقشه‌ها

هدف‌های رفتاری : پس از آموزش این فصل از هنرجو انتظار می‌رود :

۱ــ با ایجاد لایه‌های جدید در اتوکد اجزای نقشه درون لایه‌ها را مدیریت کند.

۲ــ ویژگی‌های نمایشی اجزای لایه‌ها را تغییر دهد.

۳ــ بلوک‌های مورد نیاز برای استفاده‌های بعدی بسازد.

۴ــ از اشکال ترسیم شده گروه ایجاد کرده و آن را در مکان‌های مورد نیاز به‌کار گیرد.

۵ــ اندازه‌گذاری نقشه‌ها در اتوکد را توضیح دهد.

۶ــ شیوه‌های اندازه‌گذاری را تعریف و تنظیم کند.

۷ــ اندازه‌گذاری شکل‌ها را به روش گوناگون انجام دهد.

۸ ــ از فرمان پلات و تنظیمات آن برای چاپ نقشه‌ها استفاده کند.

۹ــ از ترسیمات انجام شده در محیط اتوکد خروجی گرافیکی دریافت نماید.

۱۰ــ فایل‌های آسیب دیده در اتوکد را تنظیم و بازسازی کند.

۱۱ــ ذخیره‌سازی فایل‌های پشتیبان را مدیریت کند.

۱۲ــ فایل‌های نقشهٔ اتوکد را از تعاریف اضافی پاک‌سازی کند.

از آن‌جایی که اتوکد در ترسیم و سازماندهی نقشه‌ها یک برنامهٔ کاملاً حرفه‌ای است، باید ذخیره‌کردن اجزای ترسیمی این نقشه‌ها در فایل مورد نظر، از نظم و مدیریتی خاص برخوردار باشد. منظم‌کردن بخش‌های مشابه نقشه‌ها، نام‌گذاری، ذخیره‌سازی و گروه‌بندی قسمت‌های تکراری در اتوکد، هم به عملیات کار و کنترل نقشه‌ها سرعت می‌بخشد، و هم در گزارش‌های نهایی و استفادهٔ مجدد از اطلاعات در نقشه‌های آتی کمک شایانی می‌کند. در این فصل سعی بر آن است تا ضمن ترسیم یک پلان ساده، مدیریت فایل این نقشه نیز مدنظر قرار گیرد.

۱ــ۳ــ ایجاد لایه‌ها و مدیریت اجزای نقشه درون لایه‌ها

اتوکد برای کاربران خود این امکان را ایجاد کرده است که بتوان اجزای مشابه از ترسیمات نقشه‌ها را در داخل لایه‌های مختلفی از فایل ذخیره نمود تا بخش‌های مشابه نقشه به سادگی و به تفکیک در دسترس باشند. به‌طور مثال، نقشه‌کشان هر مجموعه از دیوارها، درها، پنجره‌ها، پله‌ها، مبلمان، اندازه‌گذاری، متن‌ها و ... را به طور مجزا در درون لایه‌های مربوطه ذخیره می‌کنند.

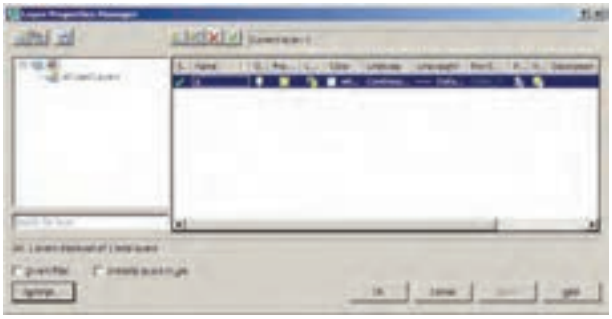

کار با لایه‌ها در اتوکد بسیار ساده است. ضمن این که امکانات متنوع و قابلیت‌های پیچیده‌ای در اختیار شما قرار خواهد داد، که در ادامه به آن‌ها اشاره خواهد شد. اکنون برای شروع به کار با لایه‌ها، یک فایل جدید را در اتوکد باز کنید. برای ایجاد یا مدیریت لایه‌ها فرمان Layer... را از منوی Format اجرا می‌کنیم و یا در نوار ابزار Layers بر دکمهٔ کلیک می‌نماییم. چنان چه این نوار ابزار در محیط اتوکد وجود ندارد، آن‌گونه که در فصل قبل آموختید، آن را به محیط اضافه نمایید. با اجرای فرمان Layer... پنجرهٔ Layer Properties Manager به صورت زیر باز می‌شود.

ملاحظه می‌کنید که همیشه یک لایهٔ 0 در فایل اتوکد وجود دارد که تاکنون آن‌چه در صفحهٔ ترسیم، کشیده می‌شد در این لایه قرار می‌گرفت. حال برای ایجاد نظم در ترسیمات، ابتدا باید لایه‌هایی را به این پنجره اضافه کنیم. به این منظور بر دکمهٔ New Layer، که به صورت نمایش داده شده است، کلیک کنید. لایهٔ جدیدی با نام Layer 1 ایجاد می‌شود. می‌توانید این نام را پاک کنید و نام دل‌خواه خود را تایپ نمایید.

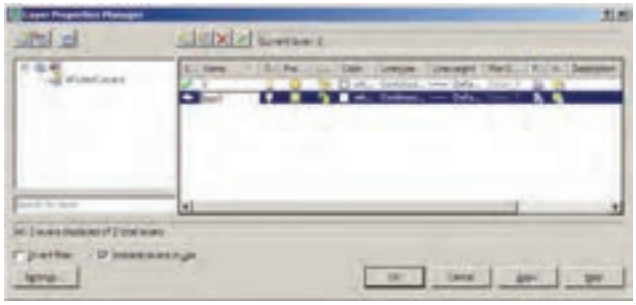

به همین ترتیب لایه هایی ایجاد نمایید.

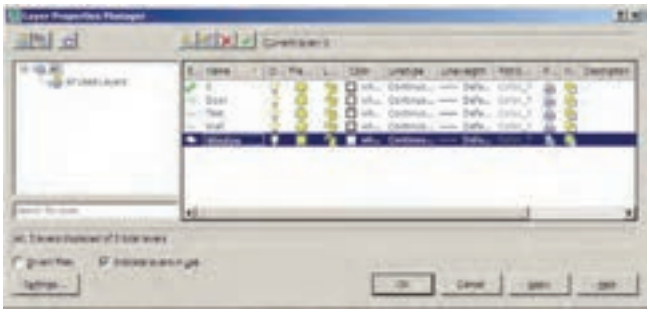

ویژگی‌های لایه‌ها : هر لایهٔ اتوکد دارای ویژگی‌های مربوط به خود است. شکل‌های ترسیم شده در هر لایه نیز همان ویژگی‌ها را به خود خواهند گرفت. بخشی از این ویژگی‌ها، مشخصات نمایشی اجزای لایه بر صفحهٔ ترسیم است و بخشی نیز به مدیریت لایه‌ها مربوط می‌شوند. در زیر، ویژگی‌های لایه‌ها معرفی می‌گردند.

Status : این ویژگی که با نام «وضعیت» شناخته می‌شود، حالت «جاری بودن» یک لایه را تعیین می‌کند. لایه‌ای که جاری باشد، ترسیمات در آن قرار می‌گیرند. بنابراین، هیچ‌گاه نمی‌توان بیش از یک لایهٔ جاری داشت. برای جاری‌شدن یک لایه، پس از انتخاب آن، بر دکمهٔ Set Current که به صورت نمایش داده می‌شود کلیک می‌کنیم و یا بر علامت ، که در کنار نام لایه و در ستون Status قرار گرفته است، دوبار کلیک می‌کنیم. اکنون

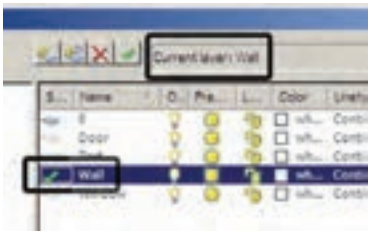

لایه‌ای را فعال کنید. ملاحظه می‌نمایید که در بالای پنجره در برابر عبارت : Current Layer نام لایه به نمایش درآمده است. این به آن معناست که پس از خروج از این پنجره و اجرای رسم در صفحهٔ ترسیم، شکل‌هایی که ایجاد می‌شوند، در این لایه قرار می‌گیرند.

On/Off : این ویژگی که به صورت «روشن/خاموش» نیز بیان می‌شود، می‌تواند یک لایهٔ اتوکد را در یکی از دو حالت روشن یا خاموش قرار دهد. چنان‌چه یک لایه خاموش شود کلیهٔ اشکال موجود در آن از صفحهٔ ترسیم ناپدید می‌گردند. پس از روشن کردن لایه، این اجزا دوباره در صفحهٔ ترسیم ظاهر می‌شوند. از این ویژگی در زمان‌هایی استفاده می‌شود که به دلیل تراکم یا شلوغ بودن ترسیمات، کنترل رسم به سختی اجرا می شود. در این حال لایه‌های غیرضروری خاموش می شوند تا حداقل اطلاعات مورد نیاز در صفحهٔ ترسیم به نمایش درآید. برای خاموش کردن لایه کافی است بر روی علامت در ردیف آن لایه کلیک کنیم تا به‌صورت در آید و برای روشن‌کردن، مجدداً بر این چراغ خاموش کلیک می کنیم.

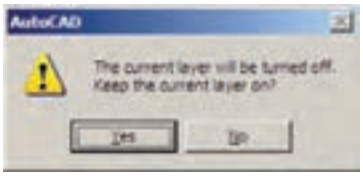

اگر لایهٔ جاری را خاموش کنید پیغامی به صورت زیر ظاهر می‌شود که مضمون آن به شما هشدار می‌دهد که در حال خاموش‌کردن لایه‌ای هستید که قرار است رسم شکل‌ها در آن اتفاق بیفتد. برای روشن ماندن لایه، دکمهٔ Yes و برای خاموش‌کردن آن دکمهٔ NO را می‌زنید.

Freeze/Thaw : این ویژگی شبیه به ویژگی روشن و خاموش است. وقتی لایه ای به حالت Freeze قرار داشته باشد، اجزای آن در صفحهٔ ترسیم نمایش داده نمی‌شوند و وقتی به حالت Thaw برمی‌گردد مجدداً اجزای آن به نمایش درمی‌آیند. برای Freeze کردن یک لایه باید بر علامت در ردیف لایه کلیک کنید تا به صورت درآید.

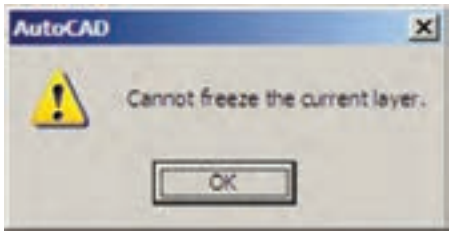

تفاوت حالت Off و Freeze در این است که در حالت Freeze هیچ عملیاتی بر روی اجزای لایه اجرا نمی‌شود و تقریباً لایه و اجزای آن از محیط اتوکد حذف شده فرض می‌شوند. بنابراین، نمی‌توان لایهٔ جاری را به صورت Freeze درآورد. اگر بخواهید به این کار اقدام کنید پیغام زیر ظاهر می‌شود، که به شما می‌گوید نمی‌تواند لایهٔ جاری را Freeze کند.

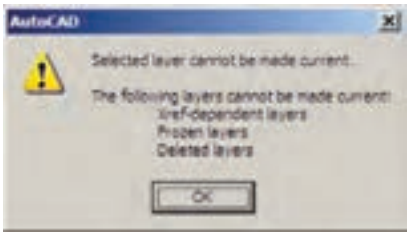

هم‌چنین اگر بخواهید لایهٔ Freeze شده‌ای را به صورتی جاری درآورید، بازهم پیغام خطایی به شکل زیر ظاهر می‌شود.

اجزای لایهٔ Freeze شده در عملیات فرمان‌های گروهی و دسته جمعی اتوکد به حساب نمی‌آیند. مثلاً وقتی در فرمان‌های ویرایشی، برای انتخاب شکل‌ها از انتخاب کلی (All Selection) استفاده می‌شود شکل‌های لایهٔ Off انتخاب می‌شوند اما شکل‌های لایهٔ Freeze انتخاب نمی‌گردند. وقتی از فرمان‌های بزرگ‌نمایی فرمان Zoom Extents را اجرا می‌کنیم محدودهٔ شکل‌های لایهٔ Off ــ با وجود خاموش بودن لایه و ناپیدا بودن شکل‌ها ــ در صفحهٔ ترسیم نشان داده می‌شود اما محدودهٔ شکل‌های لایهٔ Freeze در آن قرار نمی‌گیرد. هم‌چنین فرمان Regen، که بازسازی شکل‌های صفحهٔ ترسیم را اجرا می‌نماید، بر روی شکل‌های لایهٔ Freeze عمل نمی‌کند.

Lock/Unlock : این خصوصیت که با نام «قفل/ باز»

شناخته می‌شود، امکان تغییرات بر روی شکل‌های ترسیم شده در یک لایه را کنترل می‌کند. زمانی که یک لایه قفل است می‌توان ترسیمات جدیدی را در آن اعمال کرد، اما نمی‌توان هیچ‌گونه عملیات ویرایشی را، که منجر به تغییر این شکل‌ها می‌شود، اجرا نمود. بنابراین، اجزای یک لایهٔ قفل شده، در صفحهٔ ترسیم دیده می‌شود و امکان ترسیم در آن لایه وجود دارد. پس می‌توان یک لایهٔ قفل‌شده را به صورت جاری درآورد. برای قفل کردن یک لایه باید بر علامت در ردیف آن لایه کلیک کنید تا به صورت در آید.

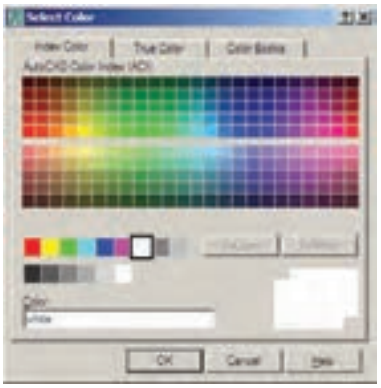

Color : ویژگی رنگ لایه‌ها کمک می‌کند تا کاربر اشکال موجود در لایه‌های مختلف را، با توجه به اختلاف رنگی، آن‌ها از یکدیگر تشخیص دهد. برای تغییر رنگ یک لایه، بر روی علامت ☐ در ستون Color کلیک می‌کنیم. آن‌گاه پنجرهٔ Select Color باز می‌شود. این پنجره روش‌های مختلفی را برای انتخاب رنگ در اختیار کاربر قرار می‌دهد.

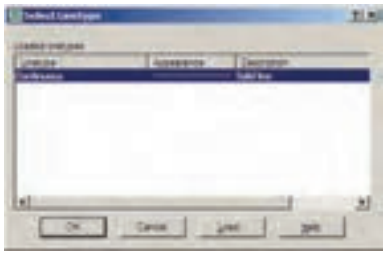

Linetype : این ویژگی که با عنوان «نوع خط» ترجمه می‌شود، چگونگی نمایش خطوط اشکال را در آن لایه تعیین می‌کند. همیشه به صورت پیش فرض این نوع خط به صورت خط پیوسته یا ممتد (Continuous) در نظر گرفته می‌شود. اما اگر بخواهیم آن را تغییر دهیم بر روی عبارت Continuous، که وضعیت فعلی نوع خط را نشان می‌دهد، کلیک می‌کنیم تا پنجرهٔ Select Linetype باز شود.

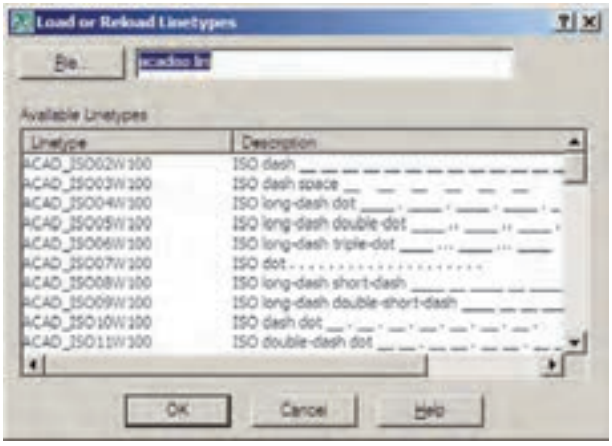

ملاحظه می‌شود که در حال حاضر تنها یک نوع خط، یعنی همان ممتد، در این پنجره وجود دارد. برای استفاده از دیگر نوع خط‌های موجود در اتوکد باید آن‌ها را بارگذاری نمود. به این منظور بر روی دکمهٔ ...Load کلیک کنید تا پنجرهٔ Load or Reload Linetypes باز شود.

در این پنجره می‌توانید هر یک از نوع خط‌های موجود در لیست Available Linetypes را انتخاب نمایید. اکنون نوع خط ACAD–ISO03W100 را، که نوعی از خط‌چین است، انتخاب کنید و دکمهٔ OK را بزنید. این نوع خط به پنجرهٔ قبلی اضافه می‌شود. حال، دوباره دکمهٔ ...Load را بزنید و نوع خط ACAD–ISO07W 100 را نیز بارگذاری نمایید.

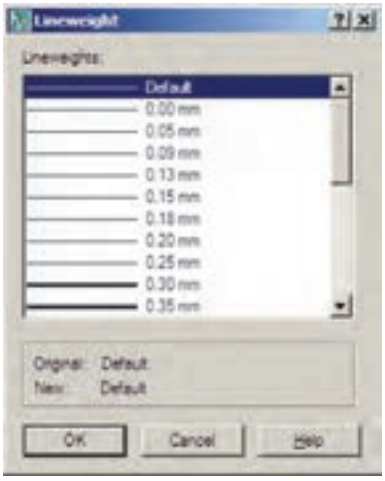

Lineweight : این ویژگی که تعیین کنندهٔ «ضخامت خط» شکل‌های یک لایه است، بیش‌تر به منظور رعایت اصول نقشه‌کشی، که در آن هر گروه از اجزای نقشه با ضخامتی خاص ترسیم می‌شوند، به کار می‌رود. در پنجرهٔ مدیریت لایه‌های اتوکد عبارت Default در ستون ضخامت خط و در برابر همهٔ لایه‌ها درج شده است. می‌توان ضخامت خطوط را هنگام انجام تنظیمات پلات تعیین نمود. لذا از آن‌جا که اغلب نقشه‌کشان حرفه‌ای اتوکد این کار را می‌کنند، این مقدار برای همهٔ لایه‌ها به صورت پیش فرض (Default) قرار گرفته است. اما چنان‌چه بخواهیم این مقدار را برای هر لایه تنظیم نماییم، باید بر عبارت Default کلیک کنیم تا پنجرهٔ Lineweight باز شود.

در این پنجره ضخامت‌ها با واحد میلی‌متر نوشته شده و به راحتی می‌توان آن‌ها را انتخاب کرد.

Plot : این قابلیت تعیین می‌کند که یک لایه در هنگام پلات، بر روی کاغذ چاپ شود یا خیر. اگر بر روی علامت در مقابل هر ردیف از لایه‌ها کلیک کنید به‌صورت درمی‌آید و این به معنای آن است که دیگر اجزای این لایه برای چاپ در نظر گرفته نمی‌شود.

دسترسی سریع به لایه‌ها هنگام کار در صفحهٔ ترسیم

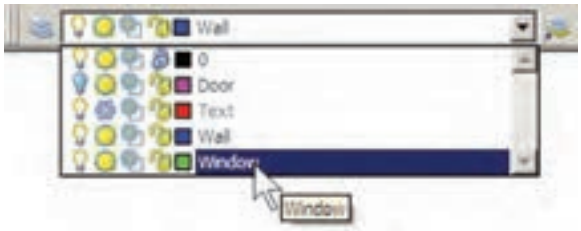

ویژگی‌های مدیریتی لایه‌ها مانند وضعیت، روشن/خاموش، Freeze/Thaw و قفل/ باز را می‌توان از نوار ابزار Layers تغییر داد. مثلاً برای فعال کردن لایهٔ Window کافی است پنجرهٔ کشویی لایه‌ها را در این نوار ابزار باز و بر روی این لایه کلیک کنیم.

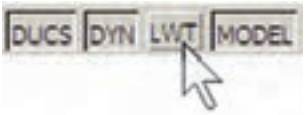

نمایش ضخامت خطوط بر روی نقشه : همان‌طور که متوجه شده‌اید، ضخامت خط‌های تنظیم‌شده در پنجرهٔ مدیریت لایه‌ها در صفحهٔ ترسیم نمایش داده نمی‌شوند. این ضخامت‌ها در هنگام پلات بر روی کاغذ اثر مورد نظر را می‌گذارند. اما شما می‌توانید در صفحهٔ ترسیم نیز همین ضخامت‌ها را بر روی اشکال ایجاد شده در این لایه‌ها مشاهده نمایید. به این منظور کافی است که دکمهٔ LWT را در نوار وضعیت فعال کنید.

۲ــ۳ــ تغییر ویژگی‌های نمایشی اجزای لایه‌ها به صورت خاص

در نظام لایه‌های اتوکد تمامی شکل‌های ترسیم شده در لایه، از ویژگی‌های نمایشی آن لایه تبعیت می‌کنند. این ویژگی‌ها عبارت‌اند از: رنگ، نوع خط، ضخامت خط. اما اگر کاربر بخواهد این ویژگی‌ها را برای یک یا بعضی از اجزای لایه‌ها تغییر دهد، اتوکد این امکان را در نوار ابزار Properties در اختیار او قرار می‌دهد.

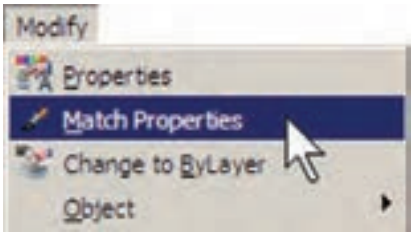

انتقال مشخصات از یک شکل به شکل دیگر : اتوکد فرمانی را در اختیار کاربران قرار می‌دهد تا به واسطهٔ آن بتوان مشخصات یک شکل را به دیگر شکل‌ها منتقل نمود. این فرمان با عنوان Match Properties شناخته شده است و در منوی Modify قرار دارد. هم‌چنین می‌توان آن را با استفاده از دکمهٔ در نوار ابزار Standard اجرا نمود.

پس از اجرای فرمان Match Properties، ابتدا بر روی شکل مبدأ و سپس بر روی همهٔ شکل‌های مقصد کلیک می‌کنیم.

این فرمان، هر چه از مشخصات شکل‌ها را، که قابل تغییر باشد، از شکل مبدأ به شکل مقصد انتقال می‌دهد. مثلاً اگر دو شکل هم لایه نباشند، شکل مقصد به لایهٔ شکل مبدأ وارد می‌شود. هم چنین اگر هر دو از جنس هاشور باشند، الگوی هاشور اول به دومی منتقل می‌شود و چنان‌چه از نوع متن باشند، شیوهٔ متن

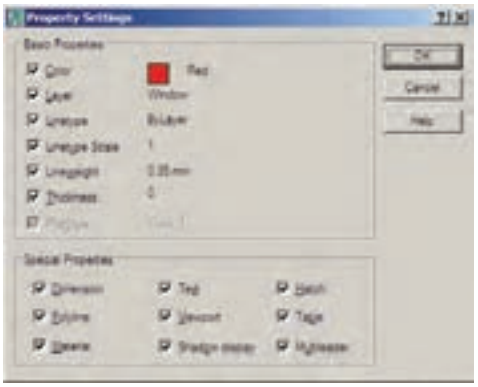

و فونت و سایر مشخصات متنی اولی به دومی منتقل می‌گردد. می‌توان برای اتوکد تعریف نمود که فرمان Match Properties چه ویژگی‌هایی را از شکل اول به شکل‌های بعد منتقل نماید. به این منظور، پس از اجرای فرمان و انتخاب شکل اول، باید حرف S (ابتدای کلمهٔ Settings) را تایپ و Enter نمود یا با کلیک راست ماوس بر روی صفحهٔ ترسیم، گزینهٔ Settings را از پنجرهٔ باز شده انتخاب نمود. بدین ترتیب پنجرهٔ Property Settings باز می‌شود و می‌توان ویژگی‌هایی را، که لازم نیست از یک شکل به شکل دیگر منتقل گردد، غیرفعال نمود.

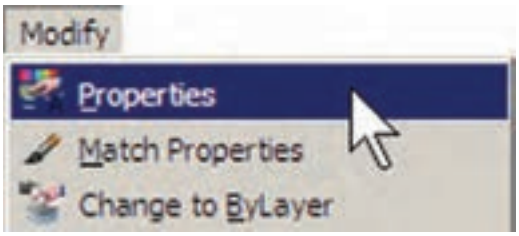

مشاهدهٔ مشخصات شکل : به‌طور کلی می‌توان همهٔ مشخصات یک شکل را در اتوکد مشاهده نمود و موارد قابل تغییر را به صورت انحصاری تغییر داد. برای نمایش مشخصات هر شکل، ابتدا آن را انتخاب می‌نماییم. سپس از منوی Modify فرمان Properties را اجرا می‌کنیم و یا از دکمهٔ در نوار ابزار Standard استفاده می‌کنیم و یا آن که از دکمه‌های کمکی Ctrl+1 کمک می‌گیریم.

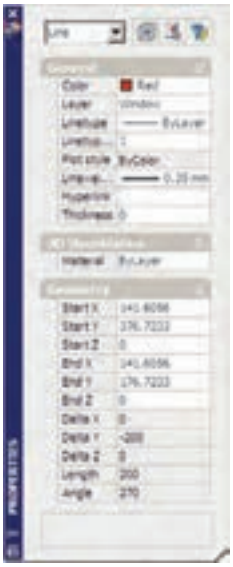

با اجرای فرمان Properties پنجرهٔ آن باز می‌شود و مشخصات شکل انتخاب شده را به نمایش می‌گذارد.

مثلاً با انتخاب یکی از خط‌های ترسیم شده و اجرای Properties، پنجرهٔ مذکور به صورت فوق باز می‌شود. ملاحظه می‌کنید که در بخش General مشخصاتی هم‌چون لایه، رنگ، نوع خط، ضخامت خط و ... به نمایش درآمده است که همگی در همین‌جا قابل تغییر هستند. یکی از این مشخصات که برای خطوطِ دارای نوع خط غیر از ممتد (مثلاً خط‌چین) کاربرد دارد Linetype scale است. این ویژگی مقیاس قطعات خط‌چین را تنظیم می‌کند؛ بنابراین، زمانی که خط‌چین درشت باشد این عدد را کوچک و زمانی که خط‌چین ریز است آن را بزرگ می‌کنیم.

در بخش 3D Visualization مشخصهٔ مصالح آن وجود دارد، که مربوط به بحث سه‌بعدی سازی اتوکد است و از مقولهٔ این کتاب خارج است. در بخش Geometry مشخصات ترسیمی خط، مانند مختصات ابتدا و انتهای آن، طول خط و زاویهٔ آن به نمایش درآمده‌اند.

۳ــ۳ــ ساخت بلوک‌ها

بلوک‌ها یکی از روش‌های متداول استفاده از شکل‌های تکراری در اتوکد هستند. در بسیاری مواقع، یک شکل در نقشهٔ اتوکد بارها تکرار می‌شود و از آن‌جا که در موارد مختلف با

اندازه‌ها یا زوایای متفاوتی در نقشه قرار می‌گیرد، نمی‌توان تنها با اجرای فرمان Copy آن را در مکان‌های مورد نیاز استفاده نمود.

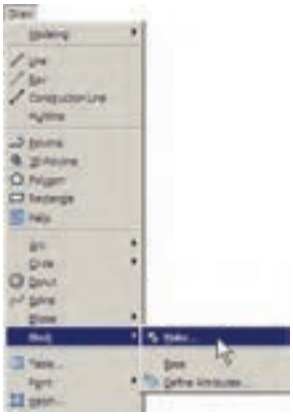

برای ساخت بلوک، از منوی Draw فرمان Block گزینهٔ Make... را اجرا می‌کنیم. این فرمان را می‌توان با استفاده از دکمهٔ در نوار ابزار Draw نیز به کار گرفت.

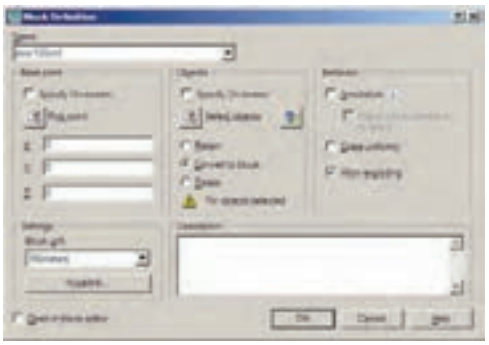

پنجرهٔ Block Definition باز می‌شود. در این پنجره ابتدا نام بلوکی را که می‌خواهیم ایجاد کنیم در کادر Name تایپ می‌کنیم.

در بخش Base Point نقطهٔ مبنای قرارگیری بلوک تعیین می‌شود. این نقطه مکان شروع قرارگیری بلوک در نقاط دیگر صفحهٔ ترسیم را تعیین می‌نماید. بر دکمهٔ در کنار عبارت Pick Point کلیک کنید. پنجره موقتاً ناپدید می‌شود. بر نقطهٔ مورد نظر کلیک کنید.

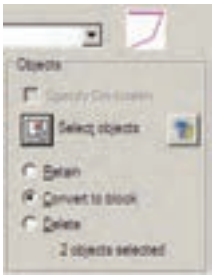

پنجرهٔ ساخت بلوک دوباره ظاهر می‌شود. در بخش Objects شکل‌هایی که متعلق به این بلوک هستند تعیین می‌شوند. بر روی دکمهٔ ، کنار عبارت Select Objects، کلیک کنید تا پنجرهٔ بلوک ناپدید شود. آن‌گاه شکل‌های مربوط را انتخاب کنید و Enter را بزنید تا پنجره مجدداً ظاهر گردد.

در بالای این بخش نیز پیش نمایش کوچکی از درِ مورد نظر نشان داده شده است. در این‌جا سه گزینهٔ انتخابی وجود دارد. این سه گزینه تعیین می‌کنند که، پس از خروج از پنجره و ساخت بلوک، این دو شکل انتخاب شده چه تغییری داشته باشند.

Retain : با انتخاب این گزینه شکل انتخاب شده به همین صورت در صفحهٔ ترسیم باقی خواهد ماند و تغییری نمی‌کند.

Convert to block : این گزینه شکل انتخاب شده را به یک بلوک تبدیل می‌کند.

Delete : با این گزینه شکل انتخاب شده حذف می‌گردد.

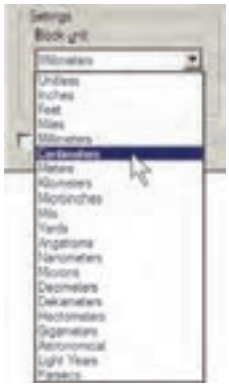

گزینهٔ Retain را انتخاب کنید تا، پس از ساخت بلوک، شکل‌های فعلی به صورت تغییر نکرده باقی بمانند. در پنجرهٔ کشویی Block unit واحد اندازه‌گیری بلوک را تعیین می‌کنیم، که در این جا لازم است آن را بر روی Centimeters تنظیم نماییم.

در بخش Description نیز می‌توانید توضیح دل‌خواهی برای بلوکی، که در حال ساختن آن هستید، تایپ کنید. در پایان دکمهٔ OK را بزنید تا بلوک موردنظر از این در ساخته شود.

اکنون که واحد اندازه گیری بلوک را بر روی سانتی‌متر تنظیم کردید، برای هماهنگی این بلوک با نقشهٔ موجود، باید واحد

اندازه‌گیری فایل را نیز بر روی سانتی متر قرار دهید. بنابراین، همان‌گونه که در قبل آموختید، با استفاده از فرمان... Units از منوی Format به این کار اقدام کنید.

تمرین ۱ : پلان یک سینک ظرف‌شویی یا کاسه روشویی را ترسیم کرده و به بلوک تبدیل کنید.

فراخوانی بلوک‌ها در صفحهٔ ترسیم

اکنون لازم است تا از بلوک ساخته شده در بخش های دیگر نقشه استفاده کنیم. به منظور فراخوانی بلوک از منوی Insert فرمان ...Block را اجرا می‌کنیم یا دکمهٔ را از نوار ابزار Draw به کار می‌گیریم.

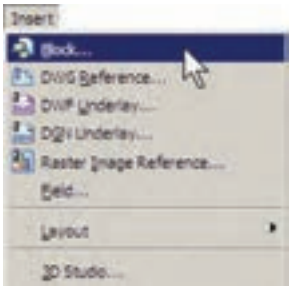

پنجرهٔ Insert به صورت زیر باز می‌شود.

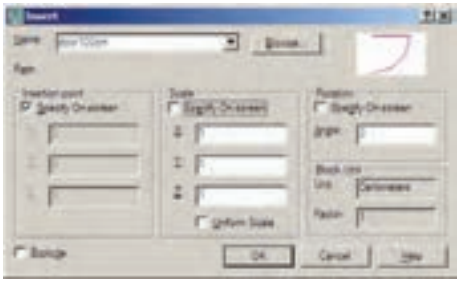

در کادر Name نام بلوک جدیدی که ساخته‌ایم مشاهده می‌شود. اگر پنجرهٔ کشویی آن را باز کنید نام هیچ بلوک دیگری دیده نمی‌شود. زمانی که چندین بلوک را در یک فایل اتوکد ساخته باشیم، در این پنجره فهرستی کامل از آن‌ها نشان داده می‌شود تا به هرکدام نیاز داریم آن را فراخوانی کنیم. این پنجره سه مشخصهٔ اصلی بلوک را برای جای‌گذاری در صفحهٔ ترسیم از کاربر می‌پرسد :

Insertion Point : این مکان نقطه‌ای است که باید نقطهٔ مبنای بلوک ــ که هنگام ساخت آن را تعیین کردیم ــ در آن مختصات قرار گیرد.

Scale : در این بخش مقیاس قرارگیری بلوک بر صفحهٔ ترسیم تعیین می‌شود. اگر این مقدار 1 وارد شود بلوک، بدون هیچ تغییر اندازه‌ای، در صفحه قرار می‌گیرد.

Rotation : این عدد زاویهٔ چرخش بلوک را روی صفحهٔ ترسیم تنظیم می‌کند، که چنان‌چه صفر وارد شود، بلوک با همان زاویه‌ای که ساخته شده است، روی صفحه قرار می‌گیرد.

در هر سه بخش فوق، گزینه‌ای با نام Specify On – screen وجود دارد که اگر فعال باشد، این مقدار بر روی صفحهٔ ترسیم و هنگام ناپدید شدن این پنجره از کاربر پرسیده می شود؛ در غیر این صورت هرگاه گزینهٔ مذکور فعال نشود، مقادیر مربوط به آن بخش در همین پنجره وارد می شود. با نگاهی به این پنجره مشاهده می کنید که به صورت پیش فرض تنها Insertion point، یعنی مختصات قرارگیری بر روی صفحهٔ ترسیم، تعیین می‌شود.

اکنون، OK را می‌زنیم. ملاحظه می کنید که با ناپدید شدن پنجرهٔ Insert بلوک در نقطهٔ مبنا به نشانگر ماوس می‌چسبد و به همراه حرکت ماوس جابه جا می‌شود. ماوس را به مکان موردنظرتان ببرید و کلیک کنید.

توجه داشته باشید که همیشه شکل های مربوط به یک بلوک به همدیگر متصل می‌شود و در واقع یک بلوک با تمام اجزایش یک شکل واحد محسوب می‌شود و نمی‌توان در فرمان‌های ویرایشی یکی از اجزای متعلق به بلوک را به تنهایی انتخاب نمود. اما فعال‌شدن گزینهٔ Explode در انتهای پنجرهٔ Insert موجب می‌شود که هنگام قراردادن بلوک فراخوانی شده در صفحهٔ ترسیم، اجزای آن از یکدیگر جدا شوند.

تمرین ۲ : چند پلان سینک یا روشویی را که در تمرین قبل به بلوک تبدیل کرده‌اید با مقیاس‌های گوناگون و زوایای مختلف انتخابی در صفحه فراخوانی کنید.

انتقال بلوک به دیگر فایل‌ها : بلوک‌هایی که در یک فایل ساخته می‌شوند و مورد استفاده قرار می‌گیرند، به همراه آن فایل ذخیره می‌شوند و هرگاه آن فایل دوباره در اتوکد باز شود، باز هم می‌توان از آن بلوک‌ها استفاده نمود. اما اگر این فایل را ببندیم و فایل جدیدی را برای ترسیم نقشه باز کنیم دیگر آن بلوک‌ها در فایل جدید وجود ندارند. برای این که بتوان بلوک ساخته شده

را در دیگر فایل‌ها نیز به کار گرفت، اتوکد فرمانی را در اختیار کاربران قرار می‌دهد.

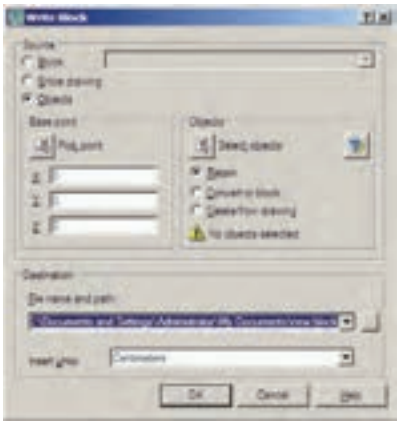

اتوکد فرمانی با عنوان Write Block طراحی نموده است، که می‌تواند یک بلوک را به یک «فایل بلوک» تبدیل نماید. به منظور اجرای این فرمان باید در خط فرمان عبارت wblock یا مختصر آن w را تایپ کنید و Enter را بزنید. پنجرهٔ Write Block باز می‌شود.

پنجرهٔ فوق امکان تبدیل هر بخش از نقشه را به صورت «فایل بلوک» دارد. در بخش Source اگر گزینهٔ Block انتخاب شود یک بلوک ساخته شده را به فایل تبدیل می‌کند. چنان‌چه Entire drawing انتخاب شود همهٔ نقشهٔ ترسیمی به صورت فایل بلوک ذخیره می‌گردد. اگر Objects را انتخاب نماییم، همانند روش ساخت بلوک (Make Block)، می‌توان تعدادی از شکل‌های موجود را به همراه نقطهٔ مبنا (Base point) انتخاب نمود و ملاحظه می‌کنید که دو بخش Objects و Base point تنها در حالتی که گزینهٔ Objects در زیر مجموعهٔ Source فعال باشد، روشن‌اند.

در بخش Destination از این پنجره باید مسیر و نام ذخیره‌سازی فایل بلوک را در کامپیوترتان تعیین نمایید. همان‌گونه که ملاحظه می‌کنید، این مسیر به طور پیش فرض در My Document از حافظهٔ ویندوز انتخاب شده و نام فایل نیز با همان نام تعیین گردیده است. اگر خواستیم مسیر و یا نام ذخیره‌سازی فایل را تغییر دهیم باید بر روی دکمهٔ... در کنار آن کلیک کنیم.

با دکمهٔ OK از فرمان خارج شوید. اکنون فایل بلوک ساخته شده است.

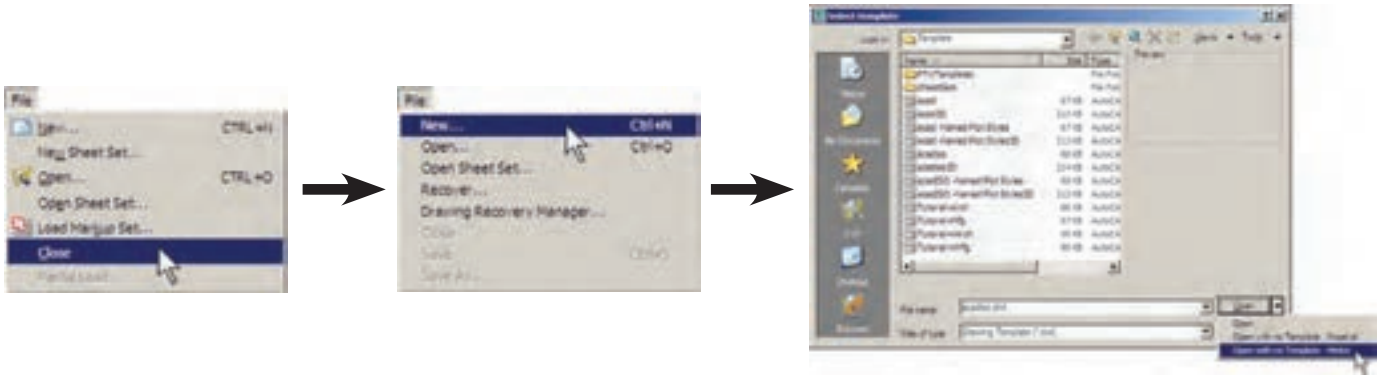

حالا، فایل قبلی را ببندید و فایل جدیدی باز کنید. برای بستن فایل جاری می‌توانید از منوی File فرمان Close را اجرا نمایید و سپس از منوی File فرمان New را کلیک کنید تا یک فایل جدید باز شود.

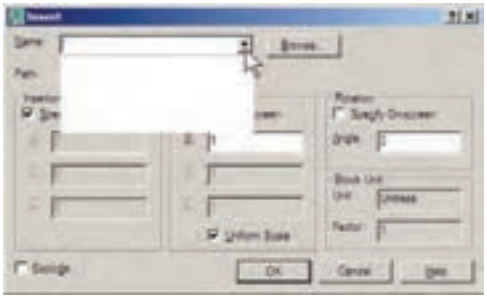

اکنون، در فایل جدید از منوی Insert فرمان ...Block را اجرا کنید. در پنجرهٔ باز شده خواهید دید که نام بلوک قبلی در پنجرهٔ کشویی فهرست بلوک‌ها وجود ندارد. این به دلیل آن است که فایل جدیدی را باز کرده‌ایم.

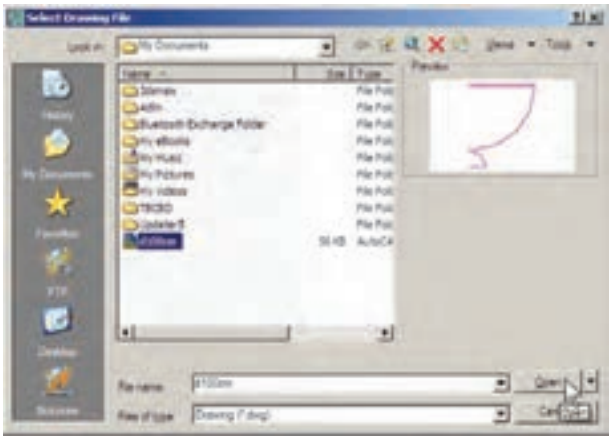

اکنون برای وارد کردن فایل بلوک ساخته شده روی دکمهٔ ...Browse کلیک کنید. پنجرهٔ Select Drawing File باز می‌شود. به مسیر ذخیره‌سازی فایل بلوک ــ که در Write Block ایجاد نمودید ــ بروید و فایل بلوک را انتخاب کنید و دکمهٔ Open را بزنید.

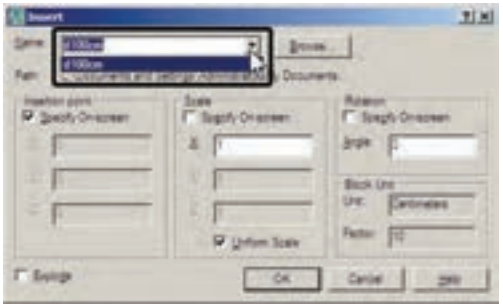

اکنون، محتوای فایل بلوک، به عنوان یک بلوک عادی، وارد این فایل می‌شود. از این پس روش فراخوانی بلوک، همانند قبل است و با تنظیم مکان قرارگیری، مقیاس و دوران، بلوک مورد نظر را در فایل جدید قرار می‌دهیم. ضمناً با ورود فایل بلوک به این فایل جدید، بلوک موردنظر در حافظهٔ آن قرار می‌گیرد و از این پس می‌توان آن را از لیست بلوک‌های موجود در فایل فراخوانی نمود.

استفاده از فایل‌های بلوک آماده : مشاهده نمودید که اگر یک کاربر حرفه‌ای اتوکد بتواند تعداد زیادی از بلوک‌های مورد نیاز در اتوکد را بسازد و به صورت فایل بلوک ذخیره کند، در تمامی نقشه‌ها امکان استفاده از این بلوک‌ها را خواهد داشت. چنین عملیاتی را بسیاری از مهندسین مشاور یا دفاتر فنی مهندسی انجام داده‌اند و بعضاً آن را در بازار منتشر نموده‌اند و شما می‌توانید با تهیهٔ آن، به مجموعه‌ای غنی از انواع بلوک‌های کاربردی اتوکد، دسترسی پیدا کنید.

شرکت سازندهٔ اتوکد نیز در نگارش‌های اخیر، کلکسیون کوچکی از انواع بلوک‌های نقشه‌های معماری، عمران، مکانیک، برق و ... تهیه نموده و درون نرم‌افزار قرار داده است، تا کاربران بتوانند از این مجموعه در فایل‌های خود استفاده نمایند.

برای استفاده از این بلوک‌ها ابتدا فایل نقشهٔ قبلی را باز کنید. در پنجرهٔ مدیریت لایه‌ها یک لایهٔ جدید با عنوان Blocks ایجاد کنید و رنگ دل‌خواهی برای آن انتخاب نمایید. سپس آن لایه را به صورت جاری درآورید.

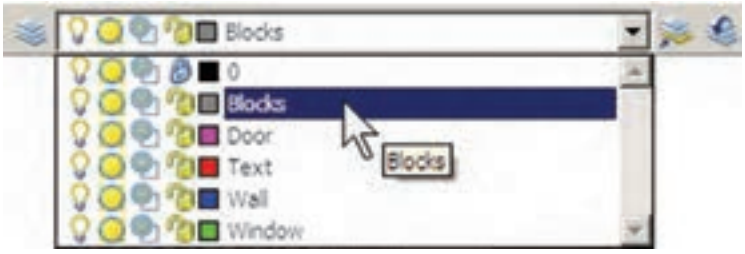

از منوی Tools فرمان Palettes را اجرا و گزینهٔ DesignCenter را کلیک نمایید.

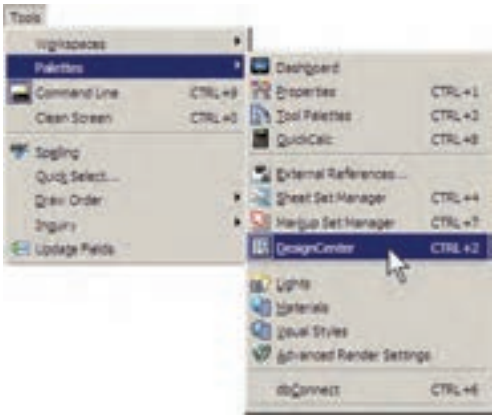

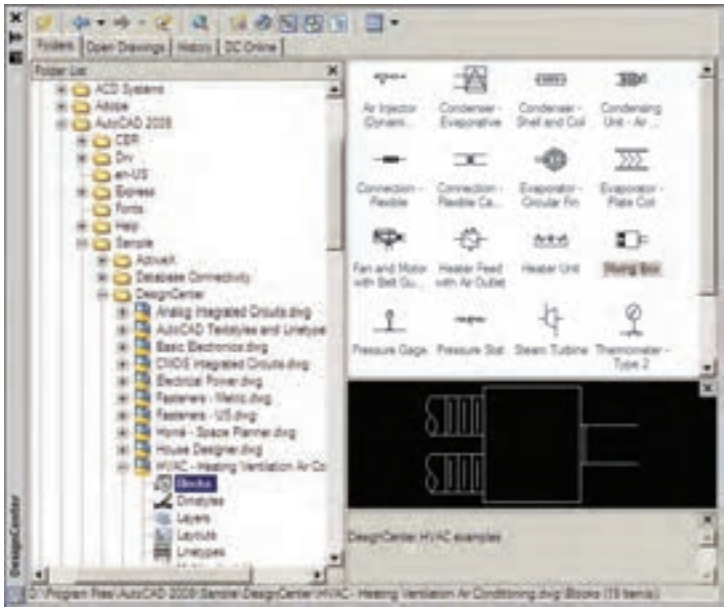

پنجرهٔ باز شده فهرستی از امکانات طراحی اتوکد را در اختیار شما قرار می‌دهد. از مسیر نصب اتوکد، مطابق تصویر زیر، مسیر بلوک‌های متریک را پیدا کنید.

فهرستی از بلوک‌های تأسیساتی سمت راست این پنجره به نمایش درمی‌آید. بر یک بلوک دوبار کلیک کنید تا پنجرهٔ Insert Block باز شود و پس از انجام تنظیمات، این بلوک را در صفحه ترسیم خود قرار دهید.

اگر پنجرهٔ Design Center مزاحم کار شما در محیط اتوکد است می‌توانید بر نوار آبی سمت چپ آن کلیک نمایید و آن را به سمت چپ یا راست صفحه هدایت کنید تا مانند نوارابزارهای دیگر در کنار صفحهٔ ترسیم قرار گیرد. برای بستن این پنجره نیز از علامت در گوشهٔ آن استفاده می‌کنید.

۴ــ۳ــ به کارگیری گروه‌ها

امکان دیگری به نام گروه‌سازی در اتوکد وجود دارد که نسبتاً ساده‌تر از قابلیت بلوک‌سازی است، اما فاقد همهٔ ویژگی‌های بلوک‌هاست و قابلیت انتقال به دیگر فایل‌ها را نیز ندارد. وقتی مجموعه‌ای از اشکال محیط اتوکد تبدیل به گروه می‌شوند، می‌توان همه را با هم انتخاب کرد و عملیات ویرایشی مانند کپی را برای همگی اجرا نمود. هر زمان که یک گروه را تغییر دهیم این تغییر از این به بعد اِعمال می‌شود و در گروه‌های قبلی این تغییر مشاهده نمی‌گردد.

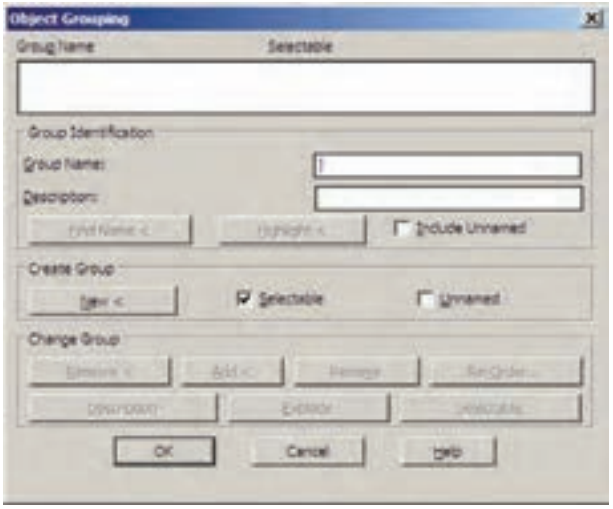

در خط فرمان عبارت group یا مخفف آن حرف g را تایپ کنید و Enter را بزنید تا پنجرهٔ Object Grouping باز شود.

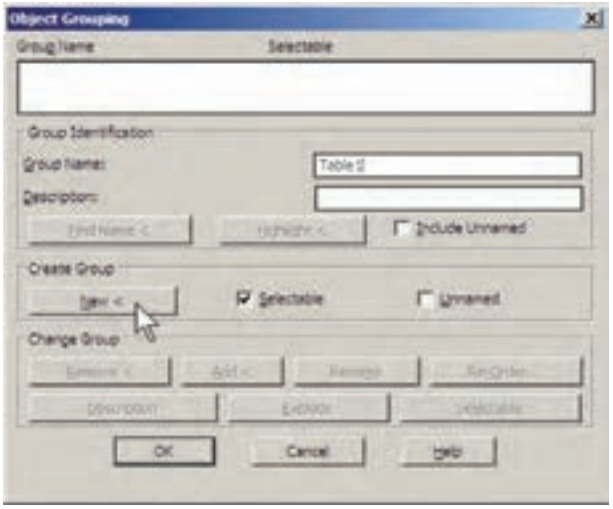

در حال حاضر در این پنجره هیچ گروهی ساخته نشده است. برای ساخت گروه جدید ابتدا نام گروه را در کادر Group Name تایپ می‌کنیم و دکمهٔ New< را می‌زنیم.

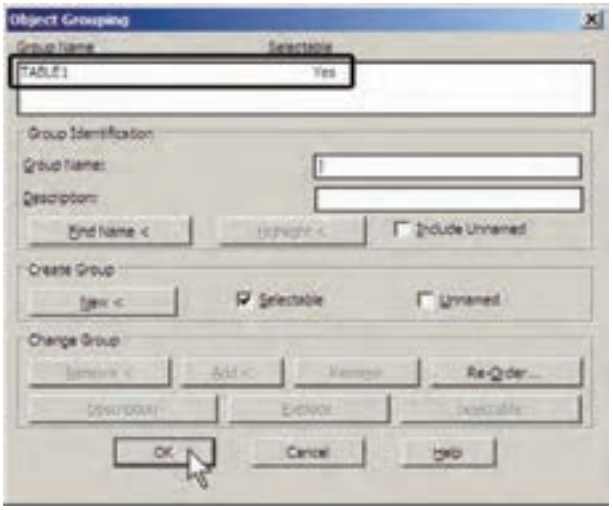

با زدن دکمهٔ New< پنجره موقتاً ناپدید می‌شود و شما باید اشکالی را که متعلق به این گروه جدید هستند انتخاب نمایید. پس مجموعهٔ موردنظر را انتخاب کنید و Enter را بزنید تا دوباره به پنجرهٔ گروه بازگردید. ملاحظه می‌کنید که این گروه در فهرست نام گروه‌ها ایجاد شده و در ستون Selectable در برابر آن عبارت Yes آمده است. این به آن معناست که کلیهٔ اجزای این گروه در عملیات ویرایشی با هم انتخاب خواهند شد. اکنون دکمهٔ OK را بزنید تا از پنجرهٔ فوق خارج شوید.

اکنون فرض کنید می‌خواهیم از این گروه یک کپی تهیه کنیم. فرمان کپی را اجرا نمایید و بر روی یکی از اجزای این گروه کلیک کنید. همهٔ اجزای گروه با هم انتخاب می‌شوند. آن را به مکان دوم ببرید و فرمان را پایان دهید.

پرسش و تمرین

۱ــ ویژگی Status در تنظیم لایه‌ها چه اهمیتی دارد و به چند روش می‌توان آن را تغییر داد؟

۲ــ تفاوت ویژگی On/Off و Freeze/Thaw در لایه‌های اتوکد چیست؟

۳ــ چه مواقعی لایه را قفل می‌کنیم؟

۴ــ نوع خط‌های جدید را چگونه در اتوکد بارگذاری می‌کنیم؟

۵ــ فرمان Match Properties چگونه کار می‌کند؟

۶ــ گزینهٔ Linetype scale در مشخصات شکل‌ها چه وظیفه‌ای دارد؟

۷ــ انتخاب نقطهٔ مبنا (Base point) در ساخت بلوک‌ها چه اهمیتی دارد؟

۸ــ مزیت صدور فایل‌های بلوک به دیگر فایل‌های اتوکد چیست؟

۹ــ گروه‌ها و بلوک‌ها چه تفاوتی با یک‌دیگر دارند؟

۵ــ۳ــ اندازه‌گذاری نقشه‌ها در اتوکد

یکی از آخرین مراحل نقشه‌کشی، مشخص کردن و نمایش اندازه‌ها بر روی نقشهٔ ترسیم شده است. هرچند نقشه‌کشان، نقشه‌های خود را با مقیاس مشخصی ترسیم می‌کنند اما قرار دادن همهٔ اندازه‌های مورد نیاز بر روی نقشه، کمک شایان توجهی خواهد بود به مجریان و ناظران و همهٔ کسانی که در آینده از آن نقشه استفاده می‌نمایند. خوانایی و درک یک نقشه وابستگی زیادی به کامل بودن اندازه‌های نمایش داده شده دارد. در اتوکد امکانات مفصلی برای اندازه‌گذاری نقشه‌ها فراهم شده، که در نگارش‌های اخیر آن بسیار توسعه یافته است.

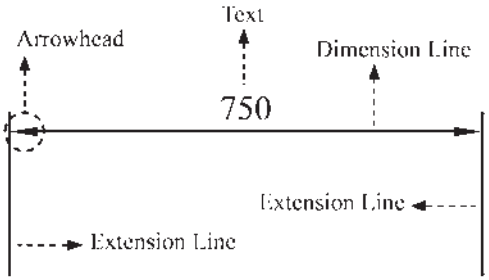

مفهوم اندازه و اجزای اندازه‌گذاری : وقتی در اتوکد اندازه‌گذاری بر روی یک فاصله صورت می‌گیرد، شکل جدیدی ترسیم می‌شود که مقدار عددی آن فاصله در آن نمایش داده می‌شود. به این شکل جدید «اندازه» (Dimension) اطلاق می‌گردد. یک «اندازه» شامل بخش‌های زیر است :

۱ــ متن یا Text ، که عدد اندازه را نشان می‌دهد.

۲ــ خط اندازه یا Dimension Line ، که عدد اندازه روی آن نوشته شده و فاصلهٔ ابتدا تا انتهای آن در واقع همان طول اندازه‌گذاری شده است. بعضی اوقات این خط در دو قطعه و در طرفین متن قرار می‌گیرد.

۳ ــ خط‌های اتصال یا Extension Line ، که فاصلهٔ اندازه‌گذاری شده را به خط اندازه و متن آن وصل می‌کنند. معمولاً این خطوط نیز دو قطعه هستند.

۴ــ پیکان‌ها (Arrowheads)، که اتصال دهندهٔ خط‌های اندازه به خط‌های اتصال‌اند و هرچند نام آن‌ها پیکان قرار داده شده اما می‌توانند با علامت‌های دیگری هم‌چون نقطه، تیک، دایره و ... نیز نمایش داده شوند.

۶ــ۳ــ تعریف شیوهٔ اندازه‌گذاری و تنظیمات آن

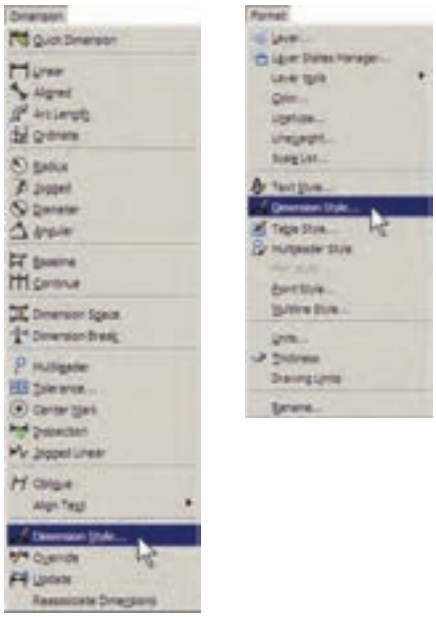

در آغاز عملیات اندازه‌گذاری، همیشه یک شیوهٔ اندازه‌گذاری (Dimension Style) تعریف می‌شود. همان‌گونه که در فصل پنجم ملاحظه نمودید، تعریف شیوه برای نگارش متن‌ها نیز در اتوکد وجود دارد (Text Style) . مزیت استفاده از شیوه (Style) در ترسیم یا ایجاد شکل‌ها این کمک را به کاربران می‌کند که هماهنگی و نظم مشخصی در همهٔ شکل‌ها به‌وجود آید و هر زمان که به اعمال تغییری در آن شیوه نیاز بود، آن تغییر به‌صورت خودکار به همهٔ اشکالی که مطابق آن شیوه ایجاد شده‌اند، نیز اعمال گردد. برای ایجاد یا تغییر شیوه‌های اندازه‌گذاری از منوی Format یا منوی Dimension فرمان Dimension Style را اجرا می‌کنیم.

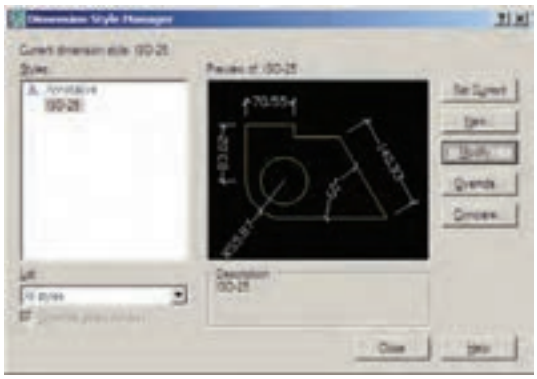

با اجرای این فرمان پنجرهٔ Dimension Style Manager باز می‌شود. در این پنجره، کادر Styles فهرستی از شیوه‌های اندازه‌گذاری موجود در فایل را نمایش می‌دهد. اگر برای اولین بار این پنجره باز شود تنها یک شیوه ISO–25 در آن مشاهده خواهد شد (ممکن است در برخی فایل‌ها یا نگارش‌های اتوکد این شیوه با نام Standard نشان داده شود). این بدان معنی است که چنان‌چه کاربر بدون تعیین شیوهٔ اندازه‌گذاری، شروع به اندازه‌گذاری نقشه کند، آن اندازه‌ها از شیوهٔ موجود یعنی ISO–25 تبعیت خواهد کرد.

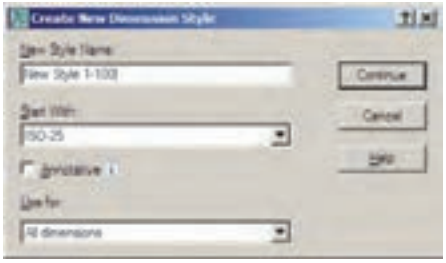

برای ایجاد یک شیوهٔ جدید از دکمهٔ ...New استفاده می‌شود. با زدن این دکمه پنجرهٔ Create New Dimension Style باز می‌شود. در کادر New Style Name نام شیوهٔ جدید را تایپ می‌کنیم. پنجرهٔ کشویی Start With برای انتخاب مبنای اولیهٔ این شیوه، براساس یکی از شیوه‌های موجود است. این بخش در شرایطی مورد استفاده قرار می‌گیرد که بخواهید شیوه‌ای جدید، مشابه یکی از شیوه‌های قبلی، اما با تغییرات اندک نسبت به آن ایجاد نمایید. بنابراین، با انتخاب نام آن شیوه در این کادر، کلیهٔ تنظیمات آن به عنوان شروع کار به این شیوهٔ جدید منتقل می‌شود تا با تغییر آن‌ها، شیوهٔ جدید را اصلاح نمایید. درحال حاضر ما تنها یک انتخاب در پیش‌رو داریم و آن شیوهٔ ISO-25 است که تنها شیوهٔ موجود است. در پنجرهٔ کشویی Use for برای اتوکد تعیین می‌کنیم که این شیوهٔ جدید برای کدام یک از انواع اندازه‌گذاری مورد استفاده قرار بگیرد. دربارهٔ انواع اندازه‌گذاری در ادامهٔ این فصل صحبت خواهد شد. هرگاه این بخش بر روی All dimensions تنظیم گردد، شیوهٔ جدید برای ایجاد همهٔ انواع اندازه‌گذاری‌ها کاربردی خواهد بود.

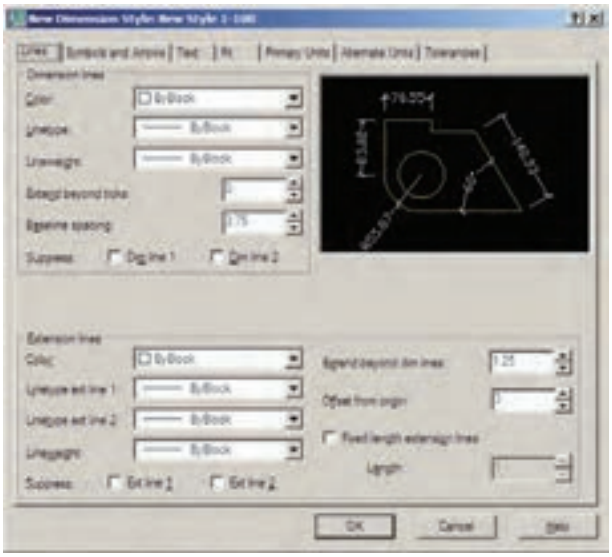

پس از تکمیل این قسمت‌ها دکمهٔ Continue را می‌زنیم تا به پنجرهٔ تنظیمات اندازه‌گذاری برویم. آن‌گاه پنجرهٔ New Dimension Style باز می‌شود. با اعمال هرگونه تغییرات در ویژگی‌های شیوهٔ جدید، کلیهٔ مشخصات اندازه‌گذاری‌هایی که از این پس مطابق این شیوه ایجاد می‌گردند، سفارشی خواهد شد.

بخش‌های مختلف پنجرهٔ تنظیمات در زبانه‌های فوقانی آن قابل دسترسی هستند. این بخش‌ها به شرح زیرند :

۱ــ خطوط مربوط به اندازه‌گذاری (Lines) : در بخش Lines تنظیم‌های مربوط به خطوط اندازه (Dimension Lines) و خطوط اتصال (Extension Lines) تعریف می‌شوند.

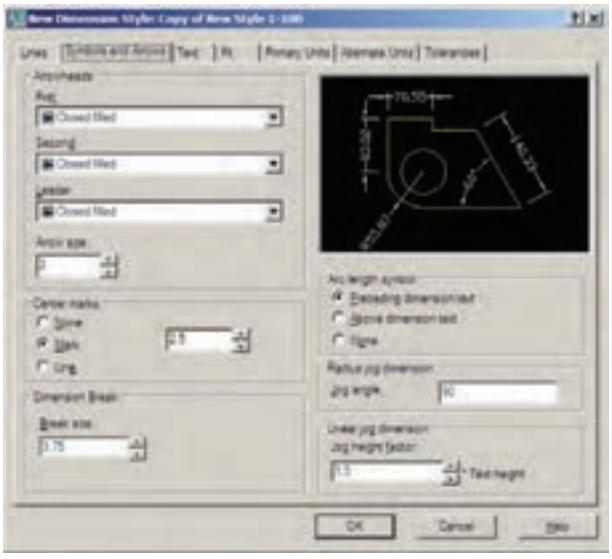

۲ــ نشانه‌ها و پیکان‌ها (Symbols and Arrows) : مهم‌ترین تنظیمی که در بخش نشانه‌ها و پیکان‌ها اعمال می‌شود تعیین شکل و اندازهٔ پیکان‌های دوسر خطوط اندازه است. در کادر Arrowheads در دو پنجرهٔ کشویی First و Second می‌توان برای هریک از دو پیکان، یک نشانه مشخص نمود.

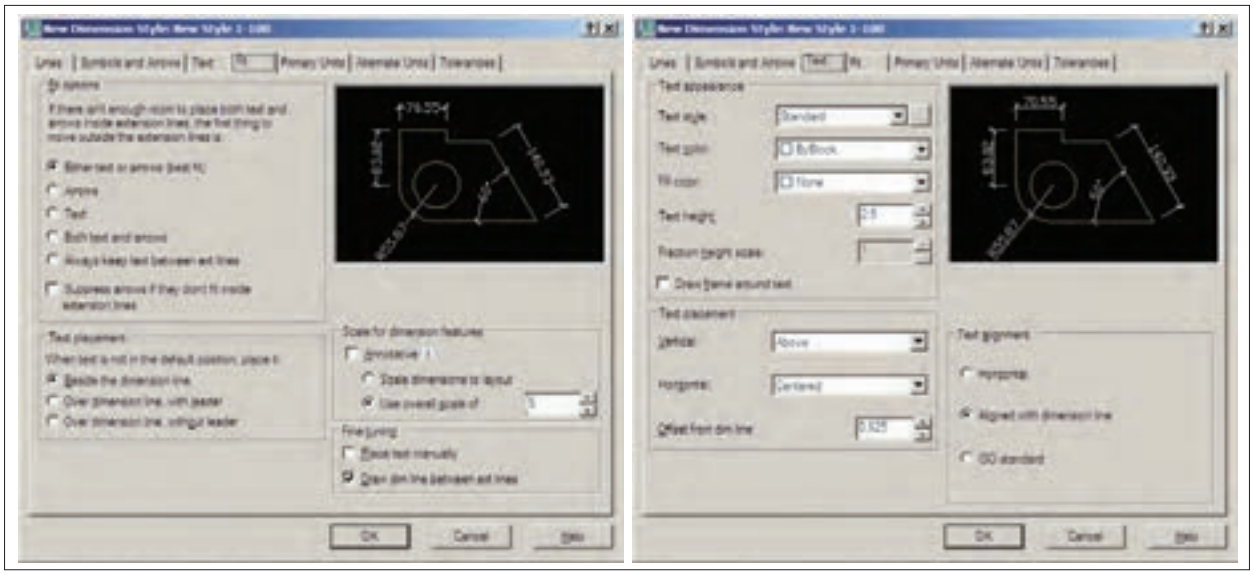

۳ــ متن اندازه‌گذاری (Text) : در تنظیمات متن می‌توان مشخصات تعیین شده برای یک شیوهٔ متن (Text Style) را به شیوهٔ اندازه‌گذاری منتقل نمود.

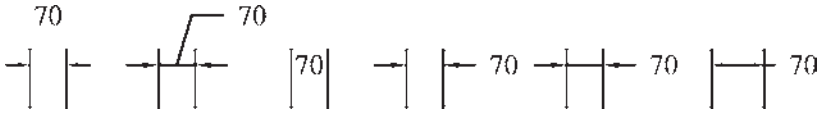

۴ــ جای‌گیری صحیح اجزای اندازه (Fit) : مهم‌ترین وظیفهٔ این حوزه، در شرایطی که محدودیت مکانی وجود دارد، تعیین وضعیت قرارگیری اجزای اندازه‌گذاری است. زمانی که اندازه‌گذاری بر روی یک فاصلهٔ کوچک اعمال می‌شود، معمولاً قرارگیری هر دو بخش متن اندازه و پیکان‌های دوسر خط اندازه میان دو خط اتصال امکان ندارد. در این حال روش‌های مختلفی برای حل این مشکل وجود دارد و هریک از نقشه‌کشان یکی از آن‌ها را برای خود انتخاب می‌کنند و برخی از آن‌ها در شکل زیر دیده می‌شود.

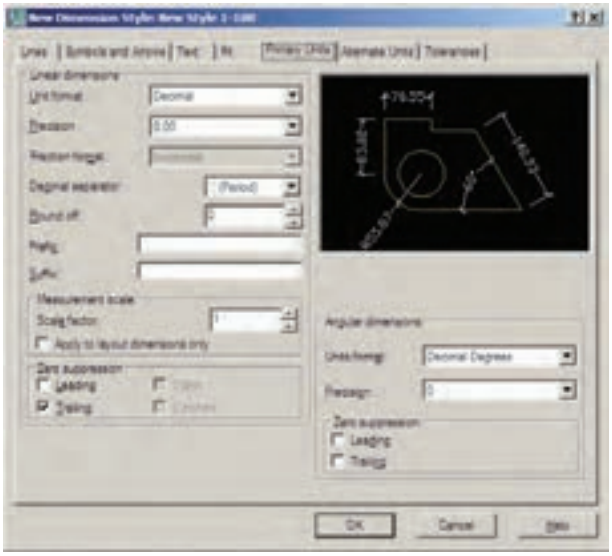

۵ــ واحدهای اصلی اندازه (Primary Units) : در این بخش تعیین می‌کنید که در شیوهٔ اندازه‌گذاری حاضر، اندازه‌های درج شده با چه واحدی مشخص شوند. واحدهای اندازه‌های طولی و سایر تنظیمات مربوطه در کادر Linear dimensions و واحدهای اندازه‌های زاویه‌ای و تنظیماتشان در کادر Angular dimensions تعیین می‌گردند.

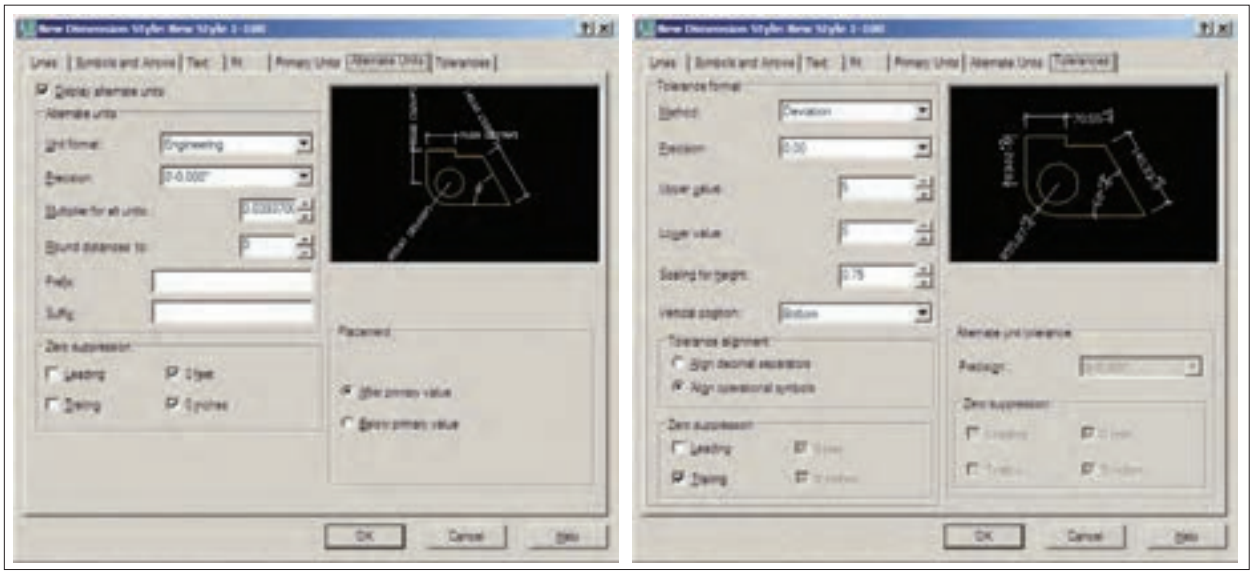

۶ــ واحدهای معادل (Alternate Units) : می‌دانیم همهٔ اعداد می‌توانند معادل‌هایی در واحدهای دیگر داشته باشند. مثلاً ۲/۵ سانتی‌متر در واحد ده‌دهی معادل یک اینچ در واحد مهندسی است. بنابراین، اتوکد این امکان را فراهم کرده است که هنگام درج اندازه‌ها بر روی شکل‌ها، طول اندازه‌گذاری شده با دو واحد نشان داده شود.

۷ــ اختلاف اندازه‌گیری (Tolerance) : بعضی اوقات در اندازه‌گیری مشخصات یک محصول اختلافی وجود دارد یا آن که دقت‌های اندازه‌گیری متفاوت است. بنابراین، به‌منظور جلوگیری از اشتباه و یا جلب توجه مخاطبان به احتمال وجود اختلاف در اندازه‌گیری، آن اختلاف را در اندازهٔ ثبت شده درج می‌کنند. این امکانات کم‌تر در نقشه‌کشی مورد استفاده قرار می‌گیرد و بعضاً در نقشه‌کشی قطعات صنعتی و در رشتهٔ مکانیک کاربرد دارد.

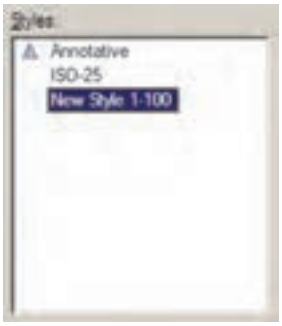

با پایان یافتن تنظیمات مربوط به شیوهٔ اندازه‌گذاری می‌توانید دکمهٔ OK را بزنید و به پنجرهٔ اولیهٔ Dimension Style Manager بازگردید. اکنون ملاحظه می‌کنید که شیوهٔ جدید اندازه‌گذاری‌ای که تعریف کرده‌اید، در ستون Style اضافه شده است.

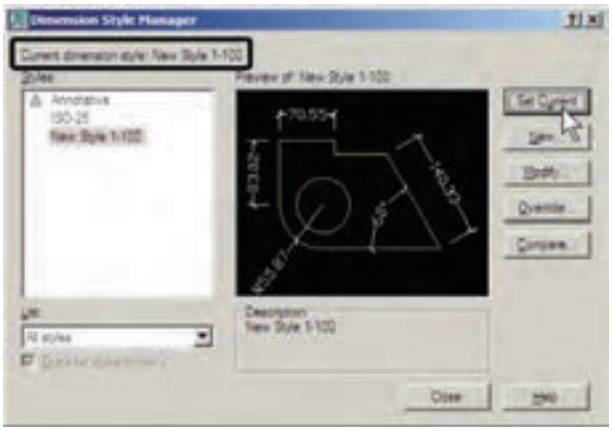

برای آن که از این پس با این شیوه بر روی شکل‌ها اندازه‌گذاری کنیم باید آن را به صورت جاری درآوریم (همان‌گونه که یک لایه را به صورت جاری درآوردیم). به این منظور بر روی نام شیوهٔ جدید کلیک می‌کنیم و دکمهٔ Set Current را می‌زنیم تا در مقابل عبارت : Current dimension style نام این شیوه به نمایش درآید.

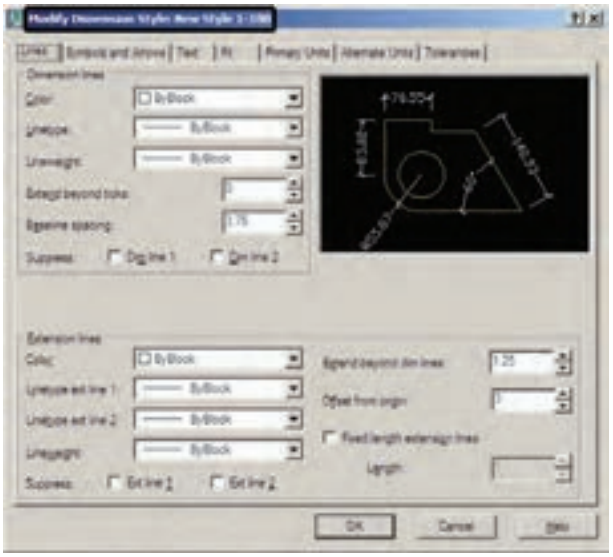

هر زمان که خواستید تغییراتی در تنظیمات مربوط به یک شیوهٔ اندازه‌گذاری اعمال کنید، به همین پنجره بیایید و با انتخاب نام آن شیوه بر روی دکمهٔ ... Modify کلیک کنید تا پنجرهٔ هفت قسمتی تنظیمات، که توضیح داده شد، باز شود و امکان این تغییرات را برای شما فراهم نماید.

۷ــ۳ــ روش‌های اندازه‌گذاری شکل‌ها

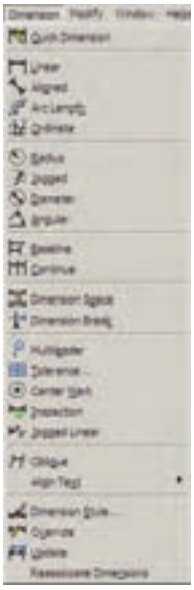

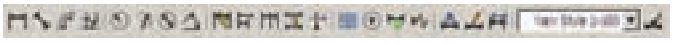

پس از تنظیم شیوهٔ اندازه‌گذاری و فعال کردن آن به صورت شیوهٔ جاری، می‌توانیم از روش‌های گوناگونی، که در اتوکد به منظور درج اندازه بر روی شکل‌ها پیش‌بینی شده است، استفاده نماییم. این روش‌ها در منوی Dimension قرار دارند. می‌توانید به جای اجرا کردن این فرمان‌ها از منوی مذکور، نوار ابزار Dimension را فعال کنید تا بتوانید از دکمه‌های آن استفاده نمایید.

در زیر به شرح این روش‌ها می‌پردازیم.

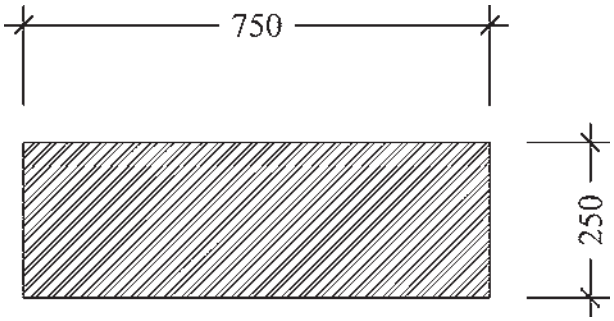

۱ــ خطی (Linear) : روش Linear به منظور اندازه‌گذاری فواصل افقی یا عمودی استفاده می‌شود. با اجرای فرمان Linear بر روی دو نقطه، که می‌خواهیم اندازهٔ فاصلهٔ افقی یا عمودی آن‌ها را درج کنیم، کلیک می‌کنیم و ماوس را در جهتی که قرار است آن اندازه نشان داده شود حرکت می‌دهیم و از شکل اصلی دور می‌کنیم. با کلیک سوم مکان قرارگیری خط اندازه و متن آن تعیین می‌شود و فرمان پایان می‌یابد.

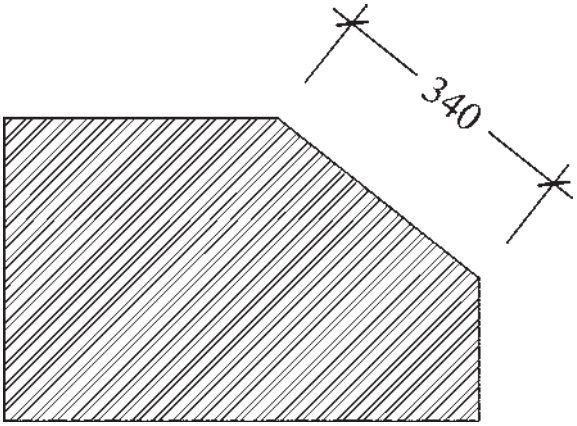

۲ــ مایل (Aligned) : برای اندازه‌گذاری فاصله‌های مایل (غیرافقی و عمودی) از فرمان Aligned استفاده می‌شود. روش اجرای آن شبیه به روش Linear است به این ترتیب که دو نقطهٔ موردنظر انتخاب می‌گردد و با حرکت ماوس و کلیک سوم، مکان قرارگیری اندازه تثبیت می‌شود.

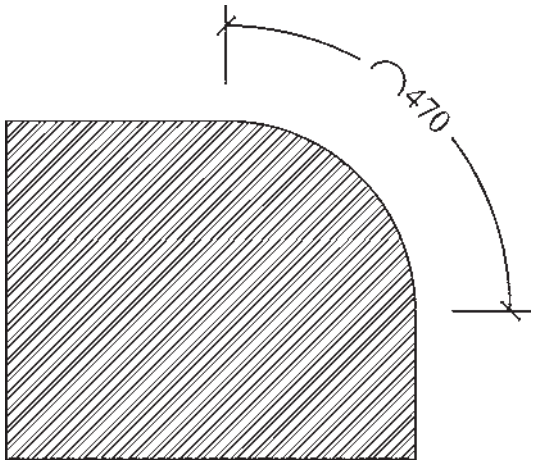

۳ــ طول کمان (Arc Length) : اگر بخواهیم طول‌های مدور را اندازه‌گذاری کنیم باید از فرمان Arc Length استفاده نماییم. در این روش با اجرای فرمان و کلیک تنها بر روی کمان موردنظر، مکان قرارگیری خط اندازه و متن آن را با حرکت ماوس

و کلیک دوم تعیین می‌کنیم.

۴ــ مختصات نقطه (Ordinate) : این روش به منظور درج مختصات یک نقطه (x,y) بر روی ترسیم اتوکد به کار می‌رود. اما در نقشه‌کشی معماری کاربردی ندارد. روش اجرای آن به این ترتیب است که بر روی نقطهٔ موردنظر کلیک می‌کنیم و مکان درج مختصات را با حرکت ماوس و کلیک دوم تعیین می‌نماییم.

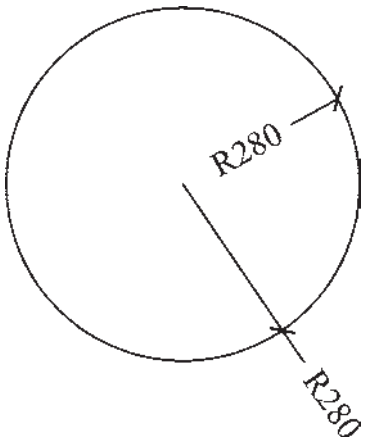

۵ــ شعاع (Radius) : برای اندازه‌گذاری شعاع دایره و کمان از فرمان Radius استفاده می‌شود. پس از اجرای فرمان و کلیک بر روی دایره یا کمان موردنظر، با حرکت ماوس، مکان قرارگیری اندازهٔ شعاع را تعیین و کلیک دوم را اجرا می‌کنیم. توجه کنید که اگر ماوس را درون دایره ببرید و کلیک کنید، اندازهٔ شعاع در داخل سطح دایره درج می‌گردد و چنان چه در بیرون کلیک کنید، شعاع موردنظر تا خارج دایره ادامه می‌یابد و در آن‌جا عدد اندازه قرار داده می‌شود. نوع نگارش اندازهٔ شعاع نیز به این ترتیب است که حرف R (اول کلمهٔ Radius) قبل از عدد آن نوشته می‌شود.

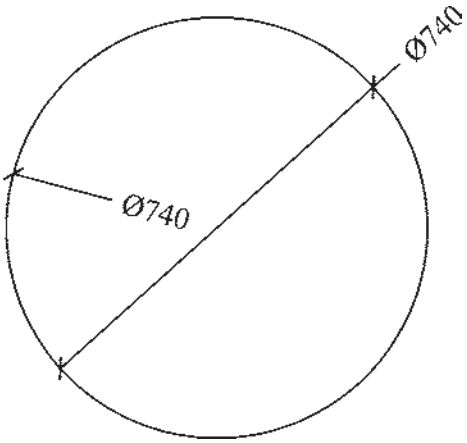

۶ــ قطر (Diameter) : برای اندازه‌گذاری قطر دایره از فرمان Diameter استفاده می‌شود. روش آن دقیقاً مشابه فرمان Radius است؛ یعنی پس از انتخاب دایره، ماوس را به داخل یا بیرون دایره حرکت می‌دهیم و برای درج عدد قطر کلیک می‌کنیم. در اندازه‌گذاری قطر شیوهٔ نگارش اندازه به این صورت است که علامت ∅ قبل از عدد اندازه قرار داده می‌شود.

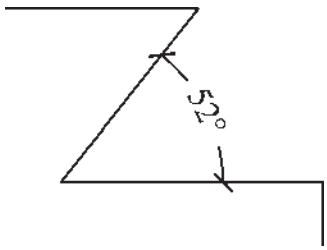

۷ــ زاویه (Angular) : فرمان Angular به منظور نمایش اندازهٔ زاویهٔ بین دو خط به کار می‌رود. پس از اجرای این فرمان ابتدا بر روی دو خط موردنظر کلیک می‌کنیم. سپس با حرکت ماوس و تعیین مکان قرارگیری اندازهٔ زاویه، کلیک سوم را اجرا می‌کنیم. باید توجه داشت که دو خط همیشه دارای دو زاویه‌اند: زاویهٔ کوچک‌تر و زاویهٔ مکمل آن زاویه؛ یعنی زاویهٔ بزرگ‌تر. در عین حال بسته به آن که حرکت ماوس و کلیک سوم در جهت زاویهٔ کوچک‌تر یا بزرگ‌تر اعمال شود، آن زاویه بر روی شکل، نشان داده خواهد شد.

۸ ــ خط مبنا (Baseline) : اگر بخواهیم چندین اندازهٔ هم‌راستا را به گونه‌ای اندازه‌گذاری کنیم که یکی از خطوط اتصال آن‌ها مشترک باشد یا در واقع فواصل تمامی اجزای آن راستا از یک نقطه اندازه‌گذاری شود از Baseline استفاده می‌کنیم. در شرایطی می‌توان از روش خط مبنا استفاده نمود که پیش از آن با

یکی از روش‌های قبلی اندازه‌ای بر روی صفحه درج شده باشد.

۹ــ ممتد (Continue) : اگر بخواهیم فواصل مجاور یک‌دیگر را به صورت ردیفی و منظم اندازه‌گذاری نماییم از Continue استفاده می‌کنیم. در این روش نیز باید قبلاً اولین فاصله به وسیلهٔ یکی از روش‌های قبلی اندازه‌گذاری شده باشد.

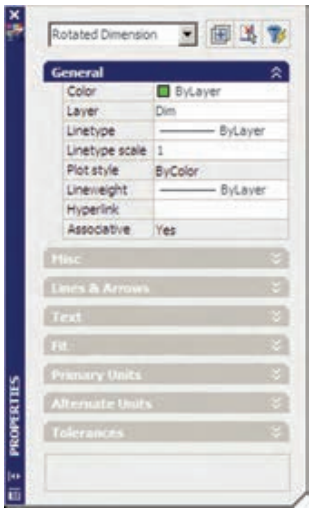

تغییر مشخصات اندازه : زمانی که یک شیوهٔ اندازه‌گذاری به صورت جاری تعیین می‌شود همهٔ اندازه‌های ترسیم شده روی صفحه از تنظیمات آن شیوه استفاده می‌کنند. هرگاه درج اندازه‌هایی با یک شیوهٔ دیگر نیاز باشد، در پنجرهٔ Dimension Style شیوهٔ جاری را عوض می‌کنیم. سپس از فرمان‌های منوی Dimension برای رسم اندازه‌های جدید استفاده می‌نماییم. اگر در این میان خواستیم تا یکی یا بعضی از اندازه‌های ترسیم شده را تغییر دهیم می‌توانیم با اجرای فرمان Properties، مشخصات شیوهٔ آن اندازهٔ خاص را عوض کنیم. به این منظور با انتخاب آن اندازه و اجرای فرمان Properties پنجرهٔ مشخصات اندازه باز می‌شود و در ۸ بخش، کلیهٔ تعاریف و تنظیمات مربوط به آن اندازه را در اختیار ما می‌گذارد. این بخش‌ها در واقع همان بخش‌های تعریف و تنظیم

شیوه‌های اندازه‌گذاری‌اند، که پیش از این توضیح داده شد.

برای دسترسی به تنظیمات هرکدام از بخش‌ها کافی است برروی علامت کلیک کنید تا باز شود و امکانات آن را در اختیار شما قرار دهد.

به همین ترتیب می‌توان با استفاده از فرمان Match Properties مشخصات یک اندازه را به یک یا بعضی از دیگر اندازه‌های موجود انتقال داد.

پرسش و تمرین

۱ــ به چند روش می‌توان به پنجرهٔ شیوه‌های اندازه‌گذاری دسترسی پیدا کرد؟

۲ــ در تعریف شیوهٔ جدید اندازه‌گذاری گزینهٔ Start With چه کاربردی دارد؟

۳ــ بخش Fit در تنظیمات اندازه‌گذاری در چه مواردی مورد استفاده قرار می‌گیرد؟

۴ــ اندازه‌گذاری Linear و Aligned چه شباهت‌ها و چه تفاوت‌هایی با یک‌دیگر دارند؟

۵ــ اندازه‌گذاری Baseline و Continue در چه شرایطی به کار می‌روند؟

۸ــ۳ــ چاپ کردن نقشه‌ها

مهم‌ترین روش دریافت خروجی از نقشه‌های رسم شده در اتوکد چاپ کردن یا پلات گرفتن آن‌ها بر روی کاغذ است. همانند بسیاری از نرم‌افزارهای موجود، اتوکد می‌تواند به هر چاپگری که در سیستم عامل ویندوز تعریف شده باشد خروجی بفرستند. تفاوت اتوکد با برخی دیگر از نرم‌افزارها آن است که اتوکد هیچ محدودیتی از نظر ابعاد کاغذ خروجی چاپ ندارد. لذا ملاحظه می‌کنید که در بسیاری از دفاتر فنی، از رسّام‌ها (پلاترها)ی بزرگ رنگی یا سیاه و سفید برای چاپ نقشه‌ها استفاده می‌شود. به هر حال کاربران عادی اتوکد عموماً برای چاپ کردن نقشه‌های محدود، از چاپگرهای کوچک خانگی بهره می‌برند. بنابراین، آموختن روش چاپ نقشه برای همهٔ کاربران، امری ضروری به‌نظر می‌رسد.

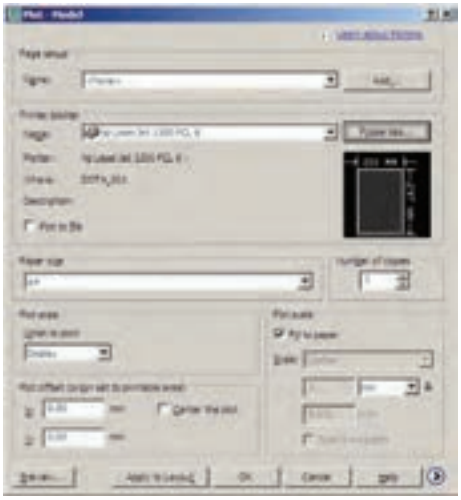

به منظور چاپ کردن نقشه، پس از اتمام ترسیم و قرار دادن نوشته‌ها و اندازه‌گذاری‌های لازم بر روی آن، از منوی File فرمان Plot... را اجرا می‌نماییم و یا از نوار ابزار Standard بر روی دکمهٔ کلیک می‌کنیم. در این صورت پنجرهٔ Plot باز می‌شود.

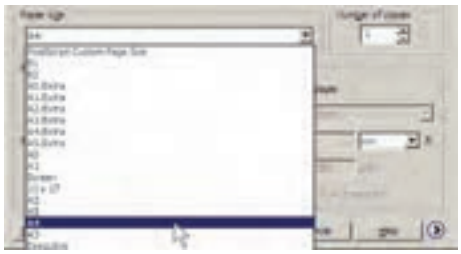

در بخش Printer/Plotter پنجرهٔ کشویی Name می‌توانید یکی از چاپگرهای تعریف شده در ویندوز یا اتوکد را برای چاپ انتخاب کنید. در بخش Paper size اندازهٔ کاغذ خروجی چاپ تعیین می‌شود.

در بخش Number of copies تعداد خروجی‌های چاپ را تعیین می‌کنید.

در Plot area محدوده‌ای از نقشه، که باید چاپ شود، تعیین می‌گردد.

در بخش Plot offset برای فرمان پلات مشخص می‌کنید که محدودهٔ انتخاب شده در بالا، با چه فاصله‌ای از لبه‌های کاغذ، چاپ شود.

بخش Plot scale یکی از مهم‌ترین تنظیمات پلات است. در این قسمت برای اتوکد تعیین می‌کنید که نقشهٔ ترسیم شده با چه مقیاسی بر روی کاغذ چاپ شود.

در زیر جدولی برای مقیاس‌های متداول در نقشه‌کشی ارائه شده است، تا کاربران بتوانند با مراجعه به آن، اعداد بخش Plot scale را تنظیم نمایند.

واحد ترسیمی نقشه	مقیاس پلات	mm	units
متر	۱/۲۰	۱۰۰	۲
متر	۱/۲۵	۱۰۰۰	۲۵
متر	۱/۵۰	۱۰۰	۵
متر	۱/۱۰۰	۱۰۰	۱۰
متر	۱/۲۰۰	۱۰۰	۲۰
سانتی‌متر	۱/۲۰	۱۰	۲۰
سانتی‌متر	۱/۲۵	۱۰	۲۵
سانتی‌متر	۱/۵۰	۱۰	۵۰
سانتی‌متر	۱/۱۰۰	۱۰	۱۰۰
سانتی‌متر	۱/۲۰۰	۱۰	۲۰

اتوکد برای کاربرانی که با واحدهای انگلیسی (اینچ و فوت) کار می‌کنند این امکان را فراهم کرده است، که به جای mm از واحد inches استفاده کنند. به‌طوری که با استفاده از پنجرهٔ

کشویی آن، می‌توان این واحد را تغییر داد.

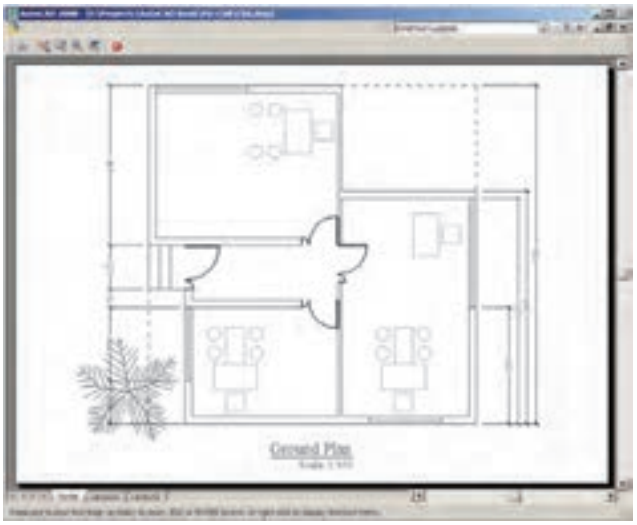

در پایان، برای مشاهدهٔ پیش‌نمایش چاپ می‌توانید بر روی دکمهٔ Preview کلیک کنید تا پنجرهٔ پلات موقتاً ناپدید شود و نقشه، آن‌گونه که قرار است بر روی کاغذ چاپ گردد، به شما نمایش داده شود.

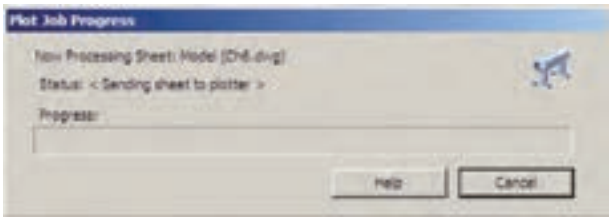

اگر پیش‌نمایش موردنظر برای شما مطلوب است می‌توانید، ضمن کلیک راست بر روی همین صفحه، از پنجرهٔ باز شده Plot را انتخاب کنید تا عملیات چاپ اجرا شود. چنان‌چه نیاز بود تا تنظیمات جدیدی بر روی پلات صورت گیرد در پنجرهٔ باز شده با کلیک راست، Exit را کلیک می‌کنید تا به پنجرهٔ پلات باز گردید. هم‌چنین می‌توانید بدون دیدن پیش‌نمایش پلات، برروی دکمهٔ OK در پنجرهٔ پلات کلیک کنید تا عملیات چاپ به انجام برسد.

۹ــ۳ــ دریافت فایل خروجی گرافیکی از اتوکد

گاهی اوقات لازم می‌شود ترسیمات اعمال شده در اتوکد، به صورت یک فایل گرافیکی، در دیگر نرم‌افزارها مورد استفاده قرار بگیرند. روش‌های مختلفی برای دریافت فایل گرافیکی از اتوکد وجود دارد. بهترین روشی که به این منظور وجود دارد پلات گرفتن از محیط اتوکد با استفاده از یک چاپگر فایل گرافیکی است تا خروجی پلات از طریق گزینهٔ Plot to file (که قبلاً توضیح داده شد) درون یک فایل گرافیکی ذخیره شود. می‌توانید برنامهٔ نصب چنین چاپگرهایی را بیابید و بر روی ویندوز نصب کنید. اما اتوکد خود نیز امکان نصب چنین چاپگرهای اختصاصی را دارد.

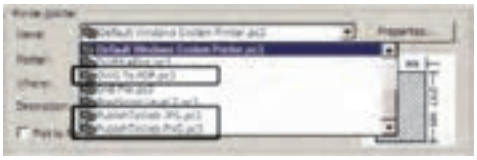

وقتی برنامهٔ اتوکد بر روی ویندوز نصب می‌شود چند چاپگر گرافیکی را نیز نصب می‌نماید. کافی است برای دریافت خروجی گرافیکی، فرمان Plot را اجرا کنید و از فهرست چاپگرهای موجود در پنجرهٔ پلات، یکی از آن‌ها را انتخاب نمایید و سایر عملیات مربوط به پلات را، آن‌گونه که آموخته‌اید، ادامه دهید.

این چاپگرها عبارت‌اند از :

۱ــ چاپگر تولیدکنندهٔ فایل PDF قابل باز شدن در نرم‌افزارهای Acrobat با عنوان DWG To PDF.

۲ــ چاپگر تولیدکنندهٔ فایل JPG، که یکی از متداول‌ترین فایل‌های گرافیکی قابل استفاده در اکثر نرم‌افزارهای ویندوز است، با عنوان PublishTo Web JPG.

۳ــ چاپگر تولیدکنندهٔ فایل گرافیکی PNG باعنوان PublishToWeb PNG.

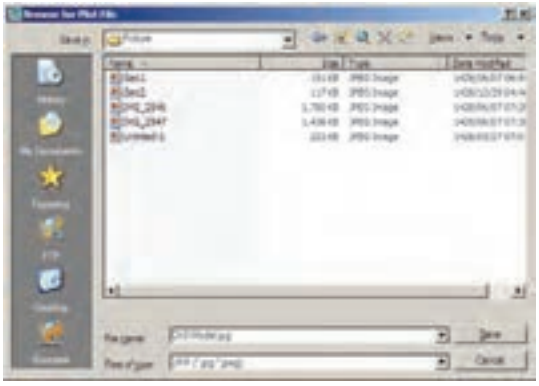

وقتی عملیات چاپ با این چاپگرها به انجام رسید پنجره‌ای باز می‌شود که مکان و نام ذخیره‌سازی فایل گرافیکی را سؤال می‌کند و بدین ترتیب فایل خروجی گرافیکی در حافظهٔ کامپیوتر ذخیره می‌شود. در زیر، این پنجره را که برای چاپگر فایل JPG باز شده است، ملاحظه می‌کنید.

۱۰ـ۳ـ رفع اشکالات فنی فایل‌ها

بعضی اوقات فایل‌های نقشهٔ اتوکد آسیب می‌بینند. این آسیب ممکن است به دلیل حادث شدن یک خطا در میان اجرای برنامهٔ اتوکد یا ویندوز، قطع برق در هنگام استفاده از اتوکد، به‌وجود آمدن سکتور خراب بر روی دیسکتی که فایل اتوکد در آن ذخیره شده، انتقال فایل از یک نگارش اتوکد به نگارشی دیگر، استفاده از یک اسکریپت خارجی درون فایل و ... باشد. چنان‌چه آسیب مذکور خیلی شدید نباشد، اتوکد می‌تواند این فایل را ترمیم و بازسازی کند. این ترمیم به دو روش صورت می‌گیرد.

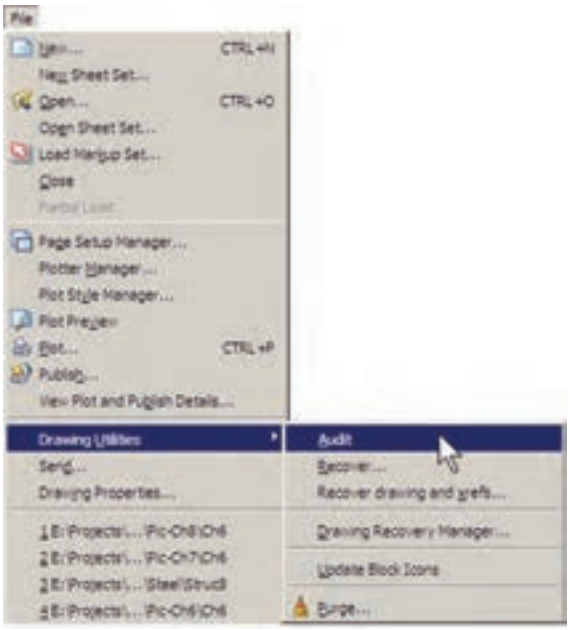

اگر فایل مذکور در اتوکد باز شده باشد و بخواهیم اشکالات فنی آن را برطرف نماییم از منوی File به فرمان Drawing Utilities می‌رویم و زیر فرمان Audit را اجرا می‌کنیم.

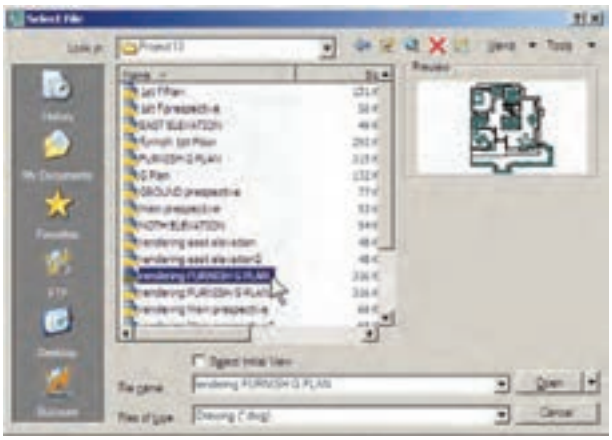

روش دوم زمانی است که فایل آن‌قدر آسیب دیده است که امکان باز کردن آن در محیط اتوکد وجود ندارد. در این حال قبل از باز کردن (Open) فایل، زیر فرمان ... Recover را از فرمان Drawing Utilities در منوی File اجرا می‌کنیم. پنجرهٔ Select File باز می‌شود و از ما می‌خواهد تا مسیر و نام فایل آسیب دیده را تعیین نماییم.

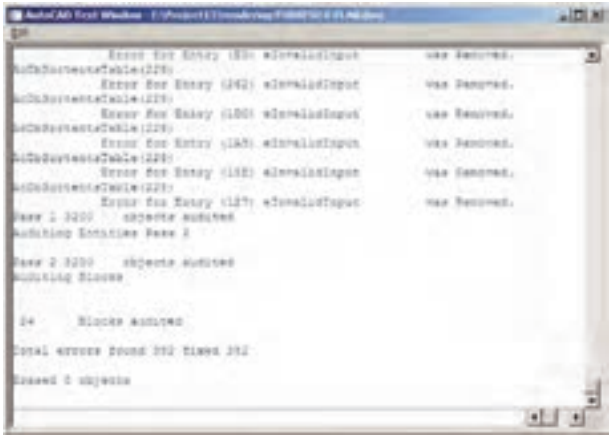

با انتخاب فایل و زدن دکمهٔ Open پنجرهٔ متنی اتوکد ظاهر می‌شود و کلیهٔ بخش‌های فایل انتخاب شده را، ضمن اصلاح اشکالات موجود، باز می‌کند. ضمناً گزارشی مبنی بر خطاهای پیدا شده ارائه می‌دهد.

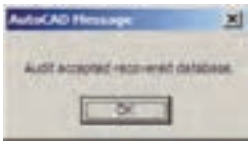

در پایان، پنجرهٔ زیر، که نشان‌دهندهٔ پایان این عملیات است، نمایش داده شده و با زدن دکمهٔ OK فایل ترمیم شده در محیط اتوکد باز می‌شود.

۱۱ـ۳ـ استفاده از فایل‌های پشتیبان

در اکثر برنامه‌های حرفه‌ای امکانات تهیهٔ پشتیبان (Backup) از فایل‌های در حال اجرا وجود دارد. این فایل‌ها در شرایطی که به دلیل بروز خطایی در برنامه یا ویندوز، محیط برنامه بسته می‌شود، به یاری کاربر می‌آیند تا اطلاعات پیشین بازیابی شود و از دست نرود.

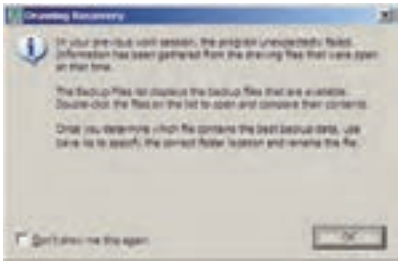

اتوکد نیز برای کاربران دو راهکار تهیهٔ فایل‌های پشتیبان قرار داده است، که به صورت خودکار آن‌ها را ذخیره می‌کند. هرزمان که خطاهای مذکور در برنامه پیش آید، پس از باز شدن مجدد برنامهٔ اتوکد، پیغامی به صورت زیر ظاهر می‌شود و اظهار می‌دارد که در آخرین استفادهٔ شما از یک فایل، برنامه به خطایی برخورد کرده و بسته شده است و هم‌اکنون می‌توانید به جای باز کردن آن فایل، از فایل‌های پشتیبان (تهیه شده توسط اتوکد) استفاده نمایید.

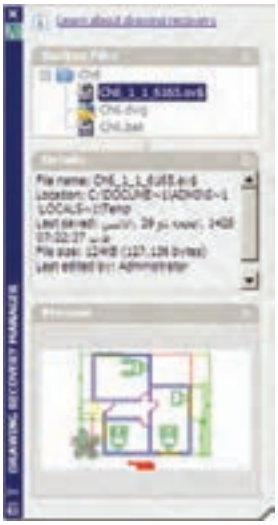

با ورود به صفحهٔ اتوکد پنجرهٔ Drawing Recovery Manager باز می‌شود و فایل‌های پشتیبان ذخیره شده را نمایش می‌دهد. فایلی که پسوند $sv دارد به طور خودکار توسط اتوکد ذخیره شده است. فایل با پسوند dwg همان فایلی است که کاربر ضمن انجام کار در آخرین فرمان Save ذخیره کرده است. فایل دارای پسوند bak، نیز فایلی است که به صورت کمکی هنگام ذخیره‌سازی فایل اصلی dwg در همان مسیر ذخیره می‌شود. هر کدام از این فایل‌ها را که کلیک کنید، جزئیات آن به همراه آخرین تاریخ و ساعت ذخیره‌سازی در بخش Details به نمایش درمی‌آید و پیش‌نمایش آن در بخش Preview نشان داده می‌شود. از مشخصات نشان داده شده می‌توانید آخرین فایل ذخیره شده پیش از بروز خطا را بیابید و با دوبار کلیک بر آن، فایل موردنظر را باز کنید.

این پنجره از طریق منوی File فرمان Drawing Utilities زیر فرمان ... Drawing Recovery Manager نیز قابل دسترسی است. ملاحظه می‌کنید که اگر کاربر فایل مذکور را تاکنون ذخیره نکرده باشد تنها فایلی که به عنوان پشتیبان دراین پنجره نمایش داده خواهد شد فایلی است که به صورت خودکار با پسوند $sv ذخیره شده است.

۱۲ــ۳ــ پاک‌سازی فایل‌های اتوکد

با پایان یافتن ترسیم نقشه در محیط اتوکد، می‌توانید اضافات آن را پاک‌سازی نمایید تا حجم آن نیز کاهش یابد و فعالیت‌های بعدی بر روی آن آسان‌تر شود. در پاک‌سازی فایل‌ها، اتوکد با یک جست‌وجوی دقیق درون فایل، کلیهٔ تعاریف اضافی را که ضمن کار ایجاد شده ولی استفاده نشده‌اند پیدا می‌کند و به نمایش می‌گذارد. این تعاریف شامل موارد زیرند :

۱ــ بلوک‌های استفاده نشده

۲ــ شیوه‌های اندازه‌گذاری استفاده نشده

۳ــ لایه‌های به کار نرفته

۴ــ نوع خط‌های اضافه شده و به کار گرفته نشده

۵ ــ شیوه‌های پلات اضافه

۶ ــ شیوه‌های متن به کار نرفته

چنان‌چه بخواهید می‌توانید برخی یا همهٔ این تعاریف اضافی را از فایل موردنظر حذف کنید.

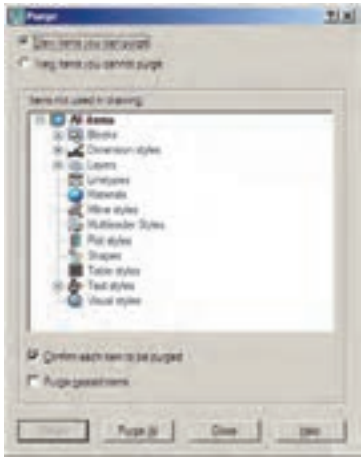

برای اجرای عملیات پاک‌سازی، زیر فرمان ...Purge را از فرمان‌های Drawing Utilities در منوی File اجرا می‌کنید. در این صورت پنجرهٔ Purge باز می‌شود و فهرست تعاریف فوق را به نمایش می‌گذارد. مواردی که دارای علامت + هستند، حاوی تعاریف اضافی‌اند، که می‌توانید با انتخاب هر کدام و زدن دکمهٔ Purge در پایین پنجره، آن را حذف نمایید. اگر خواستید همهٔ تعاریف اضافی را یک‌باره حذف نمایید بر روی دکمهٔ Purge All کلیک می‌کنید. در این حال برای حذف هر کدام از موارد، سؤالی مبنی بر اطمینان از پاک شدن آن به نمایش درمی‌آید.

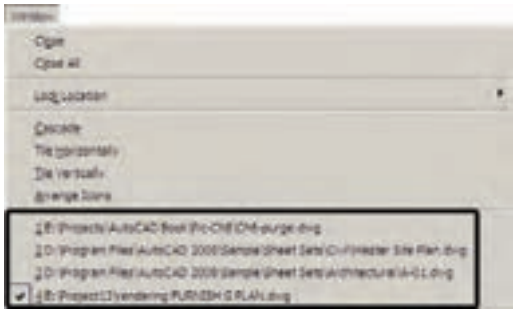

کار کردن بر روی چندین فایل : اتوکد از جمله برنامه‌هایی است که امکان باز کردن و کارکردن هم‌زمان بر روی چندین فایل را می‌دهد. بنابراین، شما می‌توانید هنگام کار کردن در یک فایل، به سادگی فایل جدیدی را با فرمان New از منوی File ایجاد کنید یا فایل ذخیره شده‌ای را با استفاده از فرمان Open همین منو باز نمایید. باز بودن هم‌زمان چندین فایل می‌تواند مرور اطلاعات موجود در هر کدام را، که با دیگر فایل‌ها مرتبط است، برای کاربر آسان سازد. مثلاً می‌توانید با استفاده از فرمان‌های Cut/Copy/Paste، که در اکثر برنامه‌های ویندوز وجود دارند، قسمت‌هایی از یک نقشه را از یک فایل به فایل دیگر منتقل نمایید. برای حرکت میان فایل‌های باز شده می‌توانید از منوی Window برروی هرکدام از فایل‌های مورد نظر کلیک کنید. در این منو فایل جاری با علامت ✓ نشان داده می‌شود.

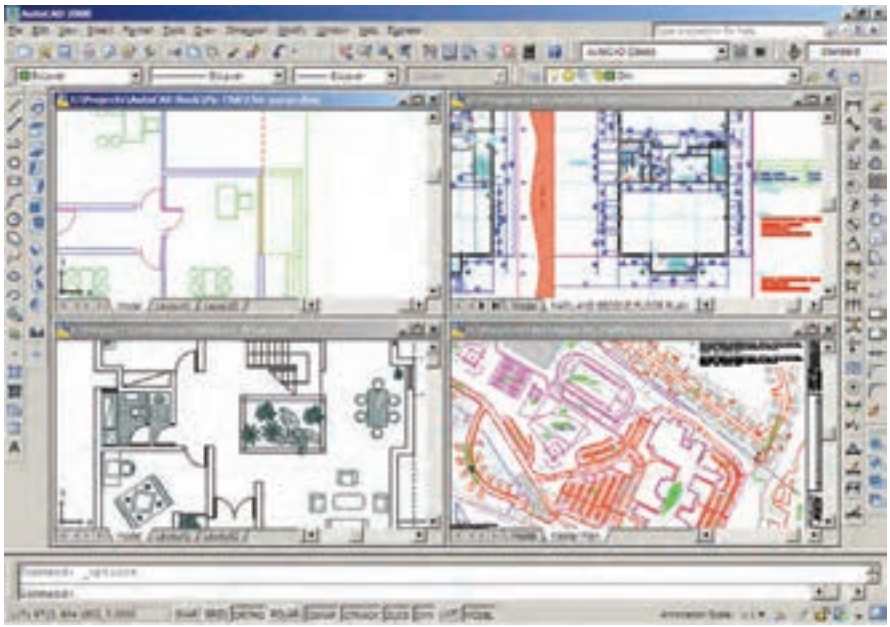

برای حرکت سریع در میان فایل‌های باز شده می‌توانید از دکمه‌های کمکی Ctrl+F6 استفاده نمایید. برای مرتب کردن نمایش فایل‌های باز شده می‌توانید از فرمان‌های Cascade، Tile Horizontally، Tile Vertically یا Arrange Icons استفاده نمایید. نمونه‌ای از این نمایش‌ها را در زیر ملاحظه می‌نمایید.

هر زمان که خواستید فایلی را ببندید، بدون آن که بقیهٔ فایل‌ها بسته شوند، ابتدا آن را به صورت جاری درآورید و فرمان Close را از منوی Window یا منوی File اجرا کنید. برای بستن همهٔ فایل‌ها و باز نگه داشتن محیط اتوکد فرمان Close All را اجرا نمایید.

پرسش و تمرین

۱ــ بخش Plot area در فرمان پلات چه وظیفه‌ای دارد؟

۲ــ چگونه رابطهٔ میان مقیاس چاپی نقشه و مقیاس ترسیمی آن را در فرمان پلات برقرار می‌کنیم؟

۳ــ فرمان‌های Audit و Recover چه تفاوتی با یک‌دیگر دارند؟

۴ــ اتوکد به چند روش از فایل‌های ایجاد شده، پشتیبان تهیه می‌کند؟

۵ــ چگونه می‌توان در میان فایل‌های باز شده در محیط اتوکد حرکت کرد؟

منابع بخش اوّل

Abbott D, **AutoCAD® Secretes every user should know**, Wiley Phblishing, Inc, Indiana, 2007

Allen L, Scott O, **AutoCAD®: Professional Tips and Techniques**, John Wiley & Sons, Inc, Indiana, 2007

Autodesk, Inc, **AutoCAD® 2008 Help**, 2007

Grabowski R, **The Illustrated AutoCAD® 2008 Quick Reference**, Autodesk Press, 2007

Finkelstein E, **AutoCAD® 2008 and Auto CAD$ LT 2008 Bible**, Wiley Publishing, Inc, Indiana, 2007

Omura G, **Mastering AutoCAD® 2008 and AutoCAD® LT 2008**, John Wiley & Sons, Inc, Indiana, 2007

Yarwood A, **Introduction to AutoCAD® 2008: 2D and 3D Design**, Newnes, Oxford, 2007

Finkelstein E, **AutoCAD® 2007 and AutoCAD® LT 2007 Bible**, Wiley Publishing, Inc, Indiana, 2006

Grabowski R, **Using AutoCAD® 2005 Basics**, Autodesk Press, Australia, 2005

Finkelstein E, **AutoCAD® 2002 Bible**, Hungry Minds, Inc, New York, 2002

Hood J D, **Easy AutoCAD®**, McGraw–Hill, 1987

Tickoo S, **AutoCAD®: A Problem Solving Approach**, Delmar Publishers, 1995

بخش دوم

نقشه‌کشی تأسیسات مکانیکی ساختمان

نقشه‌کشی تأسیسات بهداشتی ساختمان
نقشه‌کشی تأسیسات گرمایی ساختمان
نقشه‌کشی گازرسانی ساختمان
نقشه‌کشی تأسیسات آتش‌نشانی

فصل اوّل

نقشه‌کشی تأسیسات بهداشتی

هدف‌های رفتاری : پس از پایان آموزش این فصل از هنرجو انتظار می‌رود :

۱ــ نمادهای لوازم بهداشتی و لوازم آشپزخانه را معرفی کند.

۲ــ جانمایی لوازم بهداشتی و لوازم آشپزخانه را توضیح دهد.

۳ــ جانمایی لوازم بهداشتی حمام را توضیح دهد.

۴ــ جانمایی لوازم بهداشتی توالت را توضیح دهد.

۵ــ فاصله مجاز بین وسائل بهداشتی را بیان کند.

۶ــ نماد لوله‌ها، فیتینگ‌ها و شیرها درلوله‌کشی آب سرد و آب گرم را معرفی کند.

۷ــ نقشه خوانی لوله‌کشی آب سرد و آب گرم بهداشتی را توضیح دهد.

۸ــ مسیر لوله‌کشی آب سرد و آب گرم بهداشتی را توضیح دهد.

۹ــ نقشه‌های لوله‌کشی آب سرد و آب‌گرم بهداشتی را ترسیم کند.

۱۰ــ نماد لوله و فیتینگ‌ها در لوله‌کشی فاضلاب، هواکش و آب باران را توضیح دهد.

۱۱ــ نقشه‌خوانی لوله‌کشی فاضلاب هواکش و آب باران را توضیح دهد.

۱۲ــ نقشه‌های لوله‌کشی فاضلاب، هواکش و آب باران را ترسیم کند.

۱۳ــ نقشه‌های جزییات تأسیسات بهداشتی را توضیح دهد.

۱ــ نقشه‌کشی تأسیسات بهداشتی

برای ترسیم نقشه‌های تأسیسات بهداشتی ضمن آشنایی با نمادهای لوازم بهداشتی ساختمان ابتدا جانمایی این لوازم در گروه‌های بهداشتی ساختمان مانند آشپزخانه، حمام، توالت و دستشویی تعیین می‌گردد و پس از آن نحوه ترسیم لوله کشی آب سرد و آب گرم، برگشت آب گرم مصرفی و لوله‌کشی فاضلاب، هواکش و آب باران شرح داده خواهد شد.

۱ــ۱ــ جانمایی لوازم بهداشتی

۱ــ۱ــ۱ــنمادهای لوازم بهداشتی و لوازم آشپزخانه :

در جدول ۱ــ۱ نمادهای لوازم بهداشتی و لوازم آشپزخانه آورده شده است.

۱ــ۱ــ۲ــجانمایی لوازم بهداشتی و لوازم آشپزخانه :

برای جانمایی وسایل بهداشتی و لوازم آشپزخانه رعایت نکات زیر پیشنهاد می‌شود :

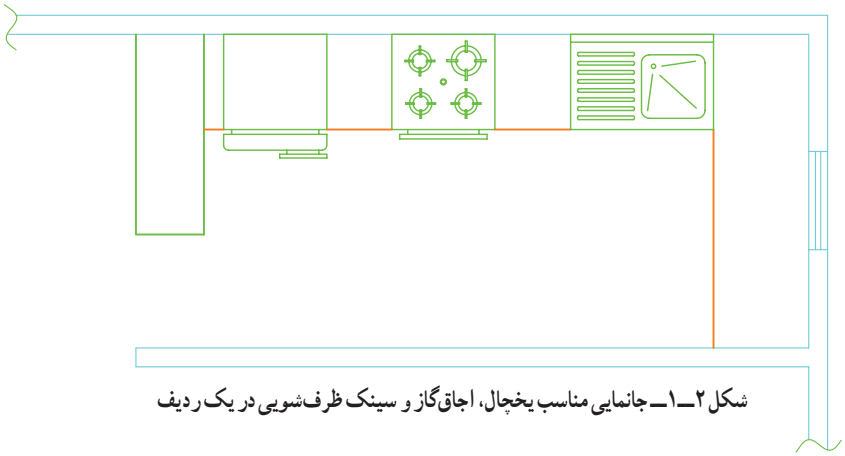

۱ــ یخچال، اجاق‌گاز و سینک ظرف‌شویی بهتر است با فاصلهٔ لازم از یکدیگر قرار گیرند (شکل ۲ــ۱).

شکل ۲ــ۱ــ جانمایی مناسب یخچال، اجاق‌گاز و سینک ظرف‌شویی در یک ردیف

۲ــ هرگاه سه وسیله اصلی آشپزخانه یعنی یخچال، ظرف‌شویی و اجاق‌گاز با یک خط فرضی به‌یکدیگر وصل شوند مثلثی به‌وجود می‌آید که عمدهٔ کار آشپزخانه در آن انجام می‌شود. این مثلث به مثلث کار مشهور است.

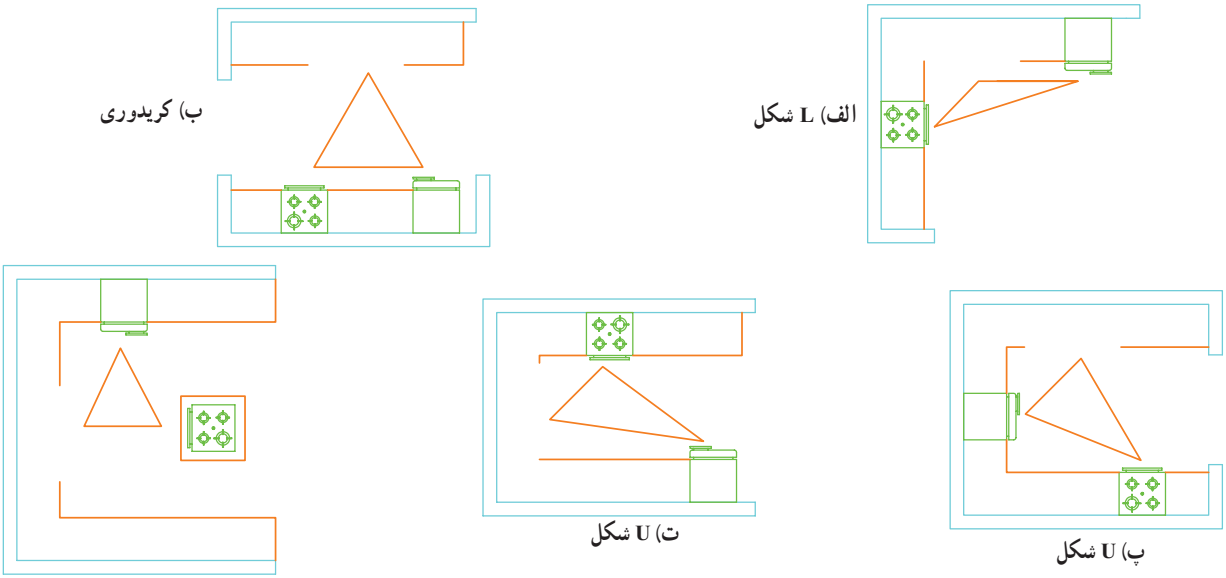

شکل ۳ــ۱ چند نمونه از جانمایی وسایل آشپزخانه را که با توجه به رعایت مثلث کار صورت گرفته نشان می‌دهد.

الف) L شکل

ب) کریدوری

پ) U شکل

ت) U شکل

ث) U شکل با جزیره

شکل ۳ــ۱ــ نمایش مثلث کار برای جانمایی وسایل آشپزخانه

جدول ۱ــ۱ــ نمادهای لوازم بهداشتی و لوازم آشپزخانه

Name[1]	نماد	نام
Lavatory		روشویی
Lavatory		روشویی کنج
Eastern Water closet		توالت شرقی با مخزن شست‌وشو
Western Water closet		توالت فرنگی(غربی) با مخزن شست‌وشو
Bidet		بیده
Shower and basin		دوش و زیر دوشی
Bathtub		وان حمام
Sink unit,single sink,single drainer		سینک ظرفشویی، یک لگنه، یک سینی (سینی راست)
Sink unit,double sink,single drainer		سینک ظرفشویی، دولگنه، یک سینی(سینی راست)
Sink unit,single sink,double drainer		سینک ظرفشویی، یک لگنه، دو سینی
Sink unit,double sink double drainer		سینک ظرفشویی، دولگنه، دوسینی
water heater (g)	DWH	آبگرم کن مخزن‌دار
water heater(w)	DWH	آبگرم کن فوری
Drinking water cooler		آب سردکن
Water meter	WM	کنتور آب
Refrigerator		یخچال
Gas cooker		اجاق گاز
Cloth washer	C.W.	ماشین رخت‌شویی
Dish washer	D.W.	ماشین ظرف‌شویی
Chimny	150	دودکش با مقطع دایره
Chimny	200×100	دودکش با مقطع چهارگوش

۱ــ معادل‌های انگلیسی لوازم بهداشتی در آزمون‌ها به‌عنوان پرسش مطرح نشوند.

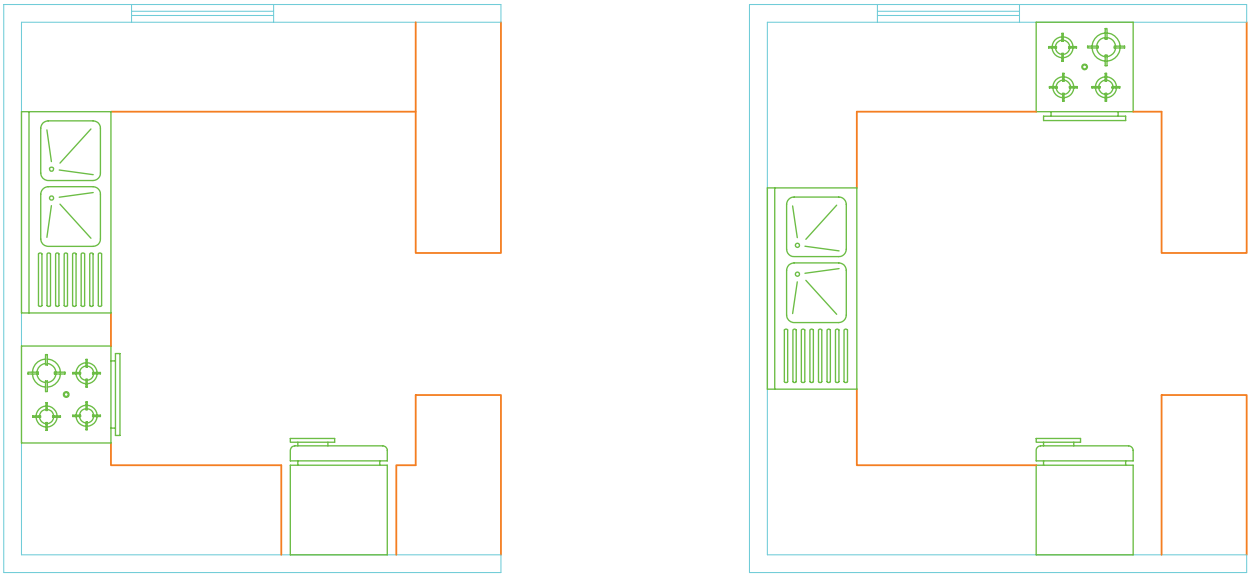

۳ــ اجاق‌گاز نباید در نزدیک پنجره قرار گیرد (شکل ۴ــ۱).

شکل ۴ــ۱ــ جانمایی اجاق‌گاز

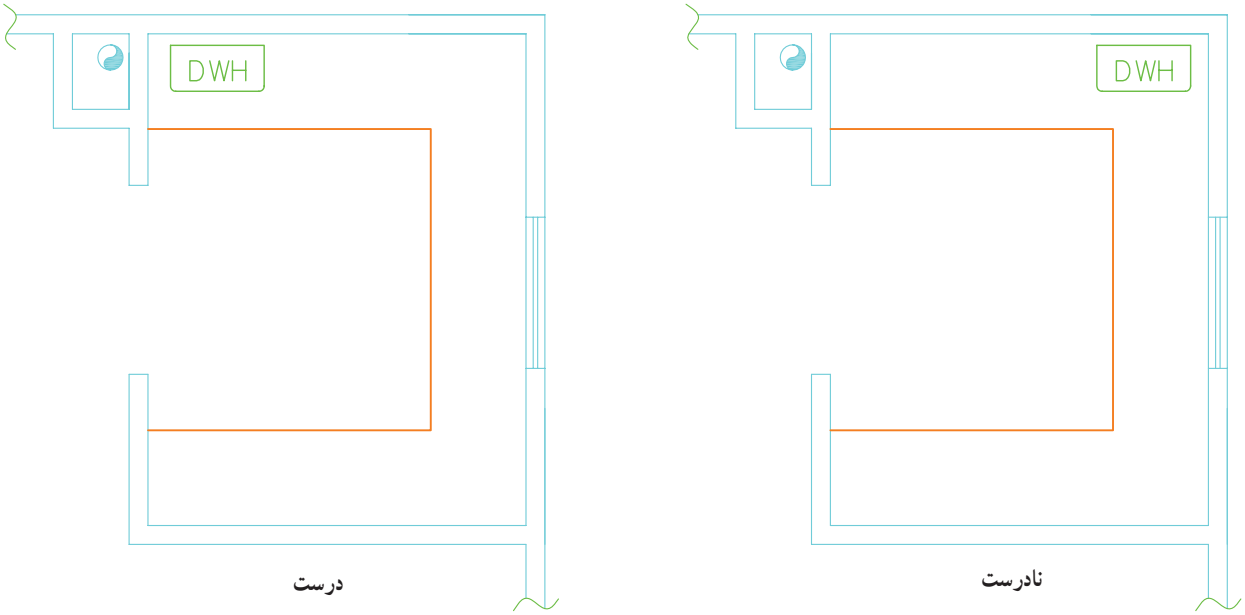

۴ ــ برای جانمایی آب‌گرم‌کن و پکیج شوفاژ گازی فضایی انتخاب می‌شود که دسترسی به دودکش آسان باشد (شکل ۵ــ۱).

شکل ۵ــ۱ــ جانمایی آب‌گرم‌کن فوری

۵ــ جانمایی لوازم بهداشتی و آشپزخانه بایستی به‌صورتی انجام گیرد که مانع از باز و بسته شدن عادی در و پنجره‌های ساختمان نشود. پهنای تقریبی وسایل بهداشتی و لوازم آشپزخانه در جدول ۶ــ۱ آورده شده است عمق این لوازم ۵۰ تا ۶۰ سانتی‌متر است.

جدول ۶ــ۱ــ پهنای لوازم آشپزخانه

نام وسیله	پهنا[1] cm
یخچال	۶۵
سینک ظرف‌شویی یک لگنه	۱۰۰
سینک ظرف‌شویی دو لگنه	۱۲۰
آب‌گرم‌کن	۶۵
ماشین رخت‌شویی	۶۰
ماشین ظرف‌شویی	۶۰
اجاق گاز	۶۰

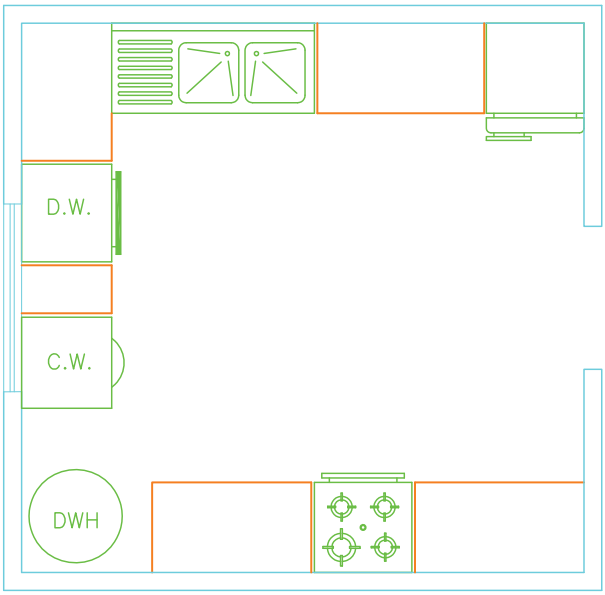

در شکل ۷ــ۱ نحوه جانمایی لوازم آشپزخانه با مقیاس $\frac{1}{50}$ نشان داده شده است.

مقیاس ۱:۵۰

شکل ۷ــ۱ــ پلان جانمایی آشپزخانه

تمرین: با توجه به شکل ۷ــ۱ به سؤالات زیر پاسخ دهید:

۱ــ شماره‌های ۱ تا ۱۰ را روی پلان معرفی نمایید.

۲ــ ابعاد هر یک از وسایل را تعیین کنید.

۳ــ درباره درستی جانمایی وسایل آشپزخانه تحقیق نمایید.

۴ــ مثلث کار را بر روی نقشه نشان دهید.

۱ــ پهنای لوازم بهداشتی و آشپزخانه در مدل‌های مختلف تغییر می‌کند.

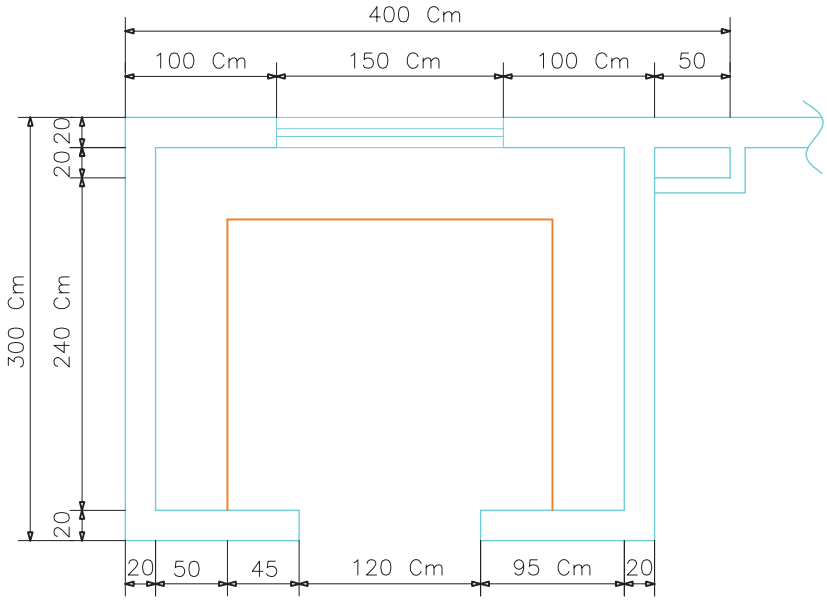

تمرین : با استفاده از رایانه پلان شکل ۸ــ۱ را با مقیاس ۵۰ : ۱ ترسیم نموده و محل استقرار لوازم آشپزخانه شامل سینک ظرف‌شویی دو لگنه ، ماشین رخت‌شویی، اجاق‌گاز، ماشین ظرف‌شویی، یخچال و آب‌گرم‌کن فوری بر روی پلان مشخص نمایید.

مقیاس ۱/۵۰

شکل ۸ــ۱ــ تمرین جانمایی لوازم آشپزخانه

۳ــ۱ــ۱ــ جانمایی لوازم بهداشتی حمام : لوازم بهداشتی که در حمام نصب می‌شوند عبارتند از : ۱ــ زیردوشی ۲ــ وان۳ــ کف‌شوی۴ــ توالت فرنگی[1] ۵ــ روشویی

با توجه به بزرگی حمام و نظر طراح می‌توان از یک یا چند وسیله نامبرده استفاده کرد.

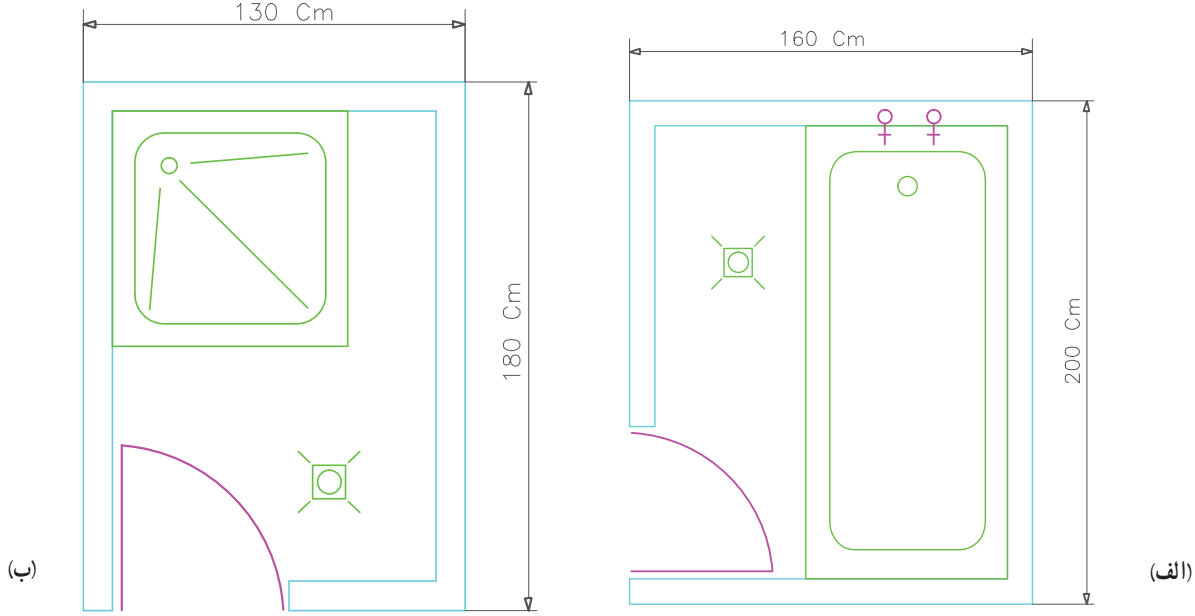

در شکل ۹ــ۱ جانمایی وان و زیردوشی نشان داده شده است.

شکل ۹ــ۱ــ جانمایی وان و زیردوشی

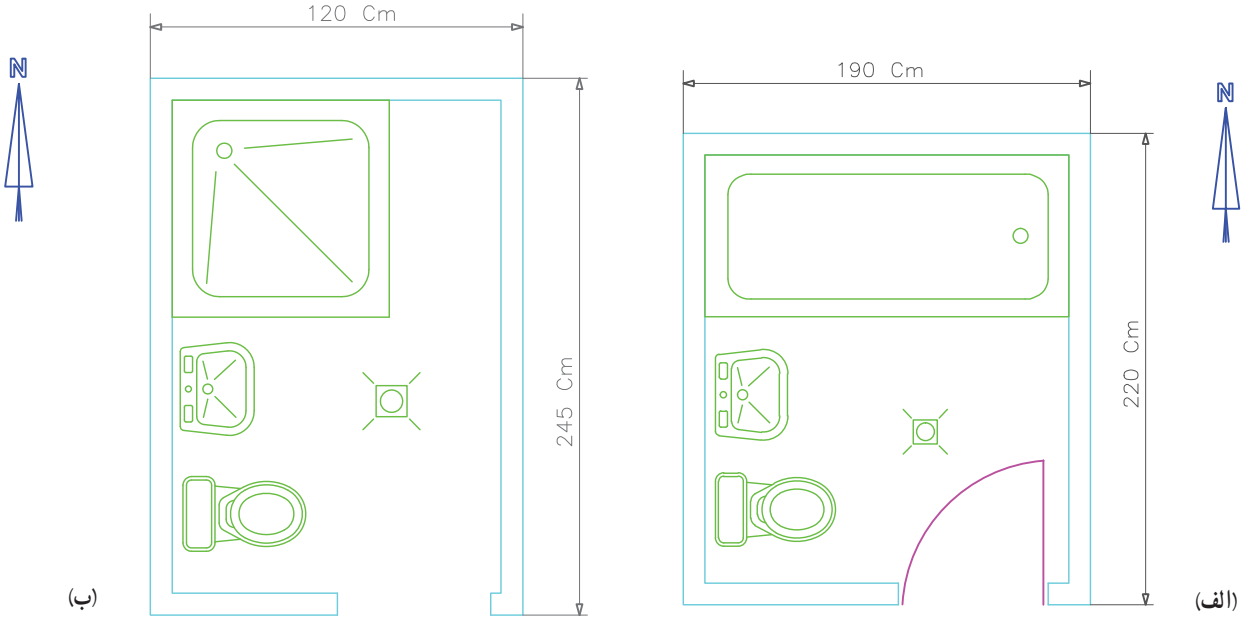

شکل ۱۰ــ۱ دو نمونه جانمایی وسایل بهداشتی حمام را نشان می‌دهد.

شکل ۱۰ــ۱ــ جانمایی لوازم بهداشتی حمام

۱ــ برای رعایت مسائل شرعی در نصب توالت فرنگی توجه شود که درراستای قبله قرار نگیرد.

در صورت در اختیار داشتن فضای لازم بهتر است بیده هم به‌همراه توالت فرنگی جانمایی شود.

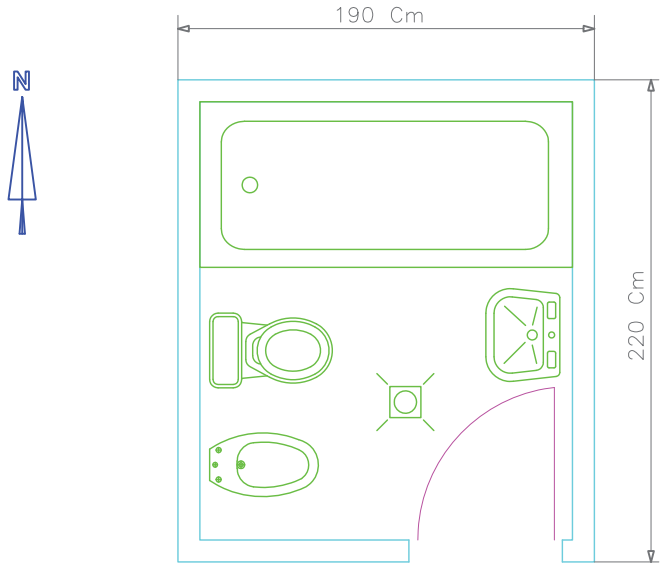

شکل ۱۲ــ۱جانمایی وسایل بهداشتی حمام به‌همراه توالت فرنگی و بیده و روشویی را نشان می‌دهد.

اندازه لوازم بهداشتی که می‌توانند در حمام استقرار یابند به شرح جدول ۱۱ــ۱ است.

جدول ۱۱ــ۱ــ اندازه لوازم بهداشتی حمام به سانتی‌متر[1]

تجهیزات یا لوازم	اندازه	
	طول	عرض
وان دوش با اتصال آب سرد و گرم	۱۷۰	۷۵
دوش مستقل با لگن زیر دوش	۸۰	۸۰
روشویی با اتصال آب گرم و سرد	۶۰	۴۵
توالت‌ایرانی، فرنگی و بیده	۴۰	بر حسب مدل

۴ــ۱ــ۱ــ جانمایی لوازم بهداشتی توالت: هرسرویس بهداشتی واحد مسکونی باید دارای یک کاسه توالت و یک روشویی باشد.

انتخاب اندازه روشویی از نظر بزرگی و کوچکی به فضای

شکل ۱۲ــ۱ــ نمونه دیگر از جانمایی لوازم بهداشتی حمام

۱ــ اندازه وسایل بهداشتی برای مدل‌های مختلف متغیر است.

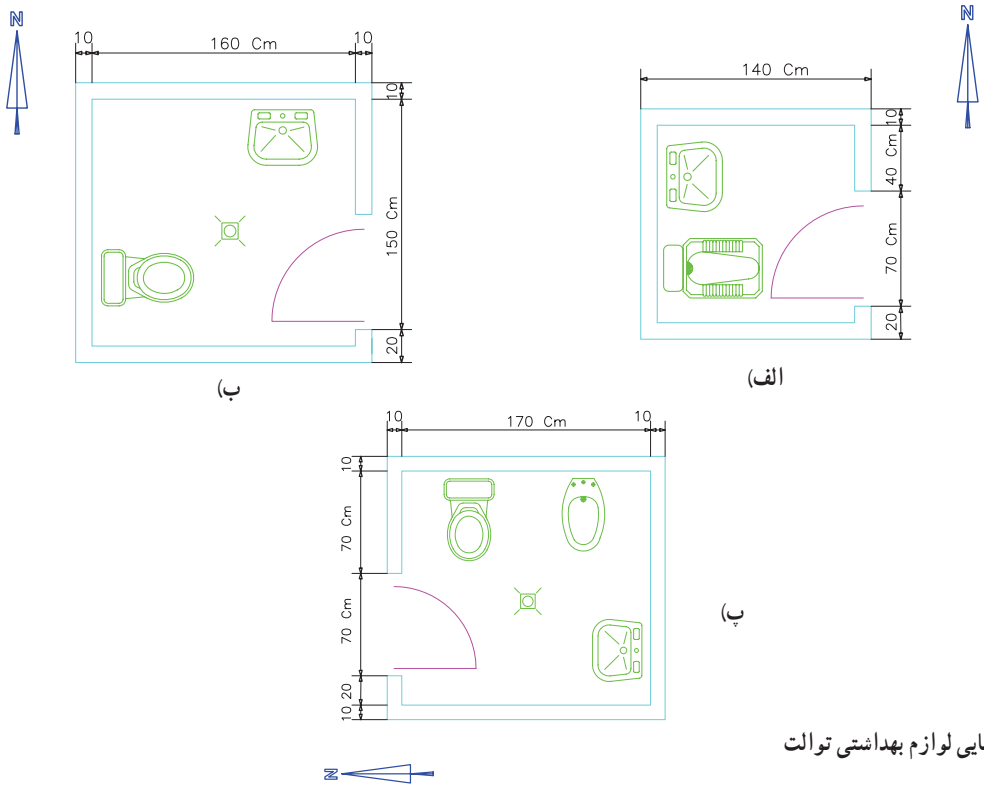

توالت بستگی دارد. در شکل ۱۳ــ۱ روش‌های مختلف جانمایی توالت و روشویی نشان داده شده است. به‌منظور رعایت مسائل شرعی کاسه توالت نباید در راستای قبله قرار گیرد.

شکل ۱۳ــ۱ــ جانمایی لوازم بهداشتی توالت

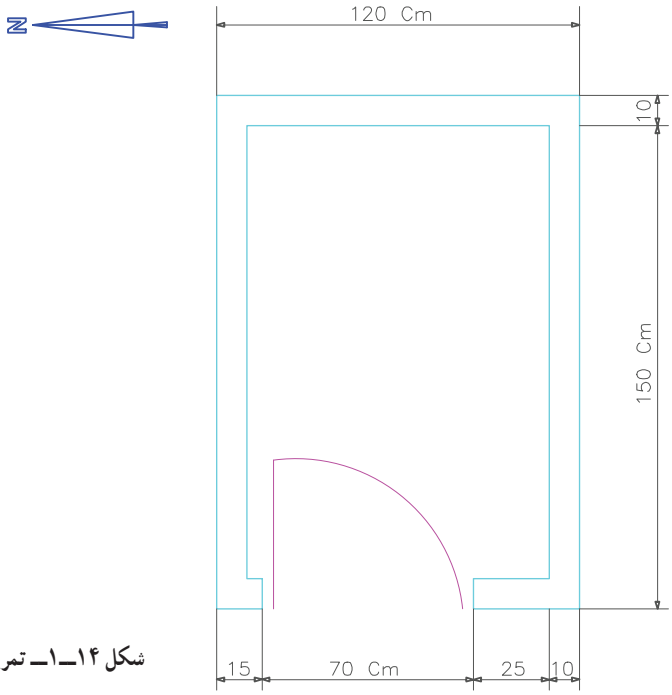

تمرین : با استفاده از رایانه پلان شکل ۱۴ــ۱ را با مقیاس $\frac{۱}{۵۰}$ ترسیم نموده و جانمایی توالت شرقی و روشویی را مشخص نمایید.

شکل ۱۴ــ۱ــ تمرین جانمایی توالت شرقی

۵ــ۱ــ۱ــ فاصله مجاز بین وسایل بهداشتی : برای استفادهٔ بهتر از وسیله بهداشتی بایستی فاصلهٔ مناسبی بین هر وسیله بهداشتی تا دیوارهای اطراف وسیله بهداشتی و وسایل بهداشتی که مجاور هم قرار دارند وجود داشته باشد. این فواصل در جدول ۱۵ــ۱ مشخص شده است.

جدول ۱۵ــ۱ــ حداقل فاصله بین لوازم بهداشتی و فاصله وسیله بهداشتی تا دیوارهای جانبی

ردیف	وسیله بهداشتی	حداقل فاصله محور لوازم بهداشتی از دیوار مجاور به سانتی‌متر	حداقل فاصله محور لوازم بهداشتی نسبت به‌یکدیگر به سانتی‌متر	حداقل فاصله لوازم بهداشتی از دیوار جلو به سانتی‌متر	حداقل فاصله از دیوار پشت
۱	روشویی	۴۵	۷۶	۷۵	ــ
۲	توالت شرقی	۴۵	۷۶	۵۰	۲۵
۳	توالت غربی	۴۵	۷۶	۵۰	۲۵
۴	بیده	۴۵	۷۶	۴۶	۳۰
۵	وان	ــ	۷۶	۸۰	۲۵
۶	زیردوشی	۴۰	۷۶	۸۰	۲۵

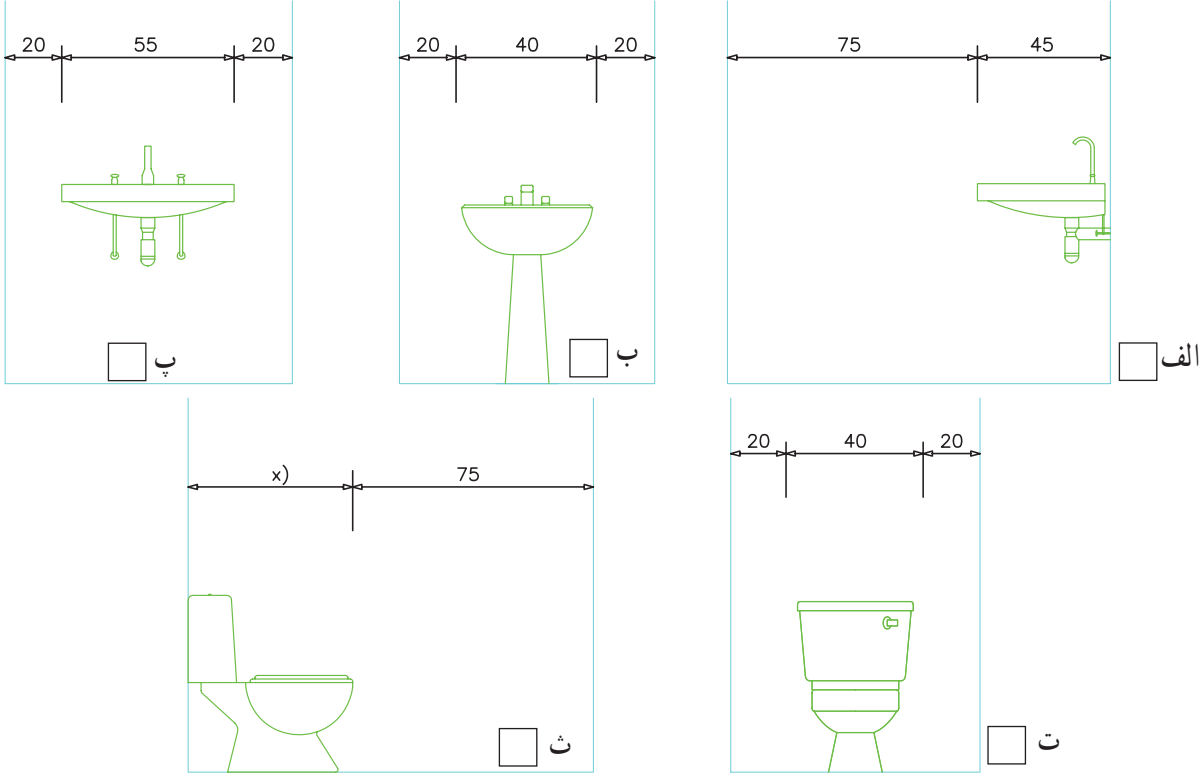

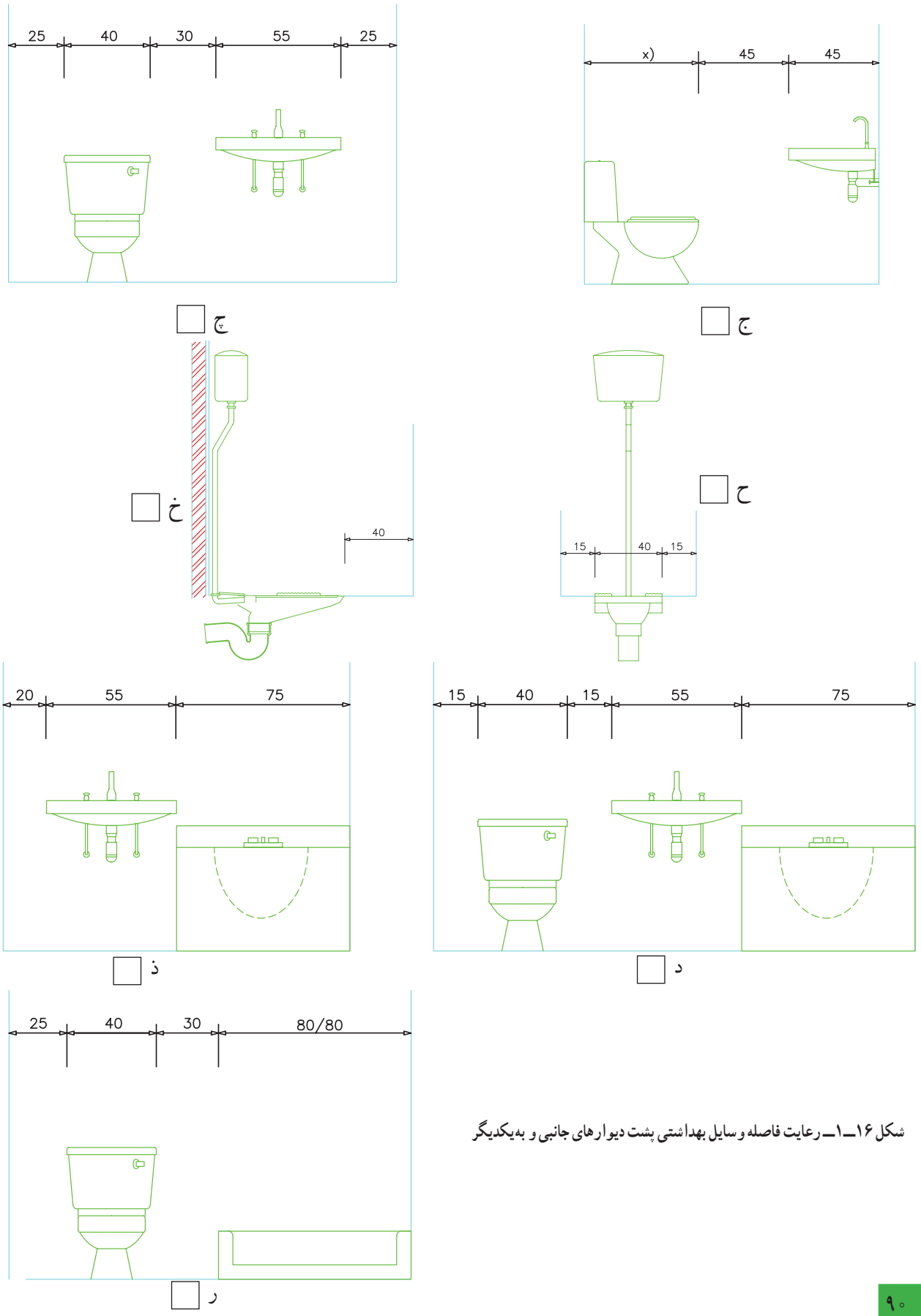

حداقل فضای مورد نیاز برای جانمایی توالت شرقی و توالت غربی ۱۱۰×۱۵۰ سانتی‌متر است. شکل‌های ۱۶ــ۱ فاصله چند وسیله بهداشتی و لوازم آشپزخانه را نشان می‌دهد. در صورتی‌که فاصلهٔ وسایل بهداشتی از دیوار یا دیگر وسایل بهداشتی مناسب است داخل مربع زیر شکل علامت √ و چنان‌چه فاصله‌ها مناسب نباشند علامت × قرار دهید.

شکل ۱۶ــ۱ــ رعایت فاصله وسایل بهداشتی پشت دیوارهای جانبی و به‌یکدیگر

۲ــ۱ــ لوله کشی آب سرد و آب گرم و برگشت آب گرم مصرفی

۱ــ۲ــ۱ــ نماد لوله‌ها، فیتینگ‌ها و شیرها :

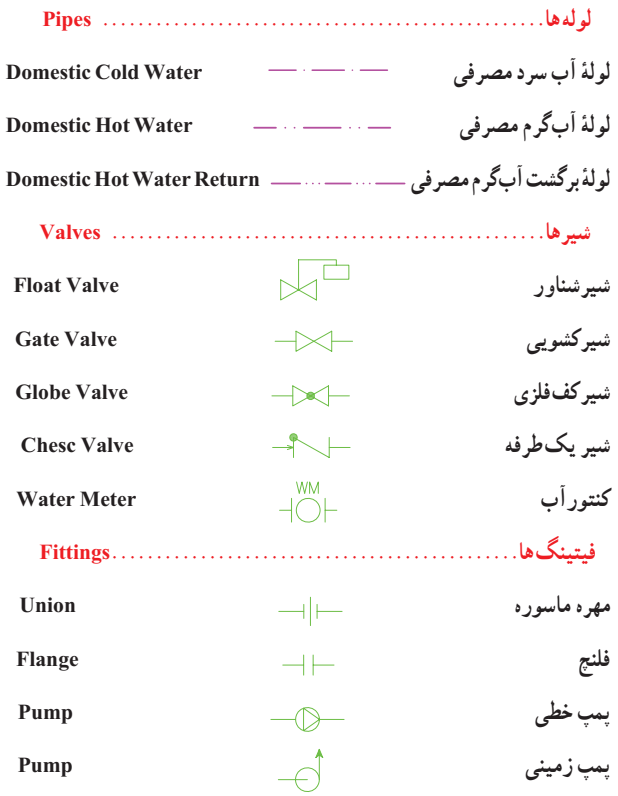

شکل ۱۷ــ۱ــ نماد لوله‌ها، فیتینگ‌ها و شیرها

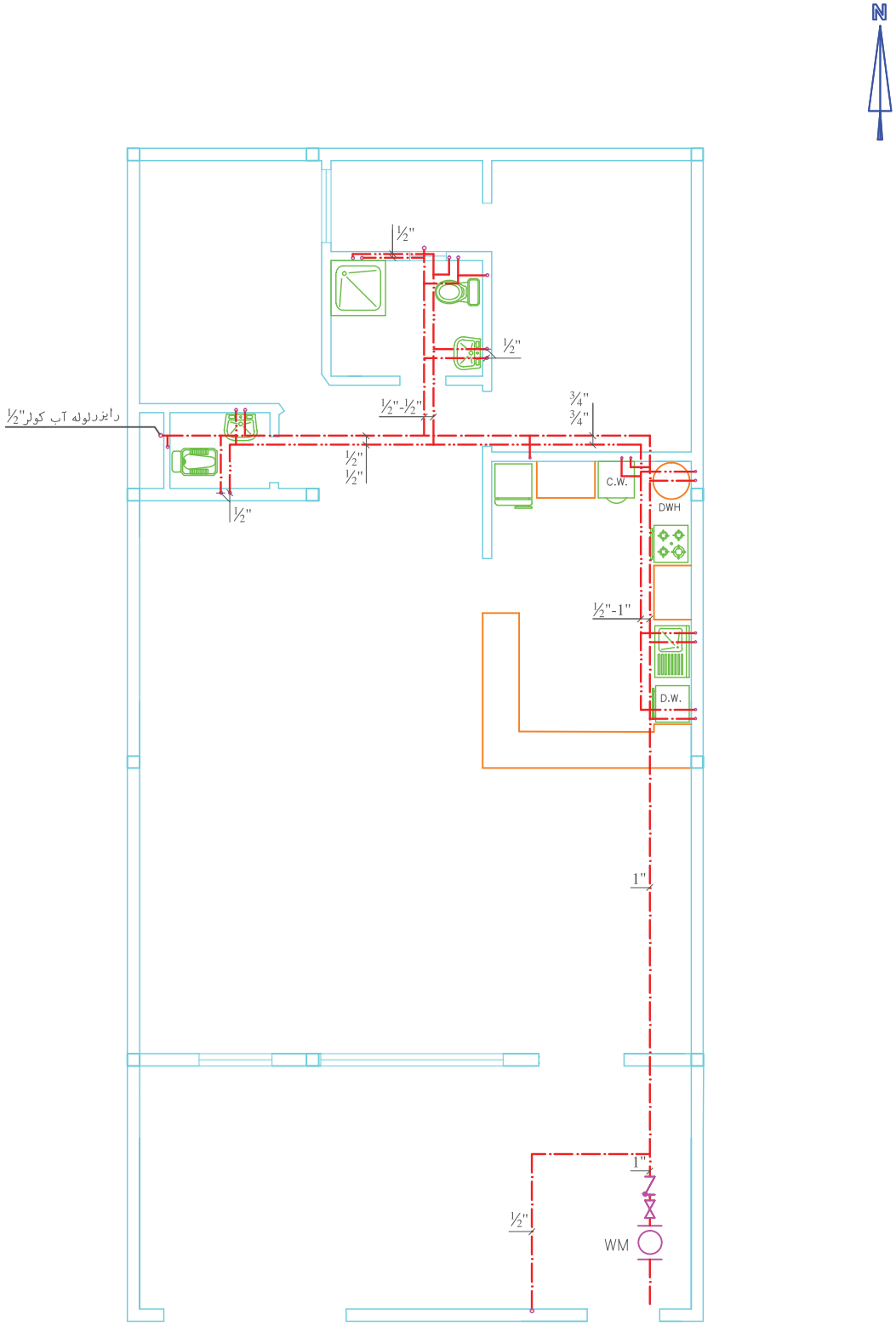

۲ــ۲ــ۱ــ نقشه‌خوانی : شکل ۱۸ــ۱ نقشه لوله‌کشی آب سرد و آب گرم مصرفی ساختمان یک طبقهٔ شمالی را نشان می‌دهد. همان‌طور که ملاحظه می‌شود در نقشه‌های تأسیساتی، قسمت‌های اصلی پلان کشیده شده و از ارائه جزییات نقشه‌های معماری مانند اندازه‌گذاری و نمایش درها خودداری می‌شود. شرح نقشه‌خوانی آب مصرفی از کنتورآغاز می‌شود. کنتور داخل ملک و نزدیک در ورودی ساختمان قرار دارد پس از کنتور شیر فلکه و شیر یک‌طرفه قرار دارد لوله آب سرد به سمت داخل ساختمان امتداد یافته و از آن برای وسایل بهداشتی مختلف انشعاب گرفته شده است با توجه به شکل ۱۸ــ۱ انشعاب‌ها پس از کنتور به ترتیب عبارتند از :

۱ــ شیر برداشت حیاط

۲ــ ماشین ظرف‌شویی

۳ــ سینک ظرف‌شویی

۴ــ آب‌گرم‌کن مخزنی

۵ــ ماشین رخت‌شویی

۶ــ یخچال

۷ــحمام شامل روشویی، توالت فرنگی، دوش و شیر برداشت پاسیو

۸ــ سرویس بهداشتی شامل روشویی، توالت شرقی، مخزن شستشوی و کولر آبی.

نکته‌ها :

۱ــ خط لولهٔ برداشت آب حیاط تا کنار دیوار حیاط امتداد دارد.

۲ــ برای یخچال‌های مجهز به یخساز و آب‌سردکن لوله تغذیه جداگانه در نظر گرفته می‌شود.

۳ــ برای آبیاری گلدان در پاسیو انشعاب آب سرد پیش‌بینی می‌شود.

۴ــ از انشعاب فلاش تانک توالت شرقی برای تأمین آب کولرهایی که در پشت‌بام قرار دارد استفاده شده است. اما به‌دلیل این‌که امتداد لوله‌ای که به سمت پشت‌بام حرکت کرده در پلان قابل پیش‌بینی نمی‌باشد، با نوشتن عبارت «لوله آب کولر» این موضوع را مشخص می‌کنند.

شکل ۱۸ــ۱ــ پلان لوله‌کشی آب سرد و گرم مصرفی

مقیاس ۱:۱۰۰

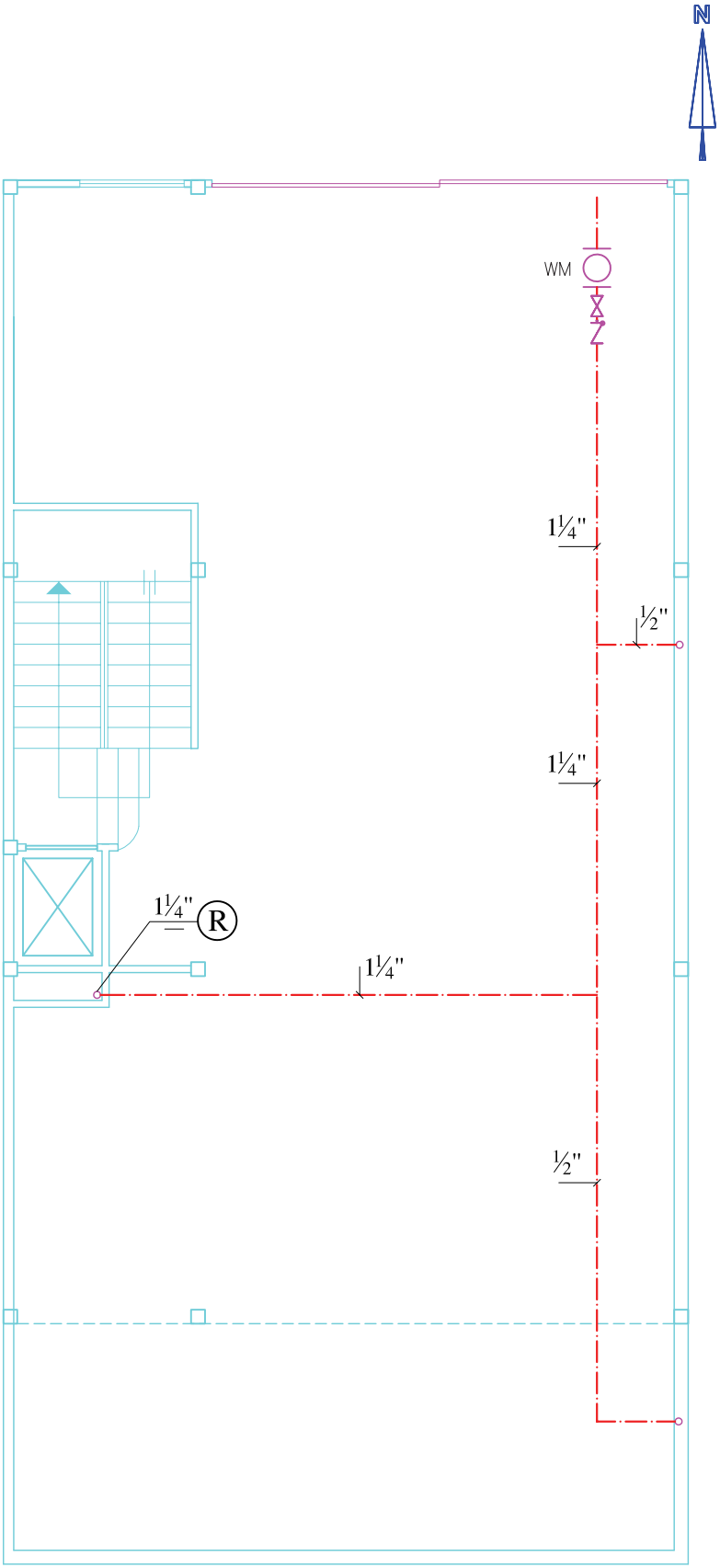

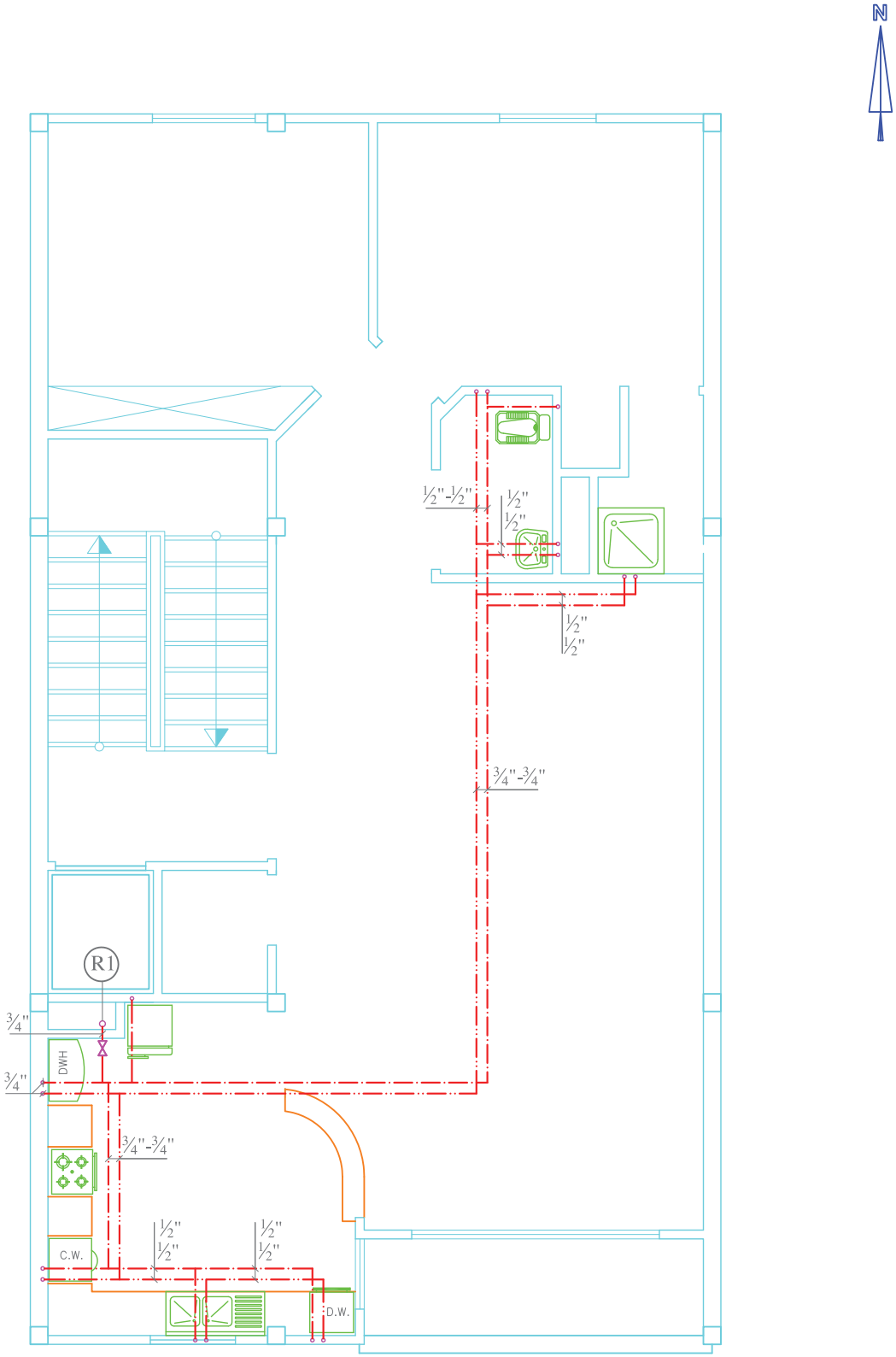

شکل ۱۹ــ۱ــ الف و ب پلان یک ساختمان جنوبی چهارطبقه را نشان می‌دهد. طبقه همکف پارکینگ بوده و سه طبقه دیگر واحدهای مسکونی تیپ مشابه می‌باشند.

شکل ۱۹ــ۱ــ الف لوله‌کشی آب سرد همکف را نشان می‌دهد. کنتور در جلوی در ساختمان قرار داشته و پس از آن لوله‌کشی آب به سمت داخل ساختمان امتداد می‌یابد. بعد از کنتور اولین انشعاب شیر برداشت شستشوی پارکینگ بوده و پس از آن لوله تغذیه آب طبقات مسکونی قرار دارد. به این لوله قائم، رایزر گفته و آن را با حرف R نشان می‌دهند. در انتهای مسیر لوله آب حیاط مشاهده می‌شود. در شکل ۱۹ــ۱ــ ب لوله‌کشی آب سرد و آب گرم تیپ طبقات ترسیم شده است. آب سرد ورودی به هر طبقه ابتدا وارد شیر اصلی قطع و وصل واحد مسکونی شده و سپس به وسایل و تجهیزات مختلف انشعاب داده می‌شود. همان‌طور که مشاهده می‌شود برای تأمین آب گرم مصرفی از آب گرم‌کن دیواری استفاده شده است. اندازه‌گذاری لوله‌های افقی در پلان انجام می‌شود اما اندازه لوله‌های رایزر در بالا و پایین خط کنار حرف R نوشته می‌شود.

در این پلان امکان اندازه‌گذاری لوله‌های رایزر وجود ندارد زیرا به علت مشابه بودن پلان‌های هر سه طبقه، از یک پلان استفاده شده است لذا برای تعیین قطر لوله‌های رایزر نقشه رایزر دیاگرام ترسیم می‌شود.

شکل ۱۹ــ۱ــ الف ــ پلان لوله‌کشی آب‌سرد مصرفی طبقه همکف
مقیاس ۱:۱۰۰

شکل ۱۹ــ۱ــب ــ پلان لوله‌کشی آب‌سرد و آب‌گرم مصرفی تیپ طبقات

مقیاس ۱:۱۰۰

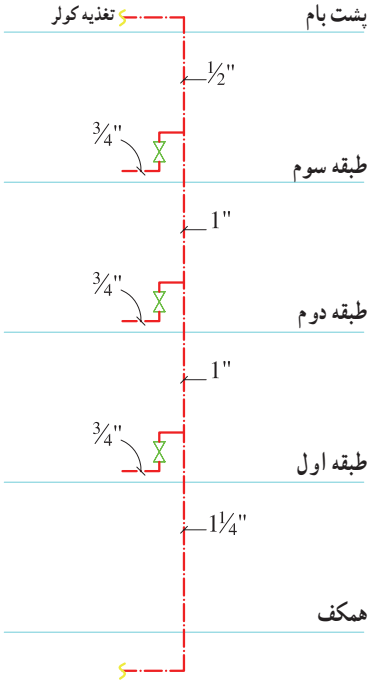

رایزر دیاگرام: شکل ۲۰ــ۱ رایزر دیاگرام پلان شکل ۱۹ــ۱ را نشان می‌دهد. هدف از ترسیم نقشه رایزر دیاگرام مشخص نمودن تعداد رایزرها، اندازه‌گذاری و نمایش تعداد انشعابات لوله‌کشی آب ساختمان می‌باشد.

شکل ۲۰ــ۱ــ رایزر دیاگرام شکل ۱۹ــ۱ با تغذیه از پایین

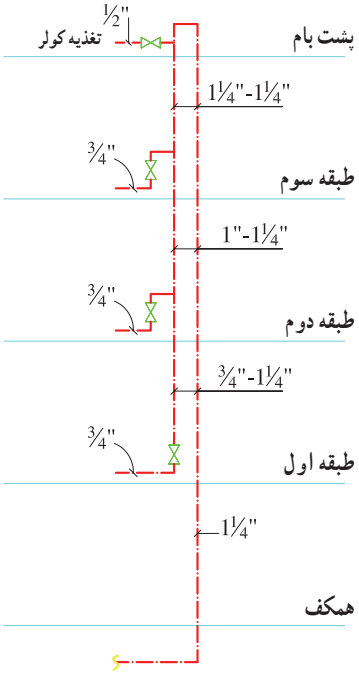

روش دیگر لوله‌کشی تغذیه آب ساختمان از بالا به پایین می‌باشد. در این صورت رایزر دیاگرام مطابق شکل ۲۱ــ۱ ترسیم می‌شود.

شکل ۲۱ــ۱ــ رایزر دیاگرام شکل ۱۹ــ۱ با تغذیه ازبالا

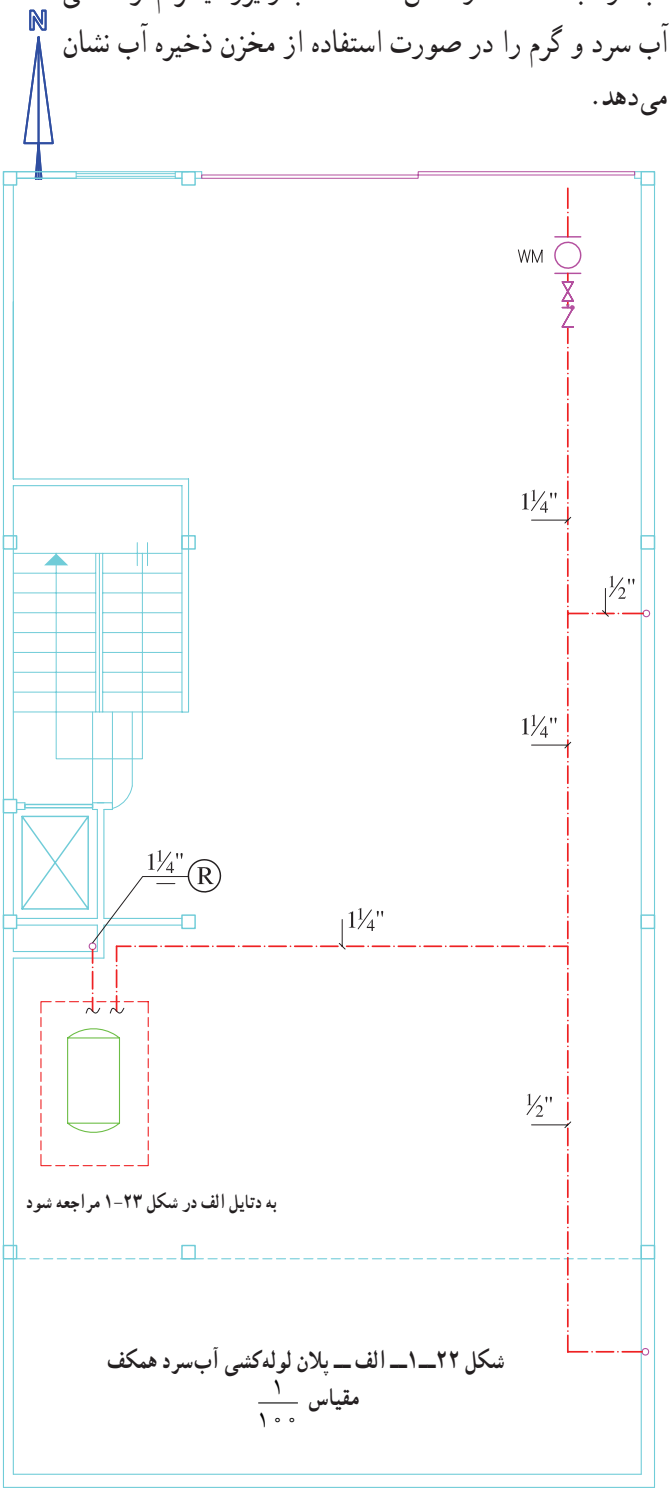

در صورتی که فشار آب شهر برای تأمین آب مصرفی ساختمان کافی نباشد می‌توان از مخزن ذخیره آب استفاده نمود. این مخزن ممکن است در پایین ساختمان و یا بر روی بام راه‌پله (خرپشته) قرار گیرد. شکل ۲۲ــ۱ــ الف جانمایی مخزن ذخیره آب در طبقه همکف و شکل ۲۲ــ۱ــ ب رایزر دیاگرام لوله‌کشی آب سرد و گرم را در صورت استفاده از مخزن ذخیره آب نشان می‌دهد.

شکل ۲۲ــ۱ــ الف ــ پلان لوله‌کشی آب‌سرد همکف
مقیاس $\frac{۱}{۱۰۰}$

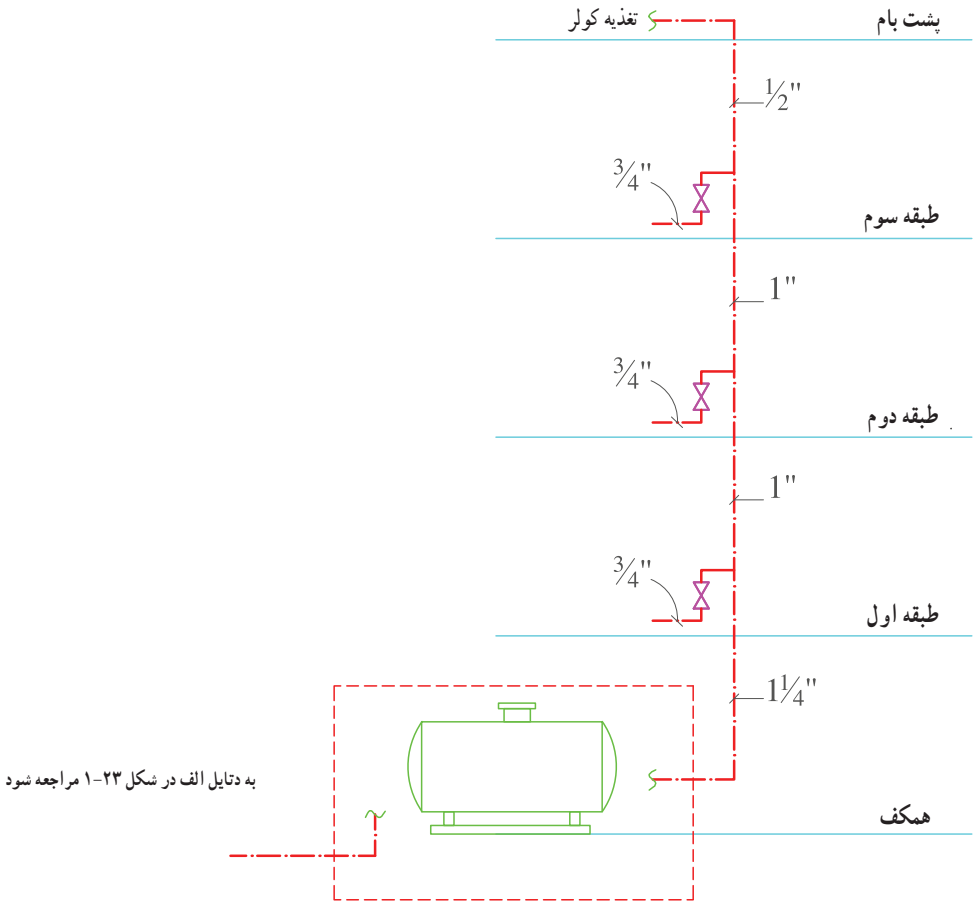

شکل ۲۲ــ۱ــ ب ــ رایزر دیاگرام شکل ۲۴ــ۱ با مخزن ذخیره از پایین

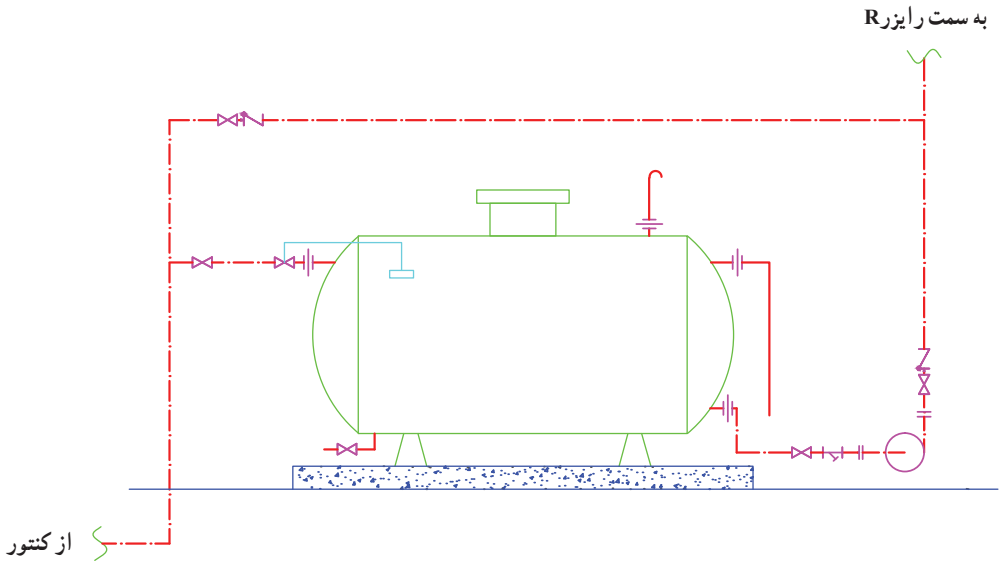

شکل ۲۳ــ۱ــ دتایل الف ــ $\frac{۱}{۵۰}$ SCALE نقشه جزئیات مخزن ذخیره و پمپ تأمین فشار آب

شکل ۲۴ــ۱ــ الف جانمایی مخزن ذخیره آب بر روی بام راه‌پله (خرپشته) و شکل ۲۴ــ۱ــ ب رایزر دیاگرام لوله‌کشی آب سرد و آب گرم همان ساختمان را نشان می‌دهد. شکل ۲۵ــ۱ دتایل ب مربوط به جزییات لوله‌کشی مخزن ذخیره در پشت‌بام را نشان می‌دهد.

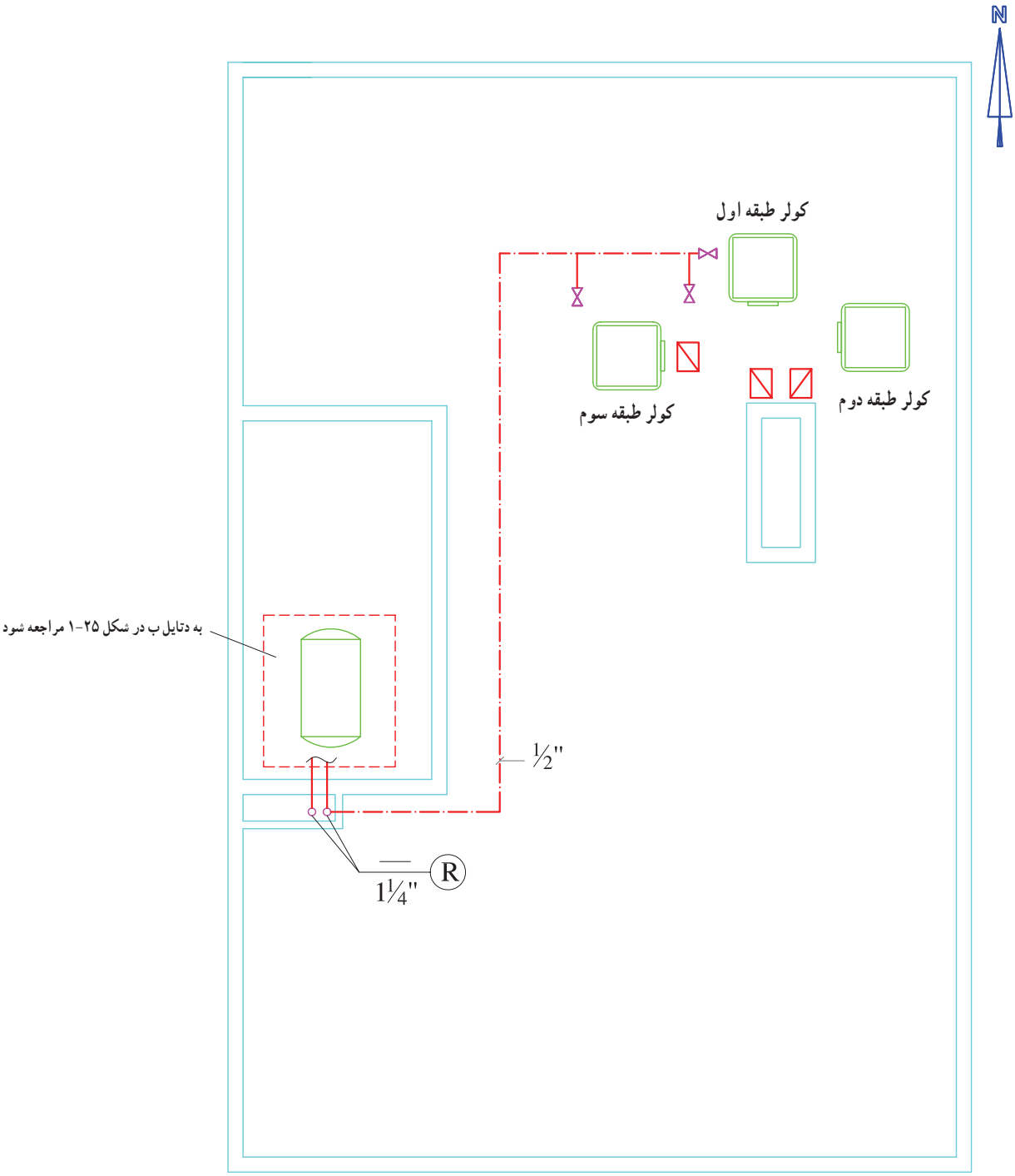

شکل ۲۴ــ۱ــ الف ــ پلان لوله‌کشی و استقرار تجهیزات پشت‌بام مقیاس $\frac{۱}{۱۰۰}$

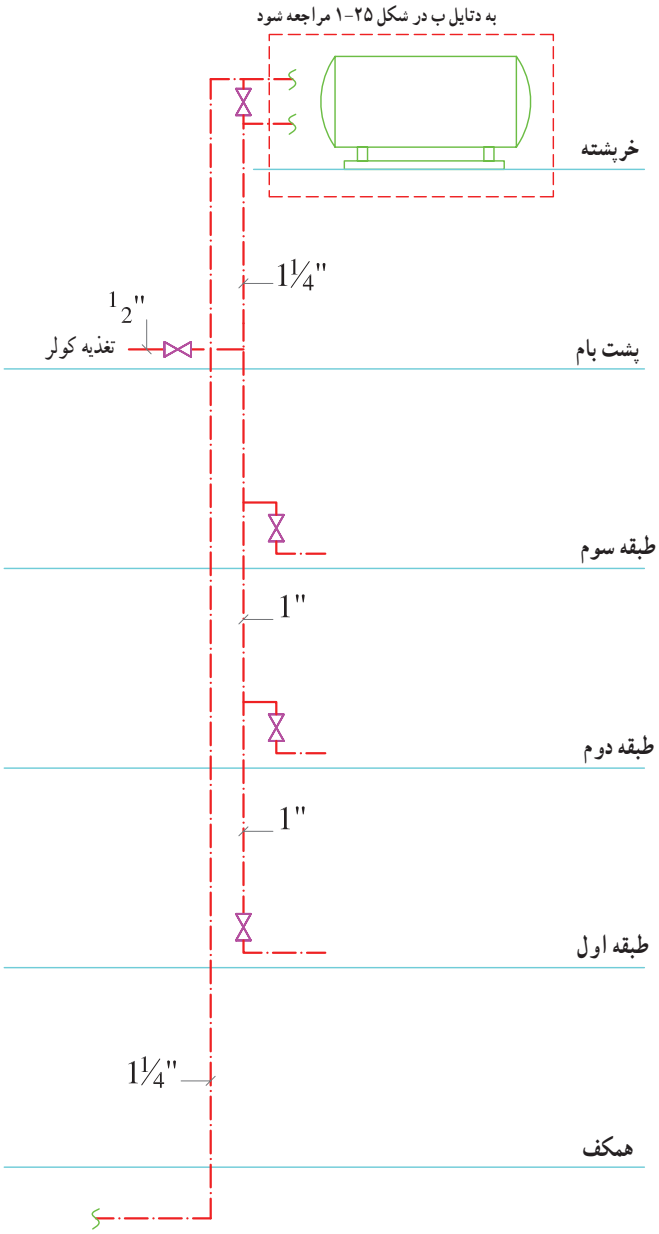

شکل ۲۴ــ۱ــ ب ــ رایزر دیاگرام شکل ۱۹ــ۱ با منبع ذخیره در بالا

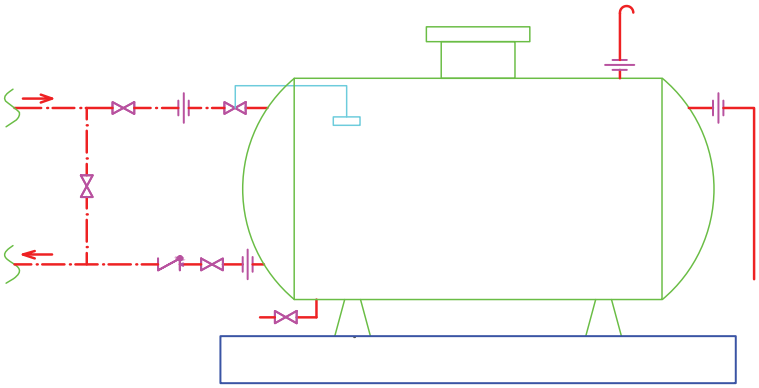

شکل ۲۵ــ۱ــ دتایل ب ــ مقیاس $\frac{۱}{۵۰}$ SCALE جزییات لوله‌کشی مخزن ذخیره پشت‌بام

شکل ۲۶ــ۱ــ الف، ب، ج، و د مربوط به یک ساختمان ۳طبقه جنوبی است. همانطور که در شکل ۲۶ــ۱ــ الف مشاهده می‌شود، در طبقه همکف پارکینگ و موتورخانه قرار دارد. در ساختمان‌هایی که دارای موتورخانه حرارت مرکزی هستند لوله اصلی آب سرد ابتدا وارد موتور خانه شده و از آنجا به محل‌های مورد نیاز انشعاب داده می‌شود. لوله‌کشی بین کنتور تا موتورخانه از کف عبور می‌کند اما لوله‌کشی آب سرد، آب گرم مصرفی و برگشت آب گرم مصرفی از موتورخانه تا رایزرهای R_1 ، R_2 ، R_3 و R_4 از زیر سقف انجام می‌شود. رایزرهای R_1 وR_3 برای تأمین آب حمام طبقات اول و دوم و رایزر R_2 نیز تغذیه آب مورد نیاز سرویس بهداشتی و آشپزخانه طبقات بالا به‌کار می‌رود. رایزر R_4 نیز برای هدایت لوله از زیر سقف پارکینگ تا کف و امتداد آن به‌سمت شیر حیاط در نظر گرفته شده است.

برای تعیین اندازه لوله‌های رایزر، قطر لوله در بالا یا پایین خط کنار عبارت —(R) نوشته می‌شود، در صورت امتداد لوله به‌سمت بالا، قطر لوله را در بالای خط (به‌طور مثال : $\overset{1''}{(R_1)}$) می‌نویسند. اما در حالتی که لوله به‌سمت پایین انشعاب داده شده باشد قطر لوله در پایین خط (به‌طور مثال $\underset{1''}{(R_1)}$) نوشته می‌شود.

در رایزر R_1 اولین عدد از سمت چپ $\frac{3''}{4}$ مربوط به اولین لوله از سمت چپ (آب سرد) و خط تیرهٔ زیر خط رایزر مشخص‌کننده این‌است که این رایزر از زیر سقف به سمت پایین امتداد ندارد. در رایزر R_2 اولین عدد از سمت راست $1\frac{1''}{4}$ مربوط به بالاترین لوله (آب سرد) می‌باشد.

شکل ۲۶ــ۱ــب پلان لوله‌کشی آب‌سرد، آب‌گرم مصرفی و برگشت آب گرم مصرفی طبقه اول را نشان می‌دهد. لوله ورودی آب در رایزر R_2 به سمت داخل آشپزخانه از کف طبقه انجام می‌شود اما در سرویس بهداشتی و حمام به‌دلیل نصب سقف کاذب می‌توان لوله ورودی ازرایزرهای R_1 و R_3 به داخل طبقه را از داخل سقف کاذب عبور داد. به‌دلیل این‌که در پلان نمی‌توان مشخص نمود که محل ورود لوله انشعابی از رایزر برای هر طبقه در کف یا سقف کاذب است این عمل در نقشه رایزر دیاگرام صورت می‌گیرد.

با توجه به قرار گرفتن کولر این طبقه در تراس، می‌بایستی از انتهای مسیر لولهٔ آب سرد توالت غربی یک انشعاب به‌سمت تراس کشیده شده است.

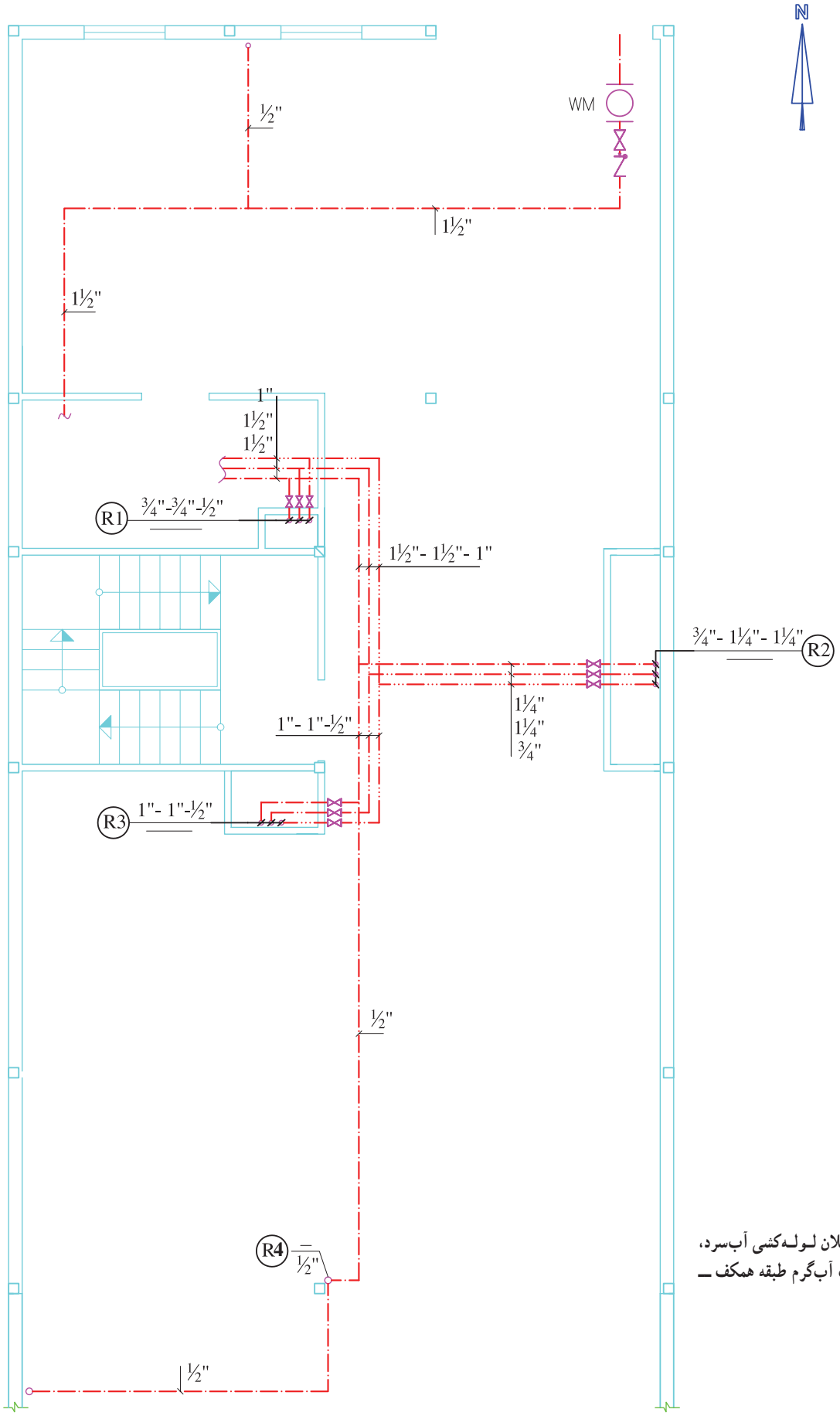

شکل ۲۶ــ۱ــ ج لوله‌کشی آب سرد، آب‌گرم و برگشت آب‌گرم مصرفی طبقه دوم را نشان می‌دهد. به‌دلیل قرار گرفتن کولرهای این طبقه در پشت بام، لولهٔ آب سرد رایزرهای R_1 و R_3 به سمت پشت‌بام امتداد می‌یابند.

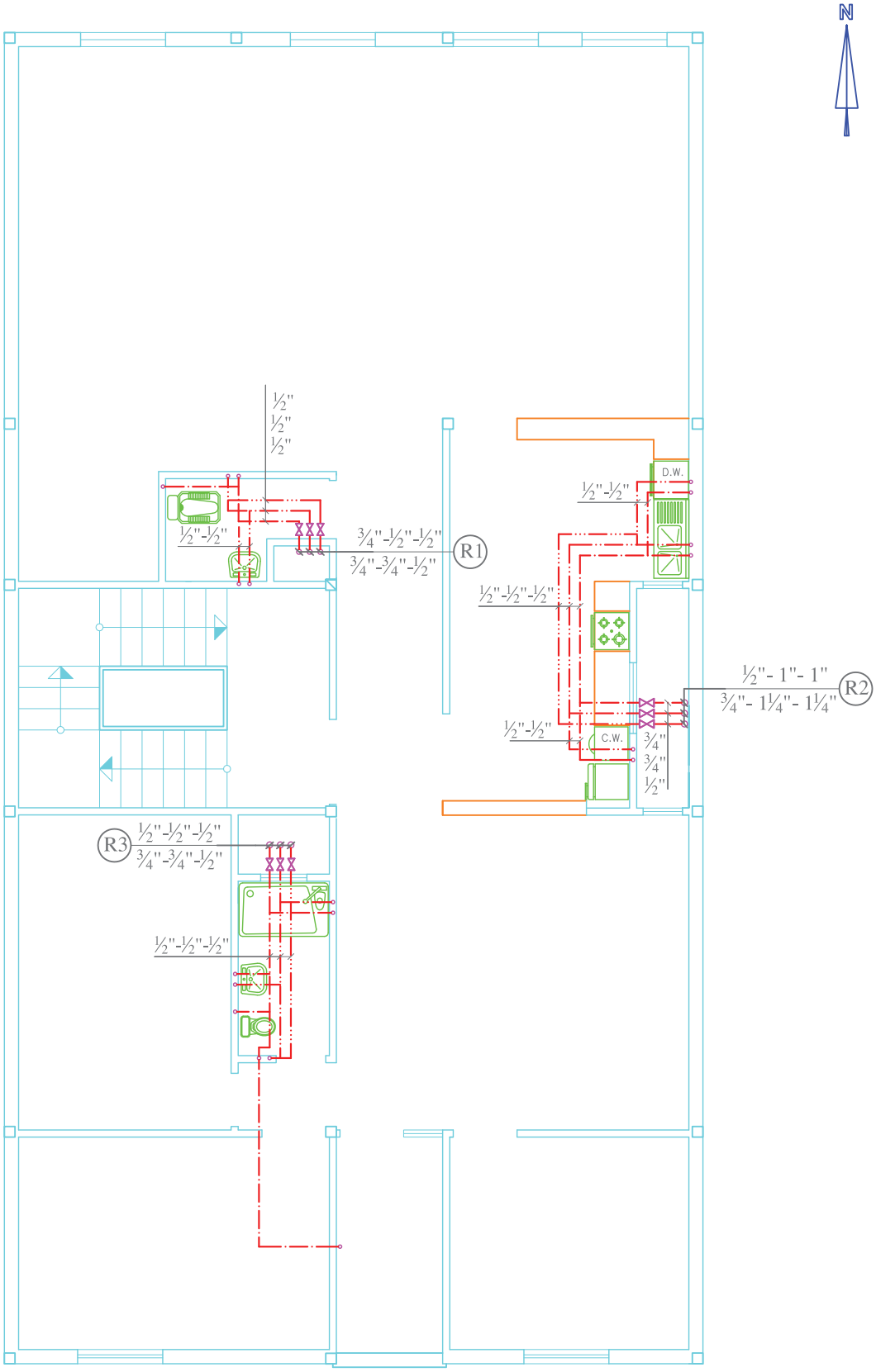

شکل۲۶ــ۱ــ الف ــ پلان لوله‌کشی آب‌سرد، آب‌گرم مصرفی و برگشت آب‌گرم طبقه همکف ــ مقیاس $\frac{۱}{۱۰۰}$

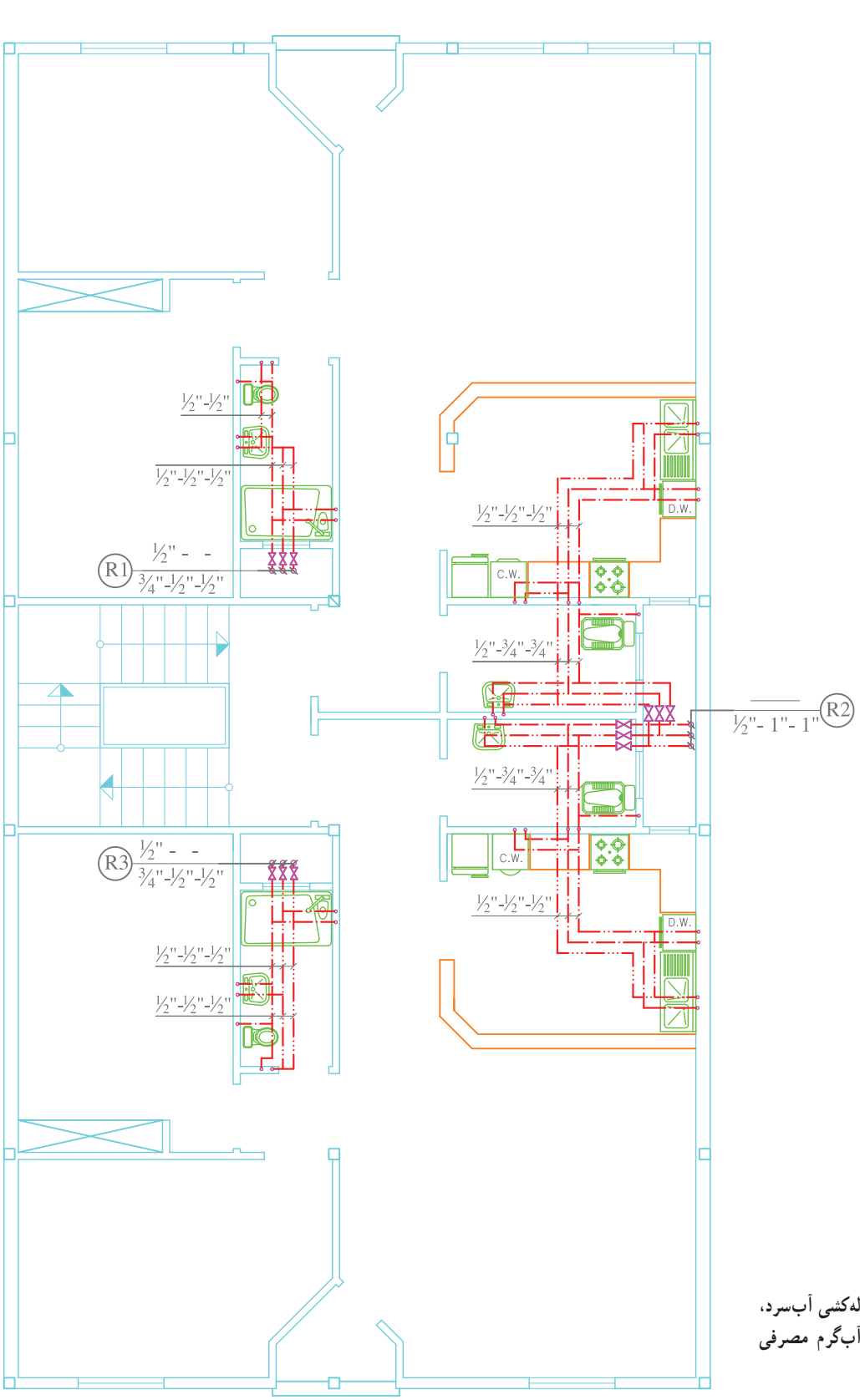

شکل ۲۶ــ۱ــ ب ــ پلان لوله‌کشی آب‌سرد، آب‌گرم مصرفی و برگشت آب‌گرم مصرفی طبقه‌اول ــ مقیاس $\frac{۱}{۱۰۰}$

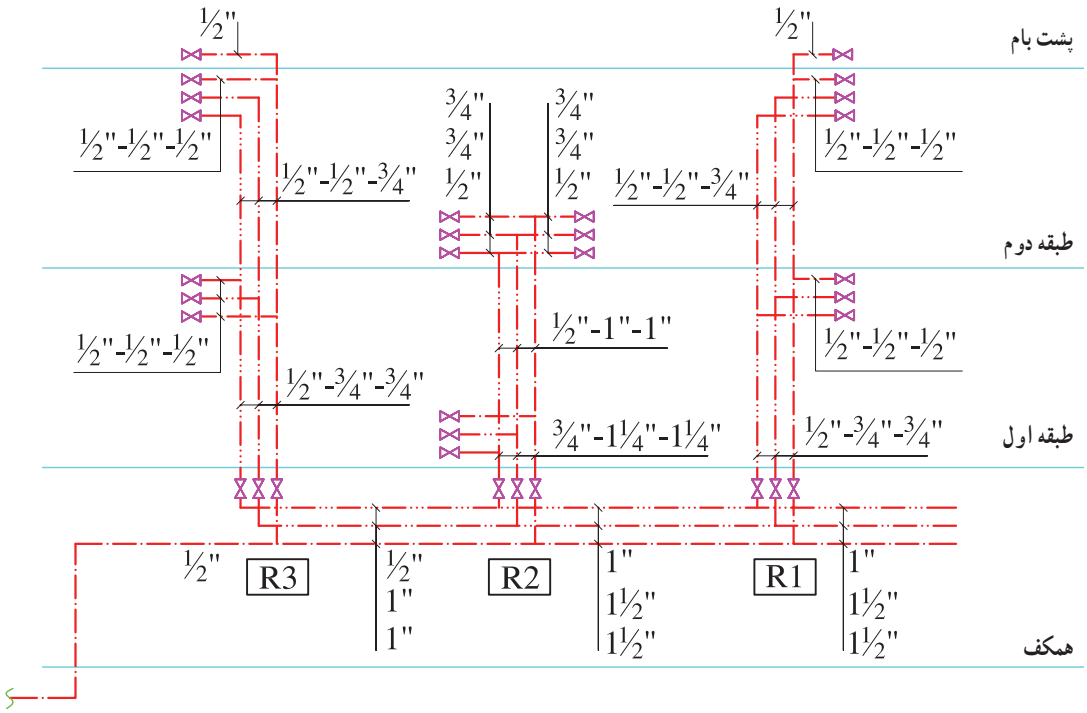

شکل ۲۶ــ۱ــ پ ــ پلان لوله‌کشی آب‌سرد، آب‌گرم مصرفی و برگشت آب‌گرم مصرفی طبقه دوم ــ مقیاس $\frac{۱}{۱۰۰}$

شکل ۲۶ــ۱ــ ت ــ رایزر دیاگرام لوله‌کشی آب‌سرد، آب‌گرم مصرفی و برگشت آب‌گرم مصرفی

۳ــ۲ــ۱ــ مسیر لوله‌کشی : انتخاب مسیر لوله‌کشی آب سرد و آب‌گرم و برگشت آب‌گرم مصرفی طبق مقررات ذکرشده در کتاب مبحث شانزدهم مقررات ملی ساختمان ایران تحت عنوان «تأسیسات بهداشتی» صورت می‌گیرد این ضوابط و مقررات عبارتند از :

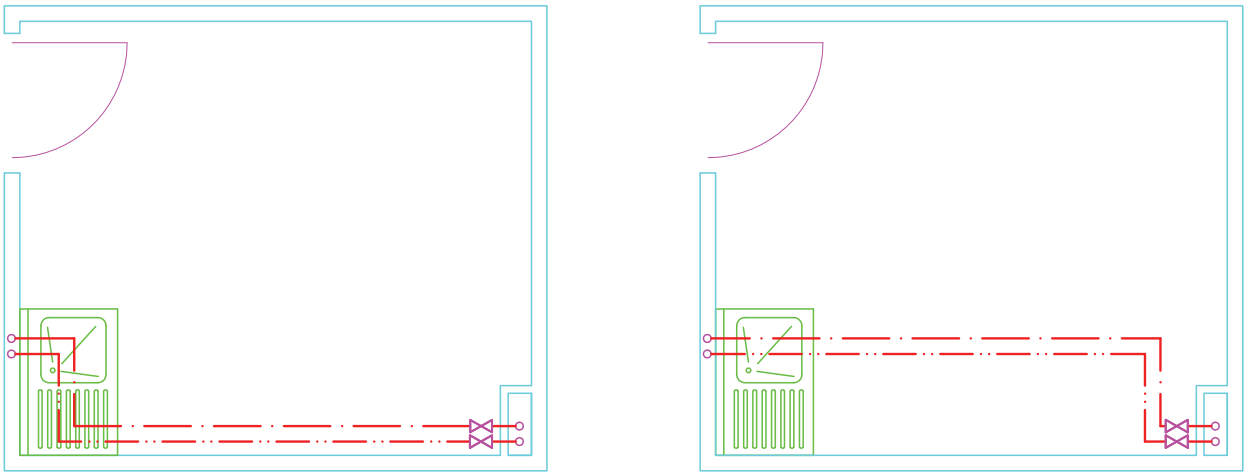

۱ــ لوله‌کشی باید در مسیرهایی اجرا شود که همه‌جا دراطراف لوله‌ها و دیگر اجزای لوله‌کشی فضای لازم برای تعمیر، تعویض و کار با ابزار عادی وجود داشته باشد (شکل۲۷ــ۱).

الف) درست

ب) نادرست

شکل ۲۷ــ۱

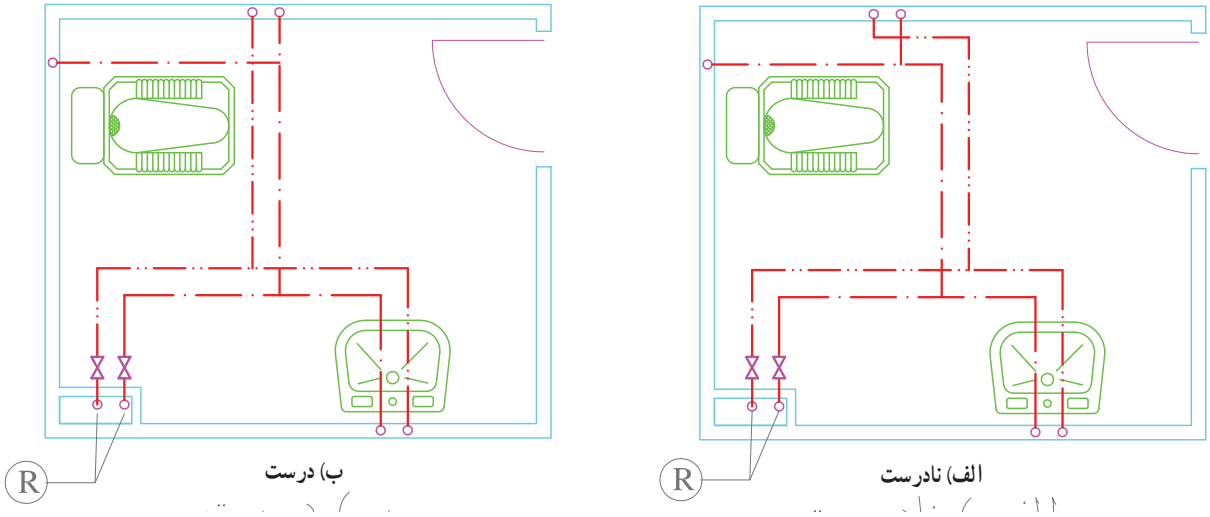

۲ــ مسیر لوله‌کشی حتی‌الامکان کوتاه‌ترین مسیر و کم‌ترین تغییر جهت را داشته باشد و سعی شود عمود یا موازی دیوار ساختمان باشد. خطوط لوله نیز باید موازی و نزدیک به‌هم باشد (شکل ۲۸ــ۱).

الف) نادرست

ب) درست

شکل ۲۸ــ۱

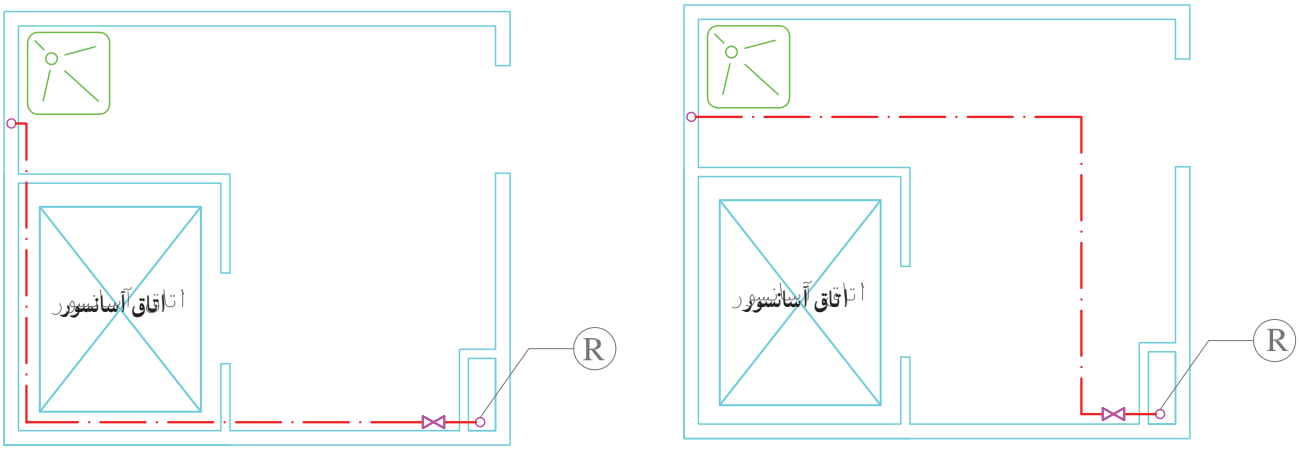

۳ــ خطوط لوله نباید از داخل دودکش، کانال هوا، چاهک، آسانسور و اتاق برق عبور کند (شکل ۲۹ــ۱).

الف) درست

ب) نادرست

شکل ۲۹ــ۱

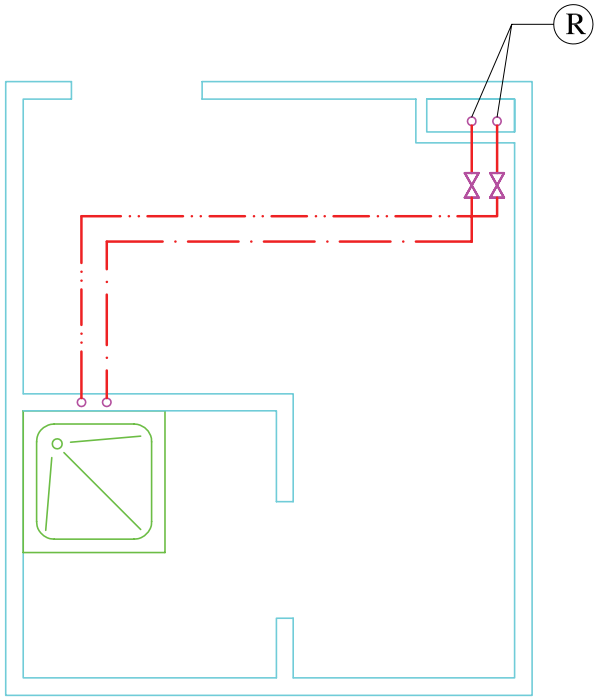

۴ــ مسیر لوله‌کشی طوری انتخاب شود که در صورت نیاز به تعویض لوله، به مصالح و لوازم بهداشتی آسیب وارد نشود (لوله از زیر سنگ توالت یا زیردوشی عبور نکند). (شکل ۳۰ــ۱).

* لوله‌کشی از کف انجام شده است.

درست

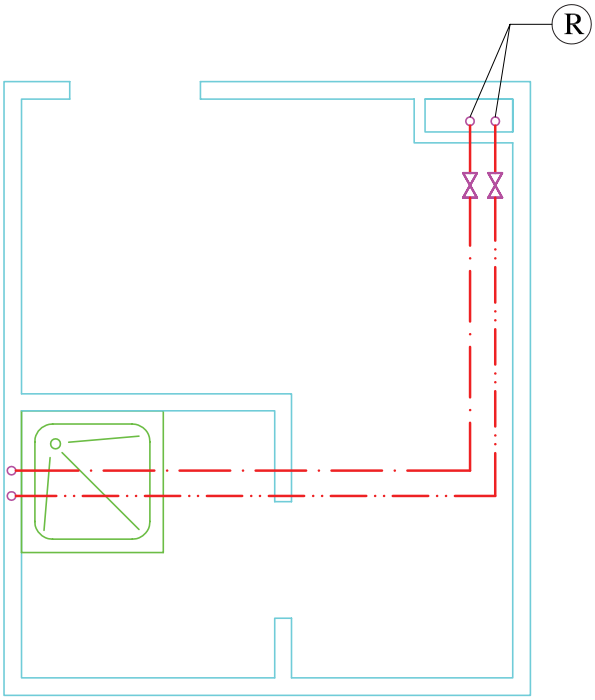

* لوله‌کشی از کف انجام شده است.

نادرست

شکل ۳۰ــ۱

علاوه بر موارد فوق رعایت نکات زیر الزامی است :

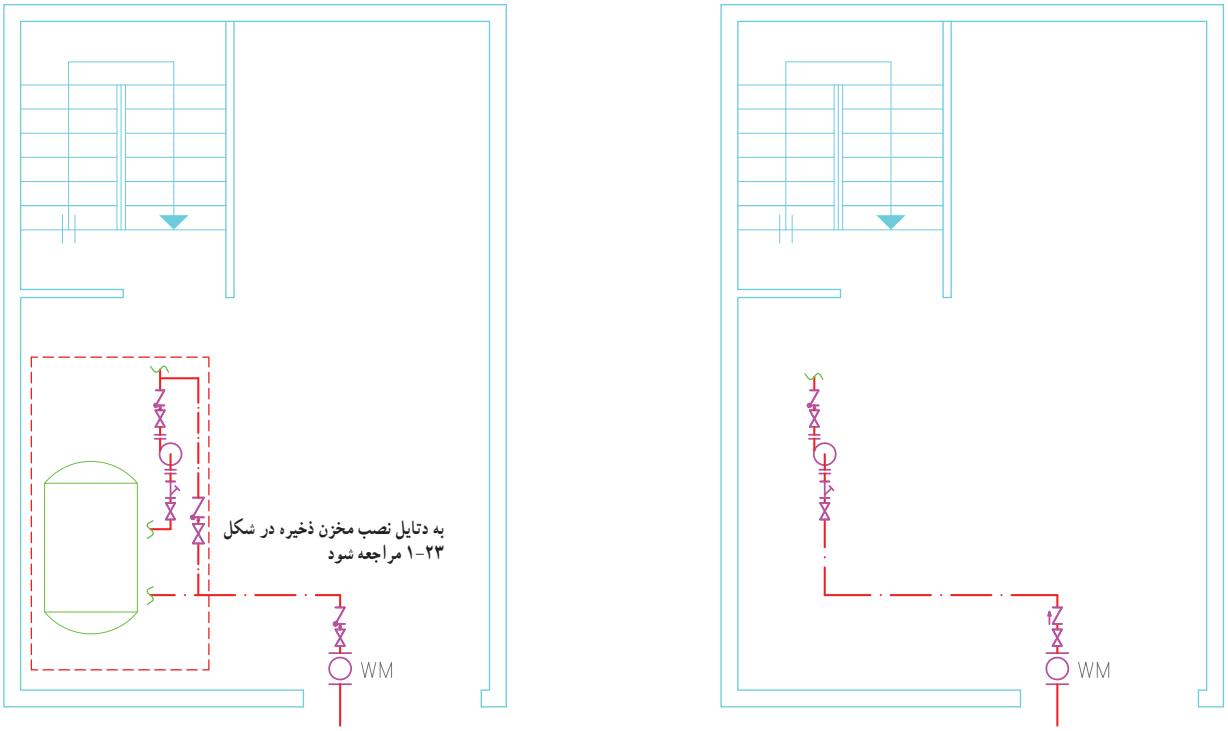

۱ــ نصب مستقیم پمپ بر روی لولهٔ انشعاب آب شهر مجاز نیست (شکل ۳۱ــ۱).

۲ــ در نقطه خروج لوله از کنتور شیر قطع و وصل و شیر یک طرفه نصب شود.

۳ــ در ورودی لوله‌ی آب هر آپارتمان باید شیر قطع و وصل و شیر یک‌طرفه نصب شود.

۴ــ بر روی لوله رایزر که حداقل به دو طبقه آب می‌رساند شیر قطع و وصل و شیر تخلیه نصب شود.

۵ــ در صورتی که طول لوله آب‌گرم در لوله‌کشی به قطر تا $\frac{1''}{2}$ ، $\frac{3''}{4}$ تا ″۱ و بیش از ″۱ به‌ترتیب بیش از ۱۲، ۸ و ۳ متر باشد، استفاده از لولهٔ برگشت آب‌گرم مصرفی الزامی است.

۶ــ لوله‌های قائم ممکن است روکار باشند یا داخل شفت[1] قرار گیرند.

۷ــ لوله‌های افقی ممکن است روکار باشند یا داخل سقف کاذب یا کانال کوچک افقی[2] قرار گیرند.

۸ــ برای ساختمان مسکونی بیش از ۴ طبقه یا بیش از ۱۰ واحد آپارتمانی باید مخزن ذخیره پیش‌بینی شود.

۹ــ نکات اجرایی در پایین نقشه نوشته شود، مانند :

ــ لوله‌کشی در سقف کاذب اجرا شود.

ــ برای عایق‌کاری از پشم شیشه به ضخامت یک اینچ با روکش آلومینیوم استفاده شود.

۱ــ کانال عمودی ساخته شده از مصالح ساختمانی (داکت)

۲ــ ترنچ

درست

نادرست

شکل ۳۱ــ۱

۴ــ۲ــ۱ــ ترسیم نقشه‌های لوله‌کشی آب سرد و آب‌گرم بهداشتی :

تمرین : شکل ۳۲ــ۱ــ الف، ب، پ، ت و ث نقشه معماری یک ساختمان ۵ طبقه را نشان می‌دهد. مطلوب‌است :

۱ــ جانمایی وسایل بهداشتی آشپزخانه، حمام و سرویس بهداشتی

۲ــ ترسیم لوله‌کشی آب‌سرد، آب‌گرم و برگشت آب گرم مصرفی با توجه به مخزن ذخیره مستقر در بام

۳ــ ترسیم رایزر دیاگرام لوله‌کشی آب سرد

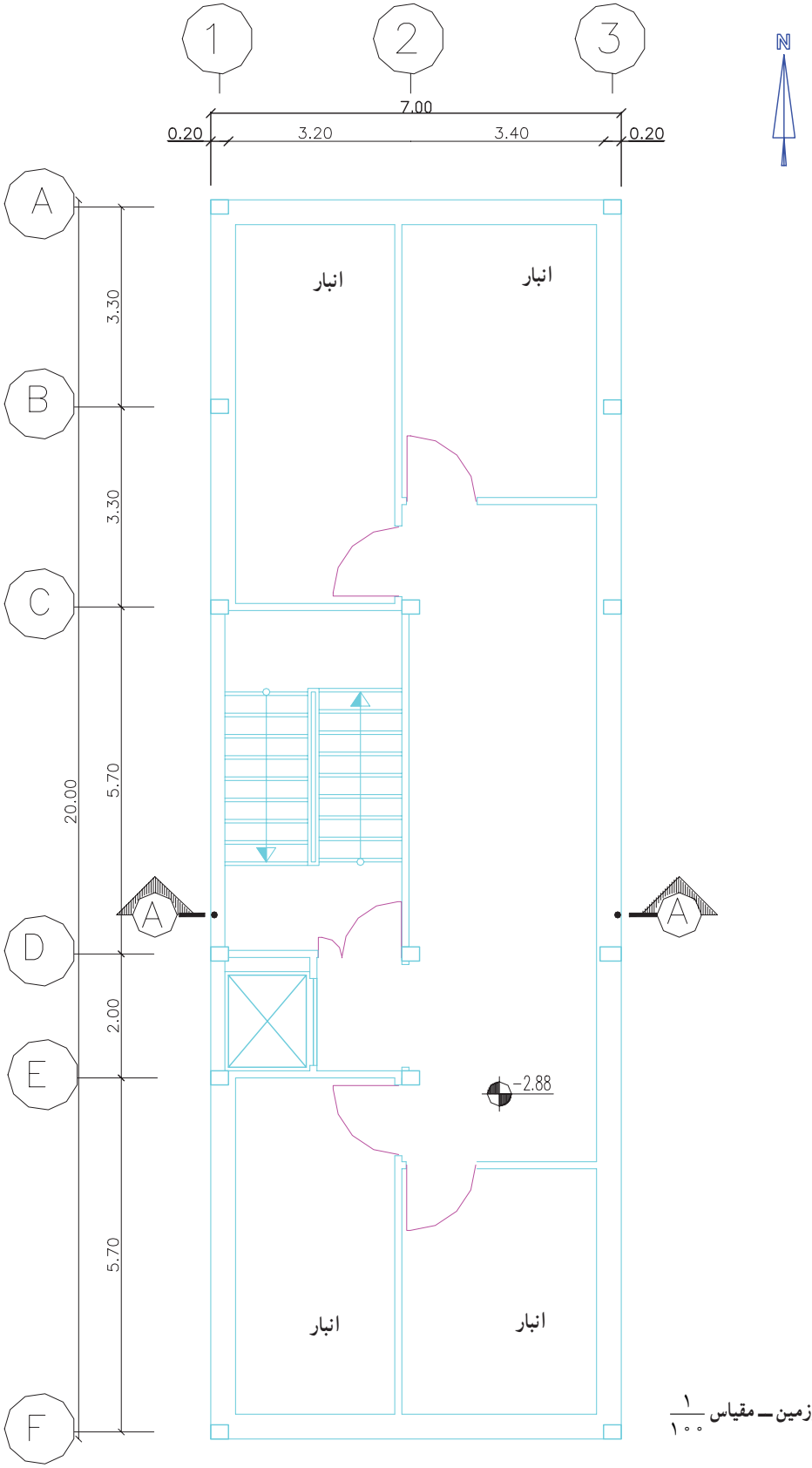

شکل ۳۲ــ۱ــ الف ــ پلان زیرزمین ــ مقیاس $\frac{۱}{۱۰۰}$

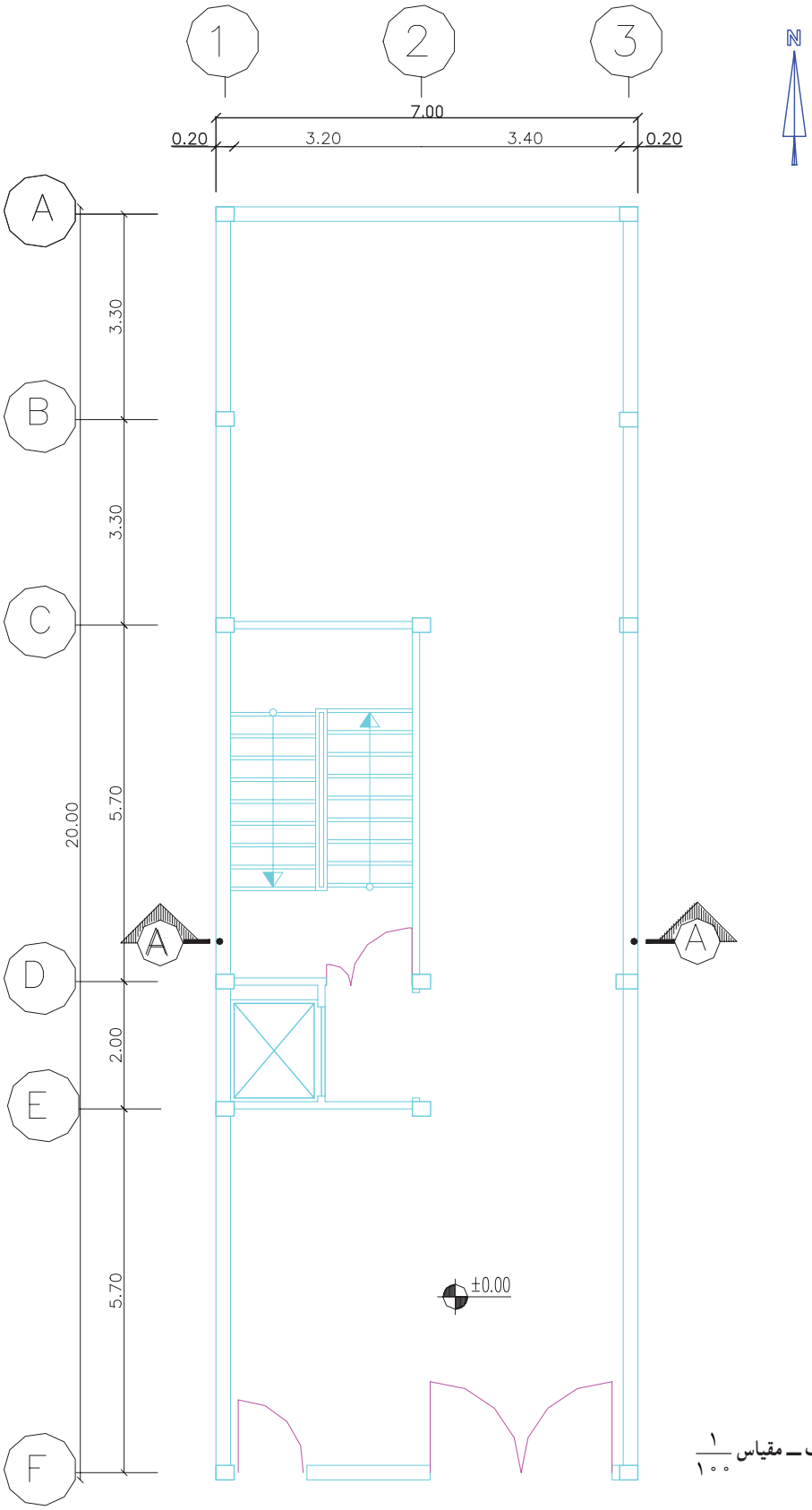

شکل ۳۲ـ۱ـ ب ـ پلان طبقه‌همکف ـ مقیاس $\frac{۱}{۱۰۰}$

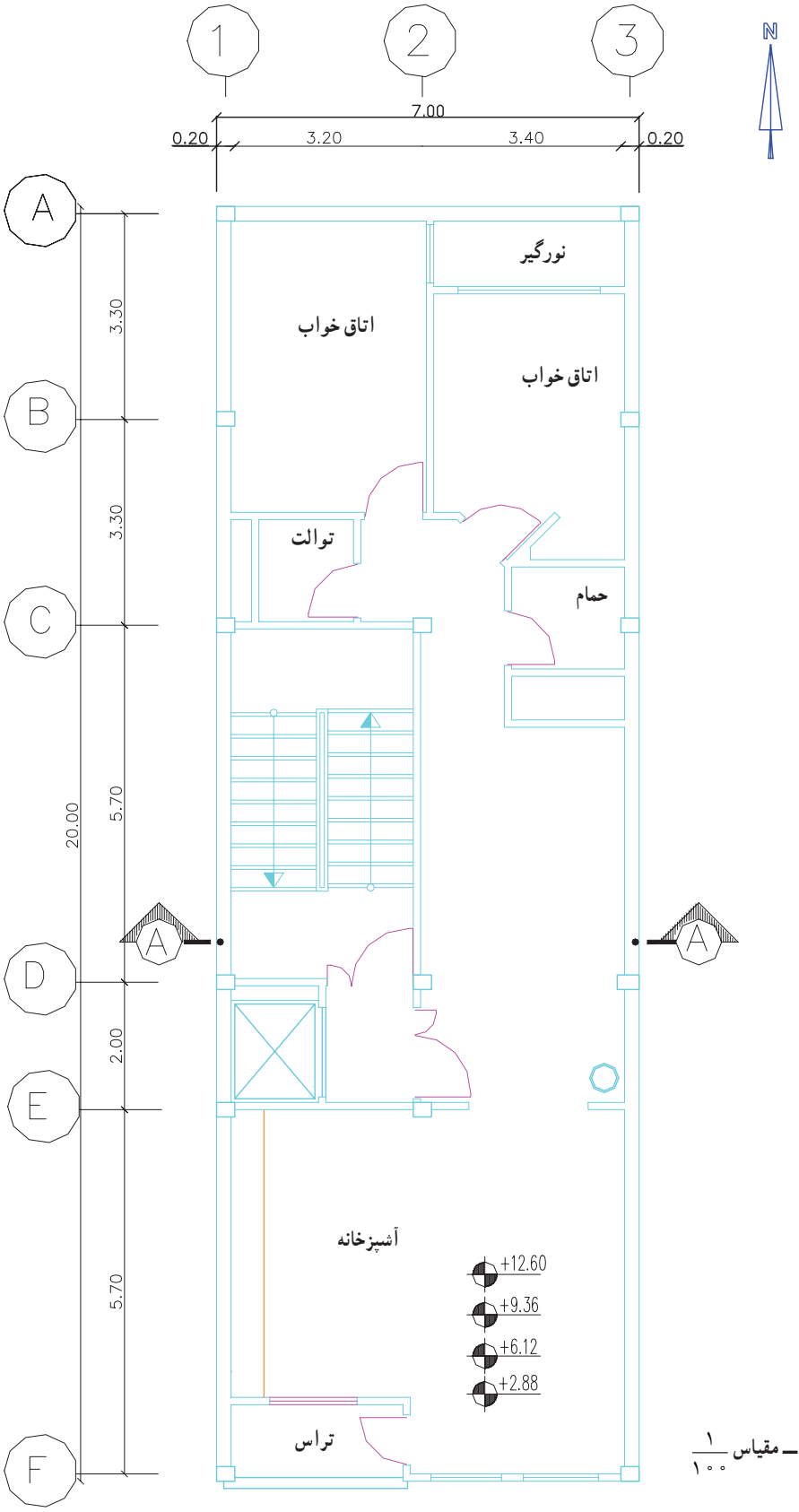

شکل ۳۲ــ۱ــ پ ــ پلان تیپ طبقات ــ مقیاس $\frac{۱}{۱۰۰}$

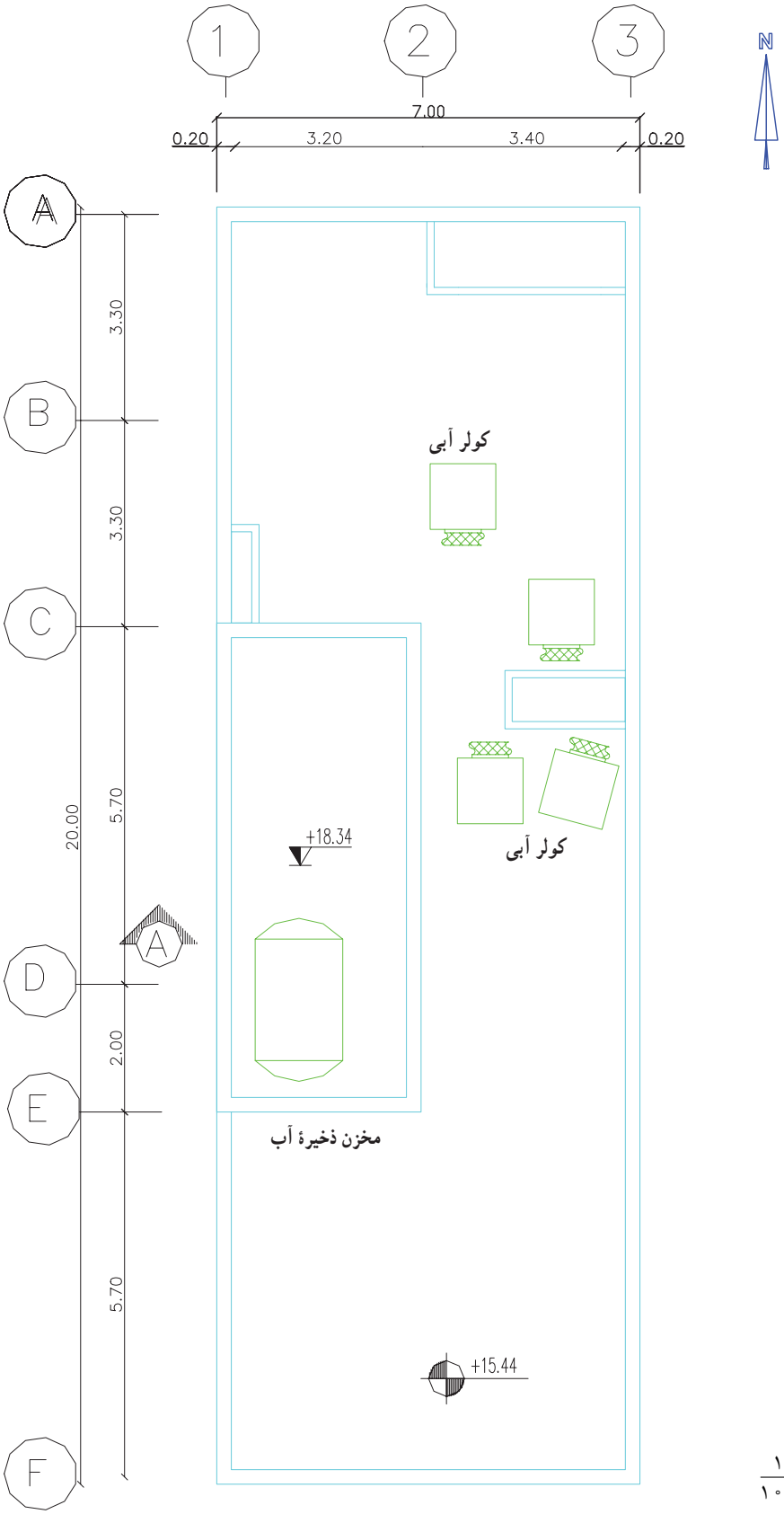

شکل ۳۲ــ۱ــ ت ــ پلان بام ــ مقیاس $\frac{۱}{۱۰۰}$

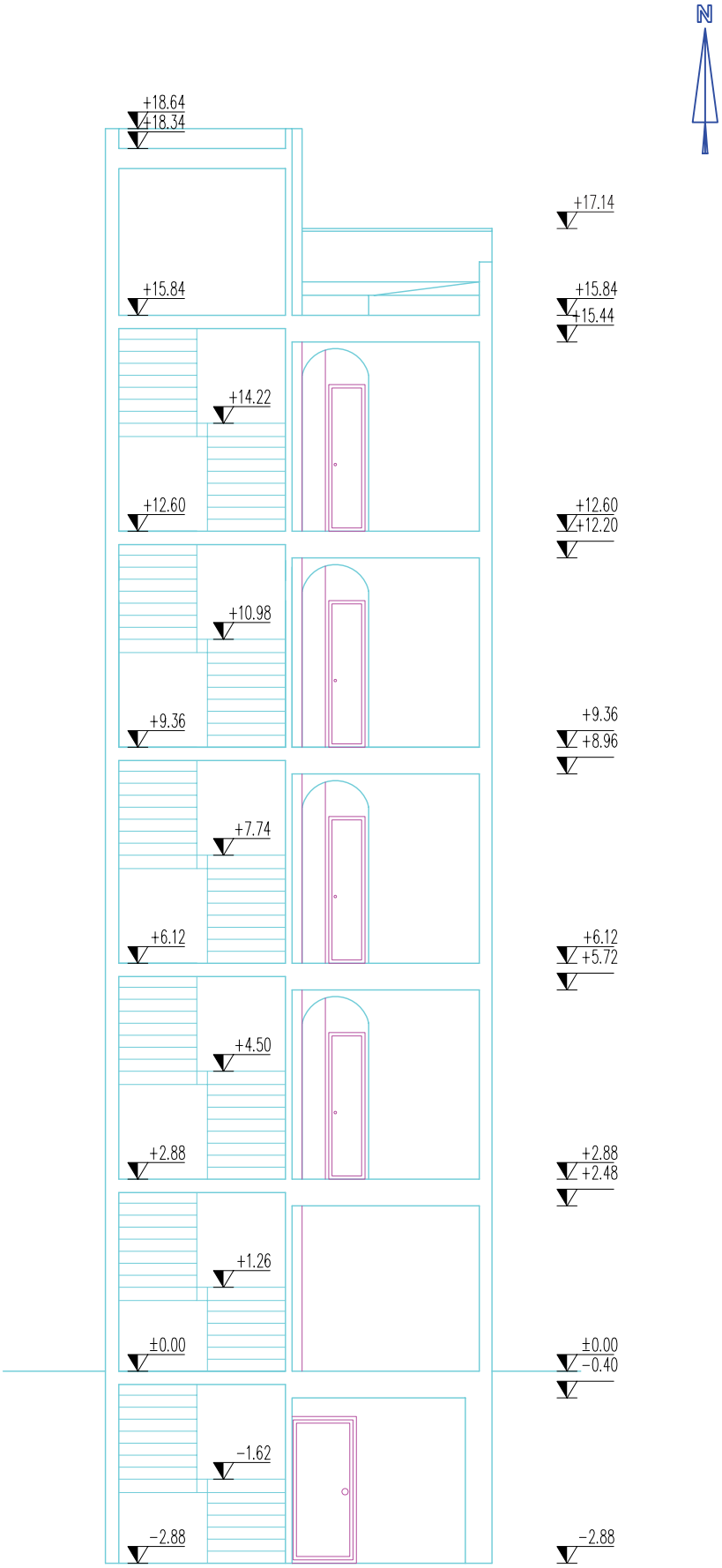

شکل ۳۲ــ۱ــ ث ــ برش A ــ A

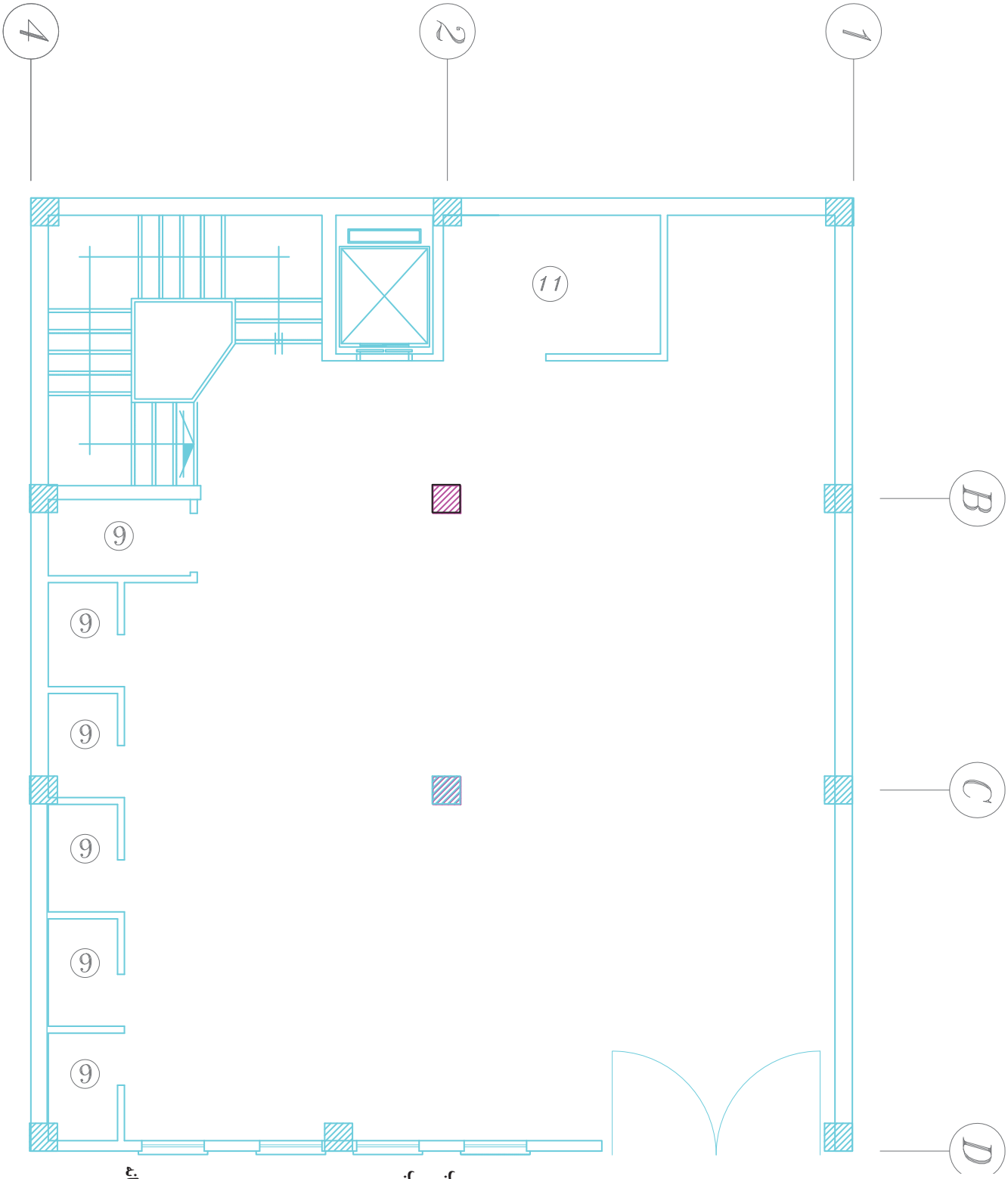

تمرین : شکل ۳۳ـ۱ـ الف، ب، پ و ت نقشه معماری یک ساختمان چهارطبقه را نشان می‌دهد. مطلوب‌است :

۱ـ جانمایی وسایل بهداشتی آشپزخانه، حمام و سرویس بهداشتی طبقات

۲ـ ترسیم لوله‌کشی آب‌سرد، آب‌گرم و برگشت آب‌گرم مصرفی (آب‌گرم مصرفی در موتورخانه تأمین می‌شود.)

۳ـترسیم رایزر دیاگرام لوله‌کشی آب‌سرد و آب‌گرم و برگشت آب گرم مصرفی

۱ــ سالن
۲ــ آشپزخانه
۳ــ اتاق خواب
۴ــ اتاق خواب
۵ــ نورگیر
۶ــ توالت
۷ــ حمام
۸ــ تراس
۹ــ انباری
۱۰ــ کولر
۱۱ــ موتورخانه

شکل ۳۳ــ۱ــ الف ــ پلان طبقه همکف ــ مقیاس $\frac{۱}{۱۰۰}$

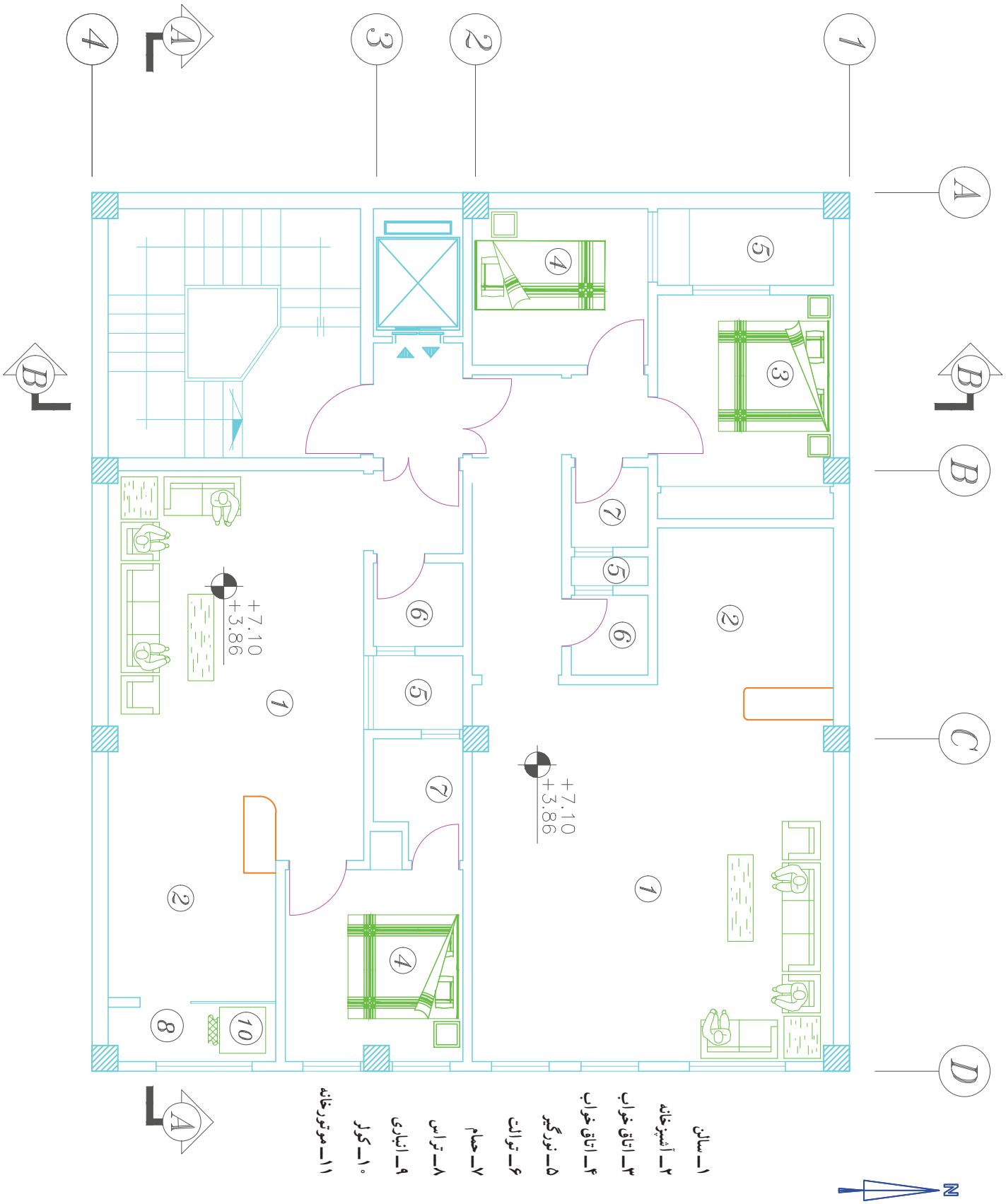

۱ــ سالن
۲ــ آشپزخانه
۳ــ اتاق خواب
۴ــ اتاق خواب
۵ــ نورگیر
۶ــ توالت
۷ــ حمام
۸ــ تراس
۹ــ انباری
۱۰ــ کولر
۱۱ــ موتورخانه

شکل ۳۳ــ۱ــ ب ــ پلان طبقه اول و دوم ــ مقیاس $\frac{1}{100}$

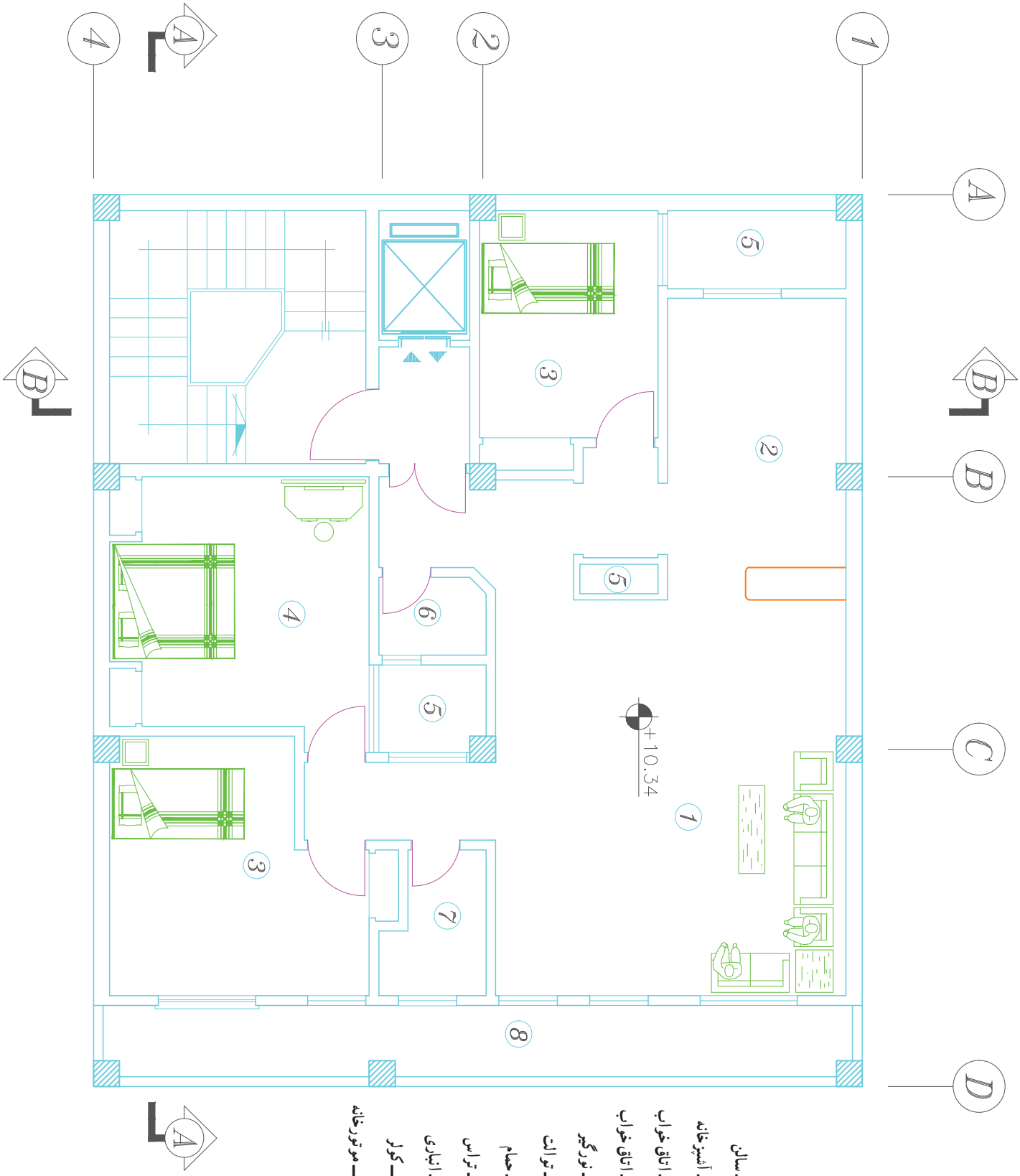

۱ــ سالن
۲ــ آشپزخانه
۳ــ اتاق خواب
۴ــ اتاق خواب
۵ــ نورگیر
۶ــ توالت
۷ــ حمام
۸ــ تراس
۹ــ انباری
۱۰ــ کولر
۱۱ــ موتورخانه

شکل ۳۳ــ۱ــ پ ــ پلان طبقه سوم ــ مقیاس $\frac{۱}{۱۰۰}$

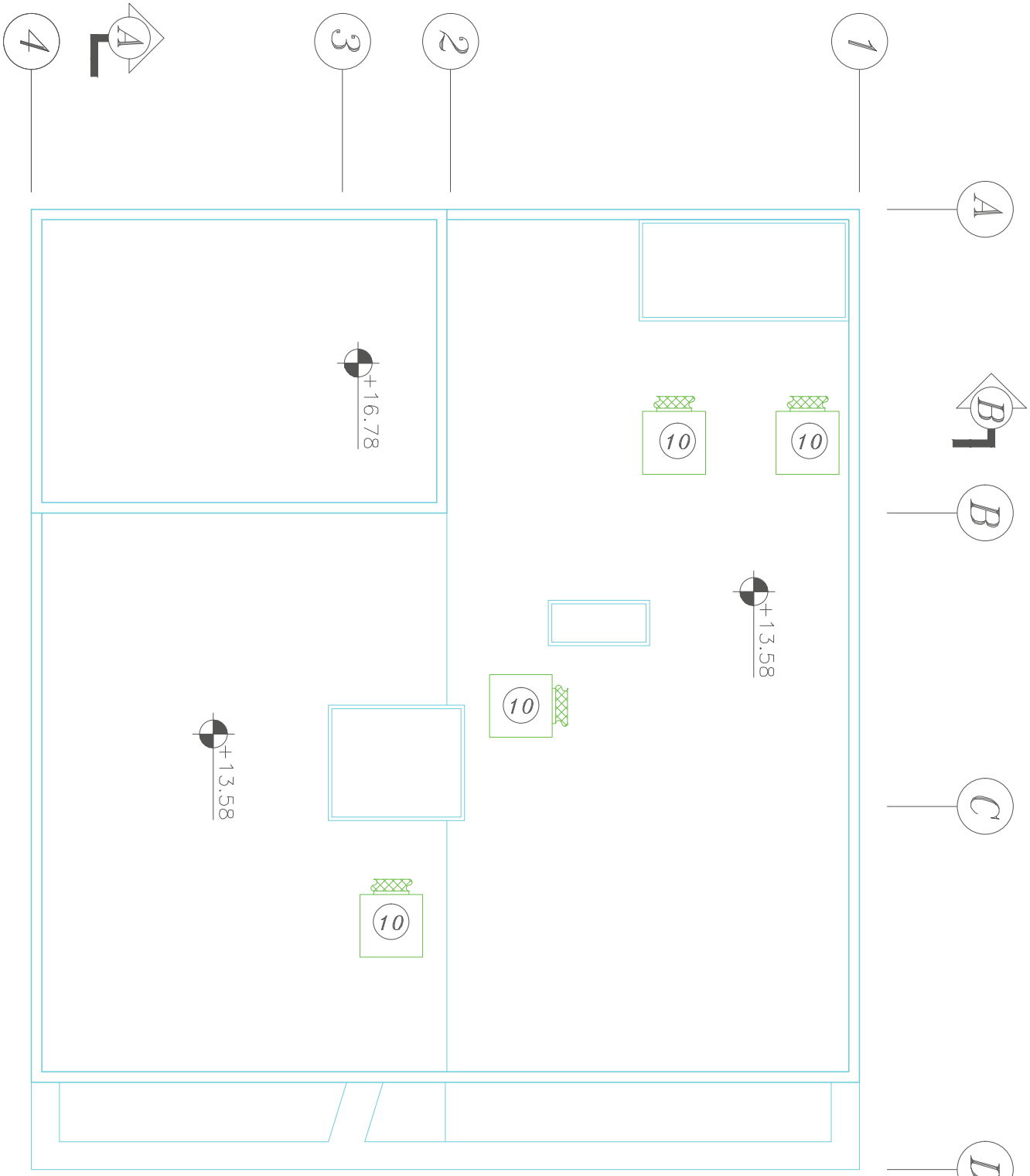

۱ــ سالن
۲ــ آشپزخانه
۳ــ اتاق خواب
۴ــ اتاق خواب
۵ــ نورگیر
۶ــ توالت
۷ــ حمام
۸ــ تراس
۹ــ انباری
۱۰ــ کولر
۱۱ــ موتورخانه

شکل ۳۳ــ۱ــ ت ــ پلان بام ــ مقیاس $\frac{۱}{۱۰۰}$

۳ــ۱ــ لوله‌کشی فاضلاب، هواکش و آب باران

۱ــ۳ــ۱ــ نماد لوله‌ها و فیتینگ‌ها :

لولهٔ فاضلاب	
رایزر در پلان (فاضلاب، هواکش و آب باران)	
لولهٔ هواکش	
لولهٔ آب باران	S
زانوی ۴۵درجه	
دوزانوی ۴۵درجه	
سه‌راه ۴۵درجه	
دریچه بازدید بر روی رایزر	C.O.
دریچهٔ بازدید در پلان (داخل سقف کاذب)	C.O.
دریچه بازدید کف	C.O.
کف‌شوی آب باران	
کف‌شوی	F.D.

شکل ۳۴ــ ۱ــ نماد لوله‌ها و فیتینگ‌های لوله فاضلاب،هواکش و آب باران

۲ــ۳ــ۱ــ نقشه‌خوانی :شکل۳۵ــ۱ــالف‌وب‌لوله‌کشی فاضلاب، هواکش و آب باران ساختمان یک طبقه را نشان می‌دهد.

فاضلاب‌وسایل‌بهداشتی‌توسط‌یک‌لولهٔ"۵به‌سمت‌شبکه‌جمع‌آوری فاضلاب شهری تخلیه می‌شوند. شیب این لوله یک درصد است که با علامت S = ۱٪ مشخص شده است. شیب لوله‌های فاضلاب تا قطر"$۲\frac{۱}{۲}$، دو درصد و از "۳ تا "۶ یک درصد در نظر گرفته می‌شود. در هر حال شیب لوله‌های افقی فاضلاب نباید بیش از چهار درصد باشد. آب‌باران از طریق لوله‌های قائم (رایزر) $RR_۱$ و $RR_۲$ از بام ساختمان به سطح زمین منتقل شد. و سپس در یک چاه خشک (D.W)[۳] تخلیه می‌شود.

در انتهای لولهٔ فاضلاب، دریچهٔ بازدید قرار دارد. همچنین در پایین‌ترین قسمت رایزر آب‌باران نیز یک دریچه بازدید قرار می‌گیرد. در حمام و آشپزخانه یک کف‌شوی (FD) ترسیم می‌شود. هواکش لوله‌های فاضلاب آشپزخانه از طریق رایزر $VR_۱$ تا سطح پشت‌بام امتداد می‌یابد، در حمام و توالت نیز لوله‌های هواکش از طریق رایزرهای $VR_۲$ و $VR_۳$ تا پشت‌بام امتداد دارند. انتهای بالای لولهٔ هواکش روی بام باید دست کم ۳۰ سانتی‌متر از کف بام بالاتر باشد و دهانه انتهای لوله هواکش به سمت بالا باشد.

اتصال لوله‌های فاضلاب به‌یکدیگر با زاویه ۴۵درجه و درجهت مسیر تخلیه فاضلاب ترسیم می‌شوند.

شکل ۳۵ــ۱ــ ب پلان شیب‌بندی بام ساختمان را نشان می‌دهد.

پرسش : ترسیم لوله‌های هواکش آشپزخانه، توالت و حمام طبق کدام روش (انفرادی، مداری) ترسیم شده است.

۱ــ Clean Out ۲ــ Floor Drain ۳ــ Dry Well

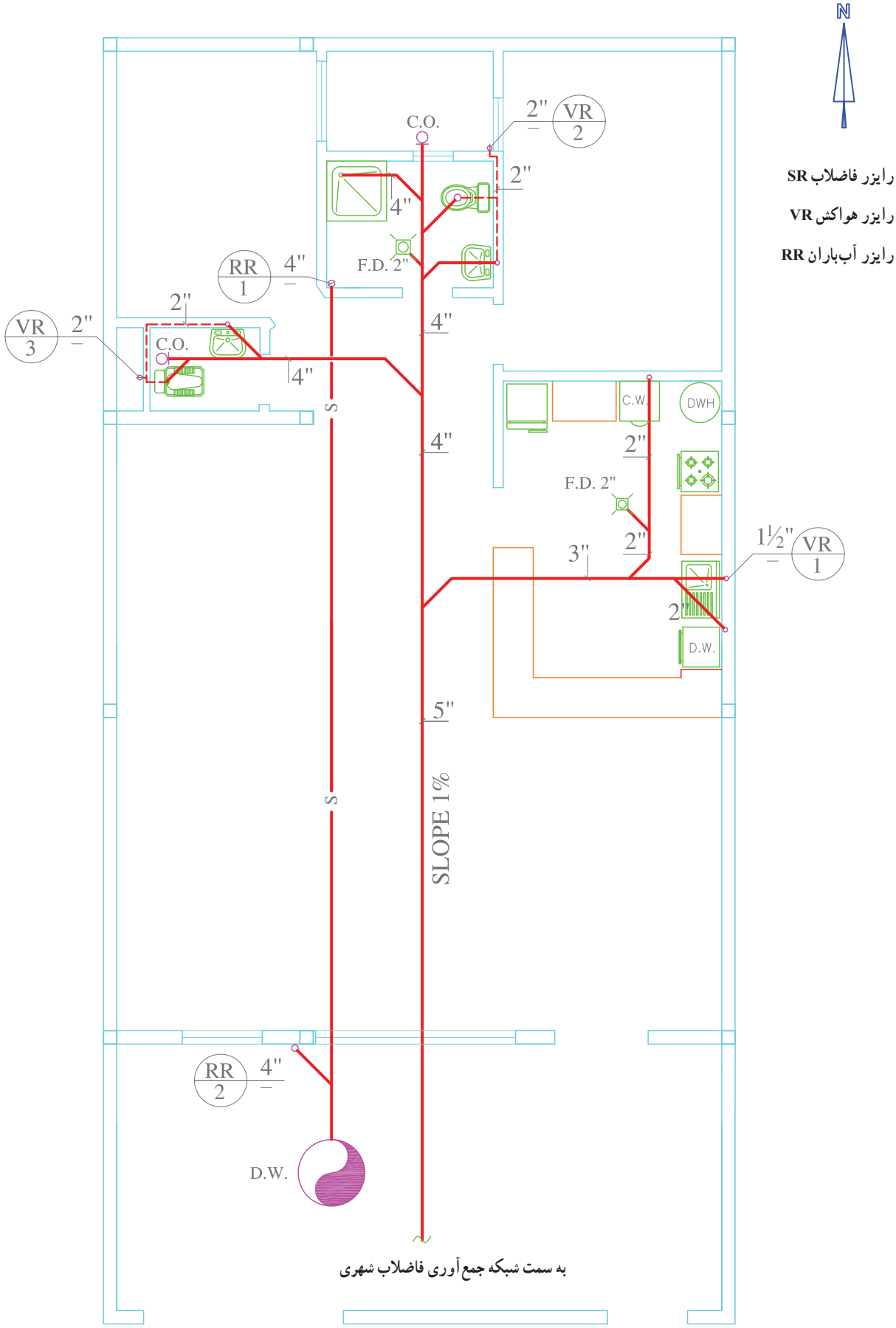

شکل ۳۵ــ۱ــ الف ــ لوله‌کشی فاضلاب، هواکش و آب باران ــ مقیاس $\frac{۱}{۱۰۰}$

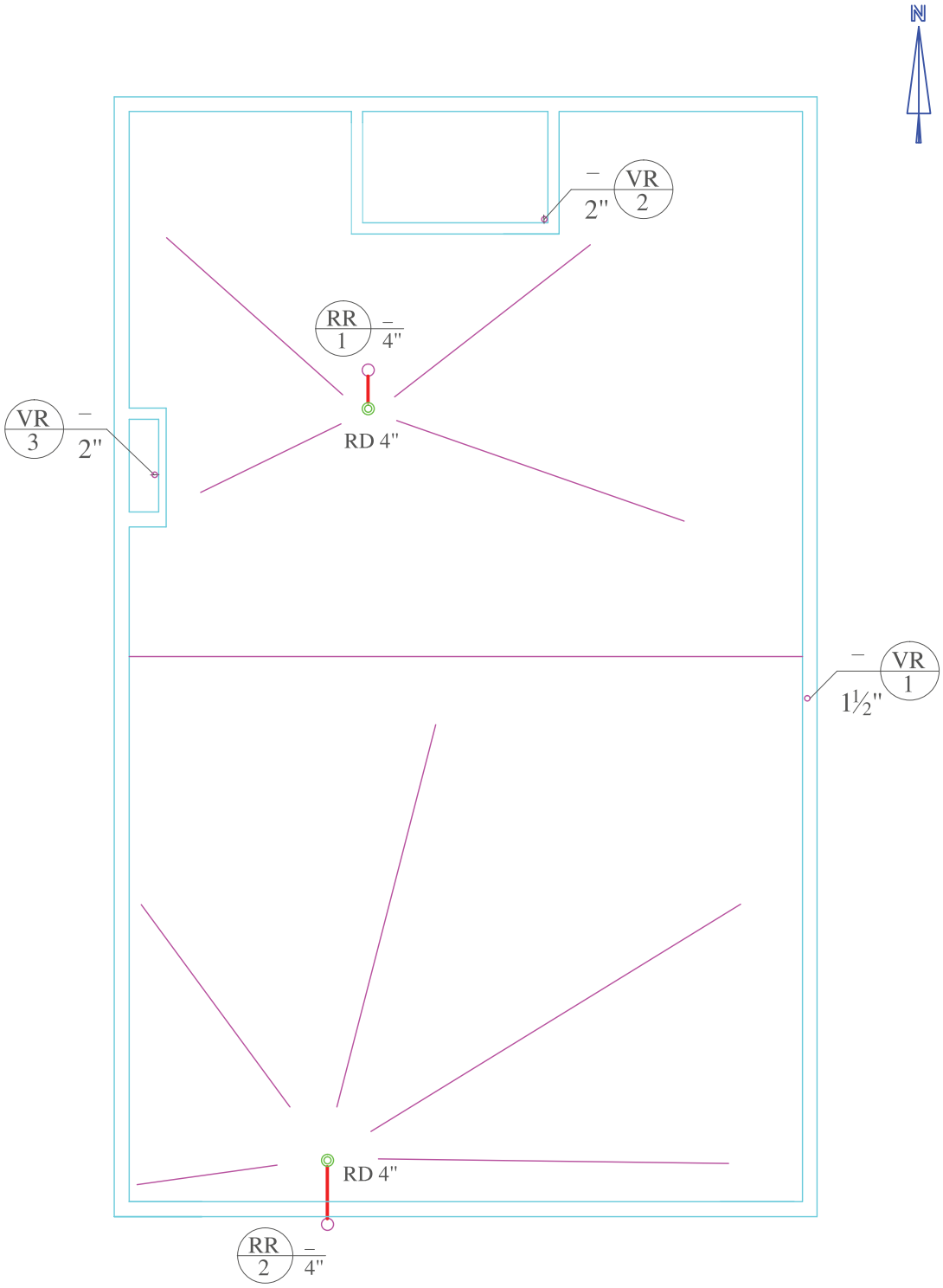

شکل ۳۵ــ۱ــ ب ــ پلان شیب‌بندی پشت‌بام ــ مقیاس $\frac{۱}{۱۰۰}$

شکل ۳۶ـ۱ـ الف، ب، پ، ت پلان لوله‌کشی فاضلاب و هواکش یک ساختمان ۴ طبقه را نشان می‌دهد. طبقه همکف پارکینگ و طبقات اول، دوم و سوم مسکونی می‌باشد. رایزر دیاگرام لوله‌کشی فاضلاب و هواکش این ساختمان در شکل ۳۶ـ۱ـث ترسیم شده است.

کار در کلاس : نقشه داده شده را بررسی نموده و به سؤالات زیر پاسخ دهید.

۱ـ قطر لولهٔ اصلی تخلیه فاضلاب چند میلی‌متر است؟

۲ـ از رایزر SR_1 برای تخلیه چه وسایل بهداشتی استفاده می‌شود؟

۳ـ از رایزر SR_2 چند وسیله بهداشتی متصل می‌شود؟

۴ـ آب باران سقف راه‌پله به کدام رایزر تخلیه می‌شود؟

۵ـ در شکل ۳۶ـ۱ـ پ قطر لولهٔ افقی متصل به رایزر SR_2 طبقه اول را مشخص نمایید.

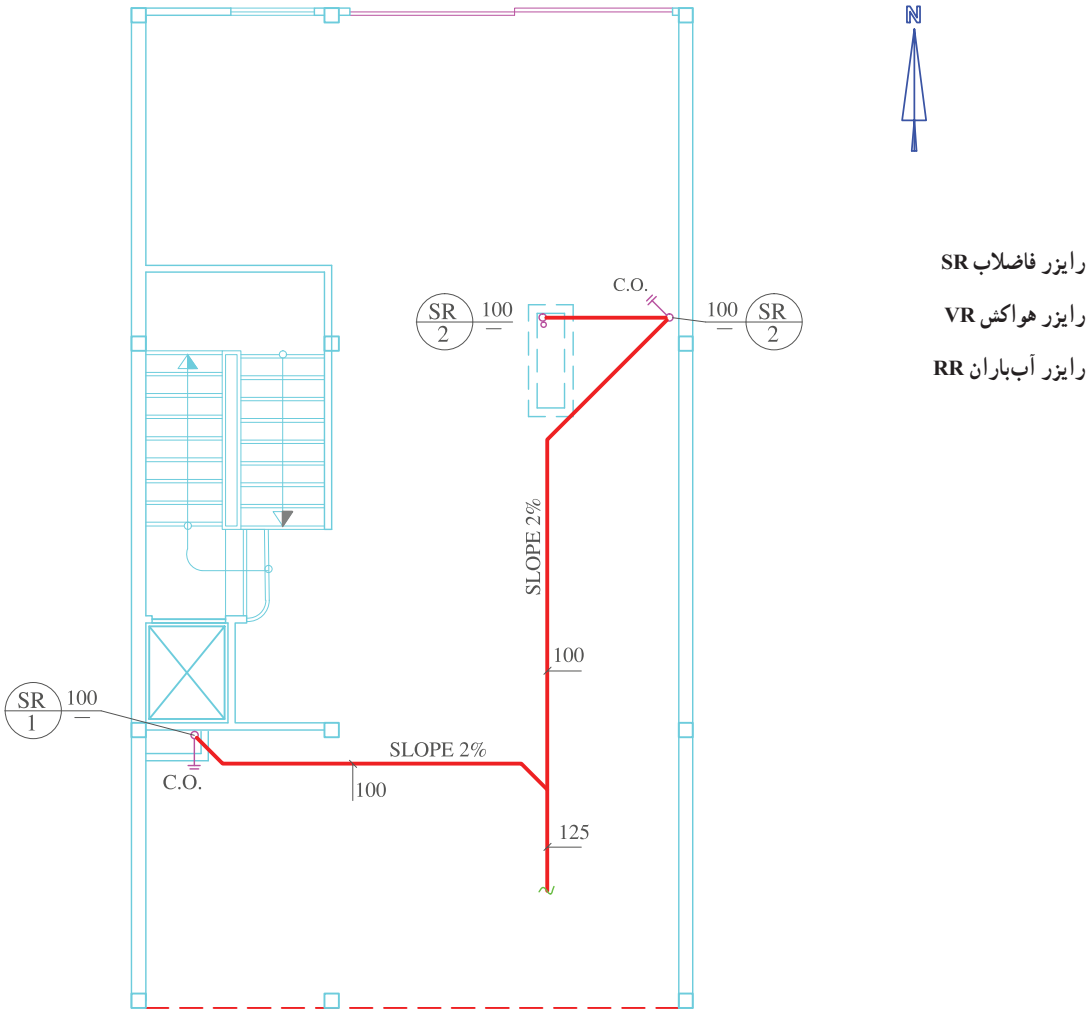

شکل ۳۶ـ۱ـ الف ـ پلان لوله‌کشی فاضلاب طبقه همکف ـ مقیاس $\frac{۱}{۱۰۰}$

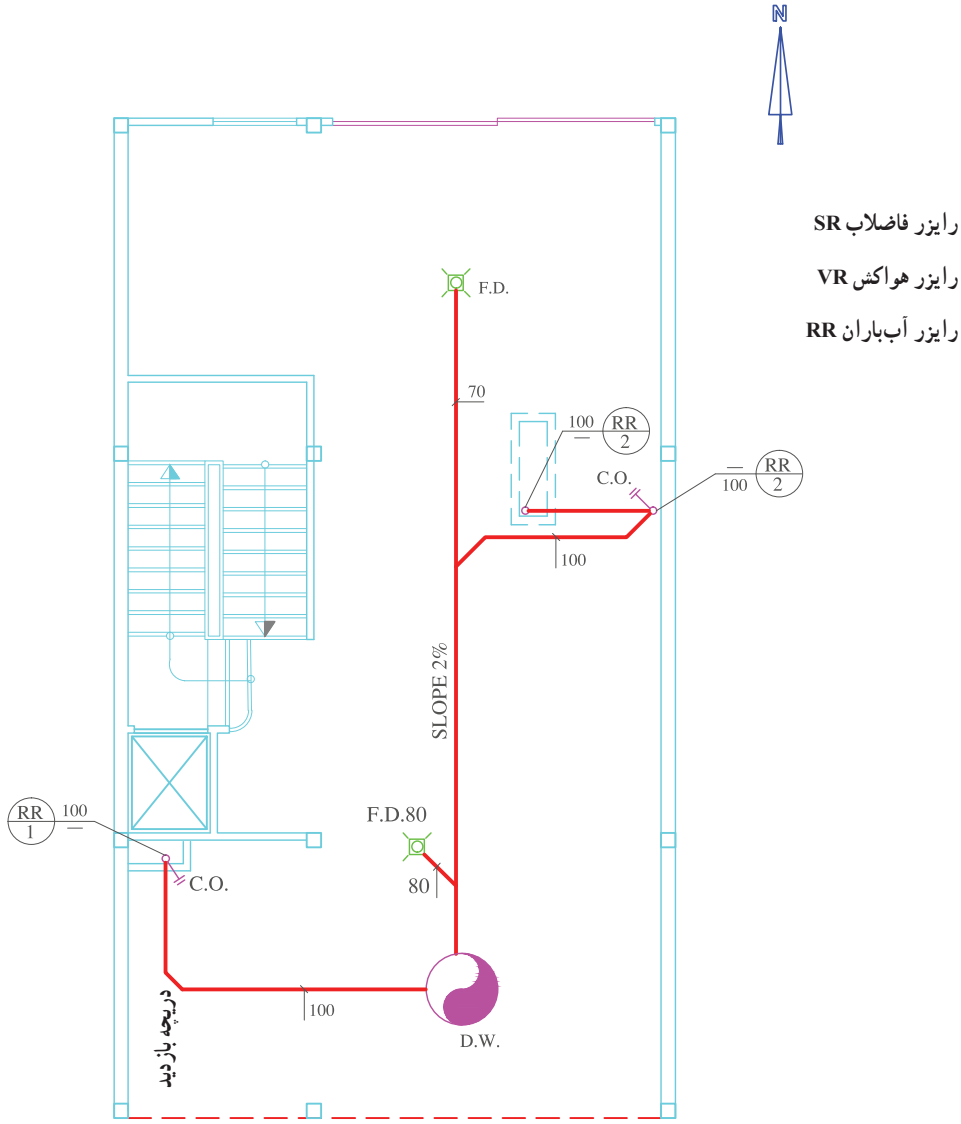

شکل ۳۶ــ۱ــ ب ــ پلان لوله‌کشی آب باران ــ طبقه همکف ــ مقیاس $\frac{۱}{۱۰۰}$

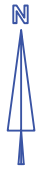

رایزر فاضلاب SR

رایزر ونت VR

رایزر آب‌باران RR

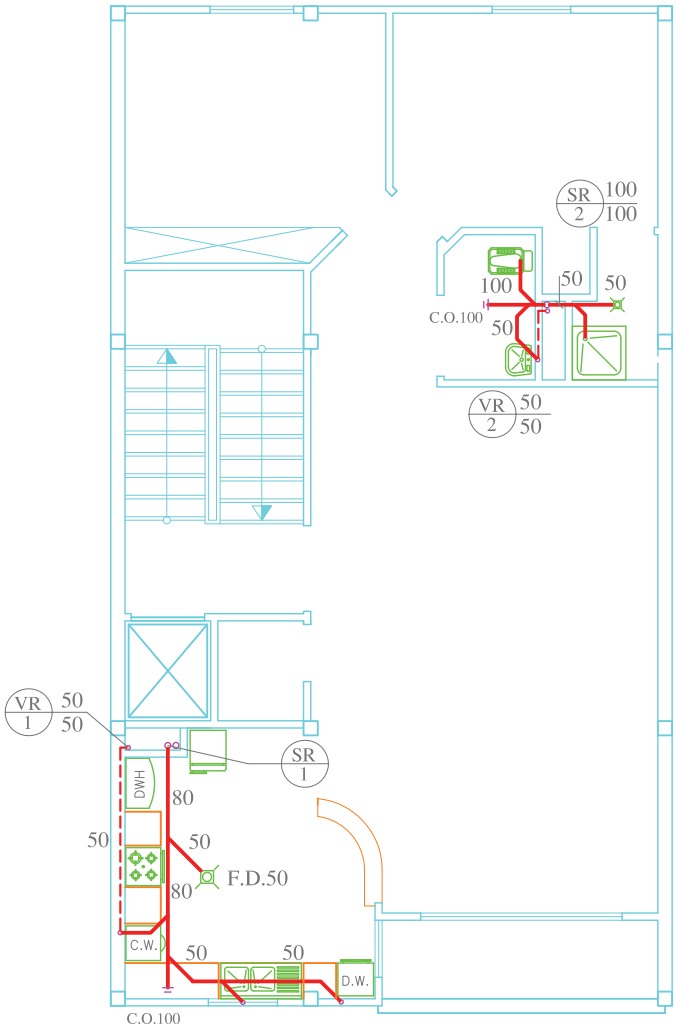

شکل ۳۶ــ۱ــ پ ــ پلان لوله‌کشی فاضلاب طبقات اول، دوم و سوم ــ مقیاس $\frac{۱}{۱۰۰}$

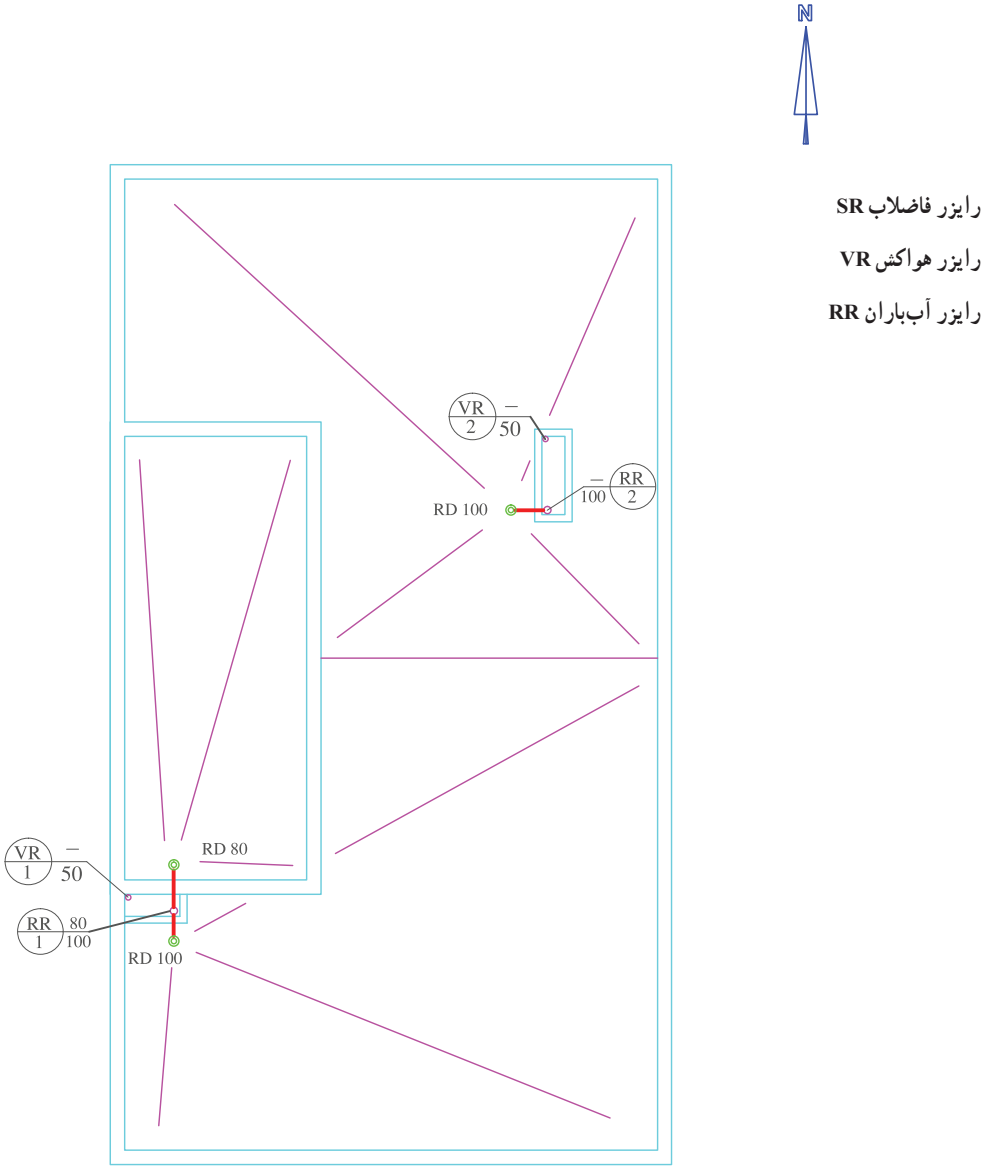

رایزر فاضلاب **SR**

رایزر هواکش **VR**

رایزر آب‌باران **RR**

شکل ۳۶ــ۱ــ ت ــ پلان شیب‌بندی پشت‌بام ــ مقیاس $\frac{۱}{۱۰۰}$

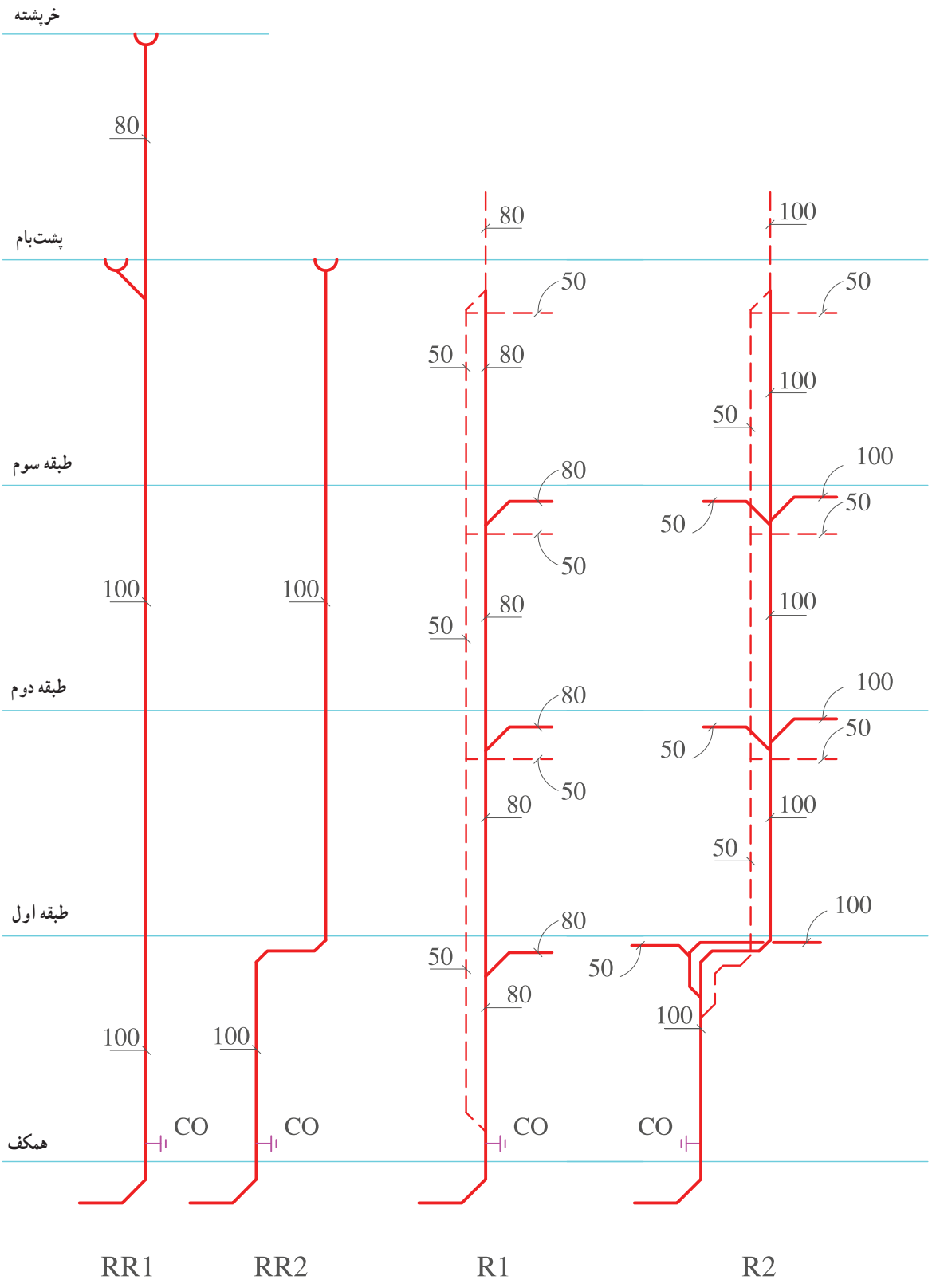

شکل ۳۶ــ۱ــ ث ــ رایزر دیاگرام لوله‌کشی فاضلاب و هواکش

شکل ۳۷ـ۱ـ الف، ب، پ، ت، ث، ج، پلان لوله‌کشی فاضلاب، لوله‌کشی هواکش و شیب‌بندی یک ساختمان ۴ طبقه را نشان می‌دهد. طبقهٔ زیرزمین انباری، طبقهٔ همکف پارکینگ و طبقات اول و دوم مسکونی می‌باشد. رایزر دیاگرام لوله‌کشی لوله‌های فاضلاب ، هواکش و آب باران این ساختمان در شکل ۳۷ـ۱ـ چ نشان داده شده است.

در زمان استفاده از چاه جذبی ورودی ۱ که به سیستم فاضلاب متصل است مسدود می‌گردد و فاضلاب از نقطه ۲ وارد چاه جذبی می‌گردد هنگام استفاده از فاضلاب شهری نقطه ۱ باز و نقطه ۲ مسدود می‌گردد. شکل ۳۷ـ۱ـ ح جزئیات چاهک فاضلاب را نشان می‌دهد.

کار در کلاس : با توجه به پلان‌های این ساختمان به پرسش‌های زیر پاسخ دهید.

۱ـ آیا برای دفع فاضلاب و آب باران از یک چاه مشترک استفاده شده است؟

۲ـ علت استفاده از رایزر RR_1 را بنویسید.

۳- رایزر SR_1 برای تخلیه فاضلاب چه وسایل بهداشتی در نظر گرفته شده است؟

۴ـ فاضلاب روشویی‌های دو آپارتمان طبقه دوم که پشت به پشت یکدیگر نصب شده‌اند را نمی‌توان به یکدیگر متصل نمود. چرا؟

۵ـ در طبقه اول رایزر SR_1 و SR_2 برای تخلیه فاضلاب کدام وسایل بهداشتی در نظر گرفته شده است؟

رایزر فاضلاب SR

رایزر ونت VR

رایزر آب‌باران RR

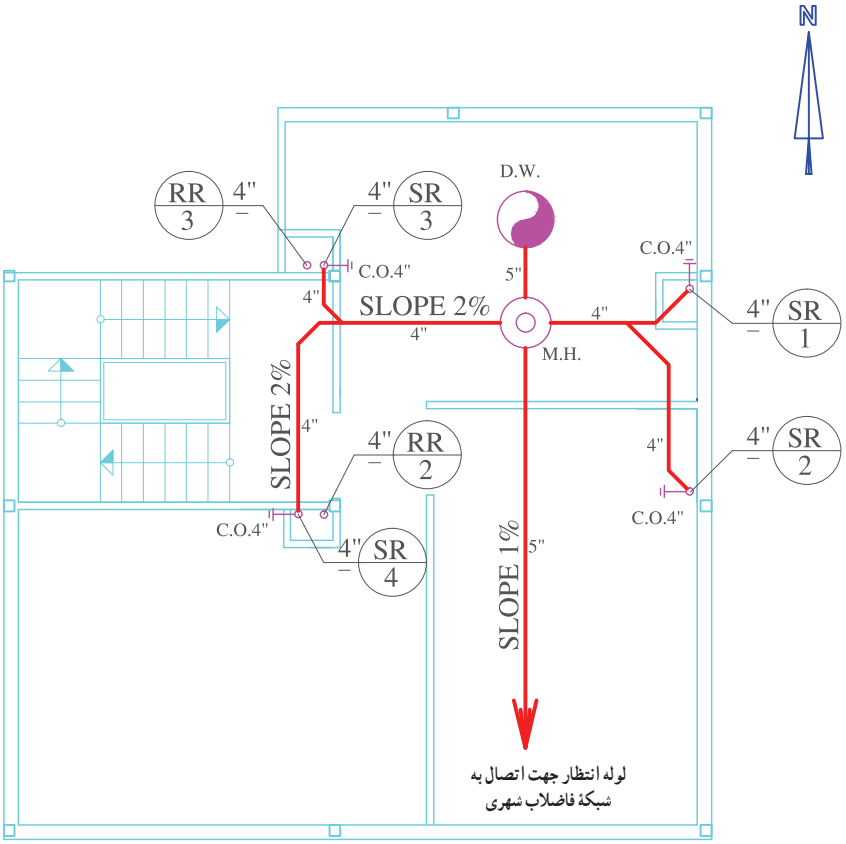

نقشهٔ جزییات شکل ۳۷-۱-ب را ببینید

شکل ۳۷ــ۱ــ الف ــ پلان لوله‌کشی فاضلاب زیرزمین ــ مقیاس $\frac{۱}{۱۰۰}$

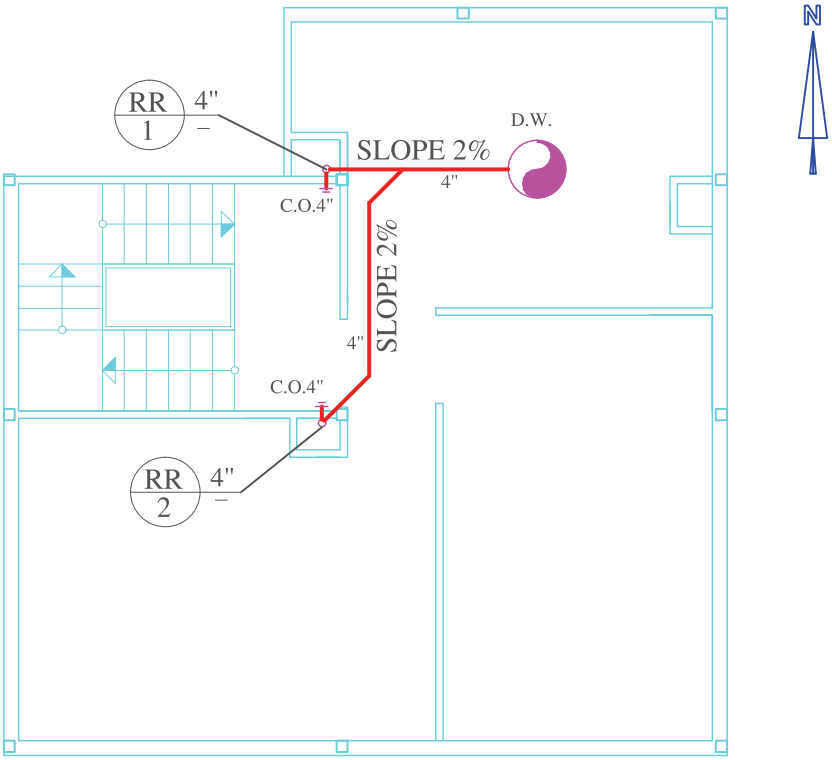

شکل ۳۷ــ ۱ــ ب ــ پلان لوله‌کشی آب باران زیرزمین ــ مقیاس $\frac{۱}{۱۰۰}$

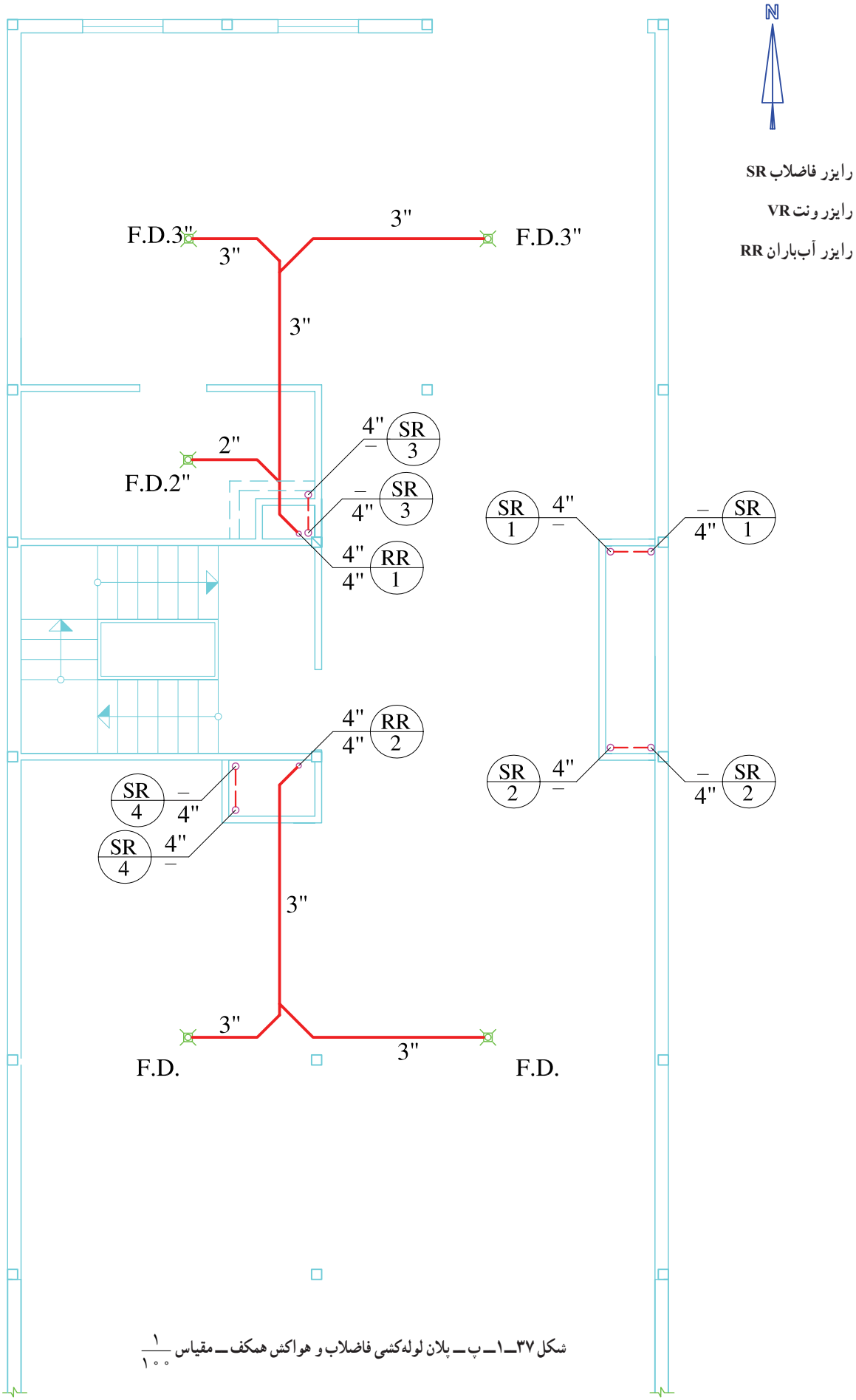

شکل ۳۷ــ۱ــ پ ــ پلان لوله‌کشی فاضلاب و هواکش همکف ــ مقیاس $\frac{۱}{۱۰۰}$

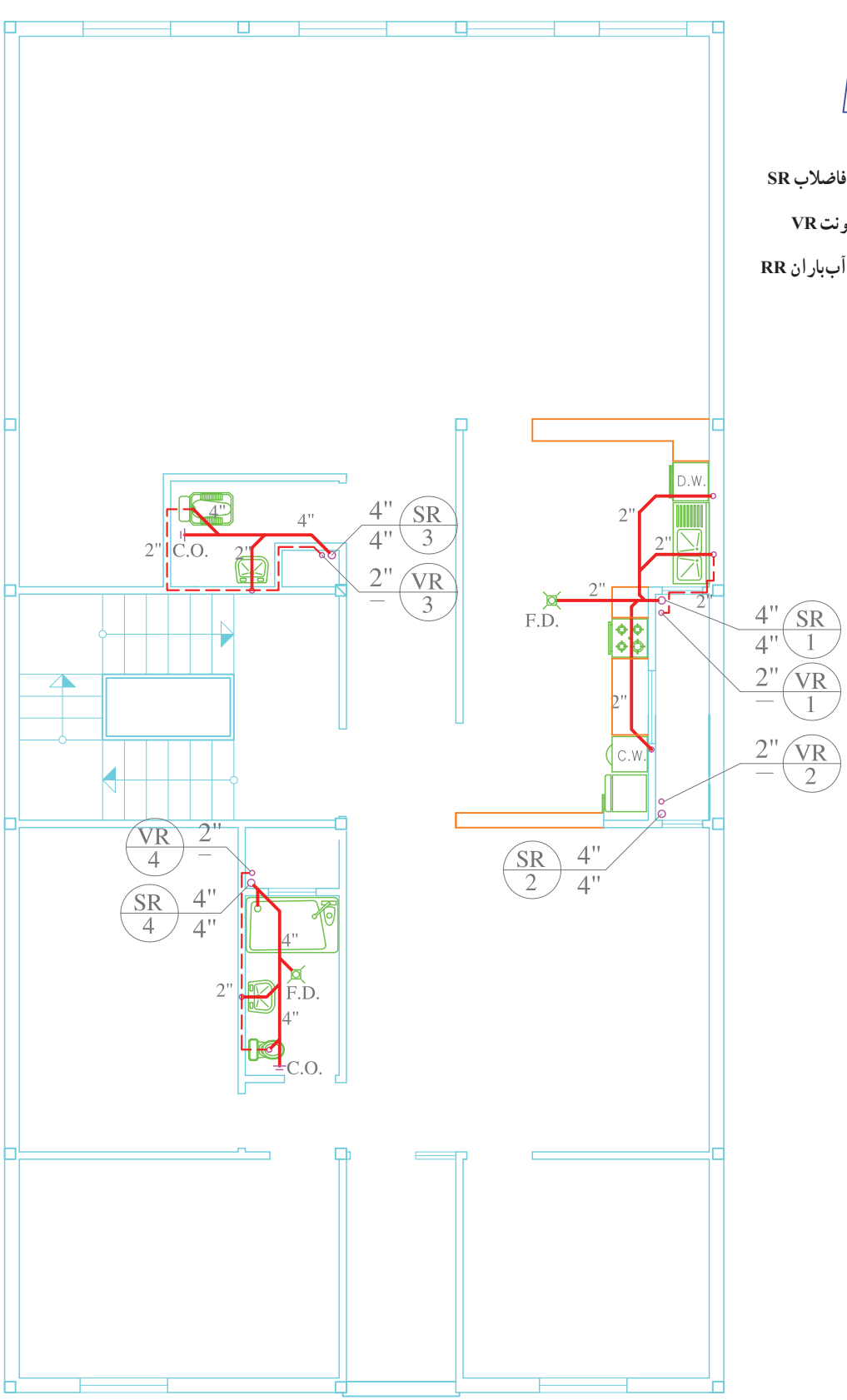

شکل ۳۷ــ۱ــ ت ــ پلان لوله‌کشی فاضلاب و هواکش طبقه اول ــ مقیاس $\frac{۱}{۱۰۰}$

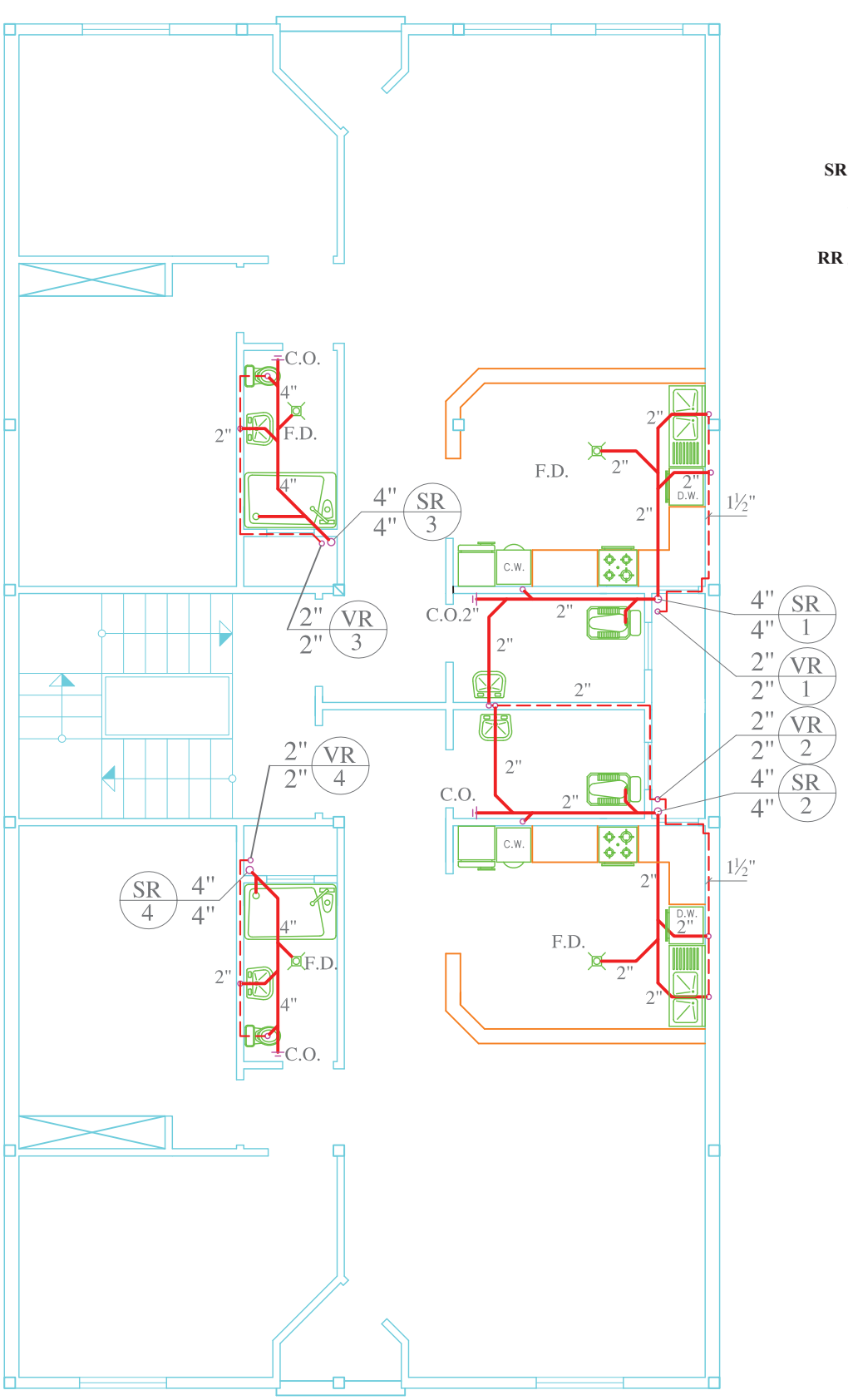

شکل ۳۷ــ۱ــ ث ــ پلان لوله‌کشی فاضلاب و هواکش طبقه دوم ــ مقیاس $\frac{۱}{۱۰۰}$

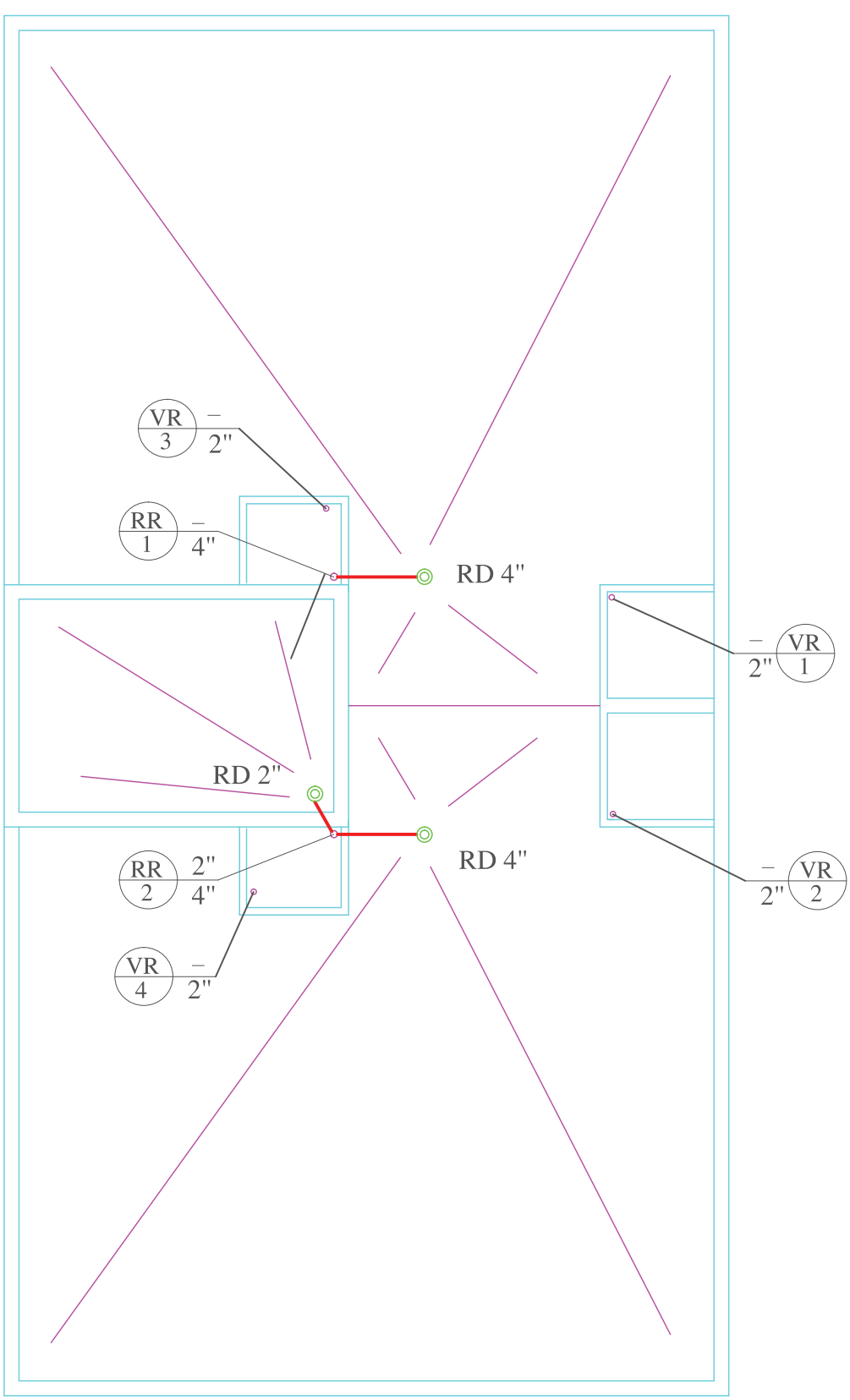

شکل ۳۷ــ۱ــ ج ــ شیب‌بندی پشت‌بام آب باران

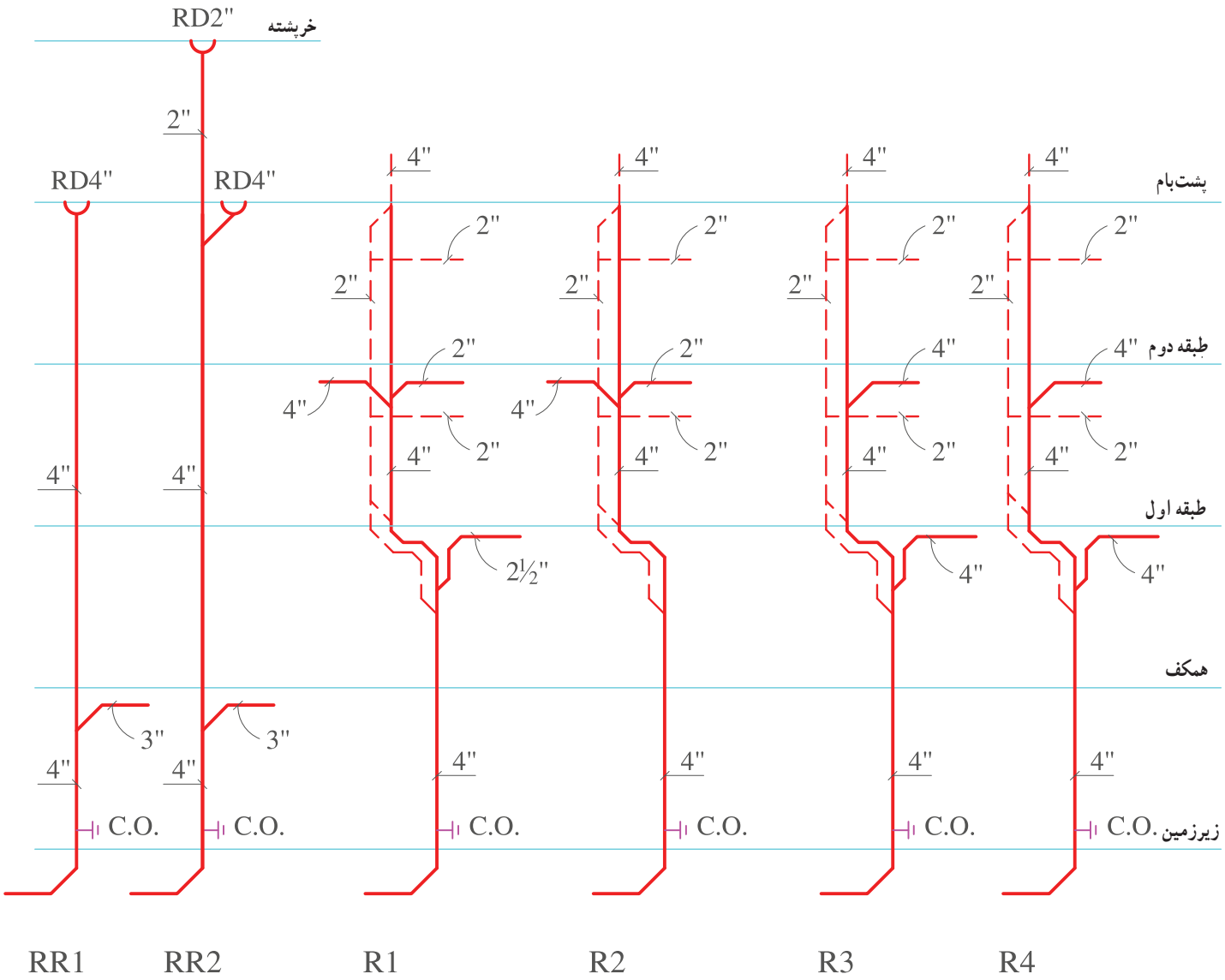

شکل ۳۷ــ۱ــ ج ــ رایزر دیاگرام لوله‌کشی فاضلاب و هواکش

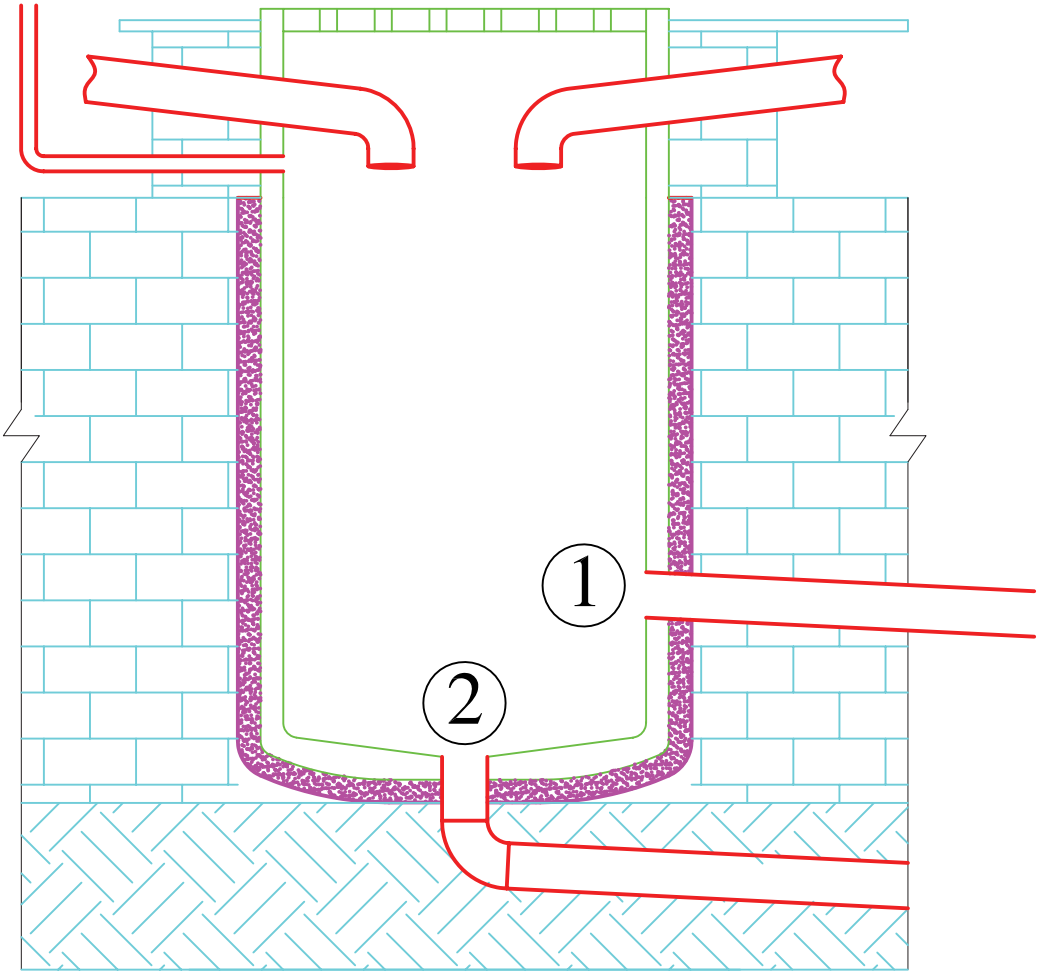

شکل ۳۷ــ۱ــح ــ جزییات چاهک فاضلاب

۳ــ۳ــ۱ــ ترسیم نقشه های لوله کشی فاضلاب، هواکش و آب باران : هنگام ترسیم لوله‌کشی فاضلاب، هواکش و آب باران به نکات زیر توجه شود.

۱ــ قطر لوله قائم فاضلاب باید تا جایی که امکان دارد در تمام طول آن ثابت باشد.

۲ــ لولهٔ افقی فاضلاب یک واحد (آپارتمان) برای اتصال به لوله قائم فاضلاب نباید از واحد مجاور عبور کند.

۳ــ لوله‌ها تا حد ممکن مستقیم باشد و تغییر جهت لوله اصلی با زاویه ۴۵ درجه صورت گیرد.

۴ــ لوله‌ها باید تا حد ممکن به موازات دیوار، کف و سقف نصب شود.

۵ــ به منظور رفع گرفتگی احتمالی لوله‌های فاضلاب در نقاط زیر باید دریچه بازدید نصب شود.

الف) در انتهای هر شاخه انشعاب افقی

ب) در پایین‌ترین قسمت لولهٔ قائم فاضلاب

ج) در نقاطی بر روی لوله قائم فاضلاب که برای آزمایش با آب دریچه دسترسی لازم است.

۶ــ هر شبکه فاضلاب که دارای توالت باشد باید دست‌کم یک لوله قائم هواکش داشته باشد.

۷ــ هر لوله قائم هواکش بایستی در پایین‌ترین قسمت به لولهٔ قائم فاضلاب متصل شود.

۸ــ لوله هواکش روی بام باید دست‌کم ۳۰ سانتی‌متر از کف تمام شده آن بالاتر باشد.

۹ــ انتهای لوله هواکش روی بام باید به سمت بالا باشد و با توری محافظت شود.

۱۰ــ لوله قائم فاضلاب لوازم بهداشتی بدون توالت می‌تواند به عنوان هواکش نیز عمل کند.

۱۱ــ لوله‌کشی آب باران باید از لوله‌کشی فاضلاب بهداشتی کاملاً جدا باشد.

۱۲ــ در پایین لولهٔ قائم آب باران دریچه بازدید نصب شود.

تمرین : شکل ۳۸ــ۱ــ الف، ب، پ و ت پلان یک ساختمان مسکونی را نشان می‌دهد. مطلوبست :

۱ــ جانمایی لوازم بهداشتی

۲ــ ترسیم پلان لوله‌کشی فاضلاب و هواکش

۳ــ ترسیم رایزر دیاگرام لوله‌کشی فاضلاب و هواکش

۴ــ ترسیم پلان شیب‌بندی

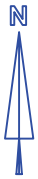

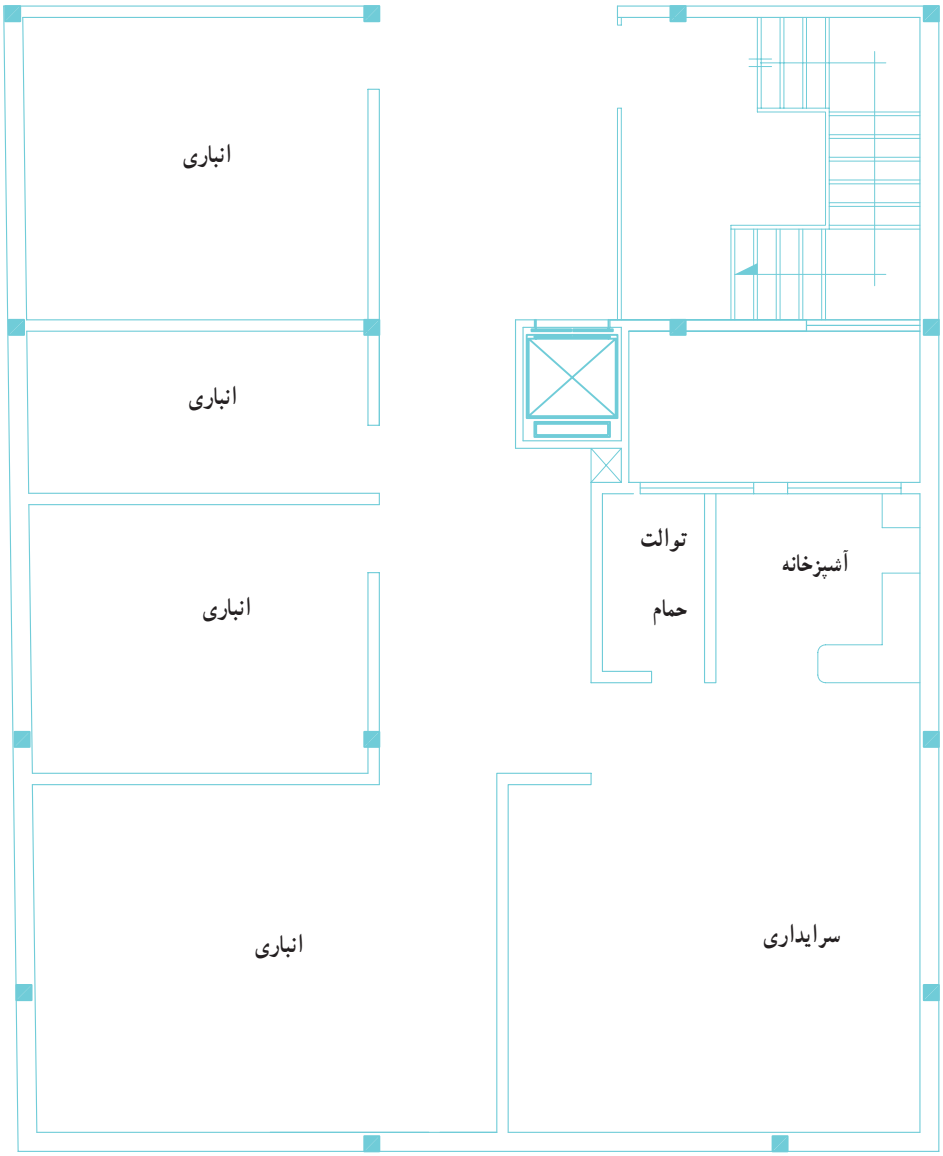

شکل ۳۸ــ۱ــ الف ــ پلان زیرزمین ــ مقیاس $\frac{۱}{۱۰۰}$

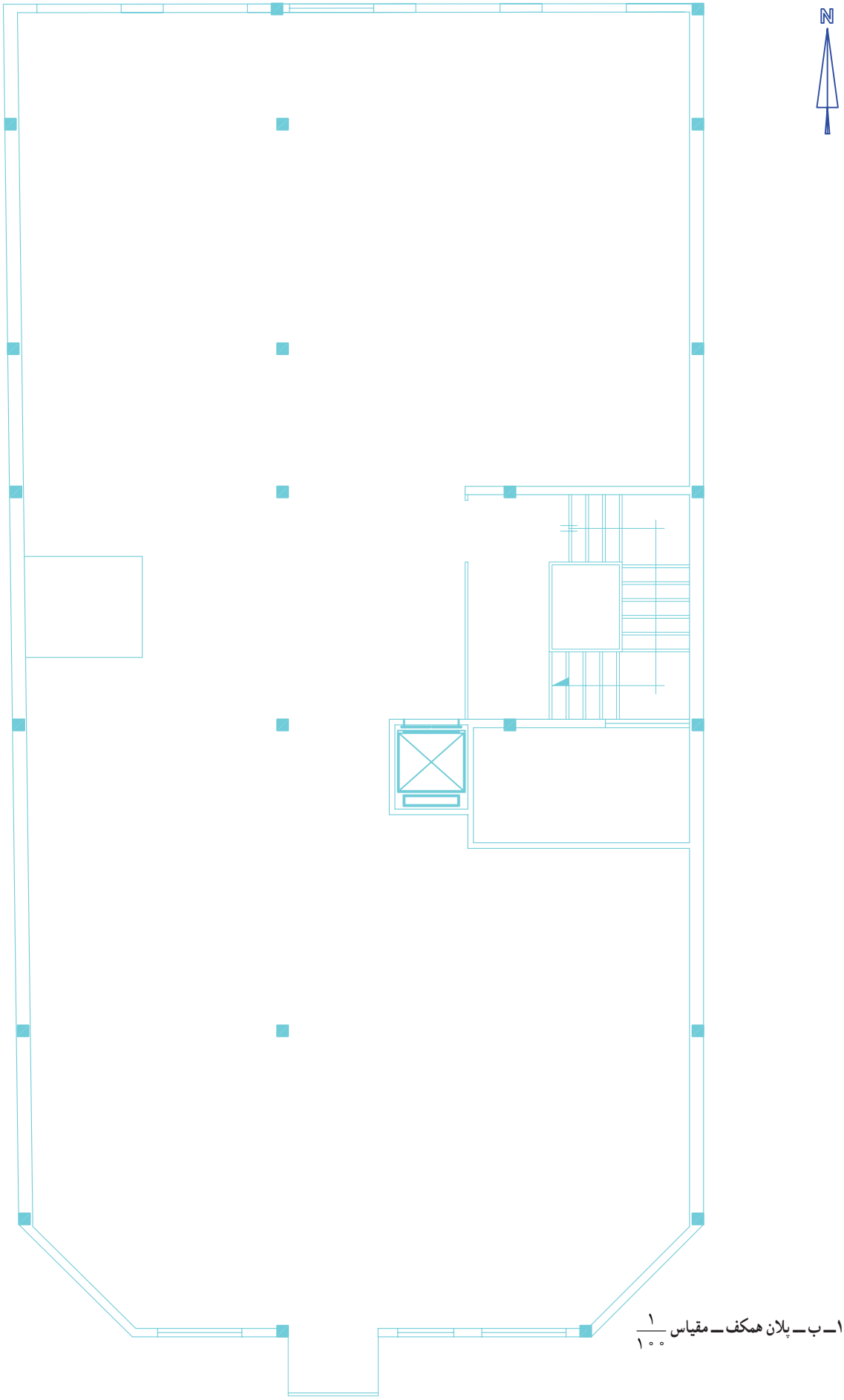

شکل ۳۸ــ۱ــ ب ــ پلان همکف ــ مقیاس $\frac{۱}{۱۰۰}$

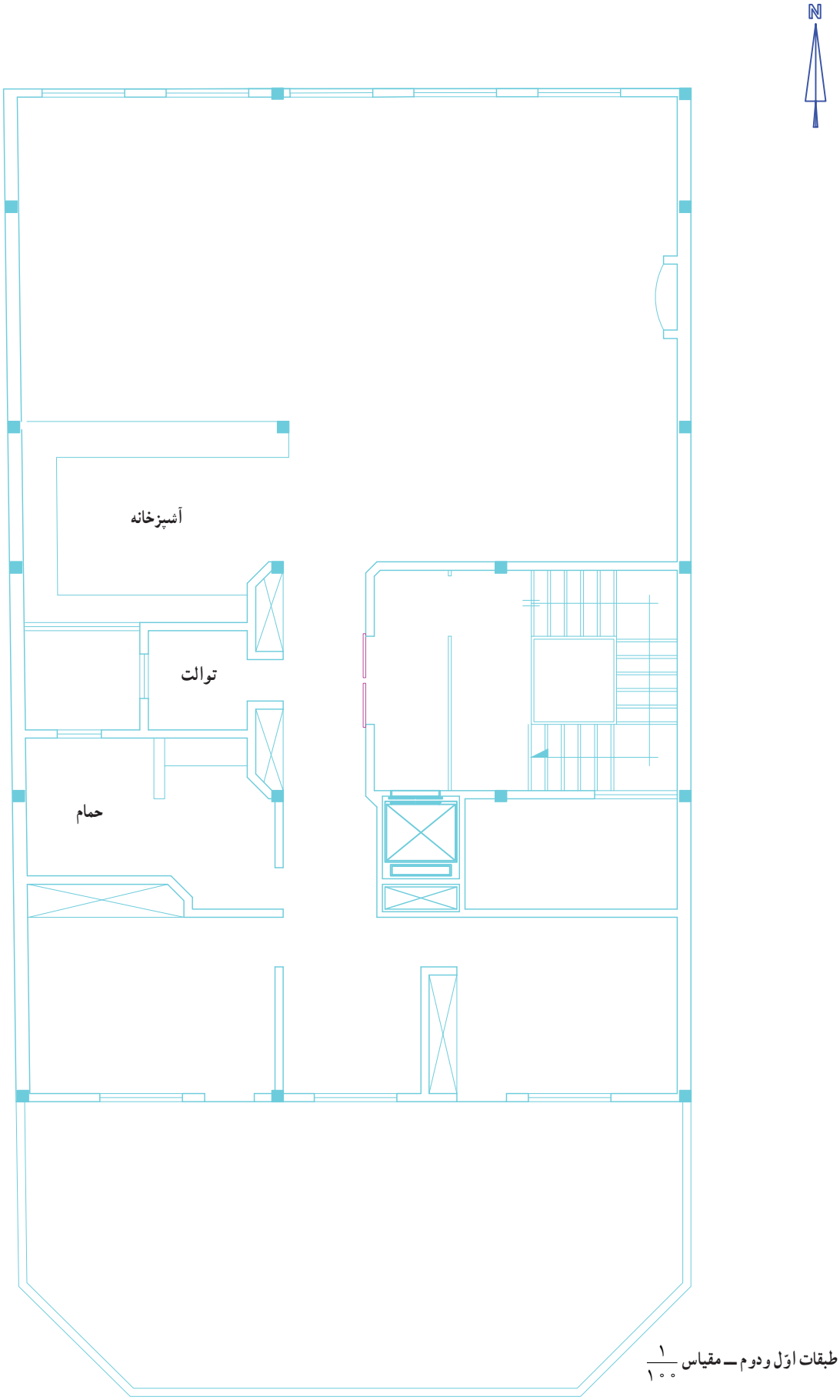

شکل ۳۸ــ۱ــ پ ــ پلان طبقات اوّل و دوم ــ مقیاس $\frac{۱}{۱۰۰}$

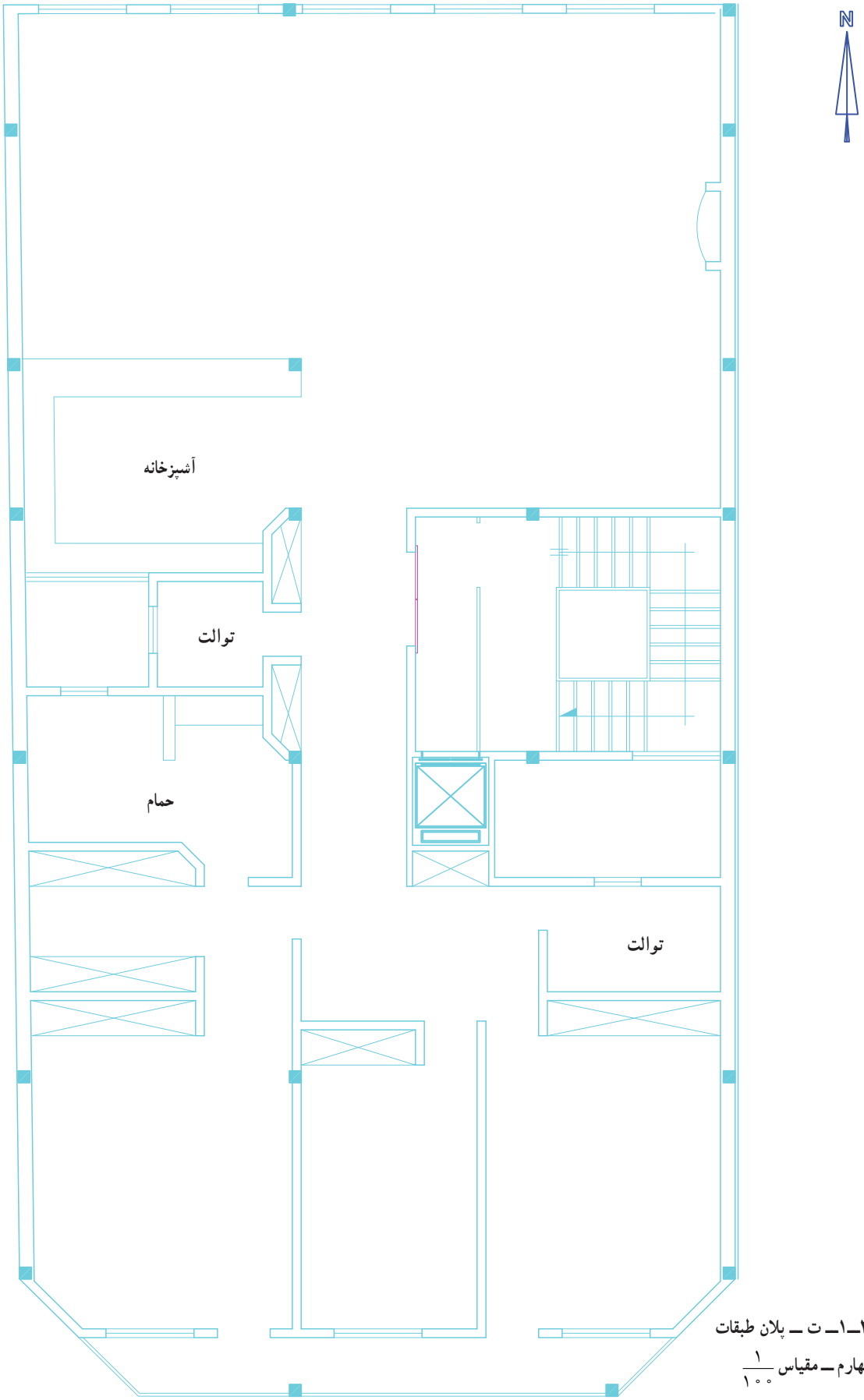

شکل ۳۸ــ۱ــ ت ــ پلان طبقات
سوم و چهارم ــ مقیاس $\frac{۱}{۱۰۰}$

۴ــ۱ــ نقشه‌های جزییات (دتایل)[1]

نقشه‌های جزییات را می‌توان در کنار پلان ترسیم نمود و یا در صورت زیاد بودن تعداد این نقشه‌ها، تمامی آنها را در یک نقشه جداگانه ترسیم و به همراه نقشه‌های تأسیساتی ارائه نمود. نقشه‌های جزییات بر دو نوع‌اند. الف) جزییات اجرایی نصب ب) نقشه‌های بزرگ‌نمایی

الف) نقشه جزییات اجرایی نصب : برای پیمانکاران و مجریان تأسیساتی ترسیم شده و هدف از ترسیم این گونه نقشه‌ها مشخص نمودن ابعاد وسایل بهداشتی، ارتفاع نصب، شکل قرارگیری وسایل بهداشتی و نحوه انتقال لوله‌ها به وسایل بهداشتی می‌باشد.

شکل ۳۹ــ۱ــ الف و ب نقشه جزییات نصب و لوله کشی‌های آب سرد و آب گرم و فاضلاب روشویی را نشان می‌دهد. با توجه به شکل به سؤالات زیر پاسخ دهید.

۱ــ ابعاد روشویی چند میلی‌متر است[2]؟

۲ــ ارتفاع نصب روشویی از کف تمام شده چند میلی‌متر است؟

۳ــ قطر لوله‌های آب سرد و آب گرم چند اینچ است؟

۴ــ ارتفاع نصب شیر پیسوار از کف تمام شده چند میلی‌متر است؟

۵ــ حداقل قطر سیفون متصل به روشویی چند اینچ است؟

۶ــ ارتفاع نصب سه راهی فاضلاب از کف تمام شده چند میلی‌متر است؟

۱ــ برای اطلاع بیشتر از نقشه جزییات به نشریه ۶ــ ۱۲۸ مشخصات فنی عمومی تأسیسات مکانیکی ساختمان از انتشارات معاونت برنامه‌ریزی ریاست جمهوری ایران مراجعه کنید.

۲ــ برای پیدا کردن پاسخ به منابع موثق مراجعه شود.

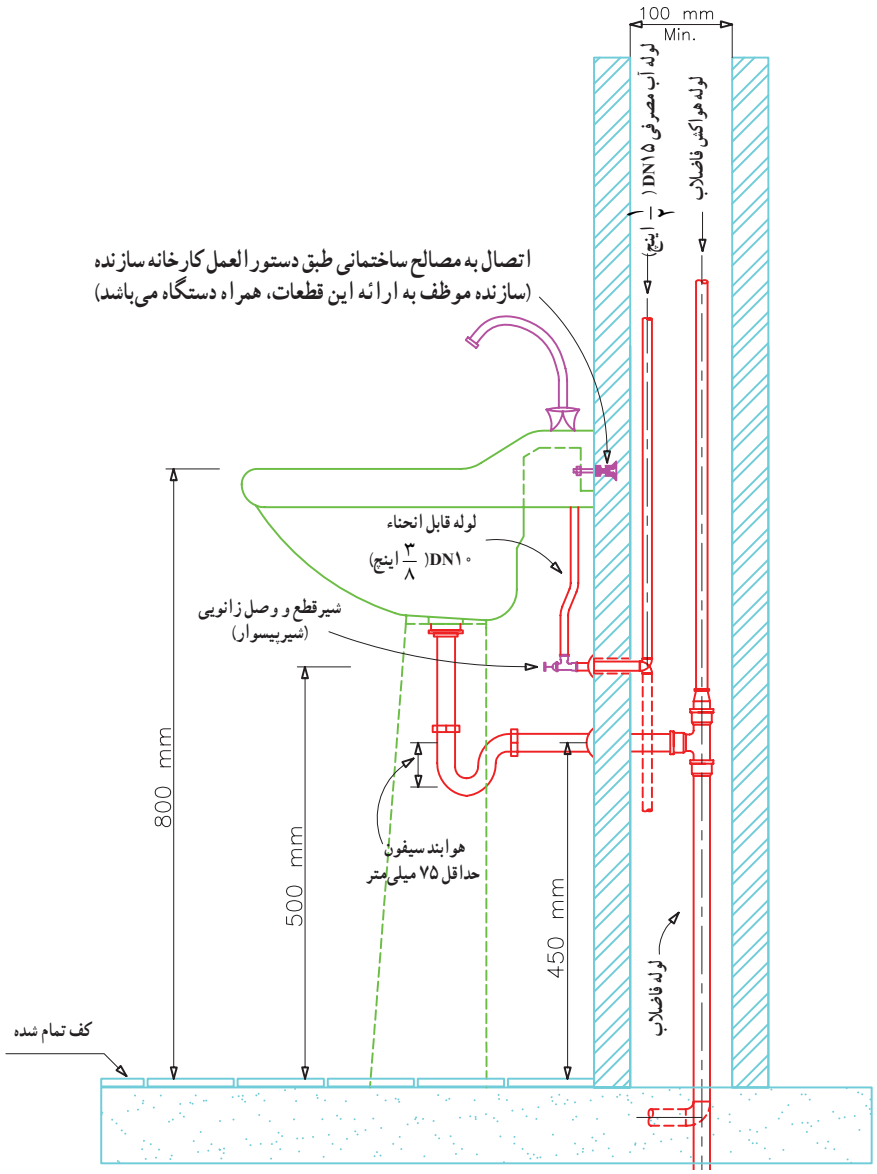

شکل ۳۹ــ۱ــ نقشه جزییات نصب روشویی

یادداشت :

۱ــ سازندگان مختلف دستشویی، ممکن است روش‌های متفاوتی برای اتصال دستشویی به دیوار پیش‌بینی کرده باشند در هر حال دستشویی در محل نصب خود باید کاملاً ثابت و قابل بازدید و تعویض باشد.

۲ــ در صورتی‌که دیوار پشت دستشویی از مصالح سبک از قبیل تخته گچی، لیکا، سیپورکس، هپلکس و مصالح مشابه ساخته شده باشد برای اتصال و ثابت نگه داشتن دستشویی روی دیوار، باید از قطعات تقویت‌کننده استفاده شود.

۳ــ دستشویی می‌تواند با پایه کامل، نیم‌پایه یا بدون پایه باشد، پایه دستگاه فقط نقش پوشش برای لوله‌های آب و فاضلاب را دارد و وزن دستگاه به هیچ‌وجه نباید به آن منتقل شود.

۴ــ در صورت نصب شیر مخلوط روی دستشویی باید روی لوله آب سرد مصرفی شیر یکطرفه نصب شود.

۵ــ در این جزییات برای لوله‌کشی آب مصرفی، فاضلاب و هواکش فاضلاب هر نوع لوله مجاز طبق مقررات ملی ساختمان قابل استفاده است. در صورتی‌که دیوار پشت دستشویی دوجداره نباشد برای لوله‌کشی به صورت توکار، فقط از لوله‌هایی که دفن آن‌ها در مصالح ساختمانی مجاز است می‌توان استفاده کرد، در غیر این صورت لوله‌کشی باید روکار اجرا شود.

۶ــ لوله هواکش فاضلاب باید به طور قائم یا با زاویه‌ای بیش از ۴۵ درجه نسبت به سطح افق، تا حداقل ۱۵ سانتی‌متر بالاتر از لبه سرریز دستشویی ادامه یابد و پس از آن می‌تواند تغییر امتداد داده و به لوله قائم هواکش متصل شود و یا مستقلاً تا هوای آزاد ادامه یابد.

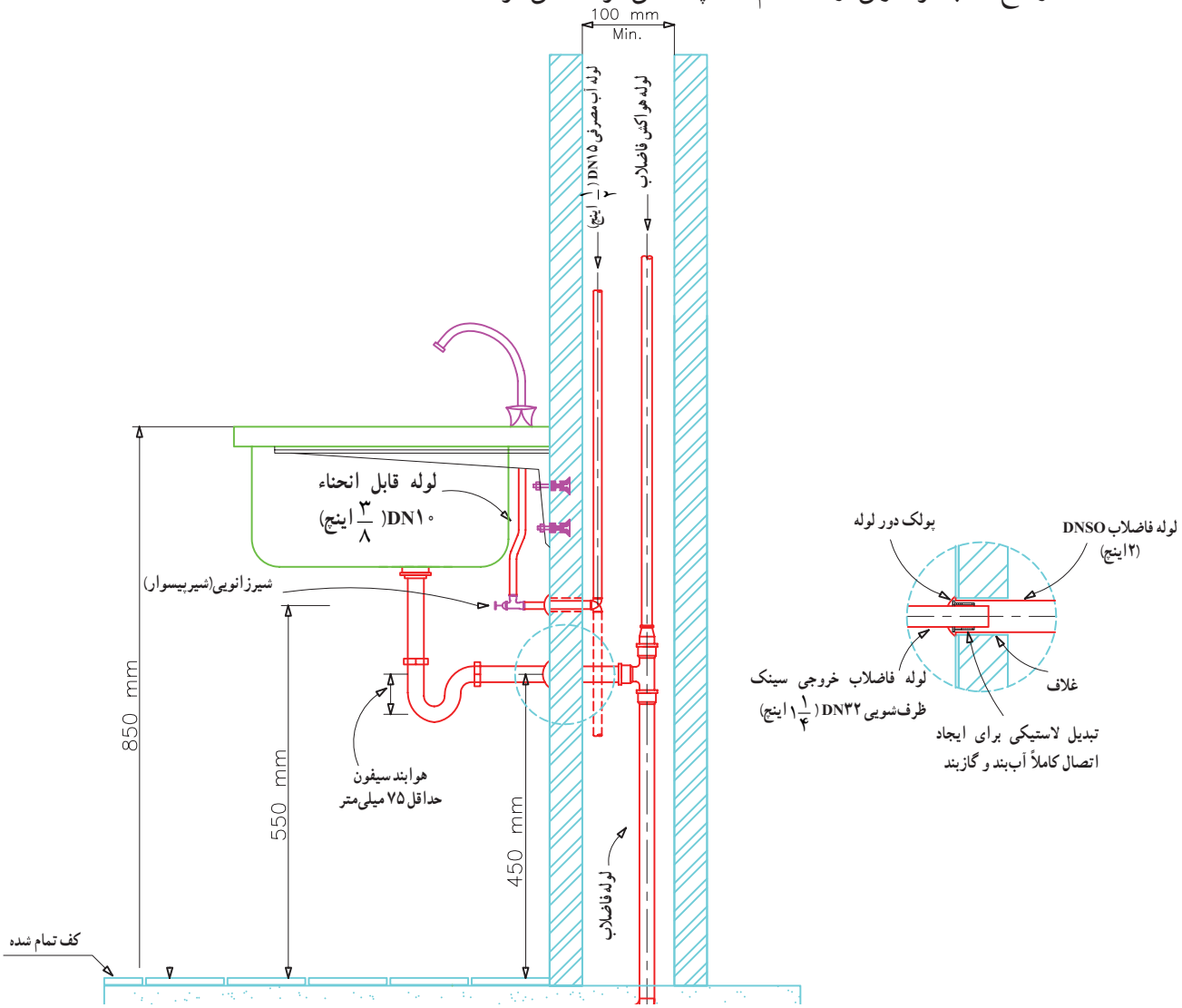

در شکل ۴۰ـ۱ نقشه جزییات سینک ظرفشویی را نشان می‌دهد. با توجه به شکل به پرسش‌های زیر پاسخ دهید.

۱ـ ارتفاع محل اتصال لوله فاضلاب چند میلی‌متر است؟

۲ـ ارتفاع نصب ظرفشویی از کف تمام شده چند میلی‌متر است؟

۳ـ قطر لولهٔ آب سرد و آب گرم ظرفشویی چند اینچ است؟

۴ـ ارتفاع نصب شیر پیسوار از کف تمام شده چند میلی‌متر است؟

شکل ۴۰ـ۱ـ نقشه جزییات سینک ظرفشویی

یادداشت :

۱ـ سینک ظرفشویی می‌تواند مطابق این شکل روی تکیه‌گاهی که به دیوار نصب شده است قرار گیرد و یا روی قفسه زمینی که در محل خود ثابت است قرار داشته باشد.

۲ـ در صورتی‌که دیوار پشت سینک ظرفشویی از مصالح سبک از قبیل تخته گچی، لیکا، سیپورکس، هپلکس و مصالح مشابه ساخته شده باشد برای اتصال و ثابت نگه‌داشتن سینک ظرفشویی، باید از قطعات تقویت‌کننده استفاده شود.

۳ـ در صورت نصب شیر مخلوط روی سینک ظرفشویی باید روی لوله آب سرد مصرفی شیر یکطرفه نصب شود.

۴ـ دراین جزییات برای لوله‌کشی آب مصرفی، فاضلاب و هواکش فاضلاب هر نوع لوله مجاز طبق مقررات ملی ساختمان قابل استفاده است. در صورتی‌که دیوار پشت سینک ظرفشویی دوجداره نباشد برای لوله‌کشی به صورت توکار، فقط از لوله‌هایی که دفن آن‌ها در مصالح ساختمانی مجاز است می‌توان استفاده کرد، در غیر این صورت لوله‌کشی باید روکار اجرا شود.

۵ـ لوله هواکش فاضلاب باید به طور قائم با زاویه‌ای بیش از ۴۵ درجه نسبت به سطح افق، تا حداقل ۱۵ سانتی‌متر بالاتر از لبه سرریز سینک ظرفشویی ادامه یابد و پس از آن می‌تواند تغییر امتداد داده و به لوله قائم هواکش متصل شود و یا مستقلاً تا هوای آزاد ادامه یابد.

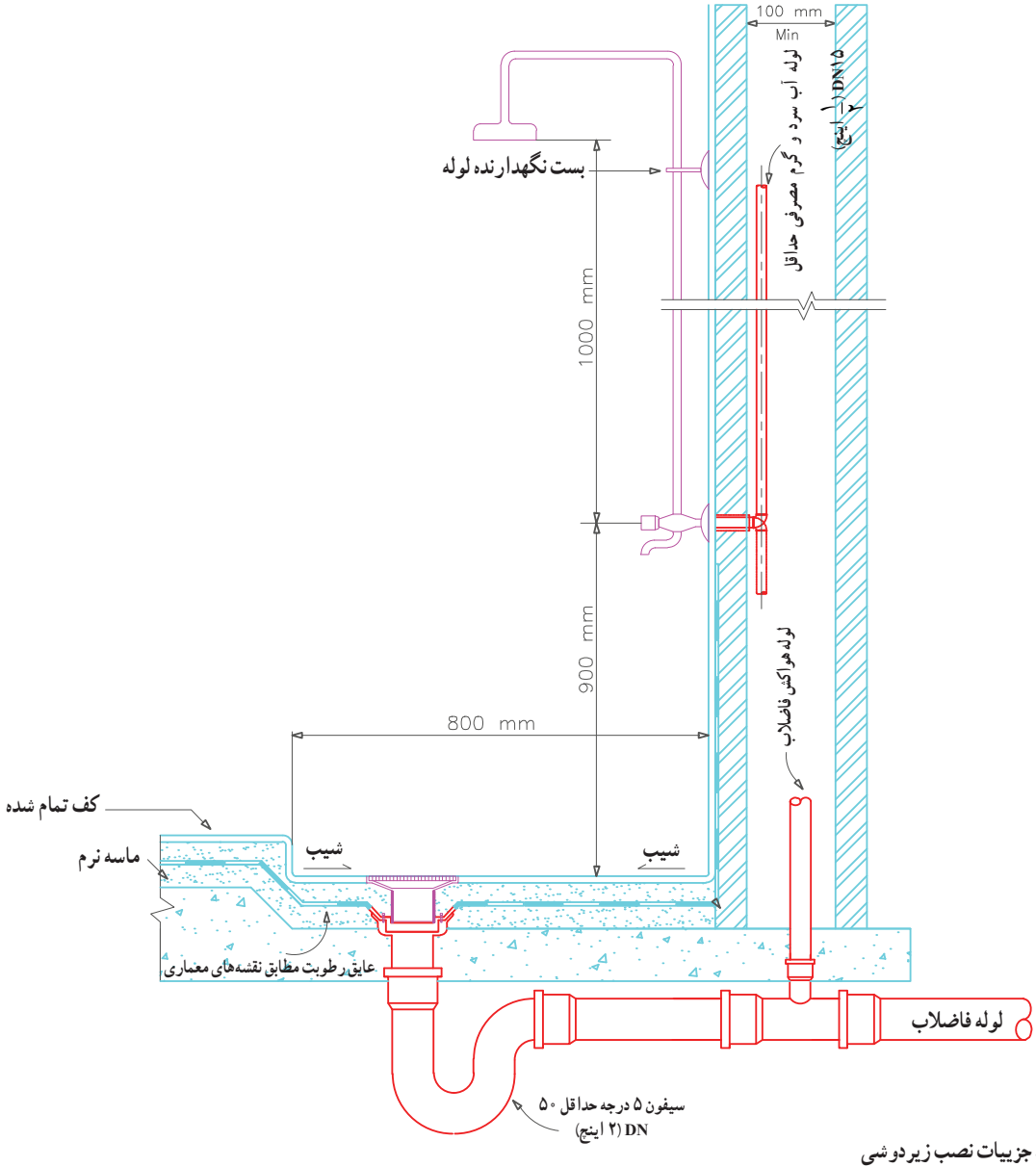

شکل ۴۱ـ۱جزییات نصب زیر دوشی حمام را نشان می‌دهد با توجه به شکل به پرسش‌های زیر پاسخ دهید.

۱ـ طول زیردوشی چند میلی‌متر است ۲ـ ارتفاع نصب شیر مخلوط از کف زیردوشی چند میلی‌متر است؟ ۳ـ قطر لولهٔ آب سرد و آب گرم چند اینچ است؟

شکل ۴۱ـ۱ـ نقشه جزییات نصب زیردوشی

یادداشت :

۱ـ این شکل جزییات لوله‌کشی آب و فاضلاب زیردوشی ساختمانی در طبقات میانی ساختمان را نشان می‌دهد.

۲ـ این جزییات در طبقه‌ای که روی زمین قراردارد نیز قابل استفاده است.

۳ـ برای دیدن جزییات ساختمانی اجرای زیردوشی به نقشه‌های معماری مراجعه شود.

۴ـ برای دیدن جزییات کف‌شوی به نقشه شماره ۲ـ۰۹ـ۲۰۱ . M . D از نشریه ۶-۱۲۸ مراجعه کنید.

۵ـ شیر و دوش نشان داده شده در این نقشه شماتیک می‌باشد. ۶ـ در صورت استفاده از دوش شلنگی (کمر تلفنی) نصب مانع برگشت جریان از نوع ترکیبی شیر یکطرفه و خلأ شکن، در محل اتصال شلنگ به شیر ضروری است. ۷ـ در این جزییات برای لوله‌کشی آب مصرفی، فاضلاب و هواکش فاضلاب هر نوع لوله مجاز طبق مقررات ملی ساختمان قابل استفاده است. در صورتی‌که دیوار پشت دوش دوجداره نباشد برای لوله‌کشی به صورت توکار؛ فقط از لوله‌هایی که دفن آن‌ها در مصالح ساختمانی مجاز است می‌توان استفاده کرد، در غیر این صورت لوله‌کشی باید روکار اجرا شود.

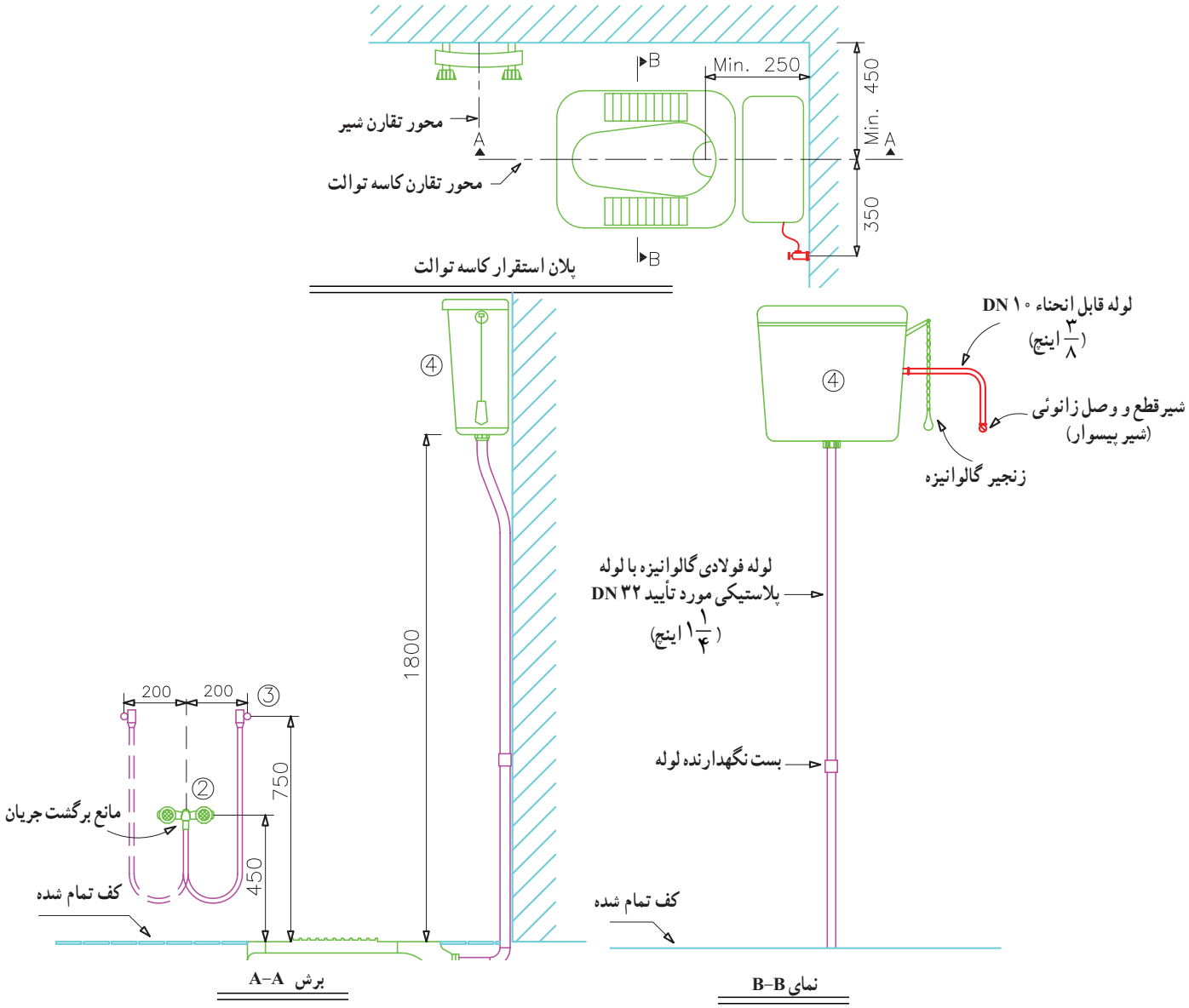

شکل ۴۲ـ۱ جزییات نصب توالت شرقی را نشان می‌دهد.

با توجه به شکل به پرسش‌های زیر پاسخ دهید.

۱ـ فاصله دهانه سیفون پشتی و جانبی چند میلی‌متر است؟

۲ـ ارتفاع نصب شیرمخلوط از کف تمام شده چند میلی‌متر است؟

۳ـ ارتفاع نصب مخزن شستشوی از کف تمام شده چند میلی‌متر است؟

۱ـ کاسه توالت
۲ـ شیرآب (شیر آفتابه)
۳ـ قلاب نگهدارنده شلنگ شیرآب
۴ـ فلاش تانک

اندازه‌ها به میلی‌متر است

شکل ۴۲ـ۱ـ نقشه جزییات نصب توالت شرقی

یادداشت :

۱ـ این شکل موقعیت تقریبی نصب لوازم جانبی توالت شرقی را نشان می‌دهد.

۲ـ در صورت استفاده از شیر شستشو (فلاش والو) به جای فلاش‌تانک، برای دیدن موقعیت نصب شیر شستشو به نقشه شماره ۲ـ۰۲ـ۲۰۱ .M . D نشریه ۶ـ۱۲۸ نگاه کنید.

۳ـ مانع برگشت جریان که در محل اتصال شلنگ به شیر نصب می‌شود باید از نوع (شیر یکطرفه + خلأ شکن) باشد. برای دیدن جزییات یک نوع مانع برگشت جریان مناسب برای این گونه کاربرد به نقشه شماره ۷ـ۰۱ـ۲۰۲ .M . D نشریه ۶ـ۱۲۸ نگاه کنید.

۴ـ در صورت استفاده از شیر آفتابه غیر قابل اتصال به شلنگ، نصب مانع برگشت جریان لازم نیست.

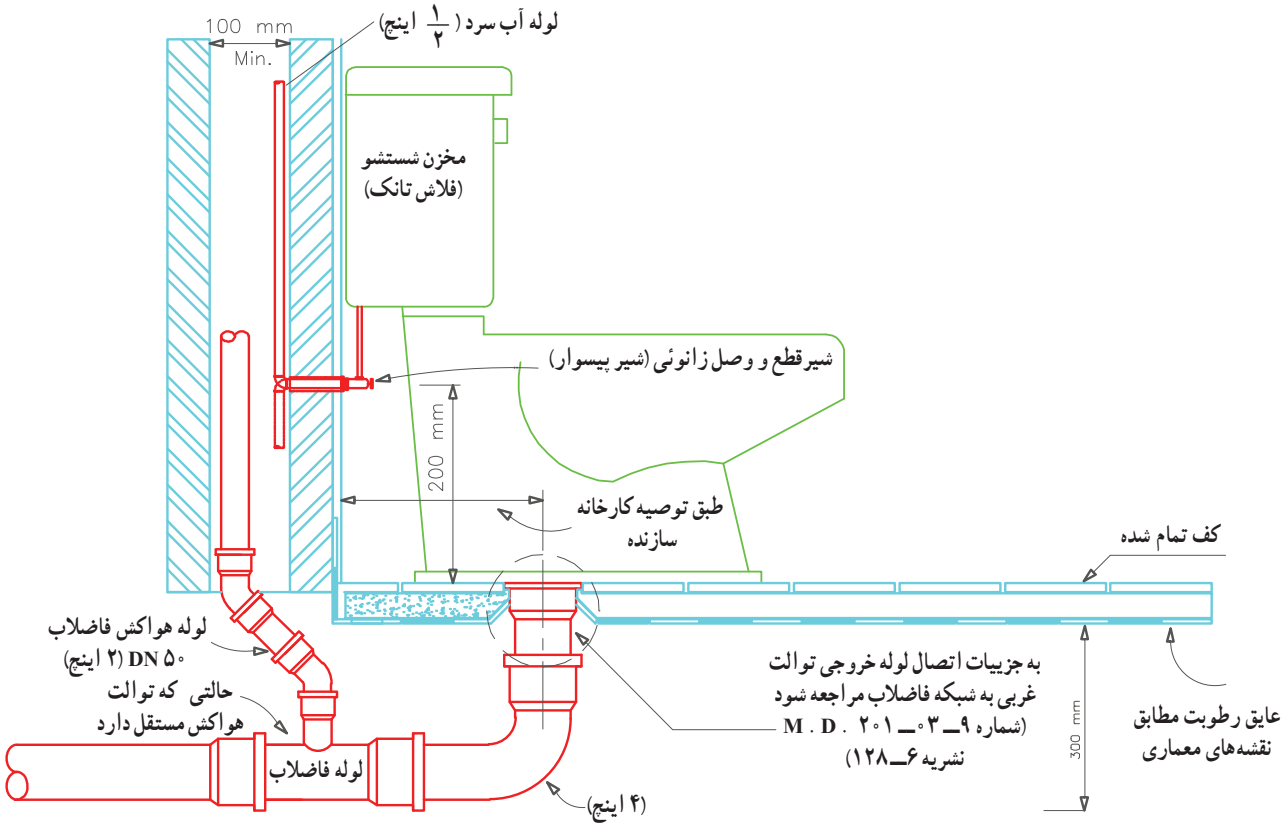

شکل ۴۳ــ۱ نقشهٔ جزییات نصب توالت غربی و شکل ۴۴ــ۱ نقشه جزییات نصب وان و نقشه ۴۵ــ۱ نقشه جزییات نصب دریچهٔ بازدید را نشان می‌دهد با توجه به شکل‌های ارائه شده به پرسش‌های زیر پاسخ دهید.

۱ــ ارتفاع نصب شیر پیسوار توالت غربی از کف تمام شده چند میلی‌متر است؟

۲ــ قطر لولهٔ هواکش توالت غربی چند اینچ است؟

۳ــ حداقل قطر سیفون متصل به وان چند اینچ است؟

۴ــ حداقل فاصلهٔ لبهٔ شیرمخلوط از وان چند میلی‌متر است؟

شکل ۴۳ــ۱ــ نقشه جزییات نصب توالت فرنگی ــ مقیاس ۱ : ۲۵

یادداشت :

۱ــ کاسه توالت باید دارای سطوح صاف و صیقلی باشد.

۲ــ توالت باید دارای نشیمنگاه و در لولائی قابل برداشت باشد.

۳ــ ظرفیت تخلیه مخزن در هر بار شستشو نباید بیش از مقدار معین شده در مقررات ملی ساختمان، مبحث شانزدهم باشد.

۴ــ توالت باید دارای سیفون با عمق آب هوابند حداقل ۵۰ میلی‌متر باشد.

۵ــ در این جزییات برای لوله‌کشی آب مصرفی، فاضلاب و هواکش فاضلاب هر نوع لوله مجاز طبق مقررات ملی ساختمان قابل استفاده است. در صورتی که دیوار پشت توالت دوجداره نباشد برای لوله‌کشی به صورت توکار ، فقط از لوله‌هایی که دفن آن‌ها در مصالح ساختمانی مجاز است می‌توان استفاده کرد، در غیر این‌صورت لوله‌کشی باید روکار اجرا شود.

۶ــ در این جزییات یک حالت انشعاب لوله هواکش خشک برای توالت نشان داده شده است. هواکش توالت می‌تواند مطابق یکی از روش‌های خشک، مداری ، تر، مشترک و غیره باشد.

۷ــ لوله هواکش خشک از نقطه اتصال به لوله فاضلاب باید با زاویه ۴۵ درجه یا بیشتر نسبت به سطح افق، تا حداقل ۱۵ سانتی‌متر بالاتر از لبه سرریز توالت ادامه یابد و پس از آن می‌تواند تغییر امتداد داده و به لوله قائم هواکش متصل شود و یا مستقلاً تا هوای آزاد ادامه یابد.

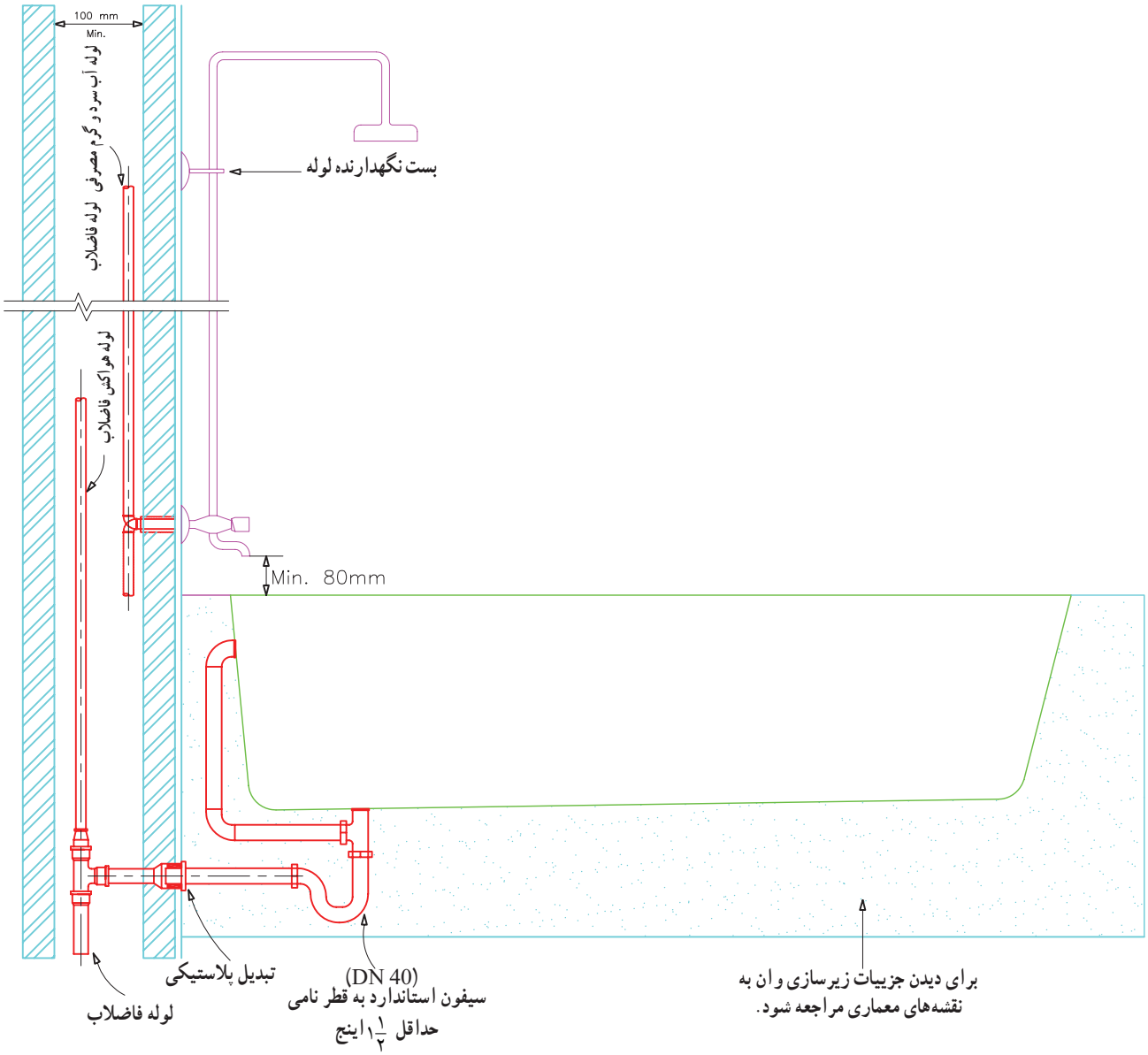

شکل۴۴ــ۱ ــ نقشه جزییات نصب وان

یادداشت :

۱ــ این شکل جزییات نصب وان را در حالتی که لوله فاضلاب آن از دیوار مجاور خارج می‌شود، نشان می‌دهد.

۲ــ برای دسترسی به سیفون فاضلاب وان باید دریچه‌ای به ابعاد ۲۵ × ۲۵ سانتی‌متر در نزدیکی سیفون پیش‌بینی شود.

۳ــ شیر و دوش نشان داده شده در این نقشه شماتیک می‌باشد.

۴ــ در صورت استفاده از دوش شلنگی (کمرتلفنی) نصب مانع برگشت جریان از نوع ترکیبی شیر یکطرفه و خلأشکن، در محل اتصالات شلنگ به شیر ضروری است.

۵ــ در این جزییات برای لوله‌کشی آب مصرفی ، فاضلاب و هواکش فاضلاب هر نوع لوله مجاز طبق مقررات ملی ساختمان قابل استفاده است. در صورتی که دیوار پشت دوش دوجداره نباشد برای لوله‌کشی به صورت توکار ، فقط از لوله‌هایی که دفن آن‌ها در مصالح ساختمانی مجاز است می‌توان استفاده کرد، در غیر این‌صورت لوله‌کشی باید روکار اجرا شود.

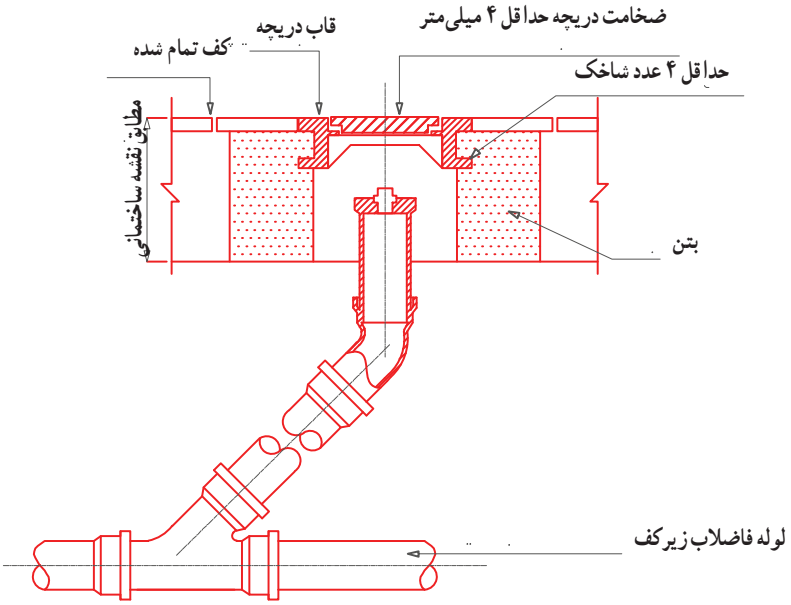

جزییات نصب دریچه بازدید

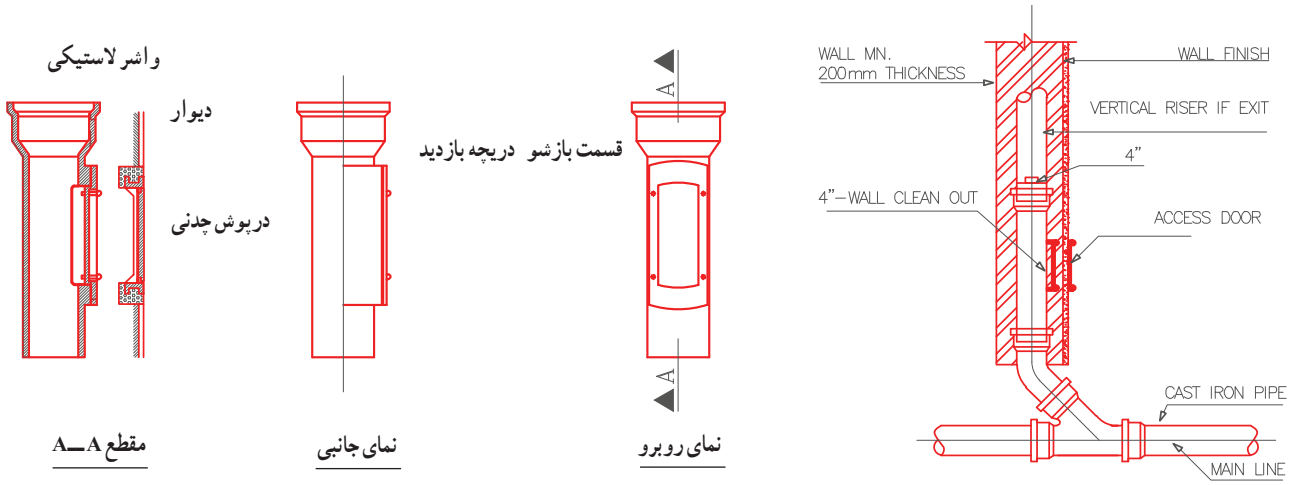

جزییات نصب دریچه بازدید دیواری

شکل ۴۵ــ۱ ــ نقشه جزییات نصب دریچه‌های بازدید

ب) نقشه‌های بزرگ‌نمایی : در بعضی قسمت‌های نقشه به علت کوچک بودن پلان امکان نمایش کامل مشخصات نقشه میسر نمی‌باشد، لذا آن قسمت از نقشه را در محل دیگری با مقیاس بزرگ‌تر ترسیم و جزییات کامل را بر روی آن نمایش می‌دهند.

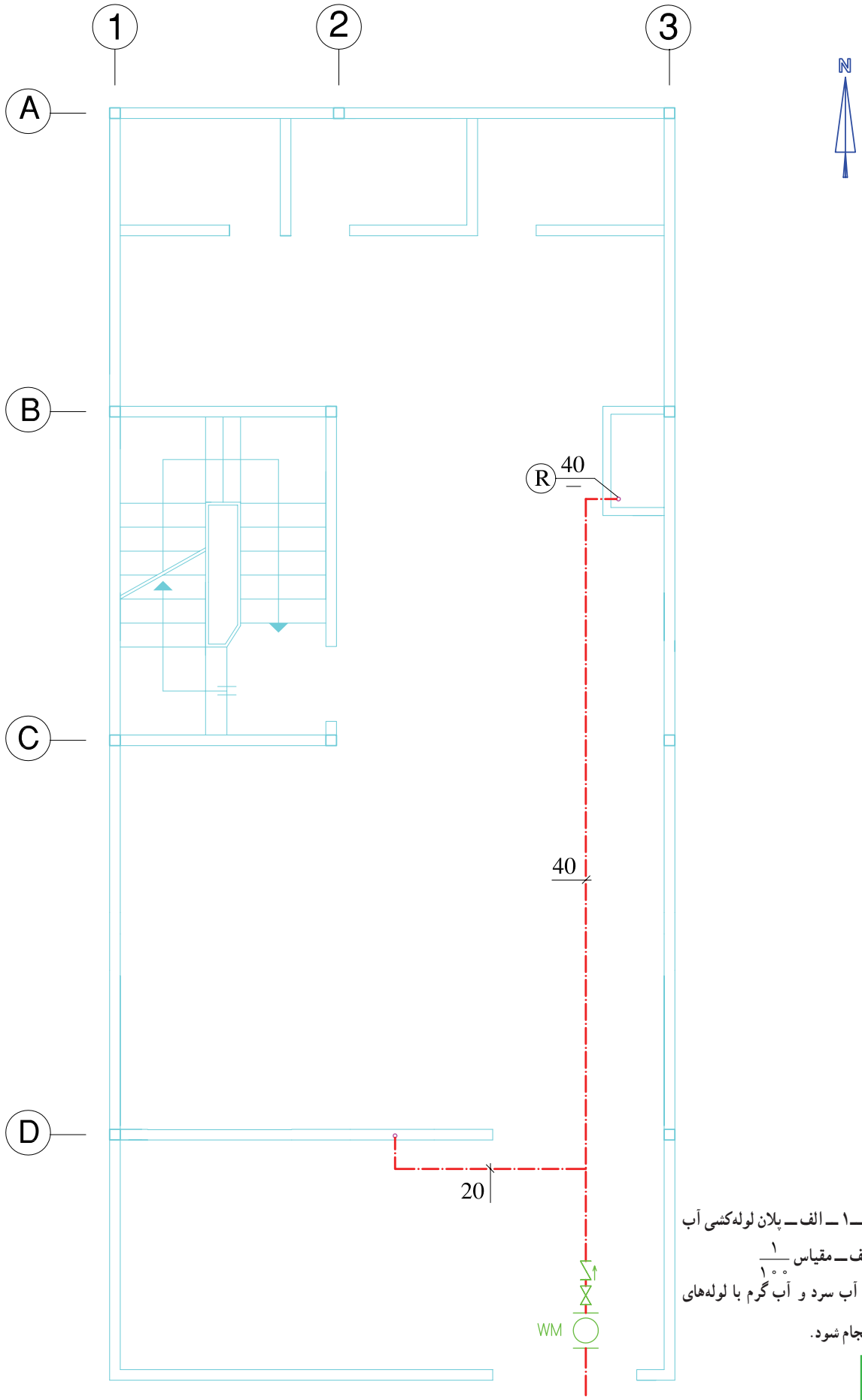

شکل ۴۶ــ۱ــ الف، ب پلان تیپ لوله‌کشی آب سرد و آب گرم مصرفی یک ساختمان را نشان می‌دهد. برای نمایش بهتر لوله‌کشی و اندازه‌گیری سرویس بهداشتی و آشپزخانه، نقشه جزییات این قسمت‌ها ترسیم می‌شود.

شکل ۴۶ــ۱ ــ الف ــ پلان لوله‌کشی آب سرد همکف ــ مقیاس $\frac{۱}{۱۰۰}$

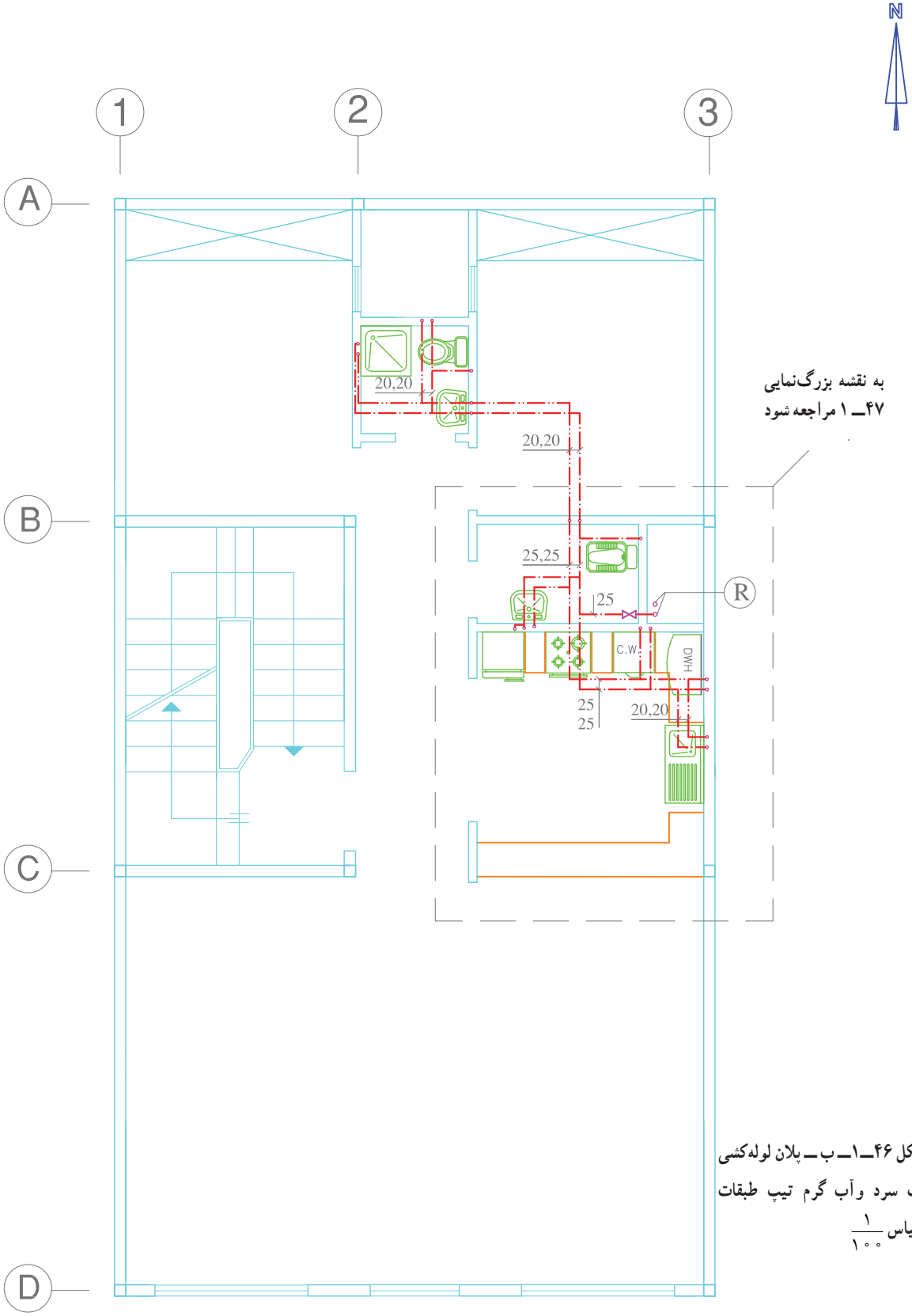

لوله‌کشی آب سرد و آب گرم با لوله‌های تلفیقی انجام شود.

به نقشه بزرگ‌نمایی
۴۷ــ ۱ مراجعه شود

شکل ۴۶ــ۱ــ ب ــ پلان لوله‌کشی
آب سرد وآب گرم تیپ طبقات
مقیاس $\frac{۱}{۱۰۰}$

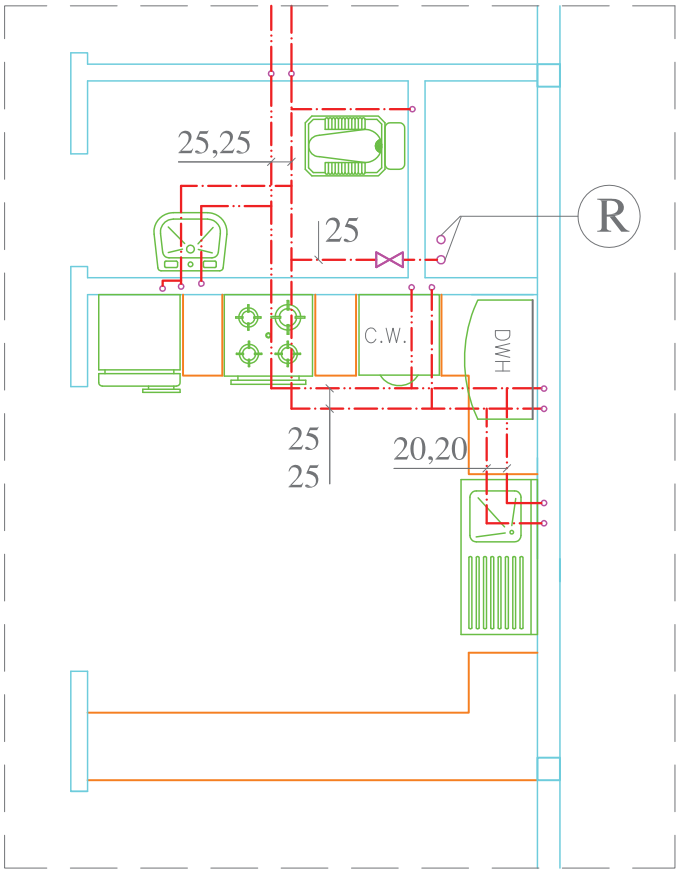

شکل ۴۷ــ۱ــ نقشه بزرگ‌نمایی

شکل ۴۶ــ۱ــ با مقیاس $\frac{۱}{۵۰}$

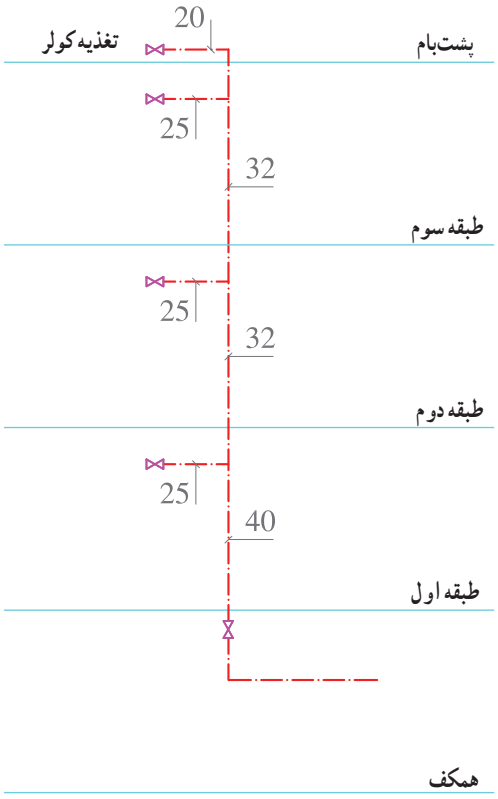

شکل ۴۸ــ۱ــ رایزر دیاگرام شکل ۴۶ــ۱

فصل دوم

نقشه‌کشی تأسیسات گرمایی ساختمان

هدف‌های رفتاری : پس از پایان آموزش این فصل از هنرجو انتظار می‌رود :

۱ــ جانمایی و لوله‌کشی رادیاتورها را توضیح دهد.

۲ــ انواع شبکه لوله‌کشی سیستم گرمایی با آب گرم را توضیح دهد.

۳ــ نقشه‌خوانی و نقشه‌کشی پلان جانمایی و لوله‌کشی رادیاتورها را انجام دهد.

۴ــ لوله‌کشی تأسیسات گرمایی با پکیج را نقشه‌خوانی و نقشه‌کشی کند.

۵ــ لوله‌کشی رادیاتور با لوله‌های پلی‌مری را نقشه‌خوانی و نقشه‌کشی کند.

۶ــ نقشه اجزای موتورخانه حرارت مرکزی را ترسیم کند.

۷ــ نقشه لوله‌کشی ارتباطی و جانمایی موتورخانه را ترسیم کند.

۸ ــ مدار برقی موتورخانه را ترسیم کند.

۱ــ۲ــ ترسیم جانمایی و لوله‌کشی رادیاتور

در انتخاب مسیر و رسم لوله‌کشی تأسیسات حرارت مرکزی باید حتی‌الامکان موارد زیر را درنظر گرفت :

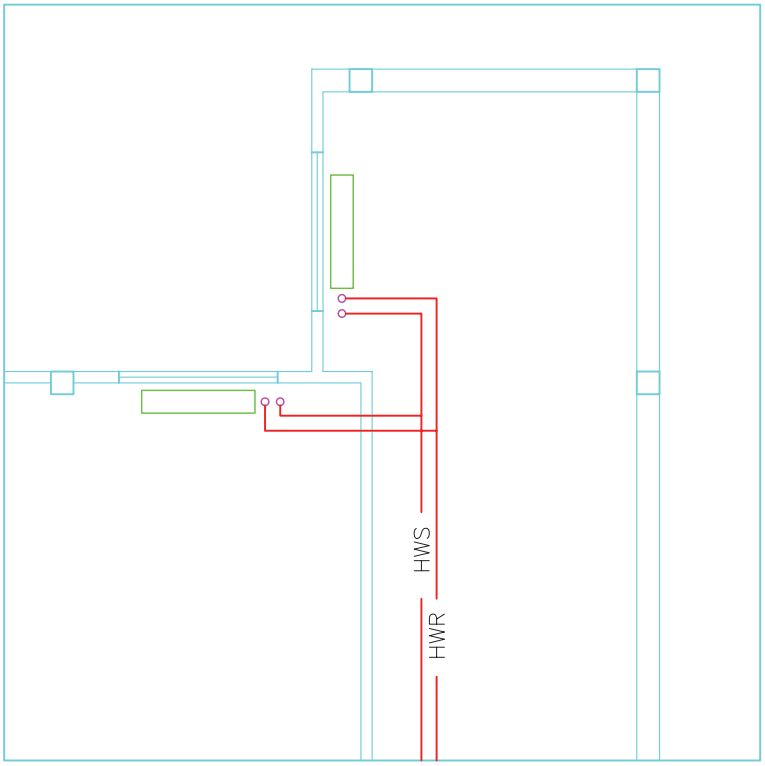

۱ــ پلان ساختمان را با مقیاس $\frac{۱}{۵۰}$ یا $\frac{۱}{۱۰۰}$ تهیه کرده، محل رادیاتورها را روی نقشه مشخص کرده و رادیاتورها را ترسیم می‌نماییم باید رادیاتورها را در محل هایی که بیشترین تلفات حرارتی دارند مانند زیر پنجره‌ها قرار بدهیم(شکل ۱ــ۲).

نمادها

رادیاتور

لوله رفت آب گرم — HWS

لوله برگشت آب گرم — HWR

شکل ۱ــ۲ــ جانمایی رادیاتور

۲ــ طول و عرض رادیاتور را با توجه به مقیاس رسم می‌کنیم و محل اتصال لوله‌های شبکه به رادیاتور را با دو دایره کوچک نشان می‌دهیم.

دایره‌ای که از رادیاتور دورتر است به لوله رفت و دایره‌ای که به رادیاتور نزدیک‌تر است به لوله برگشت شبکه لوله‌کشی تأسیسات حرارت مرکزی وصل می‌شود چنانچه تعداد پره‌های رادیاتور فولادی بیش از ۲۵ پره باشد محل لوله‌های رفت و برگشت را در دوطرف رادیاتور می‌کشیم.

فاصله آزاد در دوطرف رادیاتور به‌گونه‌ای باشد که امکان هرگونه تغییرات احتمالی و هواگیری باشد.

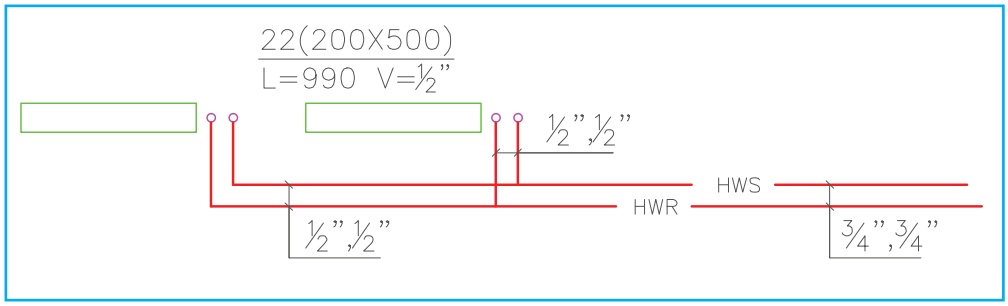

۳ــ پس از رسم رادیاتورها و کلیه خط‌های لازم، اقدام به اندازه‌گذاری لوله‌ها و نوشتن مشخصات رادیاتور می‌نماییم. قطر هر قسمت لوله را در حدفاصل دو انشعاب برحسب میلی‌متر یا اینچ روی پلان نوشته و با استفاده از یک خط رابط کمکی مشخص می‌نماییم.

نمادها

رادیاتور

لوله رفت آب گرم — HWS

لوله برگشت آب گرم — HWR

شکل ۲ــ۲ــ اندازه‌گذاری لوله‌های رادیاتور

مشخصات رادیاتور انتخابی را اگر به صورت $\frac{۲۲(۲۰۰\times۵۰۰)}{L=۹۹۰\,,\,V=\frac{۱''}{۲}}$ بنویسیم منظور انتخاب یک رادیاتور ۲۲ پره با ارتفاع ۵۰۰ و پهنای ۲۰۰ و طول ۹۹۰ میلی‌متر و شیر $\frac{R}{۱}$ اینچ می‌باشد.

در نقشه‌های لوله‌کشی حرارت مرکزی طبقات اندازه قطر لوله‌های قائم (رایزر) را در محلّی که از آن‌ها انشعاب گرفته می‌شود می‌توان به‌صورت یک خط کسری نشان داد عددی که در بالای خط کسری قرار دارد نشان‌دهنده اندازهٔ قطر رایزر بالارونده و عدد زیر خط نشان‌دهندهٔ قطر رایزری است که به شبکه طبقه پایین متصل می‌گردد.

مثلاً علامت $\frac{۳۲}{۵۰}$ Ⓡ نشان می‌دهد یک لوله قائم به‌قطر ۵۰ میلی‌متر از طبقه پایین به‌طبقه موردنظر می‌رسد و پس از انشعاب‌گیری با قطر ۳۲ میلی‌متر به طبقه بالاتر می‌رود. چون در رایزرها چندین لوله داریم چنین می‌نویسیم $\frac{۳۲\,,\,۳۲}{۵۰\,,\,۵۰}$ Ⓡ۴ یا $\frac{۱\frac{۱''}{۴}\,,\,۱\frac{۱''}{۴}}{۲''\,,\,۲''}$ Ⓡ۴

۲ــ۲ــ انواع شبکهٔ لوله‌کشی سیستم گرمایی با آب گرم

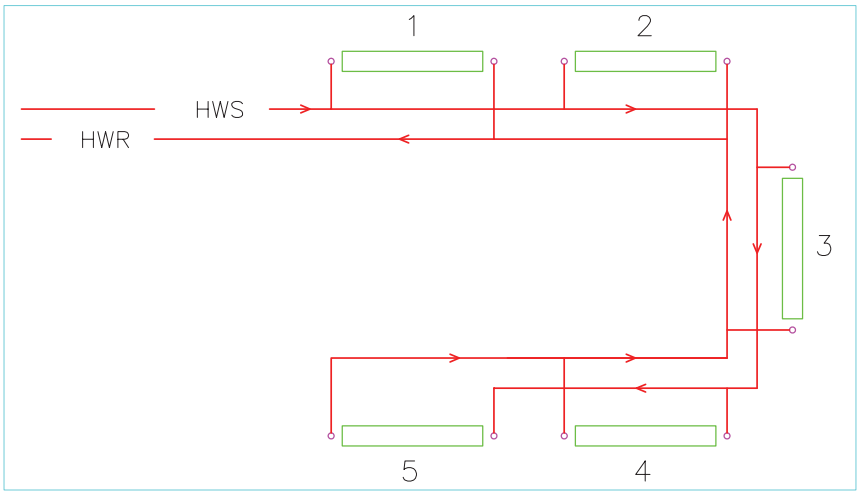

۱ــ شبکه دو لوله‌ای با برگشت مستقیم : در این روش آب برگشتی از هر رادیاتور به‌طور مستقیم وارد لوله برگشت می‌شود دو لوله اصلی رفت و برگشت به موازات دیوار ترسیم می‌شوند و از آنها برای رادیاتورها انشعاب گرفته می‌شود (شکل ۳ــ۲)

شکل ۳ــ۲ــ سیستم لوله‌کشی با برگشت مستقیم

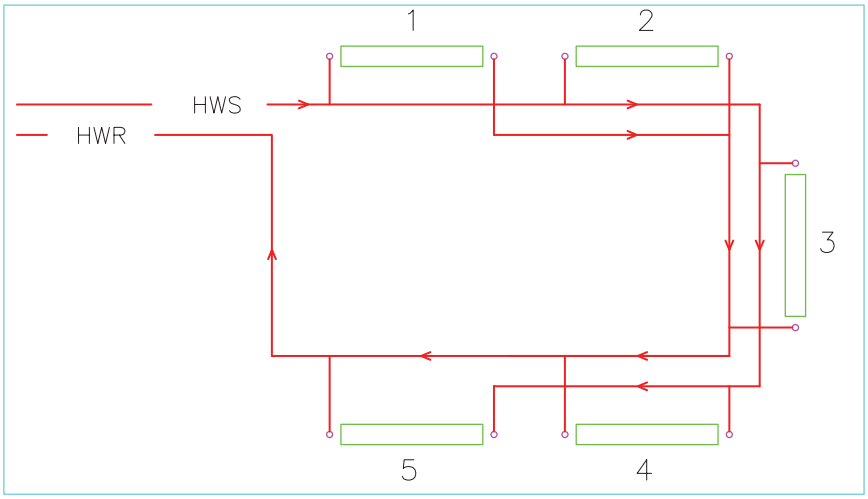

۲ــ شبکه دو لوله‌ای با برگشت معکوس : در این سیستم آب برگشتی از رادیاتورها در جهت حرکت آب در لولهٔ رفت حرکت می‌کند تا لوله برگشت آب آخرین رادیاتور نیز به آن متصل شود (شکل ۴ــ۲).

شکل ۴ــ۲ــ سیستم لوله‌کشی برگشت معکوس

در مورد نقشه‌کشی ساختمان‌های چندطبقه معمولاً به سه روش عمل می‌نمایند :

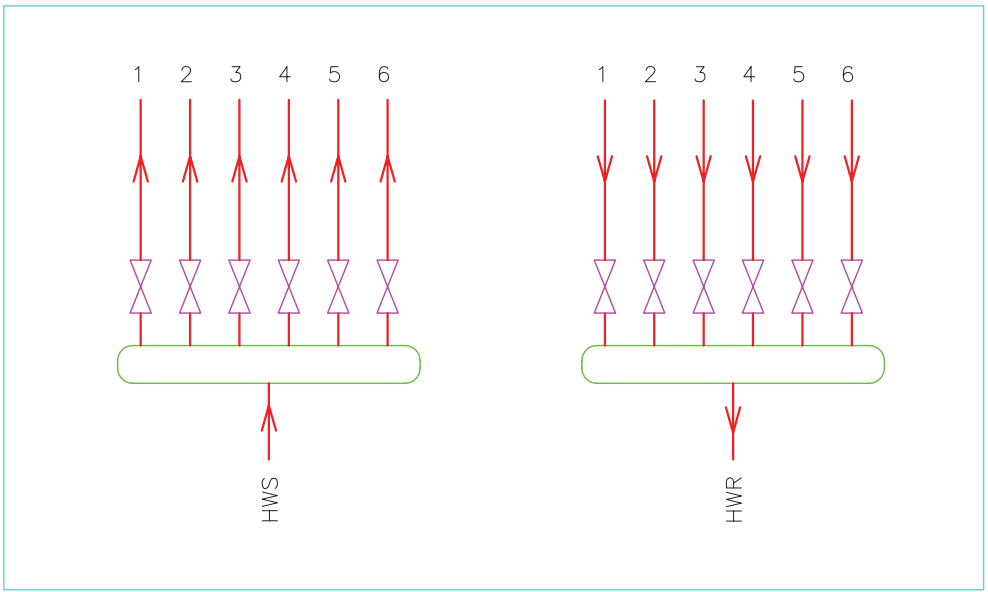

روش اول : هر طبقه به‌طور مجزا توسط یک انشعاب از موتورخانه تغذیه می‌گردد که می‌توان از روی کلکتور توسط شیرهای جداگانه آن را باز و بسته کرد. در این روش چنانچه طبقات ساختمان زیاد شود تعداد لوله‌های ورودی به موتورخانه زیاد می‌شود (شکل ۵ـ۲).

شکل ۵ـ۲ انشعاب‌گیری از کلکتور

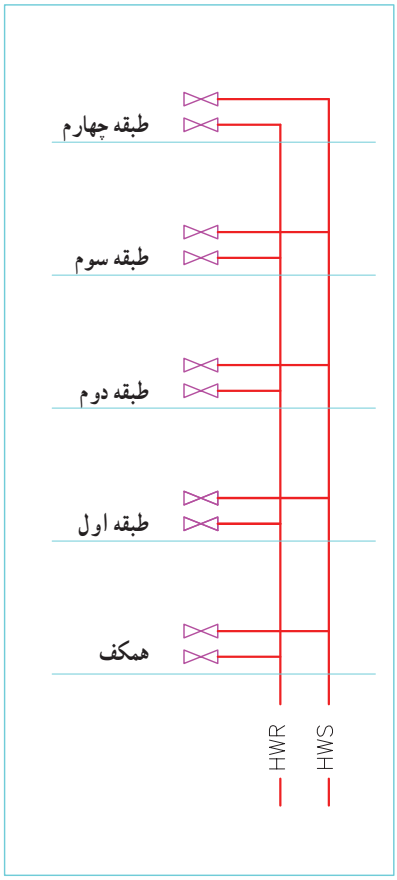

روش دوم : برای واحدهایی که روی هم قرارگرفته‌اند یک رایزر کشیده و در هر طبقه برای واحد مربوطه شیر فلکه قطع و وصل نصب می‌کنند (شکل ۶ـ۲).

شکل ۶ـ۲ـ نمایش رایزر و انشعاب افقی برای هر واحد

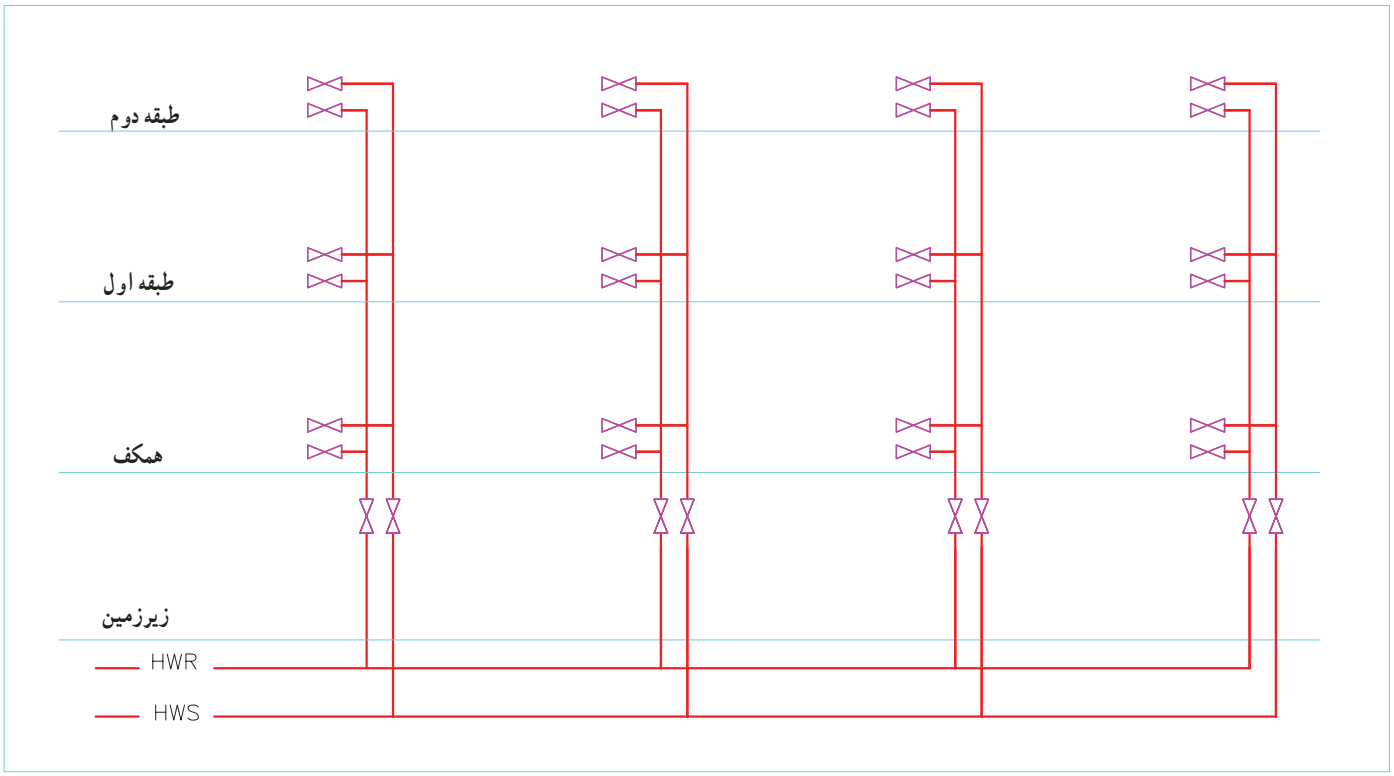

روش سوم : چنانچه ساختمان عمومی باشد و مالکیت جداگانه در واحدهای طبقات نباشد مانند مدارس، ادارات دولتی و بیمارستان‌ها ساختمان به چند رایزر تقسیم‌بندی می‌شود. و هر رایزر یک یا چند رادیاتور مشابه و نزدیک به خود را در همه طبقات تغذیه می‌کند. در سقف زیرزمین انتهای همه رایزرها به هم متصل (رینگ) می‌شود و در انتها دو لوله به موتورخانه می‌رود برای هر رایزر در سقف زیرزمین شیرفلکه قطع و وصل درنظر می‌گیرند.

شکل ۷ــ۲ــ نمایش رایزر دیاگرام ساختمان عمومی

۳ــ۲ــ نقشه‌خوانی و نقشه‌کشی پلان

۱ــ۳ــ۲ــ نقشهٔ نمونه ۱ : در شکل ۸ ــ۲ لوله‌کشی حرارت مرکزی یک طبقه از ساختمانی که رستوران می‌باشد به روش برگشت مستقیم رسم شده و در شکل ۹ــ۲ لوله‌کشی حرارت مرکزی همین ساختمان به‌صورت برگشت معکوس رسم شده است. در هر اتاق مشخصات رادیاتور مربوطه نوشته شده است به عنوان مثال در سالن عبارت $۸\frac{۱۵(۲۰۰\times۵۰۰)}{L=۶۷۵, V=\frac{۱''}{۲}}$ بیانگر این است که در این سالن ۸ عدد رادیاتور ۱۵ پره مدل ۵۰۰ × ۲۰۰ استفاده شده است که طول ۱۵ پره ۶۷۵ mm می‌باشد و این رادیاتور با شیر $\frac{۱''}{۲}$ به شبکه لوله‌کشی سیستم گرمایی وصل شده است.

در روش بـرگشت مستقیم جهت جـریان آب در لـولـه‌هـای رفت و برگشت خلاف یکدیگر است، قطر لـوله‌هـای رفت و برگشت بـاهم برابر است و هرچه از موتورخانه دورتر شویم قطر لوله‌ها کوچک‌تر مـی‌شود. در لوله‌کشی به روش برگشت معکوس جهت جریان آب در لوله‌های رفت و برگشت یکی است هرچه از موتورخانه دورتر شویم قطر لوله رفت کوچک‌تر و قطر لوله برگشت بزرگ‌تـر مـی‌شود قطر لوله رفت و برگشت اصلی برابر است.

عبارت $®\frac{۲''-۲''}{۳''-۳''}$ یعنی آب گرم با لوله‌های ″۳ از پایین وارد طبقـه شده و بعد از انشعاب با لوله‌های به قطر ″۲ به طبقه بالا می‌رود.

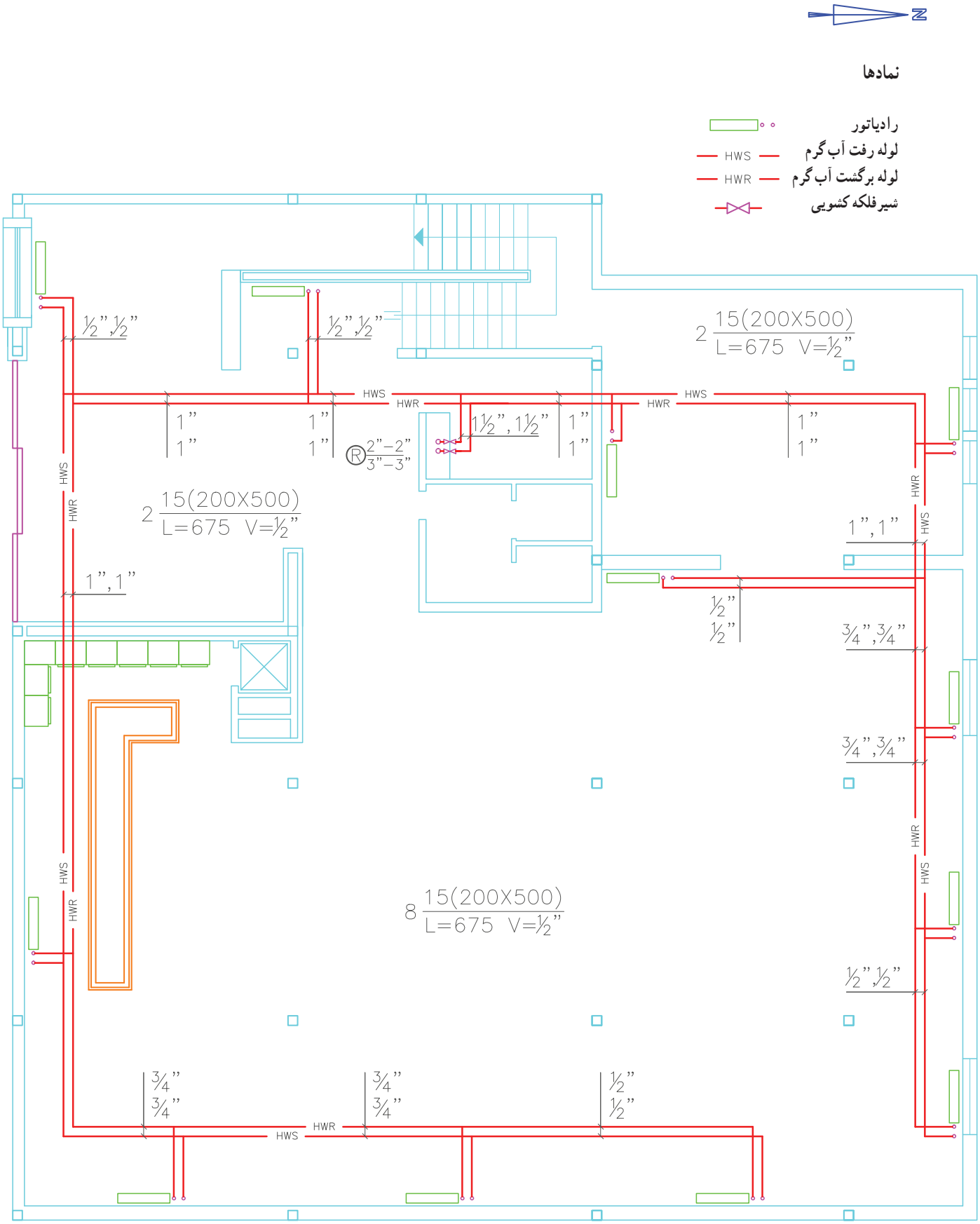

شکل ۸ــ۲ــ لوله‌کشی حرارت مرکزی به روش برگشت مستقیم ــ مقیاس $\frac{۱}{۱۰۰}$

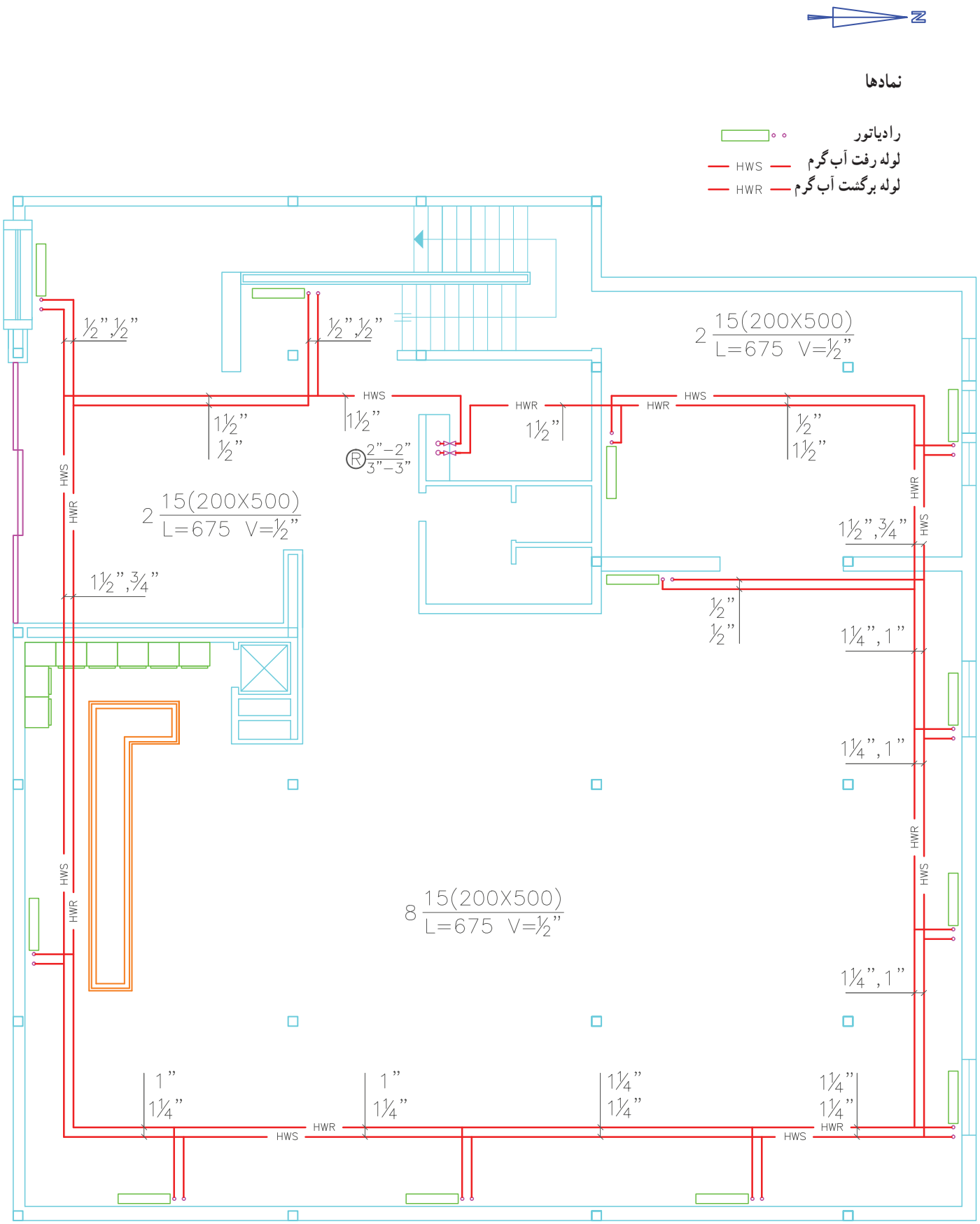

شکل ۹ــ۲ــ لوله‌کشی حرارت مرکزی به روش برگشت معکوس ــ مقیاس $\frac{۱}{۱۰۰}$

تمرین :

ــ پلان مربوط به شکل‌های ۸ ــ۲ و ۹ــ۲ بدون لوله‌کشی سیستم حرارت مرکزی ساختمان با مقیاس ۱۰۰ : ۱ در دو فایل به نام‌های «لوله‌کشی برگشت مستقیم» و «لوله‌کشی برگشت معکوس» کپی و ذخیره نمایید.

ــ جانمایی محل نصب رادیاتورها را برروی آن‌ها ترسیم کنید (محل نصب رادیاتور را می‌توانید تغییر دهید)

ــ لوله‌کشی حرارت مرکزی آبگرم رادیاتورها یک بار به روش برگشت مستقیم و بار دیگر به روش برگشت معکوس ترسیم کنید. (مسیر لوله‌کشی را در صورت لزوم تغییر دهید)

ــ با توجه به مسیر لوله‌کشی و مقیاس نقشه، لوله‌های مورد نیاز را به تفکیک قطر آن برآورد نموده و با یکدیگر مقایسه کنید.

۲ــ۳ــ۲ــ نقشهٔ نمونه ۲ : در شکل ۱۰ــ۲ پلان زیرزمین، شکل ۱۱ــ۲ پلان طبقه همکف و شکل ۱۲ــ۲ پلان طبقه اول ساختمانی با مقیاس $\frac{۱}{۱۰۰}$ رسم شده و لوله‌کشی حرارت مرکزی روی آن‌ها رسم شده است. موتورخانه این ساختمان در زیرزمین که پارکینگ نیز می‌باشد واقع شده است. آب سیستم گرمایی این ساختمان توسط یک رایزر تأمین می‌شود که در زیرزمین به صورت $R\ \frac{۲'' - ۲''}{\text{———}}$ ، در طبقه همکف به‌صورت $R\ \frac{۱\frac{۱}{۴}'' - ۱\frac{۱}{۴}''}{۲'' - ۲''}$ و در طبقه اول به‌صورت $R\ \frac{\text{———}}{۱\frac{۱}{۴}'' - ۱\frac{۱}{۴}''}$ نشان داده شده است.

این بدان معناست که دو عدد لوله که قطر هر کدام ″۲ است از موتورخانه وارد طبقه همکف می‌شوند و بعد از گرفتن انشعاب با قطر $۱\frac{۱}{۴}''$ به سمت طبقه اول رفته و از آن‌جا دیگر بالاتر نمی‌روند در هر طبقه دو عدد شیرفلکه برای قطع و وصل آب گرم در ورودی رایزر به طبقه وجود دارد.

تمرین : پلان‌های زیرزمین، همکف و طبقه اول ساختمان شکل‌های ۱۰ــ۲، ۱۱ــ۲ و ۱۲ــ۲ را در فایلی کپی و ذخیره نمایید.

ــ محل رادیاتورها را برروی پلان‌ها تعیین و ترسیم کنید. لوله‌کشی بین آن‌ها را رسم کنید.

ــ برای هر واحد شیرفلکهٔ قطع و وصل منظور نمایید.

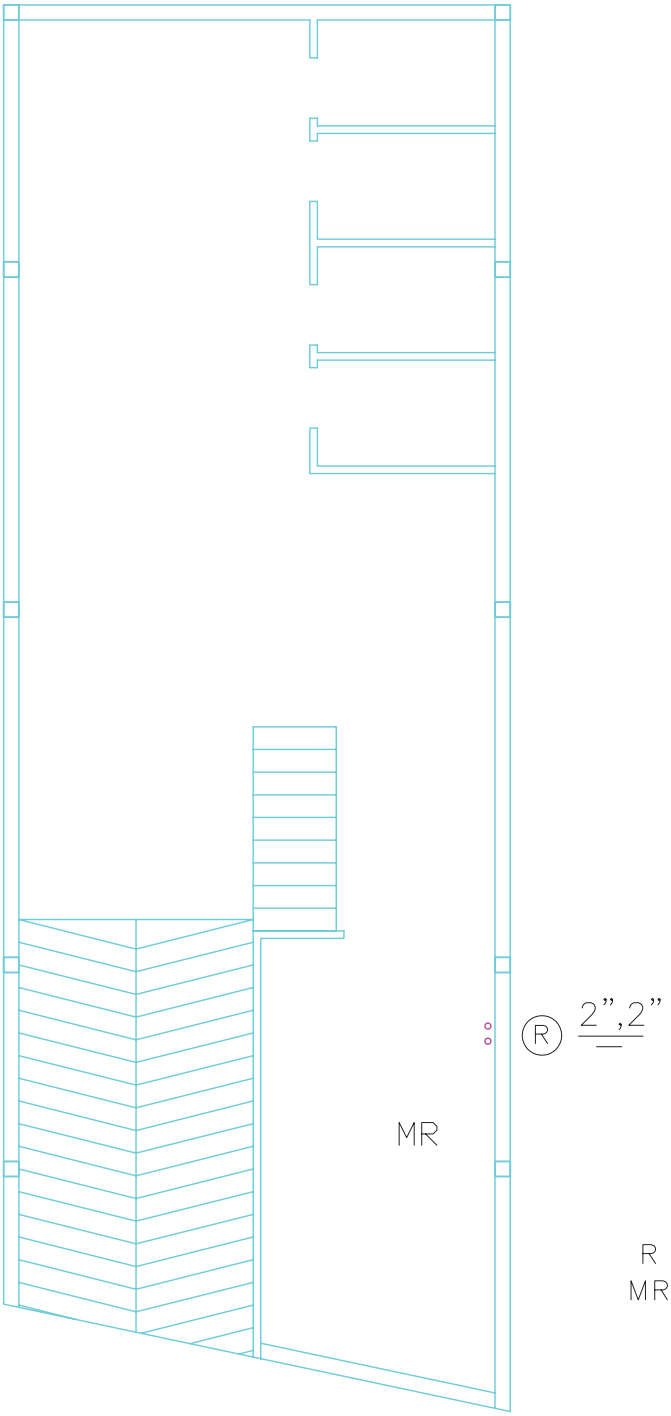

نمادها

رایزر	R
موتورخانه	MR

شکل ۱۰ــ۲ــ پلان زیرزمین ــ مقیاس $\frac{۱}{۱۰۰}$

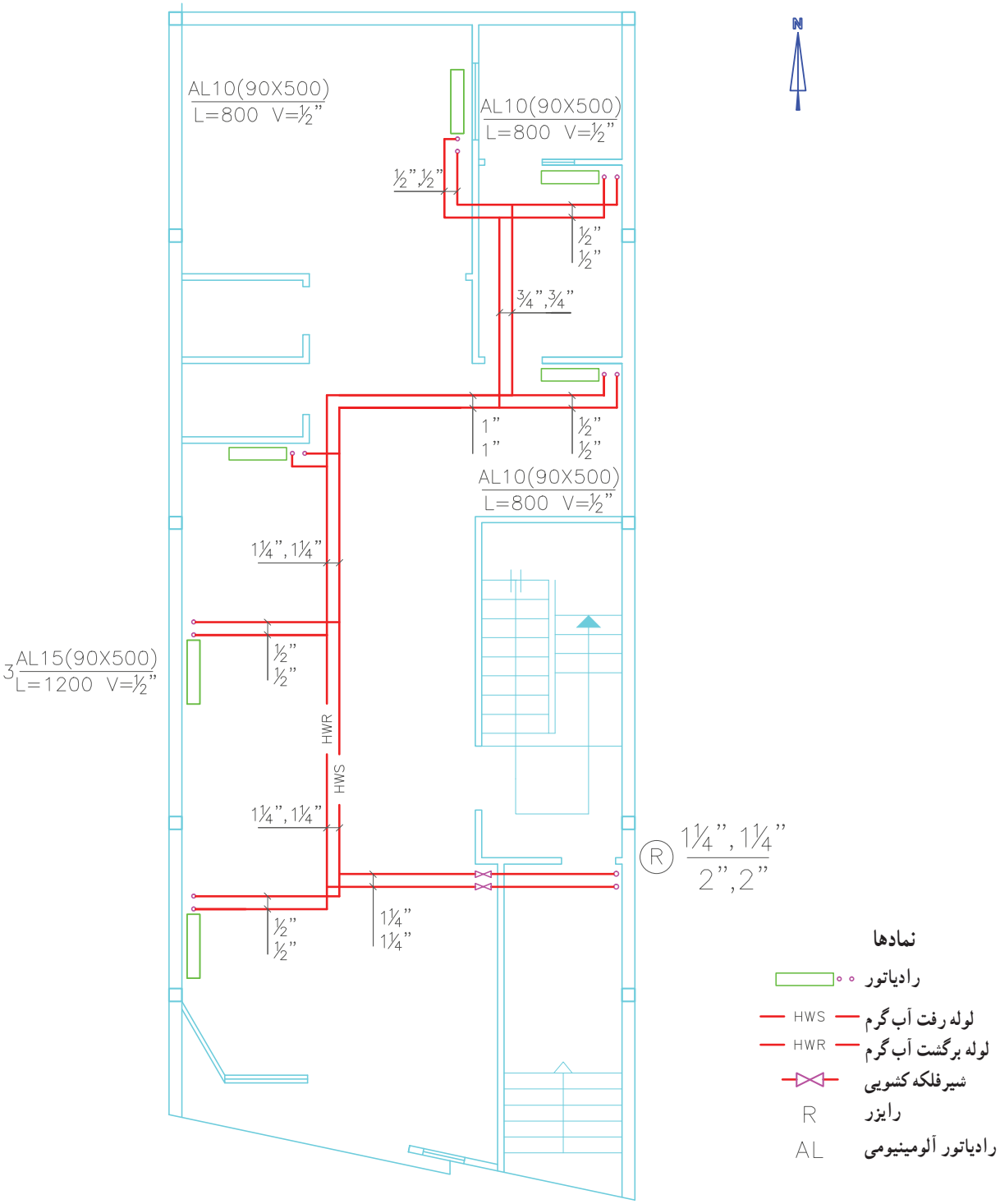

شکل ۱۱ــ۲ــ پلان طبقه همکف ــ مقیاس $\frac{۱}{۱۰۰}$

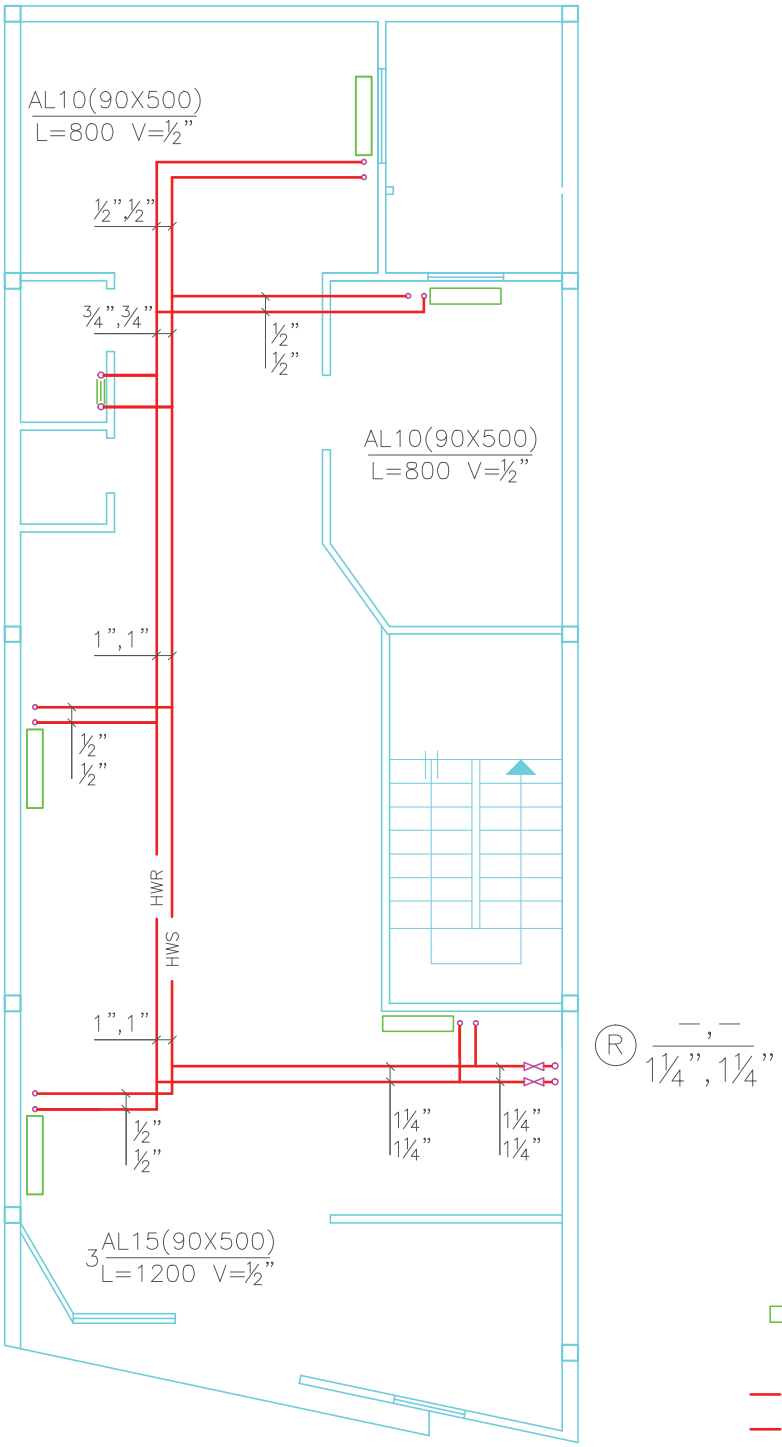

نمادها

- رادیاتور
- حوله خشک کن
- لوله رفت آب گرم — HWS
- لوله برگشت آب گرم — HWR
- شیرفلکه کشویی
- رایزر — R
- رادیاتور آلومینیومی — AL

شکل ۱۲ــ۲ــ پلان طبقه اول ــ مقیاس $\frac{۱}{۱۰۰}$

۳ــ۳ــ۲ــ نقشهٔ نمونه ۳ : نقشه‌های شکل‌های ۱۳ــ۲، ۱۴ــ۲ و ۱۵ــ۲ به ترتیب پلان‌های طبقه‌های همکف اول و دوم یک ساختمان مسکونی را نشان می‌دهد که نقشه لوله‌کشی حرارت مرکزی آن ترسیم شده است. در این ساختمان لوله‌های اصلی به صورت یک رایزر R از موتورخانه تا طبقات ادامه یافته و در هر طبقه نیز شیر قطع و وصل تعبیه شده است. مقیاس نقشه $\frac{۱}{۱۰۰}$ می‌باشد.

با استفاده از کامپیوتر مطلوب است :

ــ رسم پلان ساختمان با مقیاس $\frac{۱}{۵۰}$

ــ جانمایی رادیاتورها

ــ رسم لوله‌کشی حرارت مرکزی

ــ نوشتن قطر لوله‌ها روی آن

ــ نوشتن مشخصات رادیاتورها

ــ رسم شیرفلکه‌ها

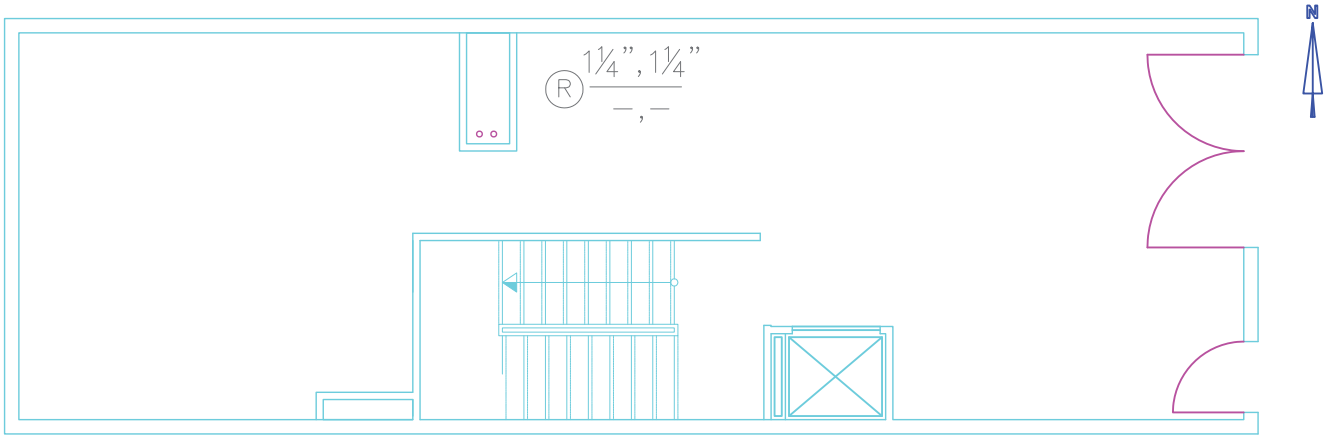

شکل ۱۳ــ۲ــ پلان طبقه همکف

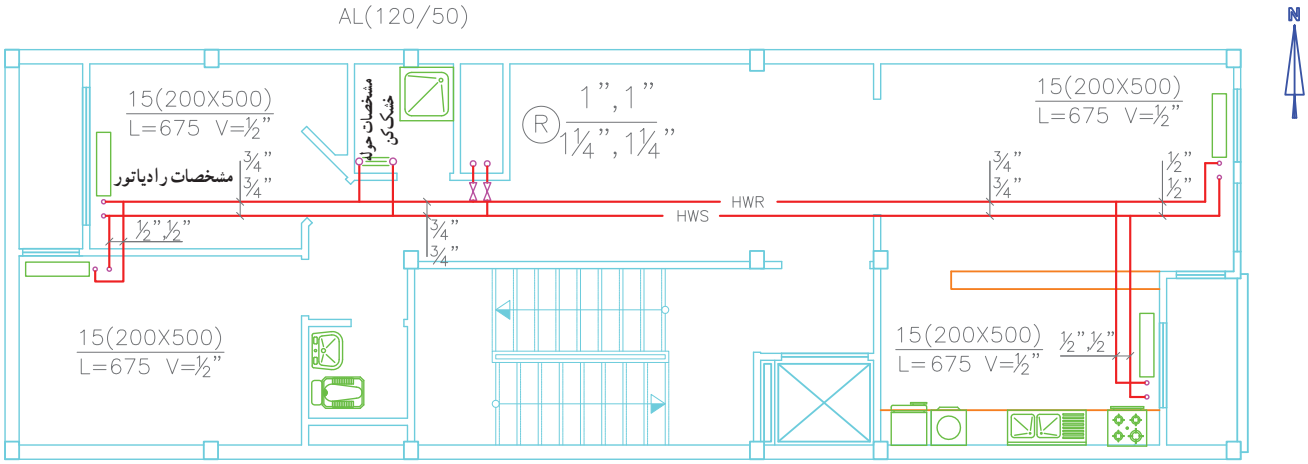

شکل ۱۴ــ۲ــ پلان طبقه اول

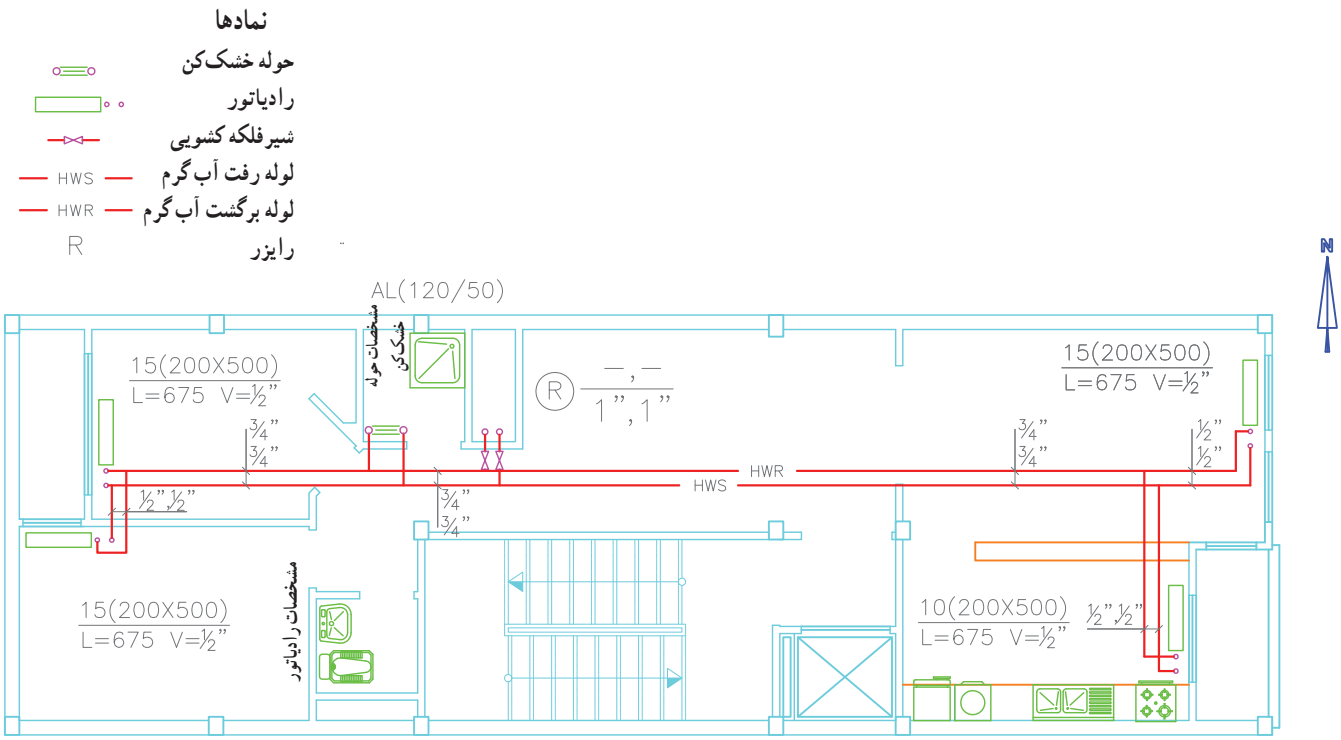

شکل ۱۵ــ۲ــ پلان طبقه دوم

۴ــ۳ــ۲ــ نقشهٔ نمونه ۴ : شکل ۱۶ــ۲ پلان لوله‌کشی حرارت مرکزی طبقه همکف و شکل ۱۷ــ۲ پلان لوله‌کشی رادیاتورهای تیپ طبقات اول، دوم و سوم یک ساختمان مسکونی است. هر طبقه شامل سه واحد مسکونی و ساختمان جمعاً دارای نه واحد مسکونی می‌باشد. در این ساختمان برای هر سه واحد روی هم از یک رایزر استفاده شده است. در نهایت سه رایزر R_1، R_2 و R_3 به موتورخانه می‌روند. در ورودی هر واحد شیر فلکه قطع و وصل روی لوله‌های رفت و برگشت آب گرم نصب شده است.

شکل ۱۸ــ۲ نقشهٔ رایزر دیاگرام ساختمان را نشان می‌دهد.

تمرین : نقشه شکل‌های ۱۶ــ۲، ۱۷ــ۲ و ۱۸ــ۲ را با نرم‌افزار اتوکد ترسیم نمایید.

ــ رسم کامل پلان همکف و طبقات تیپ

ــ جانمایی رادیاتورها و ترسیم لوله‌کشی و نوشتن کلیه مشخصات رادیاتور و سایز لوله‌ها روی نقشه

ــ برآورد تعداد رادیاتورها ــ تعداد پره‌ها ــ تعداد شیرهای رادیاتور ــ تعداد زانو قفلی‌های رادیاتورها ــ متراژ لوله‌ها در سایزهای مختلف و دسته‌بندی آن‌ها در یک جدول.

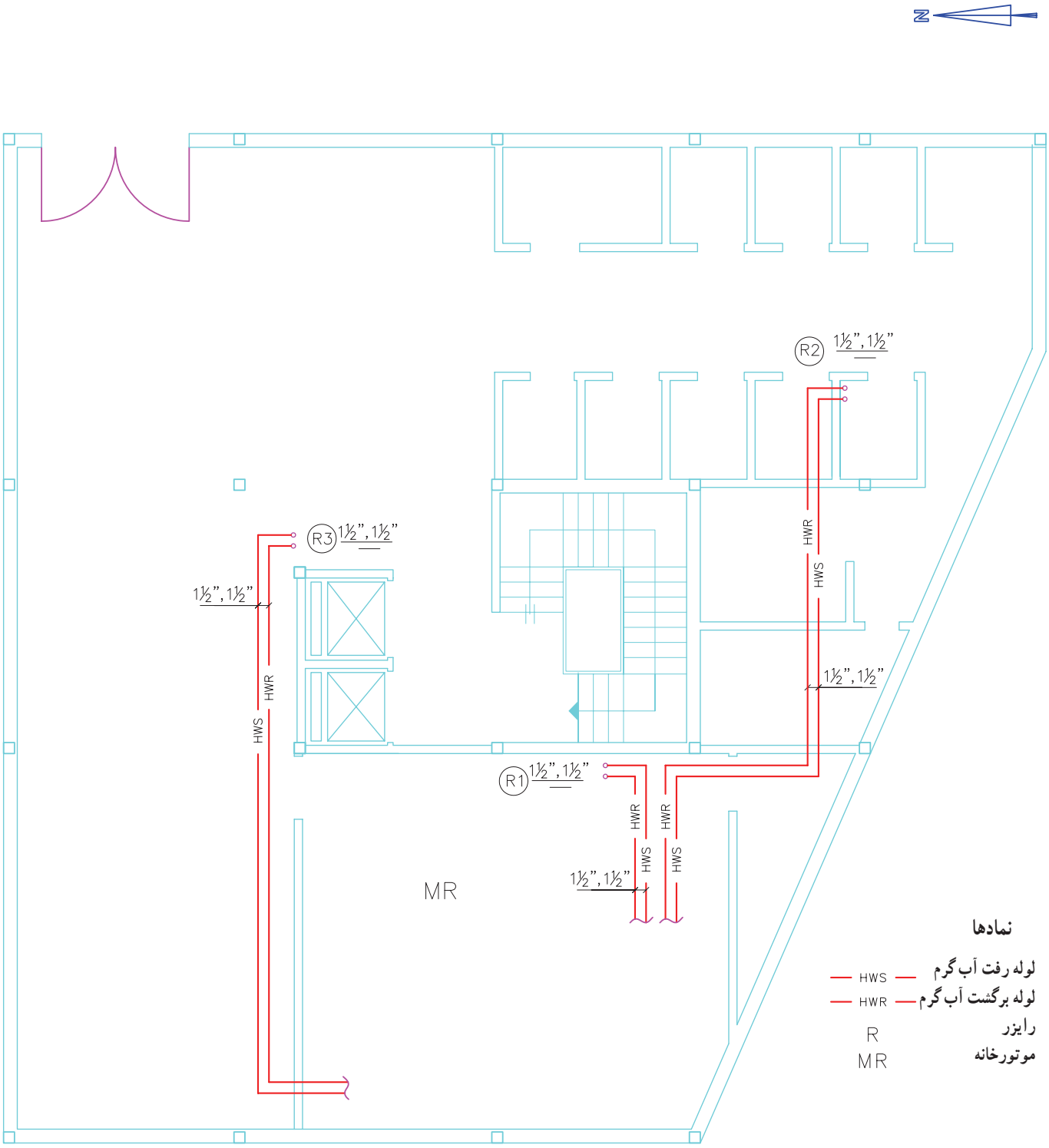

شکل ۱۶ــ۲ــ پلان لوله‌کشی حرارت مرکزی طبقه همکف ــ مقیاس $\frac{۱}{۱۰۰}$

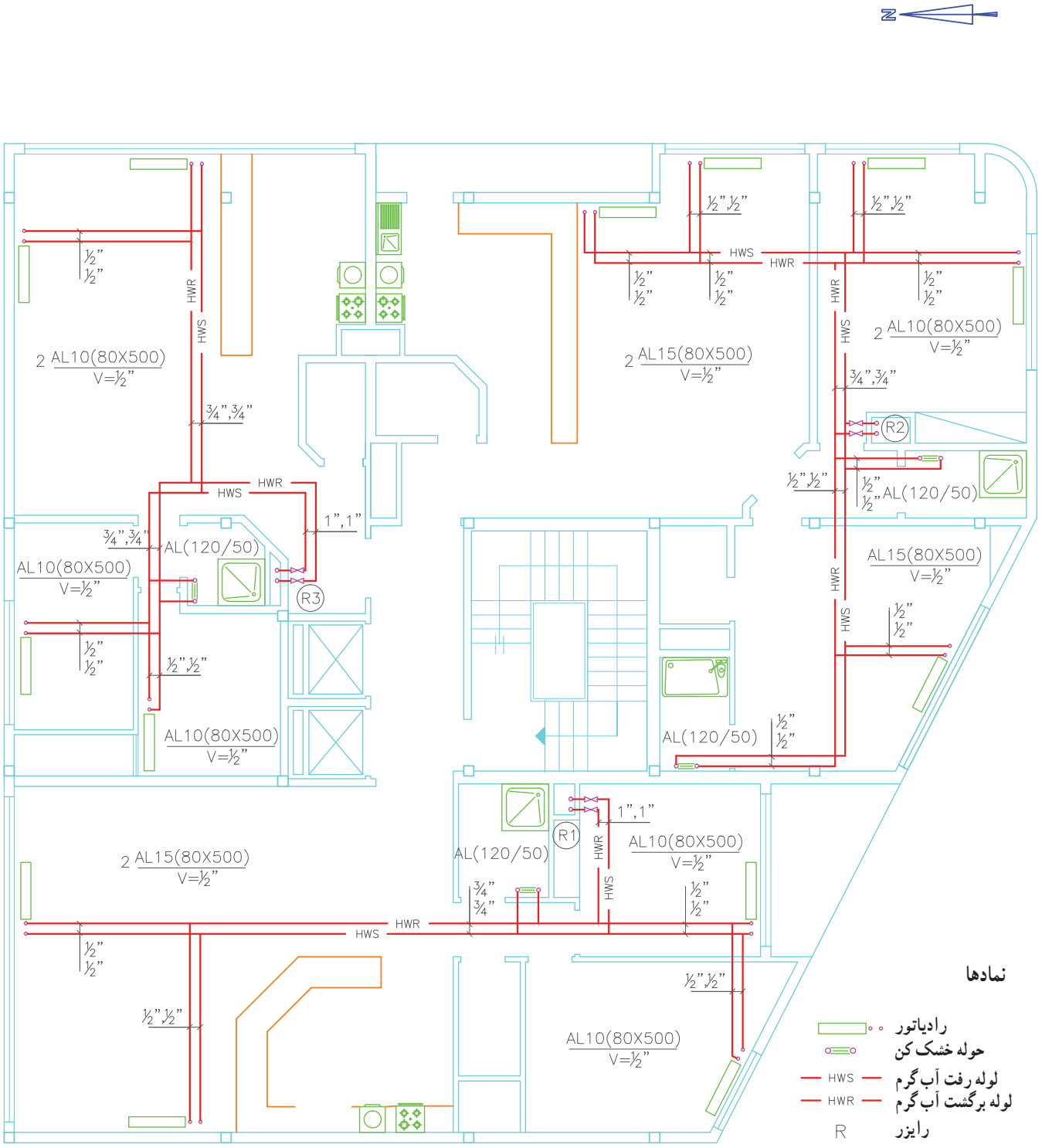

شکل ۱۷ــ۲ــ پلان لوله‌کشی حرارت مرکزی طبقات تیپ ــ مقیاس $\frac{۱}{۱۰۰}$

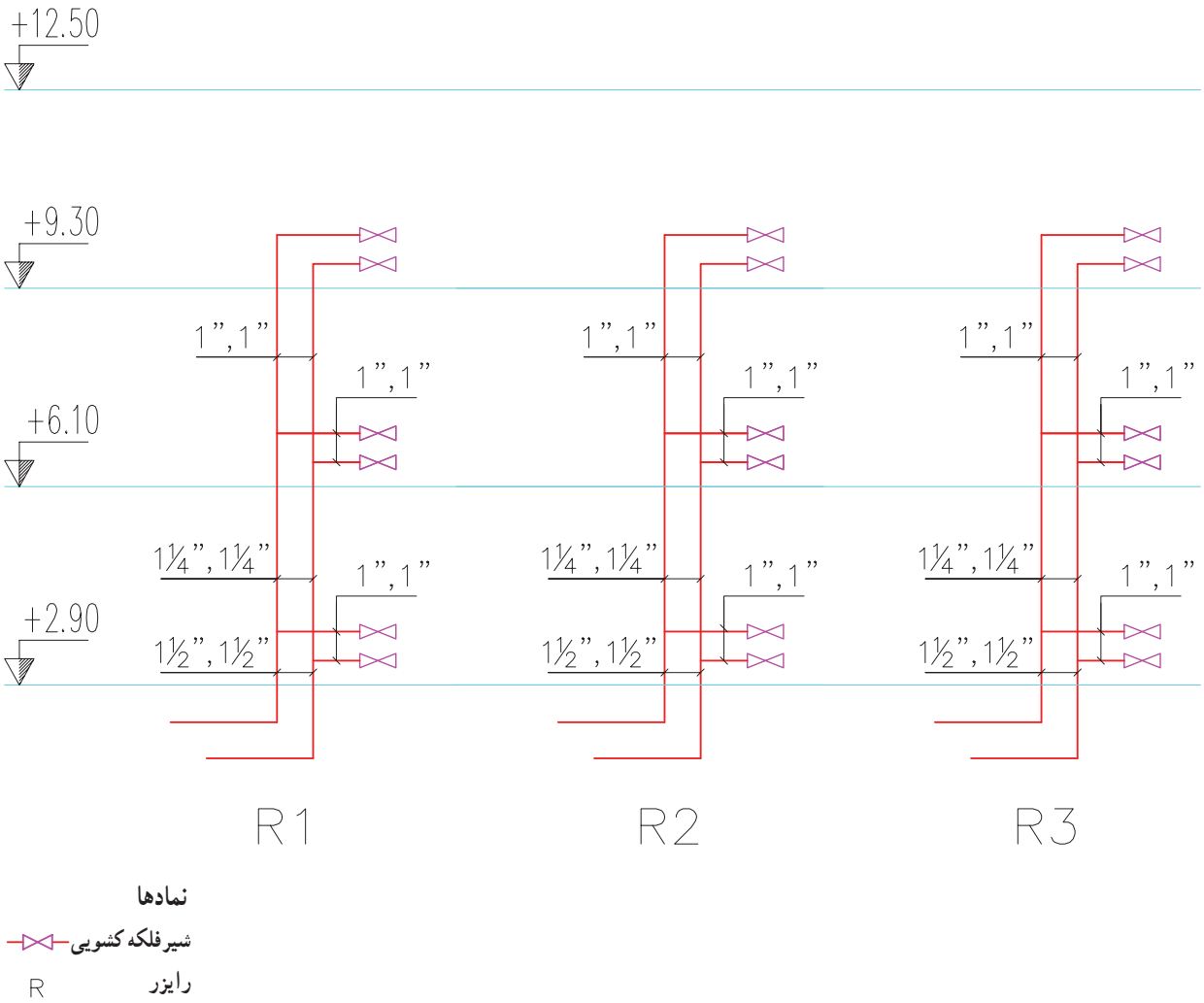

شکل ۱۸ــ۲ــ نقشه رایزر دیاگرام

۴ــ۲ــ لوله‌کشی تأسیسات گرمایی با پکیج دیواری

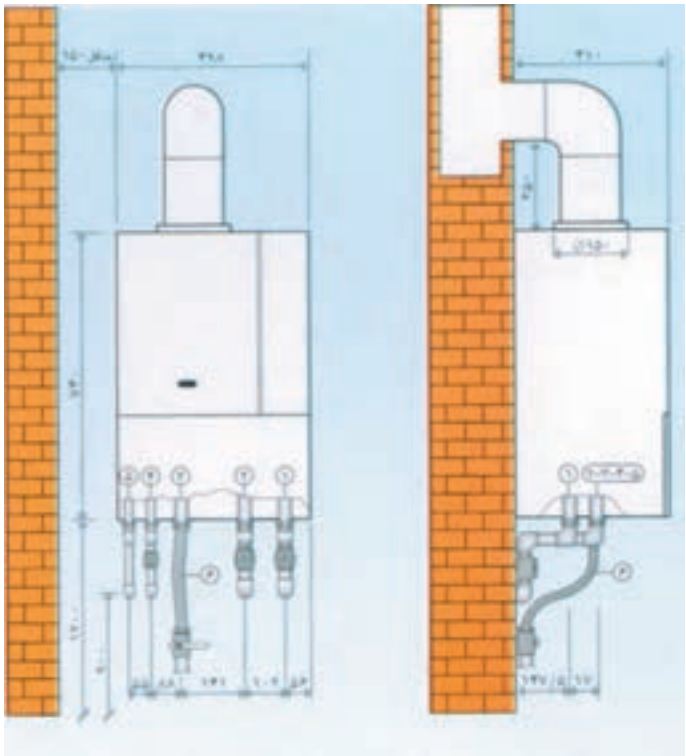

آب گرم بهداشتی و گرمایش برخی از ساختمان‌های مسکونی به‌وسیله پکیج تأمین می‌شود. در این روش در هر واحد یک دستگاه پکیج در محلی مناسب در داخل واحد نصب می‌کنند. معمولاً پکیج را در داخل آشپزخانه در ارتفاع ۱۲۰ سانتی‌متری از کف تمام شده نصب می‌کنند. آب سرد ورودی با یک لوله به محل پکیج آورده می‌شود و یک لوله آب گرم بهداشتی از پکیج به سمت وسایل بهداشتی می‌رود و همچنین دو عدد لوله رفت و برگشت آب را بین رادیاتورها و پکیج سیرکوله می‌کنند یک لوله تأمین گاز نیز برای پکیج کشیده می‌شود لوله‌های آب در ارتفاع ۱۲۰ سانتی‌متری در زیر پکیج قرار می‌گیرند یک دودکش به‌منظور تخلیه گازهای حاصل از احتراق از بالای پکیج مستقیم تا پشت‌بام ادامه می‌یابد (اشکال ۱۹ــ۲، ۲۰ــ۲ و ۲۱ــ۲).

۱ــ رفت شوفاژ
۲ــ برگشت شوفاژ
۳ــ ورودی گاز
۴ــ ورودی آب سرد و پرکن
۵ــ آب گرم مصرفی
۶ــ شیلنگ ورودی گاز

شکل ۱۹ــ۲ــ وضعیت نصب و اتصال شوفاژ دیواری

۱ــ۴ــ۲ــ نقشهٔ نمونه ۵ : شکل ۲۲ــ۲ یک طبقه از یک ساختمان مسکونی می‌باشد که برای تأمین آب گرم بهداشتی و همچنین آب گرم سیستم گرمایش آن از پکیج استفاده شده است.

رادیاتورها در محل‌های مناسب نصب شده سپس با روش مستقیم لوله‌کشی شده و به پکیج وصل شده است.

تمرین : به کمک کامپیوتر موارد زیر را ترسیم نمایید.

ــ ترسیم پلان ساختمان
ــ ترسیم جانمایی رادیاتورها
ــ ترسیم جانمایی پکیج
ــ ترسیم لوله‌کشی رادیاتورها
ــ نوشتن مشخصات رادیاتورها

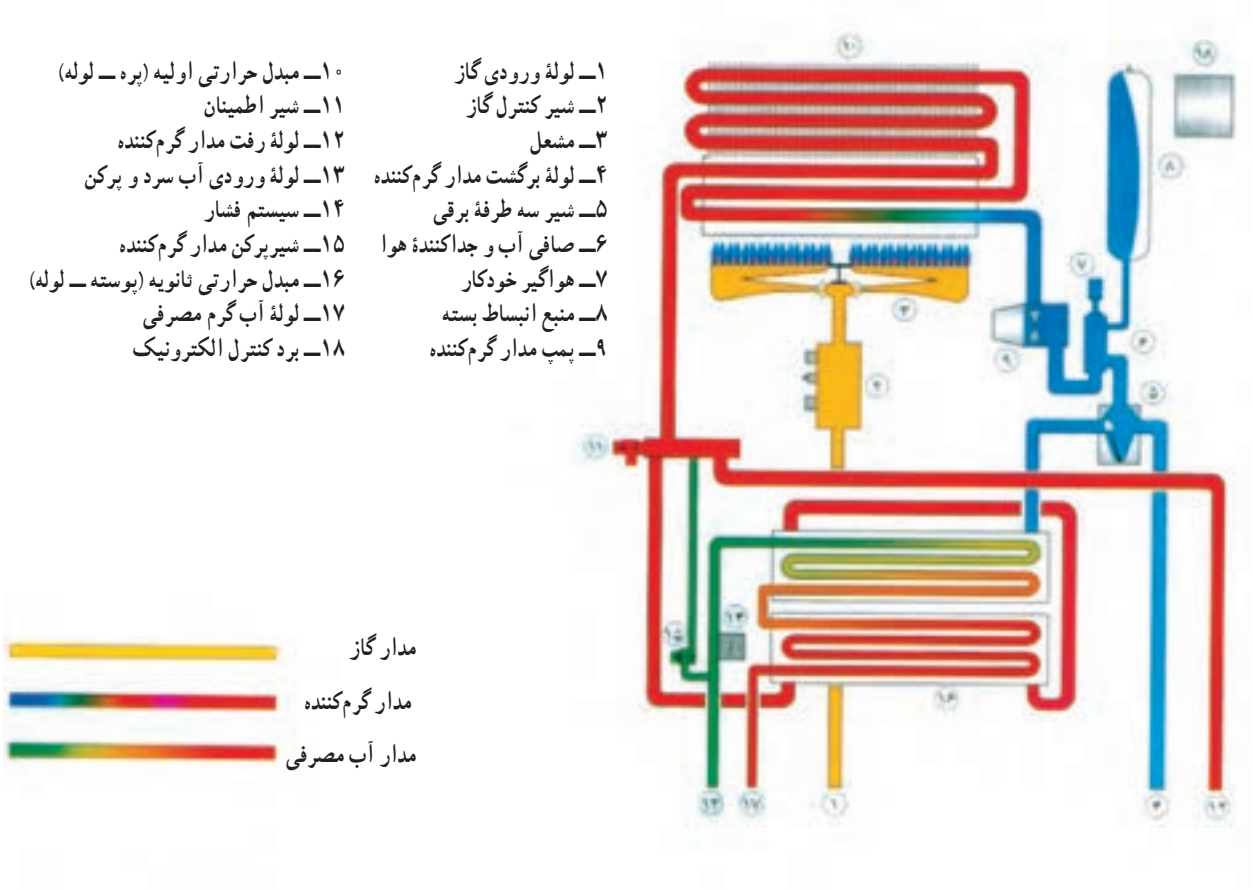

شکل ۲۰ــ۲ــ نمای سادهٔ شوفاژ دیواری با آب گرم فوری

جدول ۲۱ــ۲ــ مشخصات فنی دو مدل از پکیج‌های گازسوز

مدل		۱	۲
مدار گرم‌کننده			
ظرفیت حرارتی ورودی	kcal/h	۲۴۰۰۰	۲۴۰۰۰
ظرفیت حرارتی خروجی	kcal/h	۲۰۰۰۰	۲۰۰۰۰
مصرف گاز طبیعی	m^3/h	۲/۵	۲/۵
حداکثر جریان آب در گردش	lit/h	۹۰۰	۹۰۰
حداکثر ارتفاع پمپ	m.w.c	۶	۶
حداکثر دمای آب	°C	۹۰	۹۰
فشار پرکردن منبع انبساط	kg/cm^2	۰/۵ ــ ۰/۷	۰/۵ ــ ۰/۷
حداکثر حجم آب‌گیری در دمای متوسط ۸۰°C	lit	۱۱۰	۱۱۰
حداکثر فشار کاری	kg/cm^2	۲/۵	۲/۵
قطر لوله‌های آب مدار گرم‌کننده	inch	۱	۱

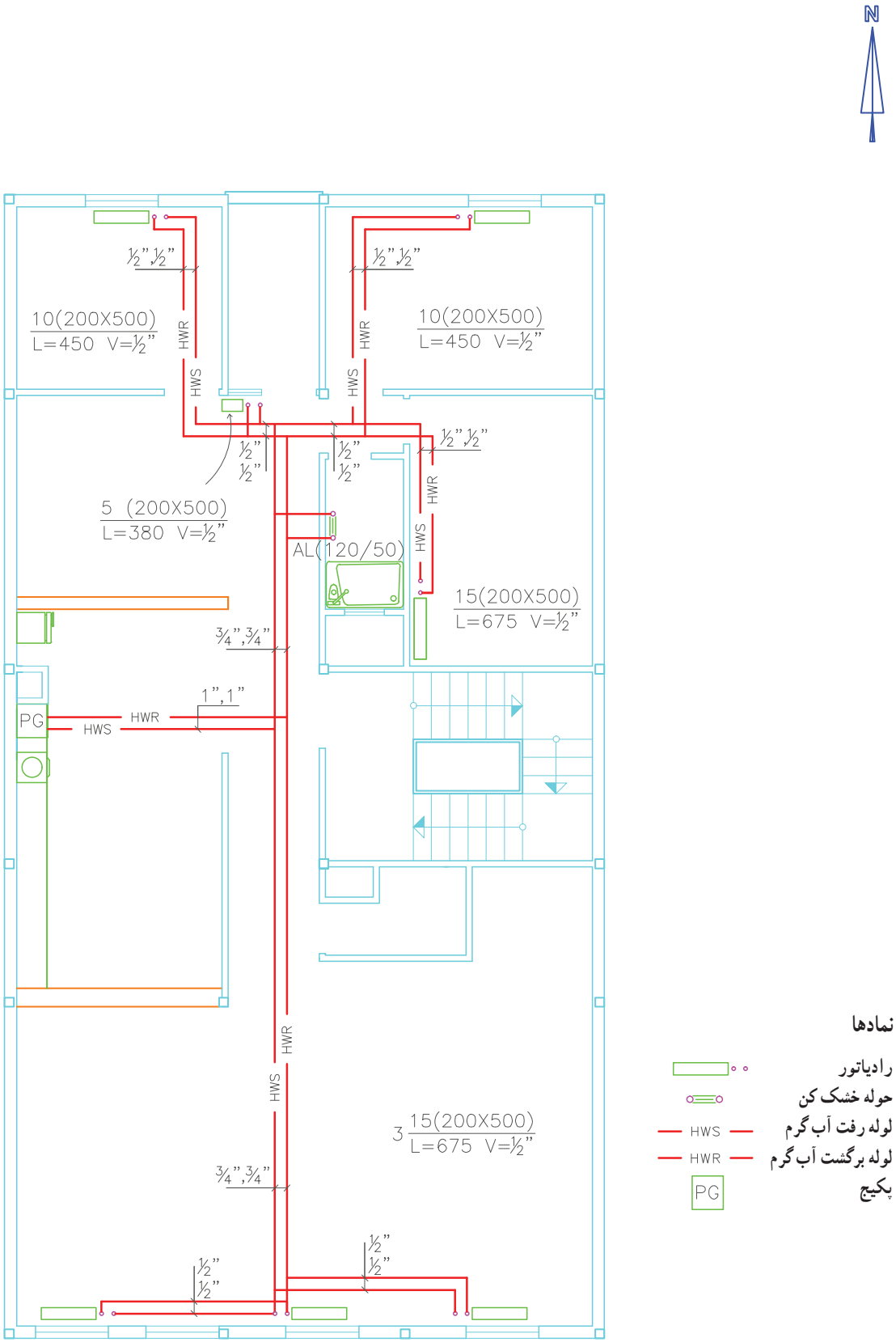

شکل ۲۲ــ۲ــ لوله‌کشی رادیاتورها به‌روش برگشت مستقیم با استفاده از پکیج

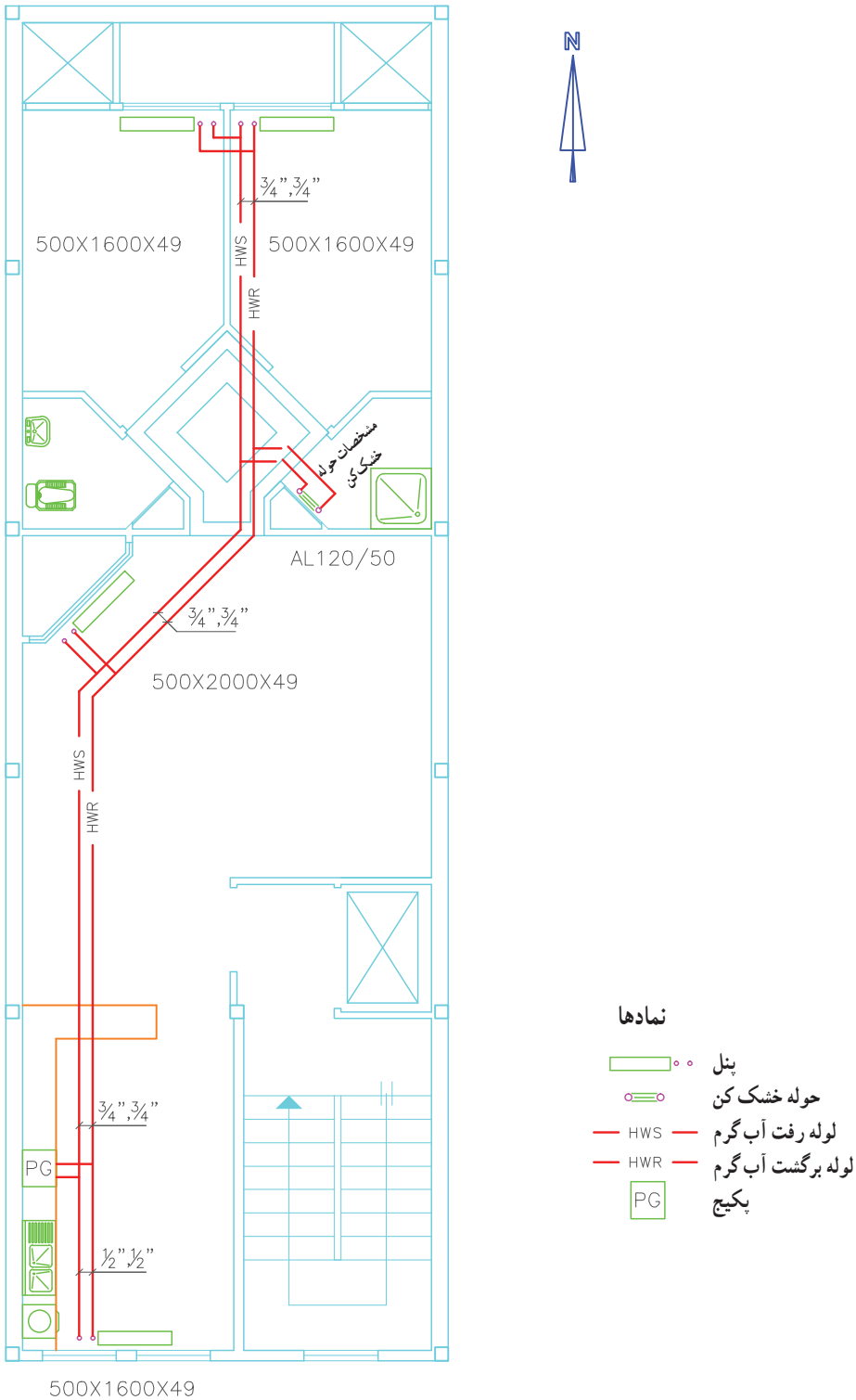

۲ــ۴ــ۲ــ نقشهٔ نمونه ۶ : شکل ۲۳ــ۲ نقشه لوله‌کشی سیستم گرمایی یک طبقه از یک ساختمان مسکونی می‌باشد که برای آب گرم آن از پکیج استفاده شده است. نقشه تأسیسات گرمایی این واحد مسکونی را با استفاده از نرم‌افزار اتوکد ترسیم نمایید.

شکل ۲۳ــ۲ــ لوله‌کشی رادیاتور به روش برگشت مستقیم با استفاده از پکیج

۵ــ۲ــ نقشه‌کشی تأسیسات گرمایی با استفاده از لوله‌های پلیمری

در این روش به دلیل این که فیتینگ لوله‌ها نباید در کف و زیرخاک قرار گیرد در یک محل مناسب در ارتفاع حدود ۶۰ سانتی‌متری یک جعبه توکار نصب می‌کنند که داخل جعبه کلکتورهای رفت و برگشت آب گرم نصب شده است که به اندازه تعداد رادیاتورها انشعاب به همراه شیر قطع و وصل روی کلکتورها ایجاد شده است در هر رادیاتور یک لوله رفت و یک لوله برگشت به‌صورت مستقل و بدون هرگونه فیتینگ در کف تا کلکتور ادامه می‌یابد. کلکتور توسط دو لوله به رایزر سیستم حرارت مرکزی و یا پکیج اتصال پیدا می‌کند.

لوله‌های ۵ لایه پلیمری[1] در قطرهای ۱۶ ، ۲۰، ۲۵ و ۳۲ موجود است که برای لوله‌کشی از کلکتور تا هر رادیاتور از لوله با قطر ۱۶ و از پکیج تا کلکتور از لوله با قطر ۳۲ استفاده می‌شود.

۱ــ۵ــ۲ــ نقشهٔ نمونه ۷ : شکل ۲۴ــ۲ یک طبقه از یک ساختمان مسکونی است که برای گرم کردن آن از پکیج و لوله‌های پنج لایه با استفاده از کلکتور استفاده شده است مطلوب است ترسیم کامل آن با استفاده از کامپیوتر و همچنین نوشتن کلیه مشخصات روی نقشه.

۲ــ۵ــ۲ــ نقشهٔ نمونه ۸ : شکل ۲۵ــ۲ یک طبقه از یک واحد مسکونی بوده که در آن از پکیج و لوله پنج لایه استفاده شده است مطلوب است ترسیم نقشه با کلیه جزئیات آن با استفاده از کامپیوتر.

۱ــ مطابق مبحث چهاردهم مقررات ملی ساختمانی ایران لوله‌های PEX تک‌لایه و لوله PEX – AL – PEX پنج لایه برای لوله‌کشی سیستم گرمایی مجاز می‌باشند.

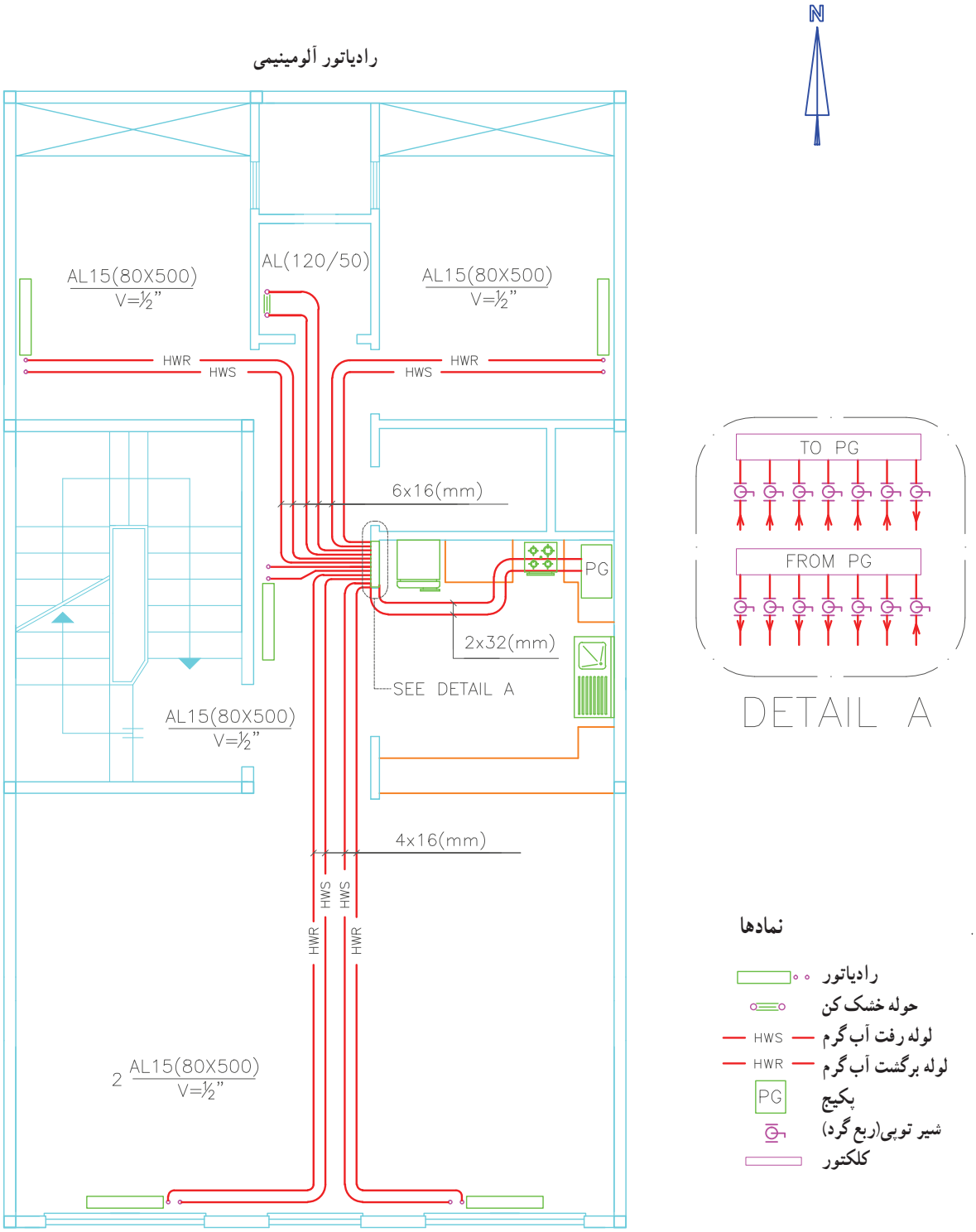

شکل ۲۴ــ۲ــ سیستم گرمایی با پکیج و لوله‌های پلیمری

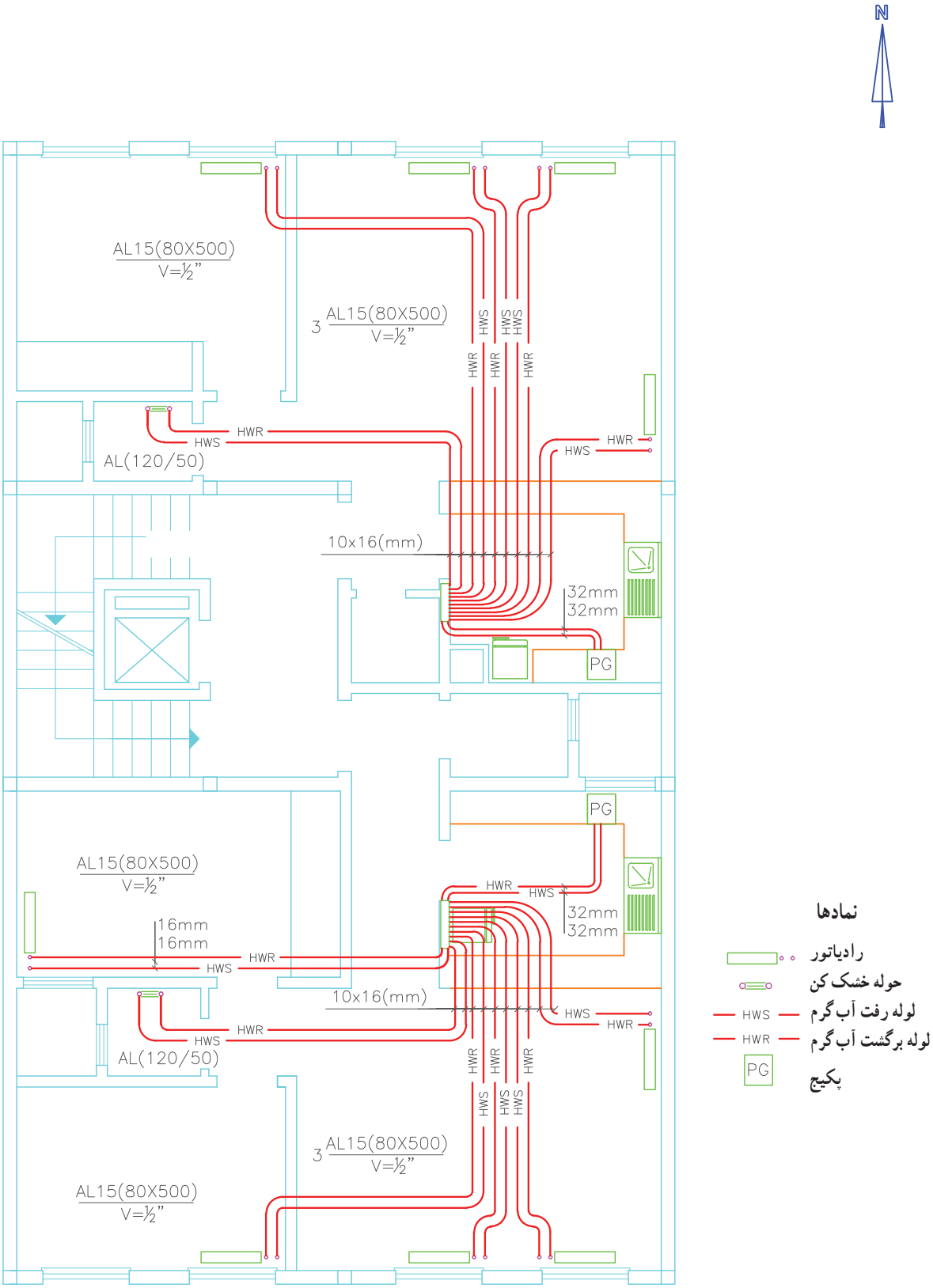

شکل ۲۵ــ۲ــ لوله‌کشی سیستم حرارت مرکزی با لوله‌های پنج لایه با استفاده از پکیج

۶ــ۲ــ نقشه اجزای موتورخانه حرارت مرکزی

برای ترسیم موتورخانه حرارت مرکزی اول کلیهٔ تجهیزات موتورخانه را یکی‌یکی رسم کرده به‌صورت بلوک درآورده آن را نام‌گذاری کرده و در فایلی ذخیره می‌کنیم زمان ترسیم موتورخانه به کمک نرم‌افزار اجزای بلوک شده مورد نیاز را insert block می‌کنیم و در فضای فلودیاگرام آن‌ها را می‌چینیم سپس ارتباط آن‌ها را با خط‌های مناسب رسم می‌کنیم. تجهیزات را به همراه شیرهای مربوطه بلوک می‌کنیم تا در زمان ترسیم موتورخانه زمان کمتری صرف کنیم. توضیح این که بلوک‌های تهیه شده از تجهیزات تأسیساتی در نرم‌افزارهای تأسیساتی موجود است می‌توانیم آن را تهیه نموده و در کامپیوتر خود ذخیره کنیم در مواقع استفاده چنانچه بلوکی در فضای کار نقشه، کوچک یا بزرگ بود می‌توانیم از ابزار Scale استفاده کنیم و آن را متناسب با فضای نقشه بزرگ یا کوچک نماییم.

در شکل‌های ۲۶ــ ۲ تا ۳۶ــ۲ تعدادی از تجهیزات موتورخانه را که به‌صورت بلوک درآمده‌اند معرفی می نماییم.

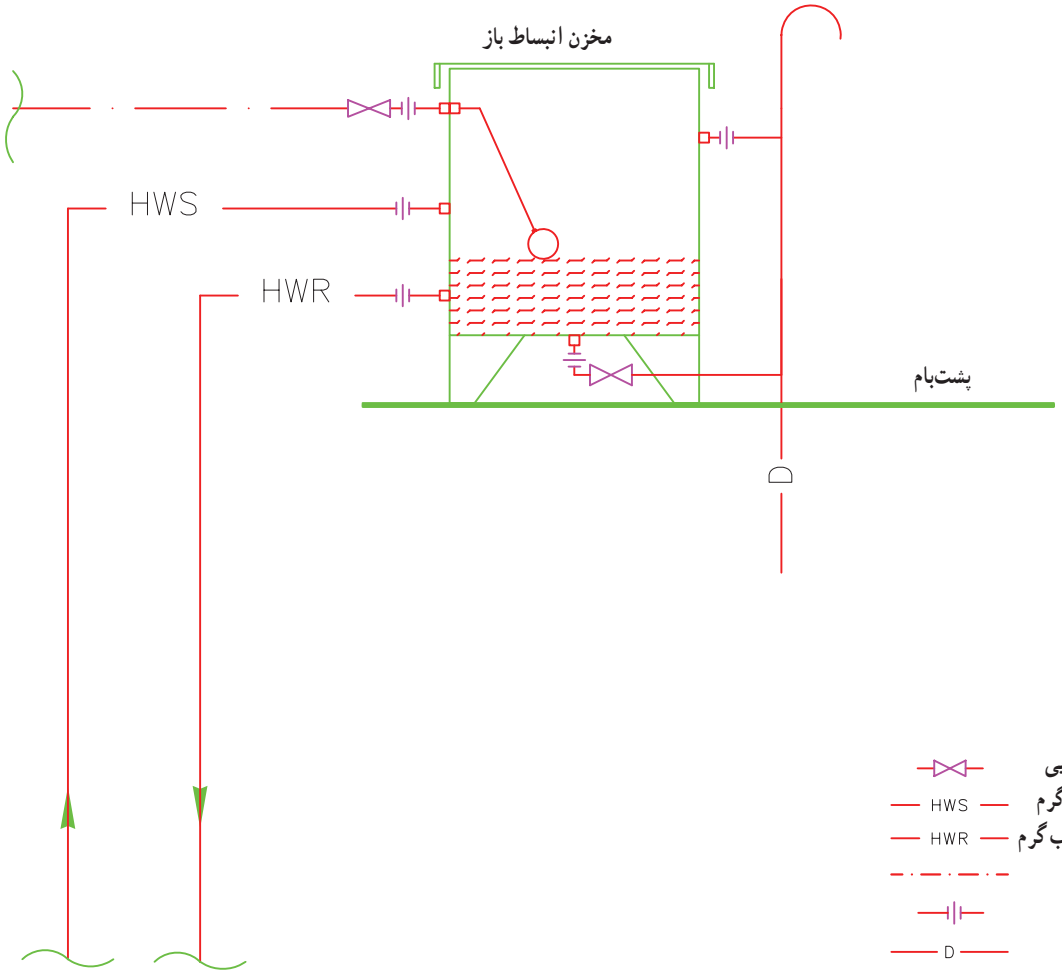

شکل ۲۶ــ۲ــ لوله‌کشی مخزن انبساط باز

تمرین : مخزن انبساط نشان داده شده را ترسیم کرده و آن را در کامپیوتر خود ذخیره کنید.

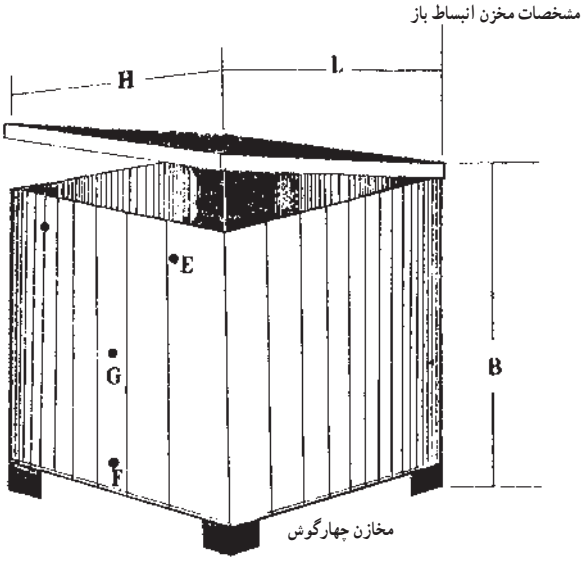

شکل ۲۷ــ۲ــ یک مخزن انبساط باز

جدول ۲۸ــ۲ــ مشخصات مخازن انبساط باز

ظرفیت لیتر	ابعاد مخزن ــ سانتی‌متر		
	L	B	H
۲۰۰	۸۰	۵۰	۵۰
۳۰۰	۸۵	۶۰	۶۰
۴۰۰	۹۰	۷۰	۶۵
۵۰۰	۱۰۰	۶۵	۸۰
۶۰۰	۱۰۰	۷۵	۸۰
۸۰۰	۱۰۰	۸۰	۱۰۰
۱۰۰۰	۱۰۰	۱۰۰	۱۰۰
۱۵۰۰	۱۵۰	۱۰۰	۱۰۰
۲۰۰۰	۲۰۰	۱۰۰	۱۰۰
۲۵۰۰	۲۰۰	۱۲۵	۱۰۰
۳۰۰۰	۲۰۰	۱۲۵	۱۲۰
۴۰۰۰	۲۵۰	۱۲۵	۱۳۰
۵۰۰۰	۲۷۰	۱۵۰	۱۲۵

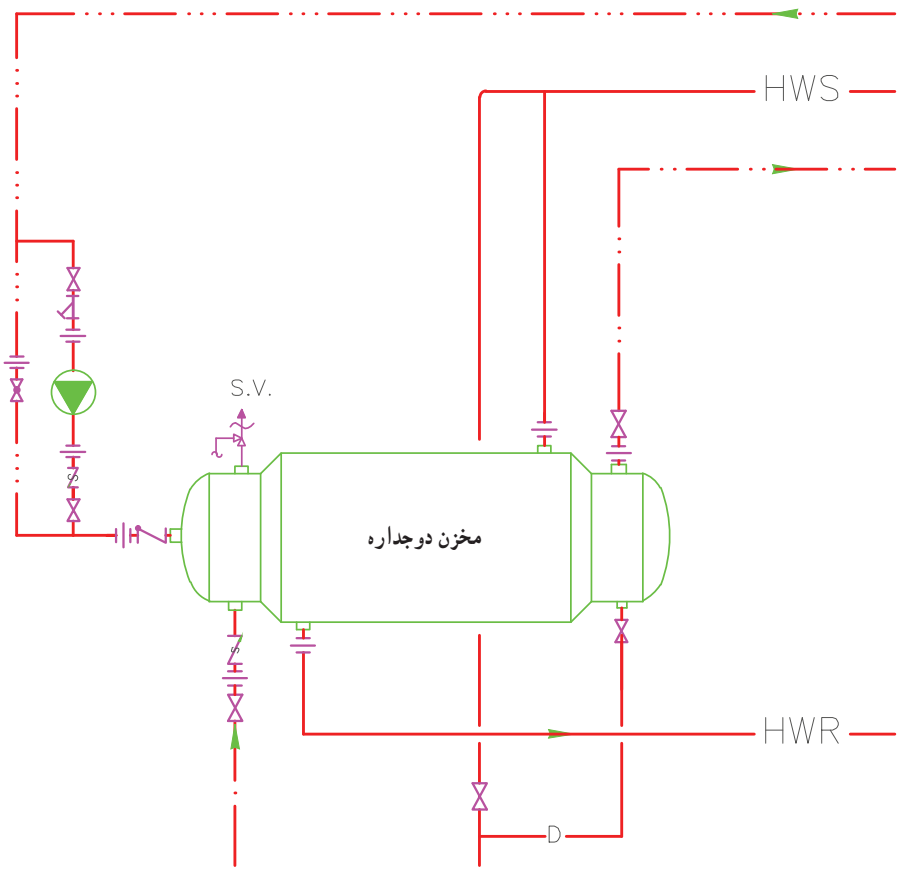

در شکل ۲۹ـ۲ و ۳۰ـ۲ مخزن دوجداره آب گرم مصرفی نشان داده شده است.

تمرین : مخزن دوجداره شکل ۲۹ـ۲ را ترسیم کرده در کامپیوتر خود ذخیره کنید.

نمادها

- شیر اطمینان
- پمپ خطی
- شیر یک طرفه
- شیرفلکه کف فلزی
- شیرفلکه کشویی
- لوله تخلیه (D)
- شیر یک‌طرفه فنری (S)
- آب شهر
- لوله آب گرم مصرفی
- لوله برگشت آب گرم مصرفی
- لوله رفت آب گرم (HWS)
- لوله برگشت آب گرم (HWR)
- مهره ماسوره

شکل ۲۹ـ۲ـ لوله‌کشی مخزن دوجداره

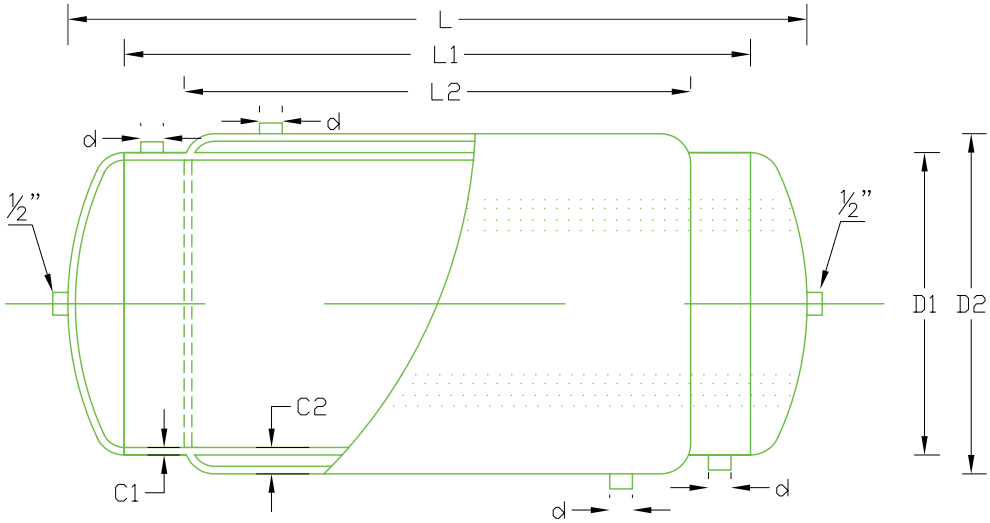

شکل ۳۰ــ۲ــ مخزن آب گرم دوجداره

جدول ۳۱ــ۲ــ مشخصات مخزن دوجداره

ردیف	ظرفیت	ابعاد مخزن				
	لیتر	L (mm)	L۱ (mm)	L۲ (mm)	D۱ (mm)	D۲ (mm)
۱	۲۰۰	۱۱۰۰	۱۰۰۰	۸۰۰	۵۰۰	۵۶۰
۲	۳۰۰	۱۶۰۰	۱۵۰۰	۱۲۵۰	۵۰۰	۵۶۰
۳	۴۰۰	۱۷۲۰	۱۶۰۰	۱۳۲۰	۵۶۰	۶۴۰
۴	۵۰۰	۲۱۴۰	۱۵۰۰	۱۷۲۰	۶۳۵	۷۰۰
۵	۶۰۰	۱۹۵۰	۱۸۰۰	۱۵۲۰	۶۴۰	۷۱۰
۶	۷۰۰	۲۳۶۰	۲۲۰۰	۱۹۲۰	۶۴۰	۷۱۰
۷	۸۰۰	۲۷۶۰	۲۰۰۰	۱۶۰۰	۷۱۰	۷۸۰
۸	۹۰۰	۲۴۲۰	۲۲۵۰	۱۸۵۰	۷۱۰	۷۸۰
۹	۱۰۰۰	۲۴۷۰	۲۳۰۰	۱۹۰۰	۷۴۰	۸۲۰
۱۰	۱۵۰۰	۲۶۸۰	۲۵۰۰	۲۰۰۰	۸۷۰	۹۵۵۰
۱۱	۲۰۰۰	۲۹۸۰	۲۷۸۰	۲۲۸۰	۹۵۵	۱۰۴۰

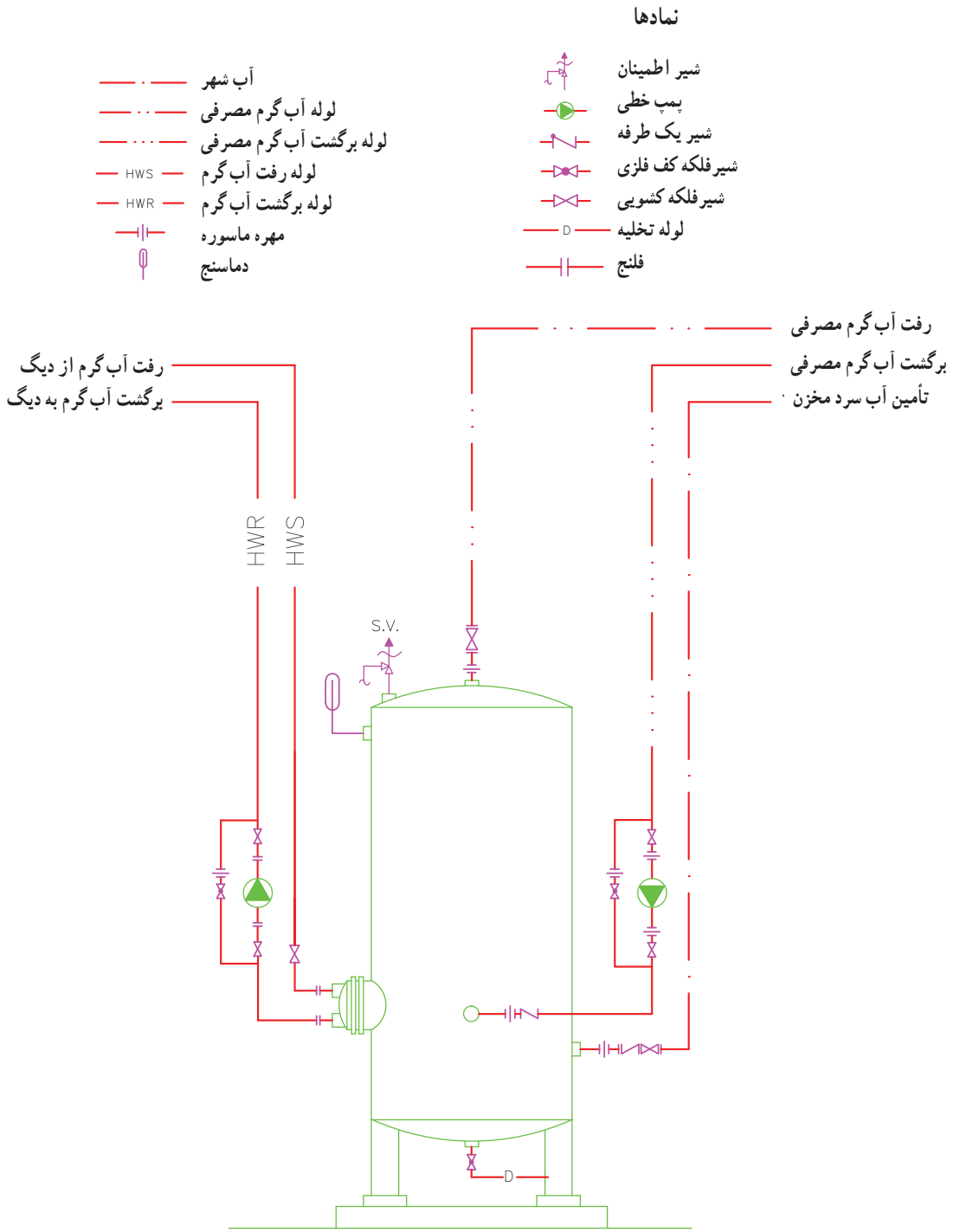

مخزن کویلی در شکل ۳۲ـ۲ نشان داده شده است.

تمرین : مخزن کویلی شکل ۳۲ـ۲ را ترسیم کرده و در کامپیوتر خود ذخیره کنید.

شکل ۳۲ـ۲ـ مخزن آب گرم کویلی

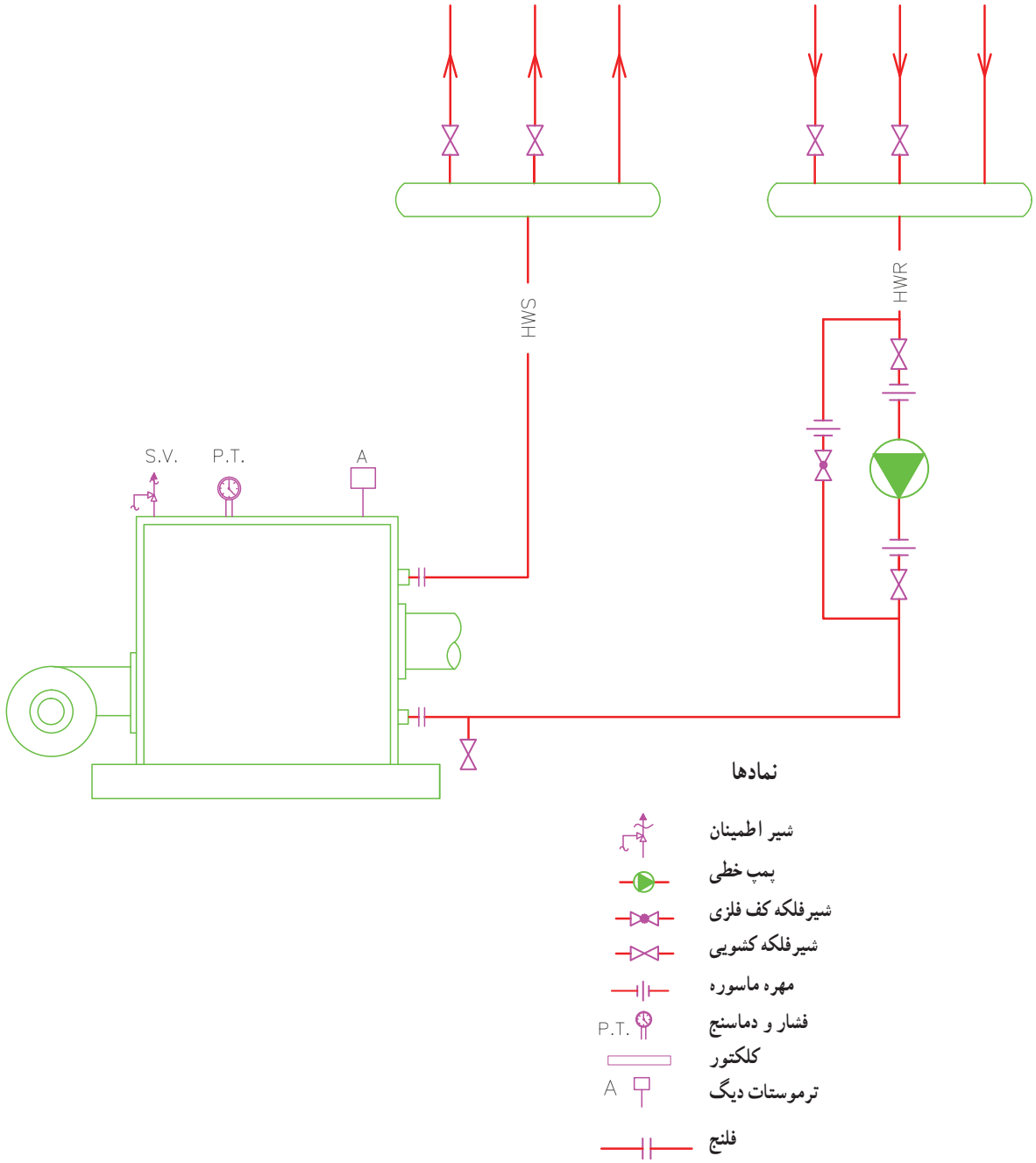

دیگ آب گرم به همراه کلکتورهای رفت و برگشت در شکل ۳۳ـ۲ نشان داده شده است.

تمرین : دیگ شکل ۳۳ـ۲ را به همراه کلکتورهای رفت و برگشت رسم کرده و آن را در کامپیوتر ذخیره نمایید. توضیح این که در این نقشه پمپ روی برگشت قراردارد.

شکل ۳۳ـ۲ـ لوله‌کشی دیگ حرارت مرکزی (پمپ روی خط برگشت)

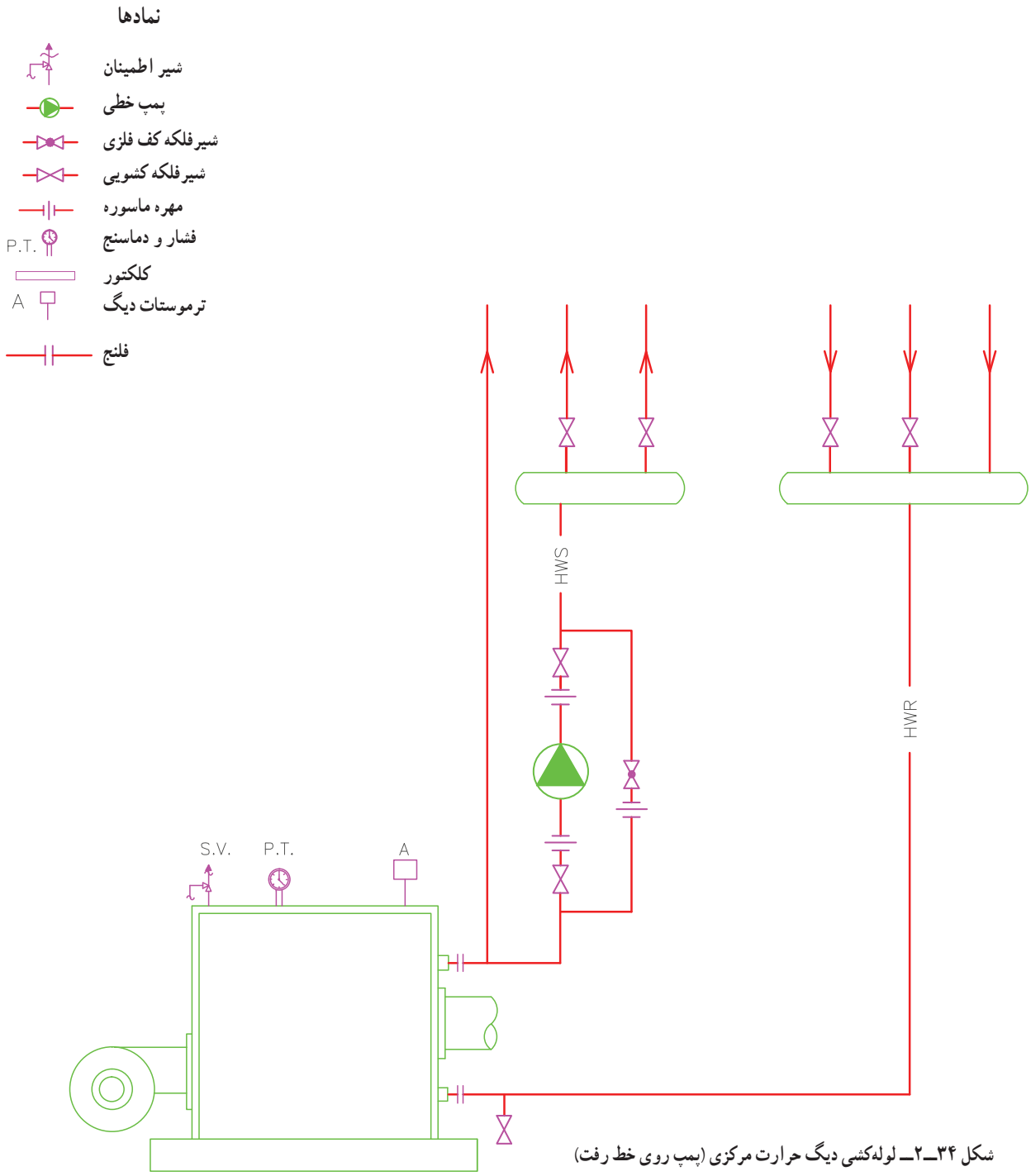

دیگ آب گرم به همراه کلکتورهای رفت و برگشت در شکل ۳۴ـ۲ نشان داده شده است.

تمرین : دیگ شکل ۳۴ـ۲ را به همراه کلکتورهای رفت و برگشت رسم کرده و در کامپیوتر خود ذخیره کنید. توضیح این که در این نقشه پمپ روی لولهٔ رفت قرار دارد.

شکل ۳۴ـ۲ـ لوله‌کشی دیگ حرارت مرکزی (پمپ روی خط رفت)

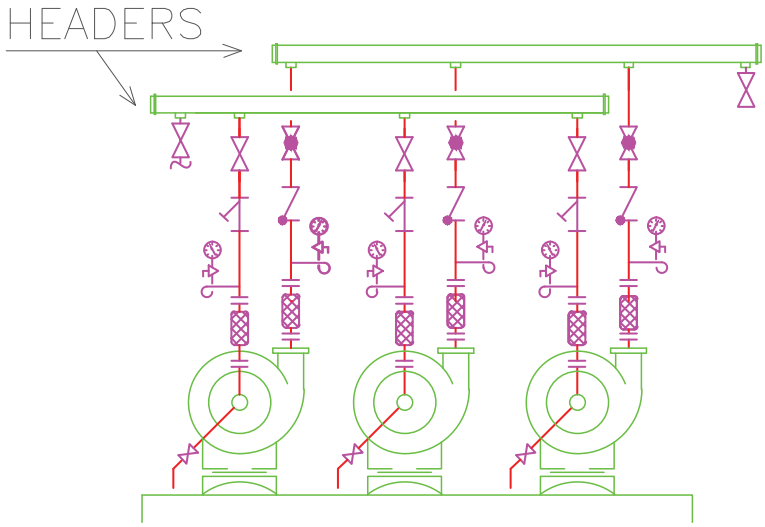

در شکل ۳۵ـ۲ پمپ‌های زمینی به همراه تجهیزات مربوطه وکلکتور نشان داده شده است. قسمت‌های مختلف آن را بررسی کرده و مسیرهای عبور آب را مشخص کنید.

نمادها

- شیرفلکه کف فلزی
- شیرفلکه کشویی
- مهره ماسوره
- فلنج
- فشارسنج
- کلکتور
- سه راهی صافی
- لرزه گیر
- شیر یک طرفه

شکل ۳۵ـ۲ـ نصب و لوله‌کشی سه دستگاه پمپ زمینی به صورت موازی

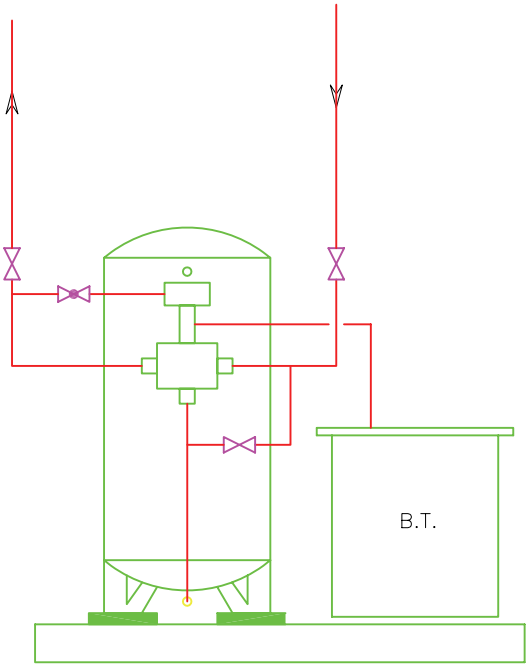

در شکل ۳۶ـ۲ دو دستگاه سختی‌گیر به همراه تانک نمک و اتصالات جهت آشنایی و نقشه‌خوانی آمده است. مسیرهای عبور آب را پی‌گیری نمایید.

نمادها

- شیرفلکه کشویی
- شیرفلکه کف فلزی

شکل ۳۶ـ۲ـ سختی‌گیر به همراه تانک نمک

۷ــ۲ــ ترسیم نقشه موتورخانه

الف) ترسیم لوله کشی ارتباطی موتورخانه (فلودیاگرام) : در این حالت در پایین صفحه خطی رسم کرده که نماد کف موتورخانه می‌باشد و تجهیزاتی را که روی فونداسیون و کف قرار می‌گیرند روی آن خط رسم می‌کنند و در قسمت فوقانی کاغذ خطی به موازات خط کف رسم می‌کنند که نماد پشت بام می‌باشد وسایلی مانند مخزن انبساط که در پشت بام نصب می‌شود را روی آن خط رسم می‌کنند و ارتباط بین آن‌ها را با خطوط رسم می‌کنند.

ب) پلان جانمایی موتورخانه : در این حالت پلان جانمایی موتورخانه را با نصب تجهیزات مربوطه رسم می‌کنند. هدف از ترسیم پلان جانمایی موتورخانه بیشتر مشخص شدن محل واقعی نصب تجهیزات برای تهیه فونداسیون و در نهایت نصب تجهیزات می‌باشد.

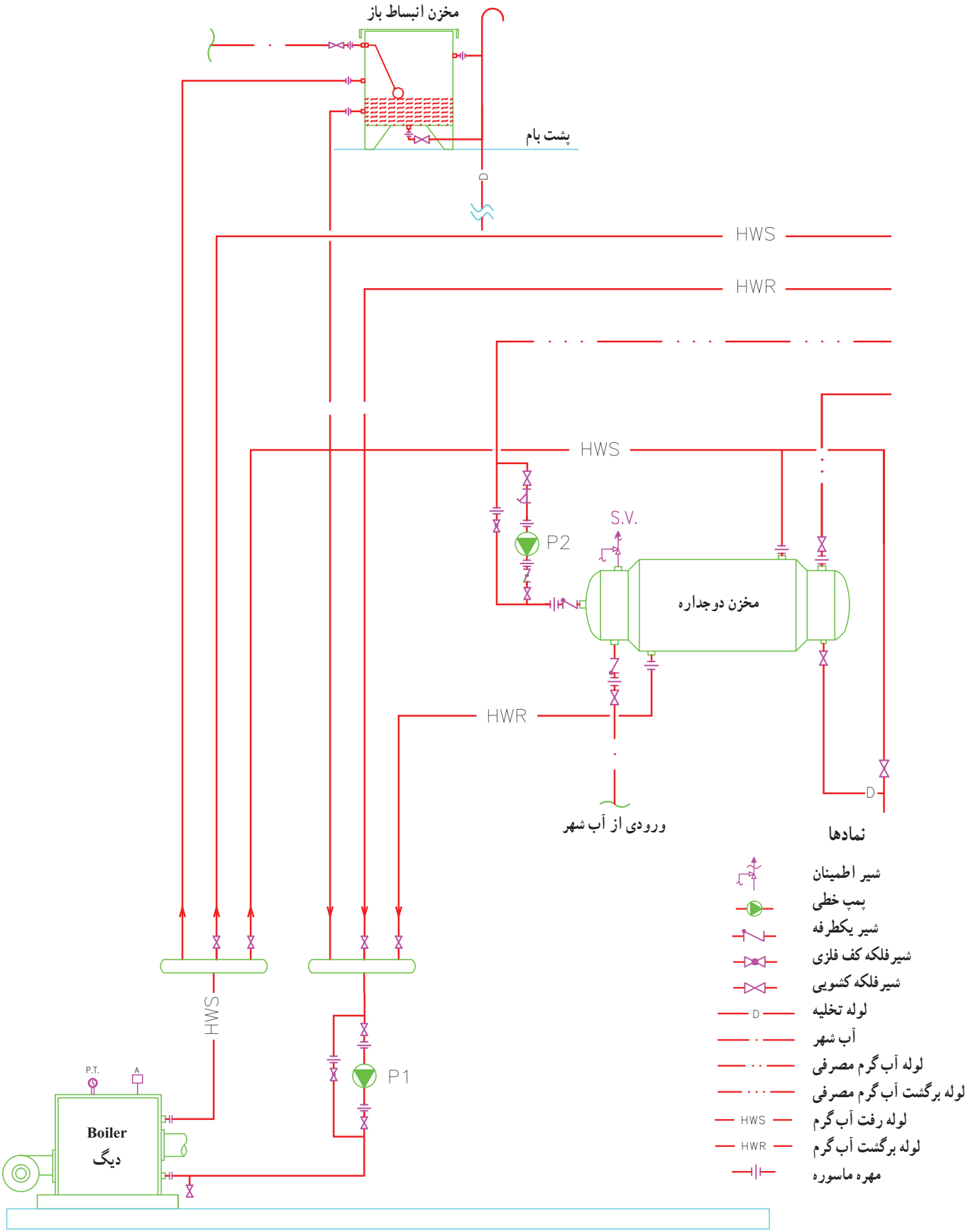

۱ــ۷ــ۲ــ نقشه‌خوانی و نقشه‌کشی موتورخانه نمونه۱ : شکل ۳۷ــ۲ فلودیاگرام یک موتورخانه را نشان می‌دهد. یک دستگاه دیگ آب گرم، مخزن دوجداره و مخزن انبساط باز به همراه کلکتورهای رفت و برگشت و پمپ سیرکولاسیون آب گرم و همچنین پمپ سیرکولاسیون آب گرم مصرفی تجهیزات این موتورخانه را تشکیل می‌دهند. آب شهر از طریق مخزن انبساط لوله‌های سیستم را پرمی‌کند. آب گرم از طریق دیگ وارد کلکتور رفت شده از آن‌جا یک لوله بدون واسطه به مخزن انبساط وصل می‌شود از کلکتور رفت دو لولهٔ دیگر بعد از شیرفلکه، یکی آب گرم مخزن دوجداره و دیگری آب گرم رادیاتورها را حمل می‌کند برگشت آب گرم از مخزن انبساط بدون واسطه و برگشت آب گرم از مخزن دوجداره و رادیاتورها با واسطه شیرفلکه به کلکتور برگشت متصل می‌گردند. پمپ سیرکوله آب گرم در مسیر برگشت قرار دارد و آب گرم را از کلکتور برگشت مکش کرده و به داخل دیگ می‌فرستد. آب‌سرد نیز از پایین وارد جدار داخلی مخزن دوجداره شده پس از گرم شدن از طرف دیگر مخزن برای مصرف خارج می‌شود. یک پمپ نیز آب گرم مصرفی را بین مصرف‌کننده و مخزن دوجداره به گردش در می‌آورد تا هر لحظه مصرف‌کننده به آب گرم مصرفی دسترسی داشته باشد.

تمرین : مطلوب است رسم فلودیاگرام این موتورخانه با استفاده از کامپیوتر، از بلوک تجهیزاتی که قبلاً رسم کرده و ذخیره کرده‌اید استفاده نمایید.

شکل ۳۷ــ۲ــ فلودیاگرام موتورخانه

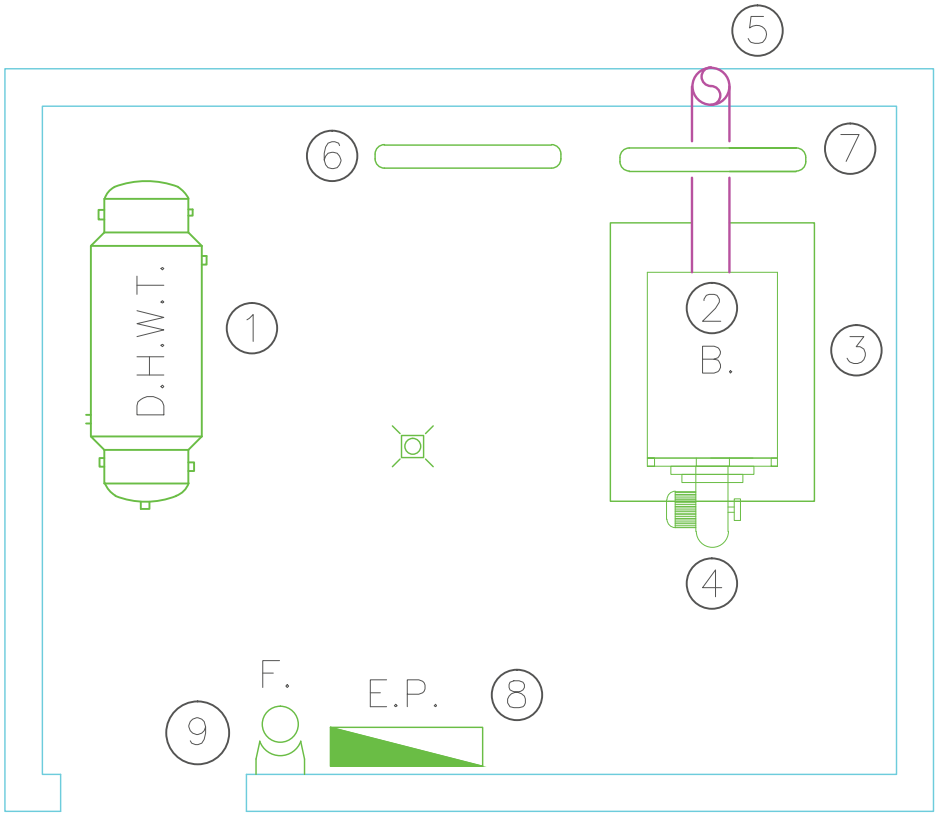

پلان جانمایی دستگاه‌های موتورخانه : در شکل ۳۸ـ۲ نقشه پلان استقرار دستگاه‌های موتورخانه رسم شده است. در اینجا محل نصب دیگ، مخزن دوجداره و کلکتورها مشخص شده است. در شکل ۳۷ـ۲ فلودیاگرام این موتورخانه ترسیم شده است.

راهنمای نقشه

۱ــ مخزن دوجداره
۲ــ دیگ
۳ــ فونداسیون
۴ــ مشعل
۵ــ دودکش
۶ــ کلکتور برگشت
۷ــ کلکتور رفت
۸ــ تابلو برق
۹ــ کپسول آتش‌نشانی

شکل ۳۸ـ۲ــ پلان جانمایی دستگاه‌های موتورخانه

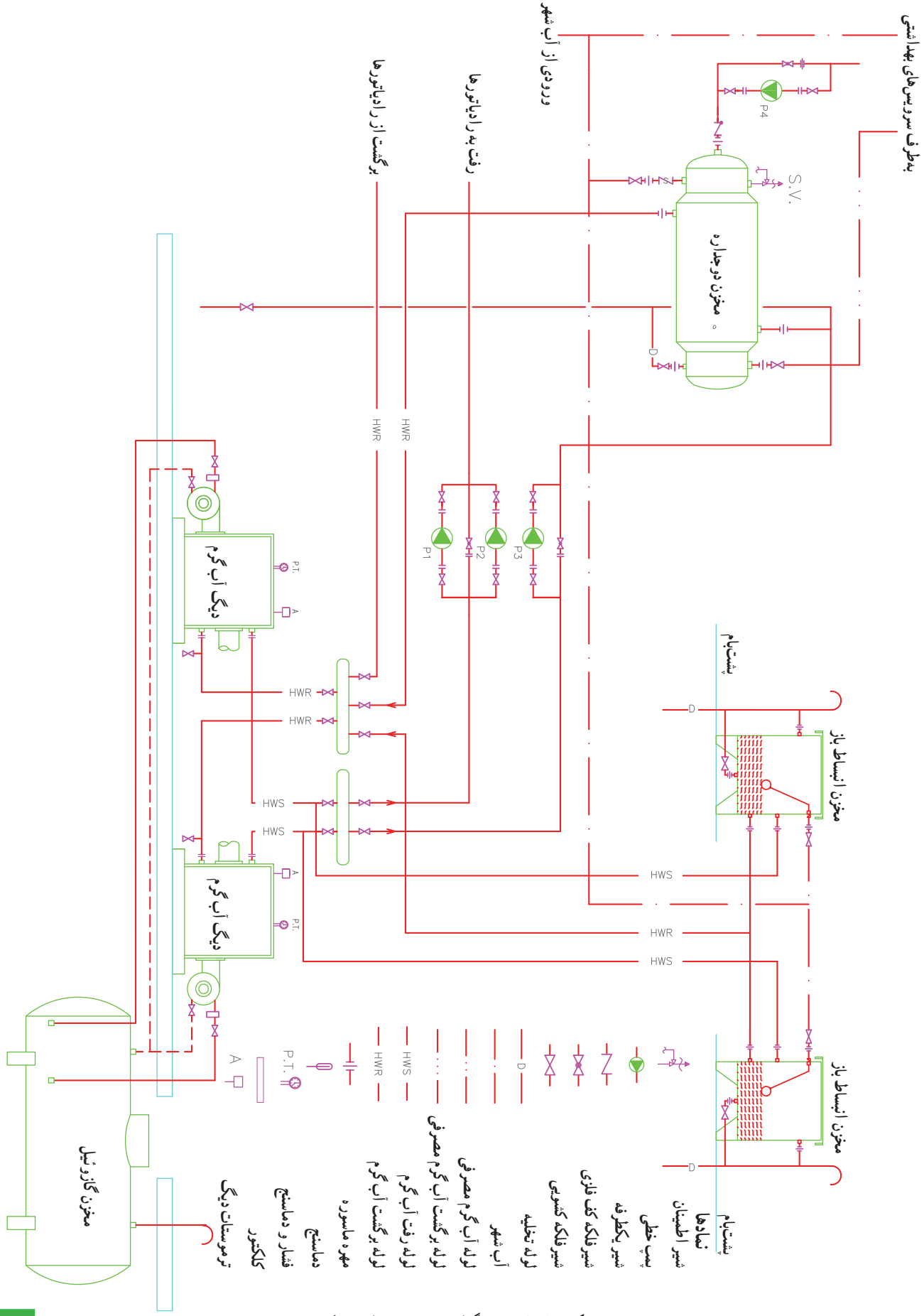

۲ــ۷ــ۲ــ نقشه‌خوانی و نقشه‌کشی موتورخانه نمونه ۲ : شکل ۳۹ـ۲ فلودیاگرام یک موتورخانه را نشان می‌دهد. در این نقشه یک دیگ دیگر به سیستم اضافه شده تا ظرفیت آب گرم را افزایش دهد. از سه دستگاه پمپ سیرکولاتور هوایی برای سیرکوله آب گرم استفاده شده که دو دستگاه آن برای تأمین آب گرم رادیاتورها که همیشه یکی از این دو دستگاه کار می‌کند و دیگری رزرو می‌باشد. همچنین یک دستگاه پمپ هوایی دیگر برای تأمین آب گرم بین دیگ و مخزن دوجداره می‌باشد. حسن این سیستم در این است که در تابستان که آب رادیاتورها بسته است فقط پمپ مخزن دوجداره کار می‌کند با این کار هم صرفه‌جویی انرژی داریم هم این که پمپ‌های دیگر عمرشان طولانی می‌شود. در ضمن پمپ سیرکولاتور آب گرم برگشتی به دوجداره علاوه بر این پمپ‌ها در مدار وجود دارد. هرکدام از دیگ‌ها مخزن انبساط مربوط به خودش را دارد. در این سیستم پمپ‌ها در مسیر رفت آب گرم قرار دارند.

تمرین : مطلوب است ترسیم موتورخانه نشان داده شده شکل ۳۹ـ۲ به‌صورت فلودیاگرام و درج کلیه مشخصات لازم روی خطوط لوله‌ها همچنین جهت جریان آب را در داخل لوله‌ها با فلش مشخص کنید.

شکل ۳۹ــ۲ــ فلودیاگرام موتورخانه حرارت مرکزی

۳ــ۷ــ۲ــ نقشه‌خوانی و نقشه‌کشی موتورخانه نمونه ۳ :

شکل ۴۰ــ۲ فلودیاگرام موتورخانه‌ای را نشان می‌دهد که از دو دستگاه دیگ آب گرم سه دستگاه پمپ زمینی، دو دستگاه مخزن کویلی آب گرم، یک دستگاه سختی‌گیر با تانک نمک و دو دستگاه مخزن انبساط باز تشکیل شده است. یکی از پمپ‌های زمینی به‌صورت رزرو عمل می‌کند.

از یک دستگاه پمپ خطی برای سیر کوله آب گرم مصرفی استفاده شده است.

آبی که به مخزن‌های انبساط رفته از سختی‌گیر عبور کرده است. شکل ۴۱ــ۲ پلان جانمایی این موتورخانه را نشان می‌دهد.

تمرین : مطلوب است به کمک کامپیوتر

ــ رسم فلودیاگرام موتورخانه شکل ۴۰ــ۲ به همراه نصب تجهیزات

ــ نوشتن قطر لوله‌ها و سایر مشخصات روی نقشه

ــ مشخص کردن مسیر آب لوله‌ها به‌وسیله فلش

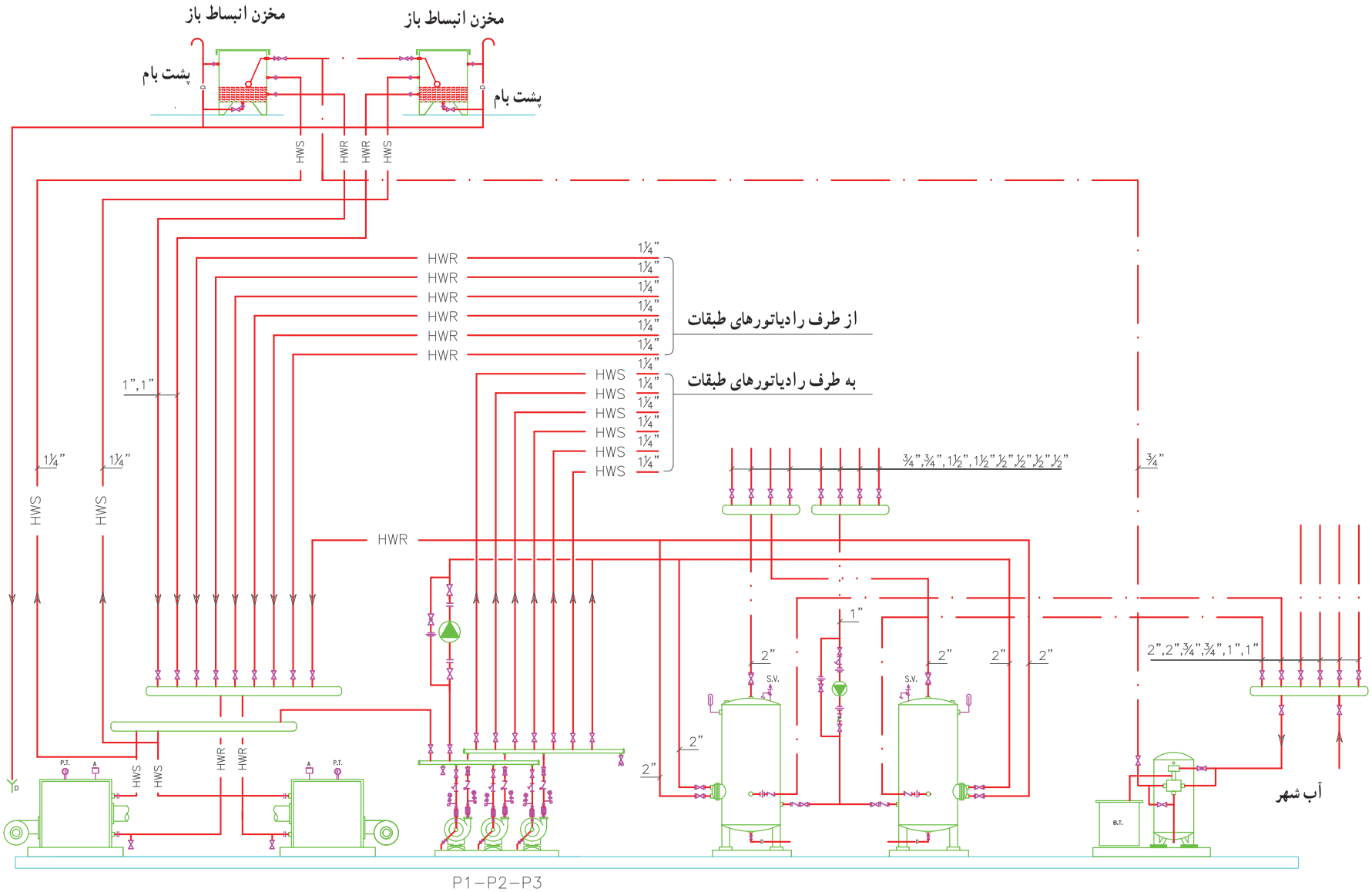

شکل ۴۰ــ۲ــ فلودیاگرام موتورخانه

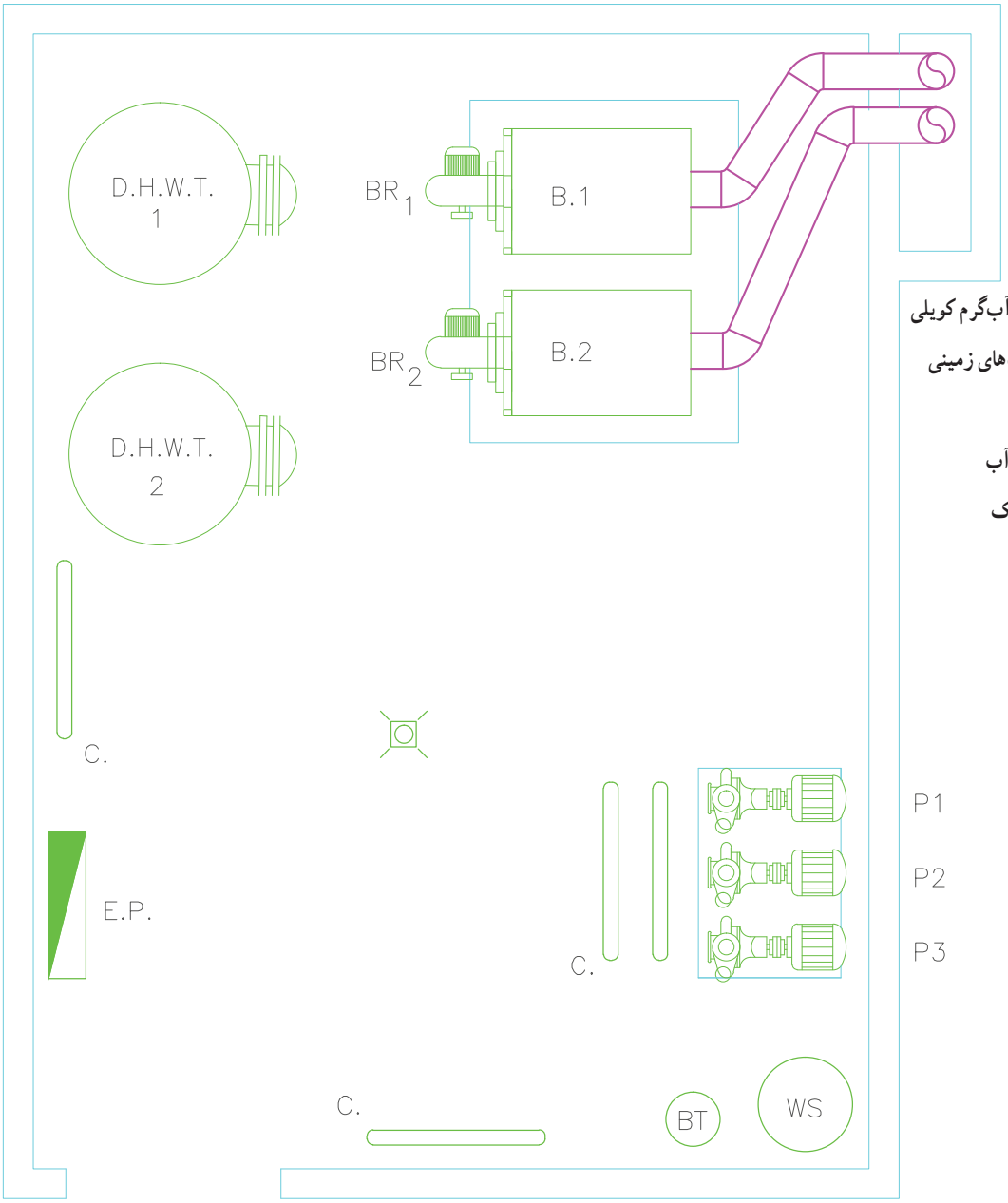

راهنمای نقشه

B ــ دیگ

BR ــ مشعل

DHWT ــ مخزن آب‌گرم کویلی

P_1 و P_2 و P_3 : پمپ‌های زمینی

E.P ــ تابلو برق

W.S ــ سختی‌گیر آب

BT ــ مخزن آب‌نمک

C ــ کلکتور

شکل ۴۱ــ۲ــ پلان جانمایی دستگاه‌های مربوط به فلودیاگرام ۴۰ــ۲

۸ــ۲ــ مدار برقی موتورخانه

در موتورخانه‌ها یک عدد تابلوی برق برای تأمین برق دستگاه‌های موجود در موتورخانه نصب می‌کنند. در موتورخانه‌های کوچک معمولاً یک عدد جعبه مینیاتور به صورت روکار یا توکار نصب می‌کنند و از تابلو به سمت دستگاه‌ها کابل‌کشی می‌کنند. در مورتورخانه‌های بزرگ معمولاً تابلو برق بزرگتر می‌شود که یا به صورت روی‌کار و یا به‌صورت ایستاده در موتورخانه نصب می‌شود از تابلو تا دستگاه‌ها را سینی‌کشی یا لوله‌کشی می‌کنند تا کابل‌ها را روی سینی یا داخل لوله به دستگاه‌ها برسانند. بعضی جاها کابل را با بست روی دیوار نصب می‌کنند.

۱ــ۸ــ۲ــ مداربرقی موتورخانه نمونه۱ :شکل ۴۲ــ۲ مدار برقی مربوط به موتورخانه شکل ۳۷ــ۲ را نشان می‌دهد که یک تابلو فلزی روکار می‌باشد که در داخل آن یک عدد کلید اتوماتیک ۳۲A قرار دارد که با این کلید درصورت نیاز می‌توان برق تابلو را قطع و یا وصل نمود. همچنین درصورت اتصال کوتاه این کلید به صورت اتوماتیک نیز برق تابلو را قطع می‌کند پنج عدد مینیاتور تکفاز ۱۶A نیز در داخل تابلو تعبیه شده است که یکی از آن‌ها برق مشعل دیگ را تأمین می‌کند و دوتای آن‌ها برق پمپ‌های سیرکولاتور آب گرم دیگ و آب گرم مصرفی را تأمین می‌کنند همچنین دو عدد مینیاتور به صورت رزرو در تابلو تعبیه شده است. تابلو مجهز به ترمینال ارت و نول نیز می‌باشد و یک لامپ سیگنال نیز وجود برق در تابلو را خبر می‌دهد.

تمرین : مطلوب است ترسیم مدار الکتریکی تابلوی فوق با استفاده از نرم‌افزار اتوکد

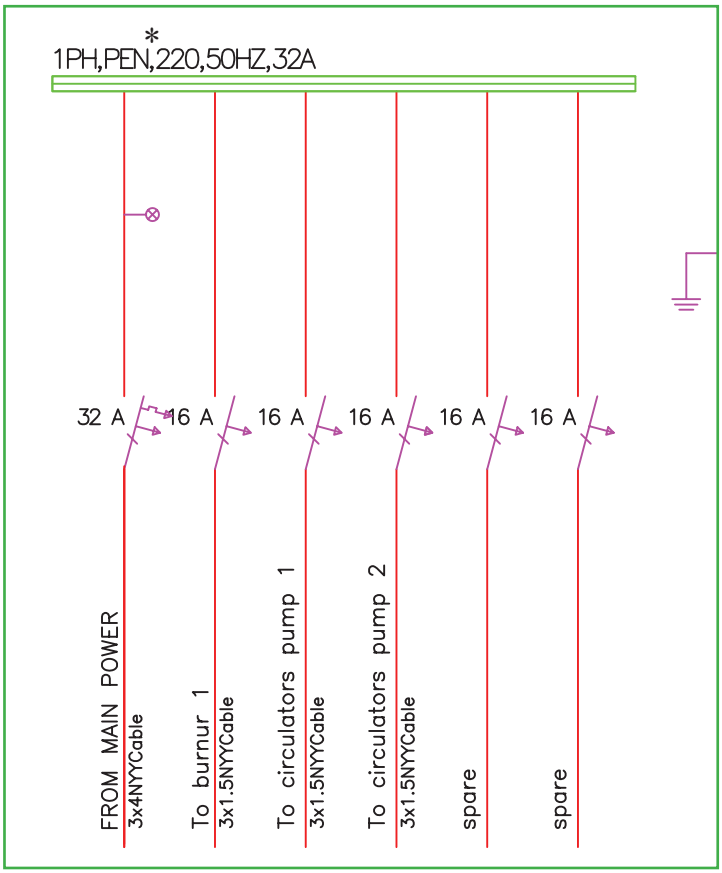

نمادها

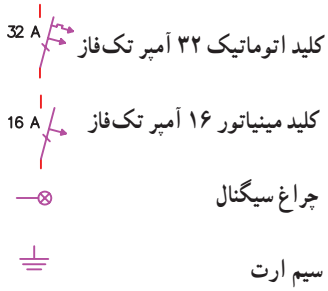

شکل ۴۲ــ۲ــ مدار برقی موتورخانه شکل ۳۷ــ۲

* Phase–Earth–Nole

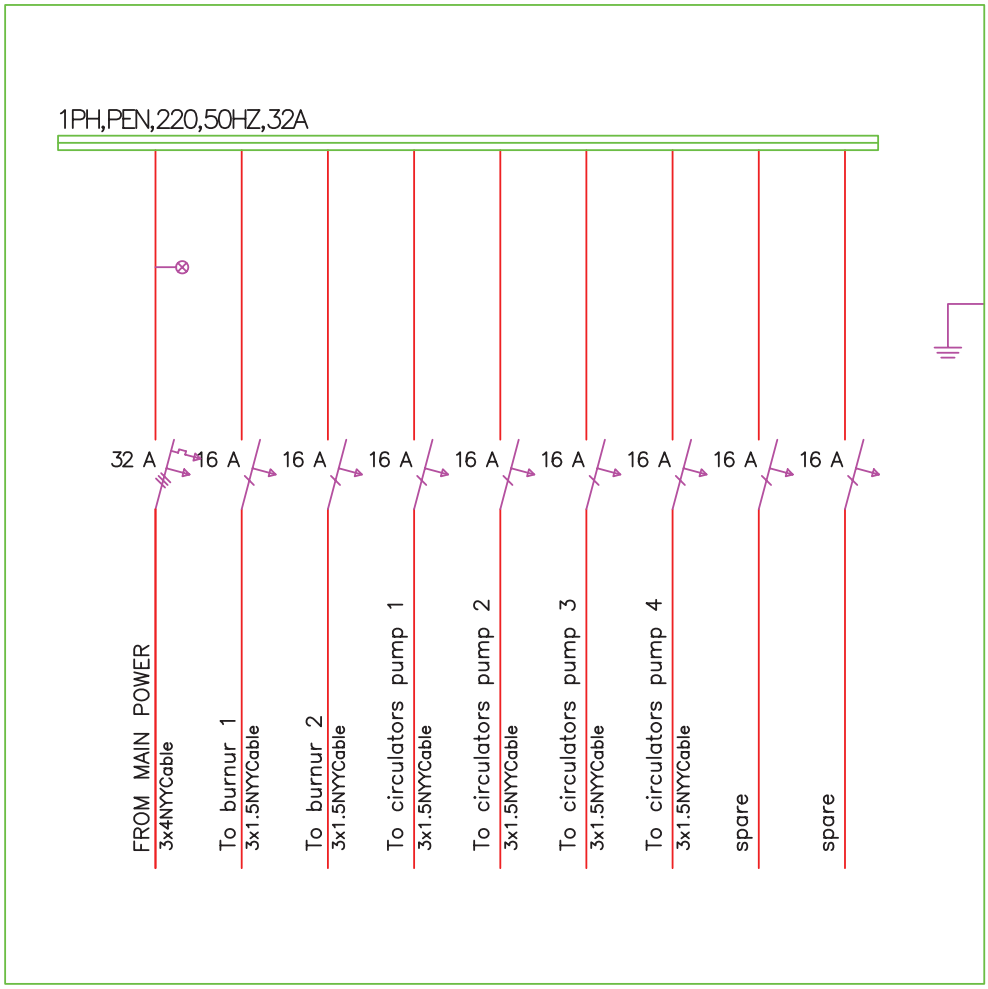

۲ــ۸ــ۲ــ مدار برقی موتورخانه نمونه ۲ : مدار برقی شکل ۴۳ــ۲ مربوط به موتورخانه شکل ۳۹ــ۲ می‌باشد. در این مدار نسبت به مدار قبل یک عدد مینیاتور برای شکل شماره ۲ و دو عدد مینیاتور برای پمپ‌های شماره ۳ و ۴ اضافه شده است. بقیه مدار مشابه مدار قبلی می‌باشد.

تمرین : مدار شکل ۴۳ــ۲ را با نرم‌افزار اتوکد رسم کنید.

شکل ۴۳ــ۲ــ مدار برقی موتورخانه شکل ۳۹ــ۲

۳ــ۸ــ۲ــ مدار برقی موتورخانه نمونه ۳ : شکل ۴۴ــ۲ مدار برقی مربوط به موتورخانه شکل ۴۰ــ۲ می‌باشد برق اصلی از طریق یک کلید اتوماتیک سه فاز ۳۲A وارد تابلو شده و به شینه‌های[1] آن وصل می‌شود سه دستگاه پمپ زمینی سه فاز داریم که برق آن‌ها به وسیله سه عدد کلید کنتاکتور که دارای شاسی استارت و استپ هستند تأمین می‌شود در زیر کنتاکتورها برای محافظت موتورها در برابر اضافه بار بی‌متال نصب شده است رنج تنظیمی بی‌متال‌ها در این مدار ۱۰ــ۷ آمپر می‌باشد که در اینجا برای پمپ‌ها روی ۷/۵ آمپر تنظیم شده است عدد D۱۸ نیز یعنی این که از کنتاکتور ۱۸ آمپر استفاده شده است . چون مشعل‌ها و سایر پمپ‌ها تک فاز هستند نیازی به کنتاکتور پیدا نکرده‌اند و برق آن‌ها به وسیله کلیدهای مینیاتور تکفاز تأمین شده است.

مداربرقی شکل ۴۴ــ۲ مربوط به موتورخانه شکل ۴۰ــ۲ می‌باشد. مطلوب است ترسیم مدار با استفاده از نرم‌افزار اتوکد.

۱ــ تسمه‌های مسی برای عبور جریان برق در تابلو را شینه می‌گویند.

نمادها

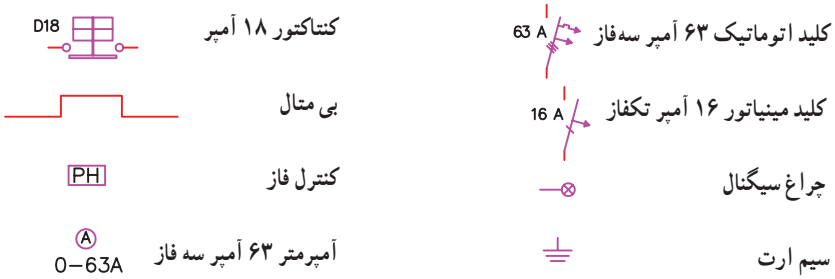

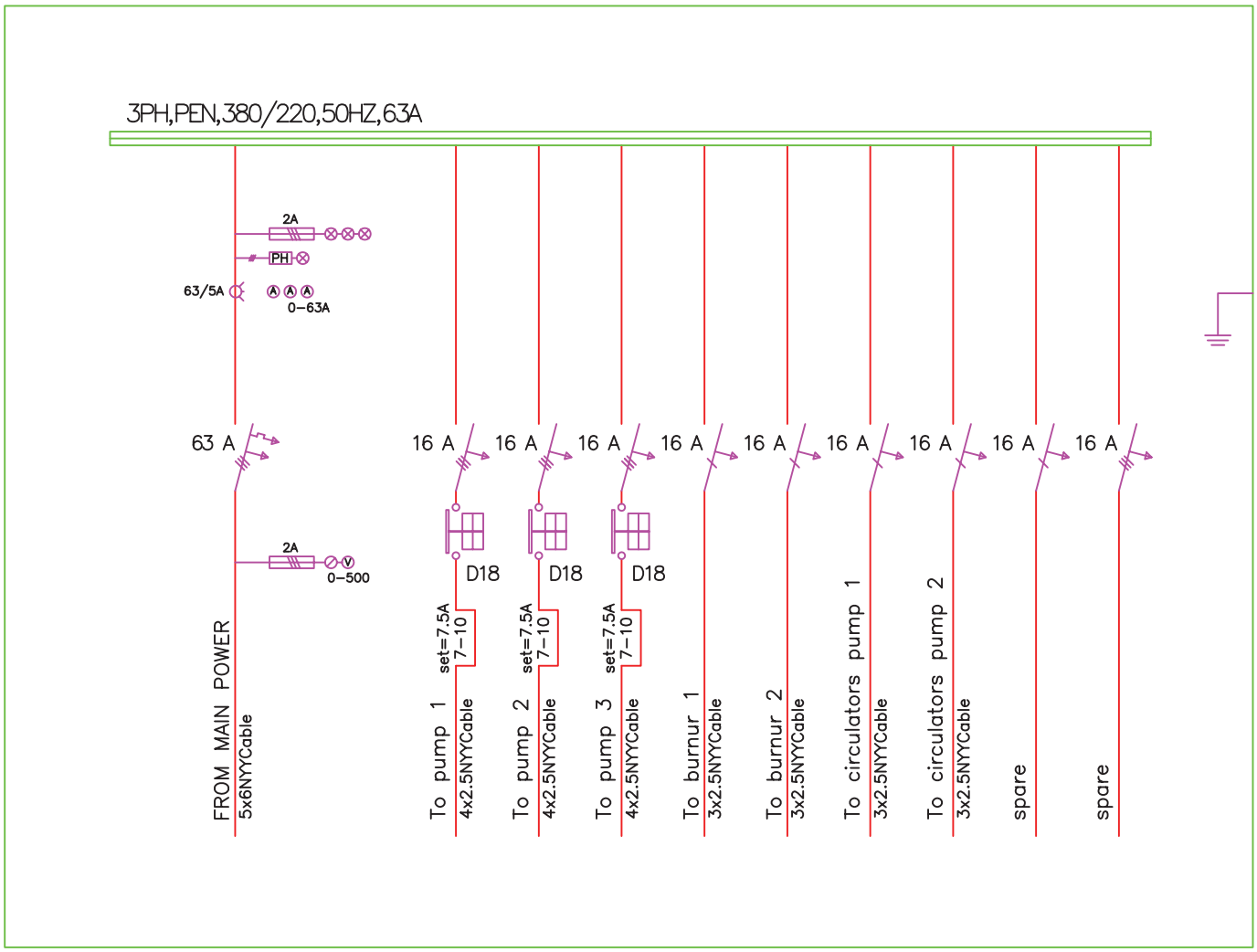

شکل ۴۴ــ۲ ــ مدار برق موتورخانه شکل ۴۰ــ۲

فصل سوم

نقشه‌کشی گازرسانی ساختمان

هدف‌های رفتاری : پس از پایان آموزش این فصل از هنرجو انتظار می‌رود :

۱ــ انتخاب مسیر لوله‌کشی گاز را توضیح دهد.

۲ــ تهیه نقشه‌های سیستم لوله‌کشی گاز را توضیح دهد.

۳ــ لوله‌کشی رابط را توضیح دهد.

۴ــ چگونگی استفاده از کلکتور را شرح دهد.

۵ــ نمادها در نقشه‌کشی گازرسانی را بیان کند.

۶ــ چگونگی ترسیم نقشه لوله‌کشی گاز را توضیح دهد.

۷ــ محدودیت‌ها و ممنوعیت نصب دستگاه‌های گازسوز را توضیح دهد.

۸ــ موقعیت قرارگیری شیرهای مصرف گاز را بیان کند.

۹ــ چگونگی انتخاب کنتور را توضیح دهد.

۱۰ــ نقشه‌خوانی پلان و ایزومتریک لوله‌کشی گاز را انجام دهد.

۱۱ــ نقشه‌های پلان را ترسیم کند.

۱۲ــ نقشه‌های ایزومتریک لوله‌کشی را ترسیم کند.

۱۳ــ جدول‌های مربوط به نقشه‌های گازرسانی را کامل کند.

۱ــ۳ ــ طراحی سیستم لوله‌کشی گاز

۱ــ۱ــ۳ ــ انتخاب مسیر لوله‌کشی گاز :

۱ــ لوله گاز باید از ایمن‌ترین مسیر عبور نماید.

۲ــ لوله گاز باید از کوتاه‌ترین مسیر ممکن عبور نماید.

۳ــ بخش‌های مشترک لوله‌کشی گاز واحدهای مسکونی مانند رایزرها نباید از داخل ملک خصوصی عبور نماید.

۴ــ مسیر لوله گاز باید به نحوی انتخاب گردد که هیچ‌گونه صدمه‌ای به سازه اصلی ساختمان وارد ننماید.

۲ــ۱ــ۳ــ تهیه نقشه‌های سیستم لوله‌کشی : برای تهیه نقشه‌های سیستم لوله‌کشی گاز باید اطلاعات و مدارک زیر تهیه شود.

۱ــ نقشه لوله‌کشی گاز در پلان محوطه و طبقاتی که در آن ها لوله گاز کشیده خواهد شد که شامل پلان زیرزمین، همکف یا طبقات بالاتر بود و محل قرارگیری دودکش‌ها مشخصات آن (طول، قطر، جنس و نوع) در آن مشخص شده باشد.

۲ــ نقشه ایزومتریک لوله‌کشی که طول و قطر لوله‌ها و علامت اختصاری مصرف‌کننده بر روی آن تعیین شده باشد.

۳ــ زیربنای حرارتی یا فضای مفید ساختمان به متر مربع و مقدار مصرف گاز هریک از وسایل گازسوزی که به این سیستم لوله‌کشی متصل می‌شود و یا در آینده متصل خواهد شد. برحسب مترمکعب گاز در ساعت یا کیلوکالری در ساعت تعیین شود.

۴ــ کروکی محل ملک مورد تقاضا، که باید با ذکر نشانی و تعیین موقعیت آن نسبت به معابر اصلی ترسیم شود.

۵ــ مقیاس نقشه‌های پلان نباید از ۱:۱۰۰ کوچکتر باشد ($\frac{۱}{۵۰}$ یا $\frac{۱}{۱۰۰}$)

۶ــ فهرست اجناس مصرفی، مشخصات مالک با ذکر آدرس و کروکی ملک، مشخصات مجری، موقعیت لوله‌کشی ازلحاظ زیرکار یا روی‌کار بودن، میزان مصرف گاز در ساعت، دورترین مسیر و زیربنای حرارتی و ... که در قسمت سمت راست نقشه آورده می‌شود.

شکل ۱ــ۳ یک نمونه از جدول مشخصات را نشان می‌دهد.

۷ــ نقشه بایستی در کاغذ با ابعاد استاندارد تهیه گردد. نقشه‌های معمولی در کاغذ A۳ تهیه می‌شود.

نوع و تعداد اجناس بکار برده شده	تعداد اتصالات	جوشی	دنده ای	موقعیت لوله	روی کار :							
					توی کار :							
	سه‌راهی			اندازه لوله به اینچ	1/2	3/4	1	1 1/4	1 1/2	2	2 1/2	3	4
	زانویی			طول لوله به متر									
	تبدیل			کل طول لوله‌ها به متر									
	بوشن			سیستم لوله کشی :	دنده‌ای : ☐				جوشی : ☐				
	شیر			جنس دودکش :	رنگ‌آمیزی : ☐				نوارپیچی : ☐				

شماره پرونده	نام	نام‌خانوادگی	شماره شناسنامه	صادره از :	تلفن

آدرس :				
تاریخ تأیید نقشه	نام مجری	شماره خط سیر	شماره پلاک ثبتی	مساحت
کدمنطقه شهرداری :	نوع مصرف :		تعداد واحد :	

آدرس مجری	دورترین نقطه مصرف (m)			L	مهر و امضاء تأییدکننده نقشه
	زیربنای حرارتی مفید			S	
	مصرف شوفاژ			B	
	اجاق گازفردارخانگی			GC	
	بخاری			H	
	شومینه			F.P.	
مهر و امضاء مجری	پلویز خانگی			RC	مهر و امضاء بازرس
	آبگرمکن دیواری			WH_w	
	آبگرمکن زمینی			WH_g	
	روشنایی			Li	
	پکیج کوچک			Ps	
	پکیج بزرگ			Pb	
	سونای خشک			SD	نام بازرس
	سونای بخار			SW	
	جکوزی			SK	
مقیاس پلان :	استخر			P	
	اجاق‌گاز تجاری			GCC	
	پلویزبزرگ تجاری			RCC	
شماره نقشه :	مشعل تنور			BF	
	متفرقه			etc	
تاریخ	جمع کل مصرف :			T.CAP	تاریخ تأیید لوله‌کشی

شکل ۱ــ۳ــ یک نمونه جدول مشخصات نقشه گازرسانی

۳ــ۱ــ۳ــ لوله‌کشی رابط : لوله‌کشی بین رگلاتور و کنتور را لوله‌کشی رابط گویند. لوله‌کشی رابط باید شرایط زیر را داشته باشد.

۱ــ لوله‌کشی رابط باید کوتاه‌ترین مسیر را داشته، روی کار اجرا شده و در معرض دید باشد.

۲ــ مسیر لوله‌کشی رابط در خارج از ملک نباید در محل ناامن و در معرض آسیب قرار گیرد.

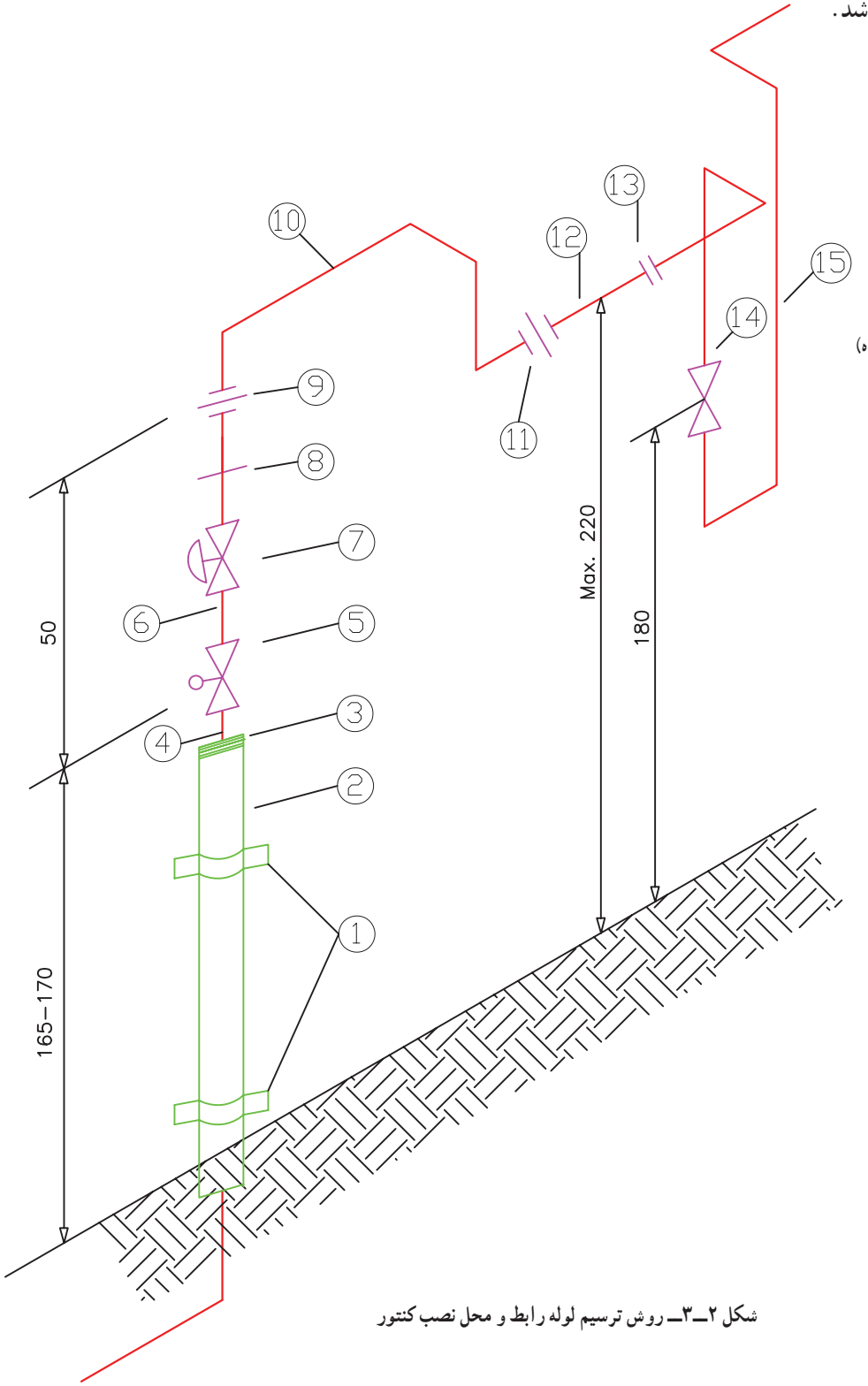

۳ــ اندازه‌های لوله‌کشی رابط از مبحث هفدهم مقررات ملی ساختمانی در شکل ۲ــ۳ آمده است.

۱ــ بست علمک
۲ــ لوله غلاف
۳ــ لاستیک عایق
۴ــ لولهٔ گاز شبکه شهری
۵ــ شیر قفلی
۶ــ نیپل (لوله رابط کوتاه)
۷ــ رگولاتور
۸ــ مغزی
۹ــ مهره و ماسوره
۱۰ــ لوله‌کشی رابط
۱۱ــ مهره و ماسوره
۱۲ــ لولهٔ جانشین کنتور
۱۳ــ بوشن
۱۴ــ شیر اصلی
۱۵ــ لولهٔ گاز ساختمان

شکل ۲ــ۳ــ روش ترسیم لوله رابط و محل نصب کنتور

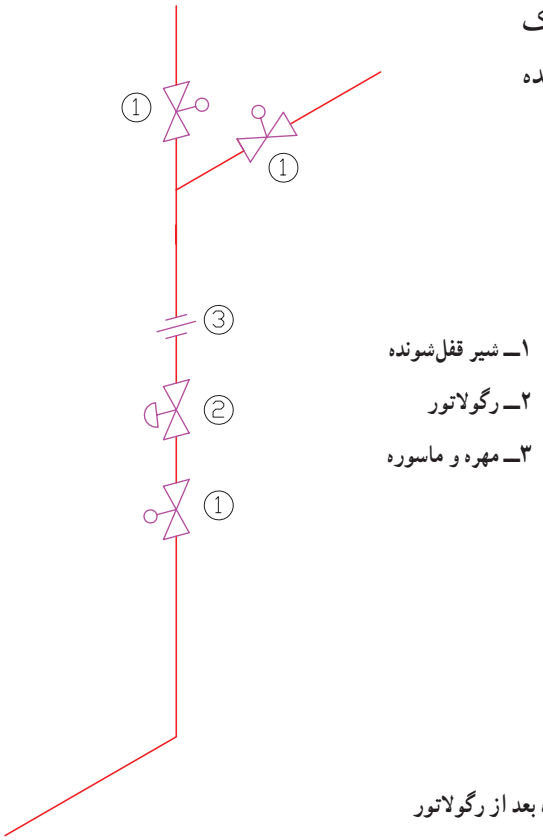

۴ــ در ابتدای لوله رابط انشعاب‌هایی‌که بیش از یک متقاضی را تغذیه می‌کند بعد از رگلاتور نصب شیر قفل شونده برای هر مشترک الزامی است (شکل ۳ــ۳).

شکل ۳ــ۳ــ نصب شیرقفل‌شونده بعد از رگولاتور

۴ــ۱ــ۳ــ کلکتور : درصورتی‌که از یک رگلاتور چند کنتور تغذیه گردد. برای تغذیه کنتورها از کلکتور استفاده می‌شود. کلکتور لوله قطوری است که با استفاده از فیتینگ‌ها (اتصالی‌ها) استاندارد ساخته می‌شود که قطر لوله کلکتور از قطر لوله رابط (لوله اصلی) نباید کوچکتر باشد. باید توجه داشت که اخذ انشعاب به صورت مستقیم بدون استفاده از فیتینگ‌های استاندارد از لوله کلکتور ممنوع است.

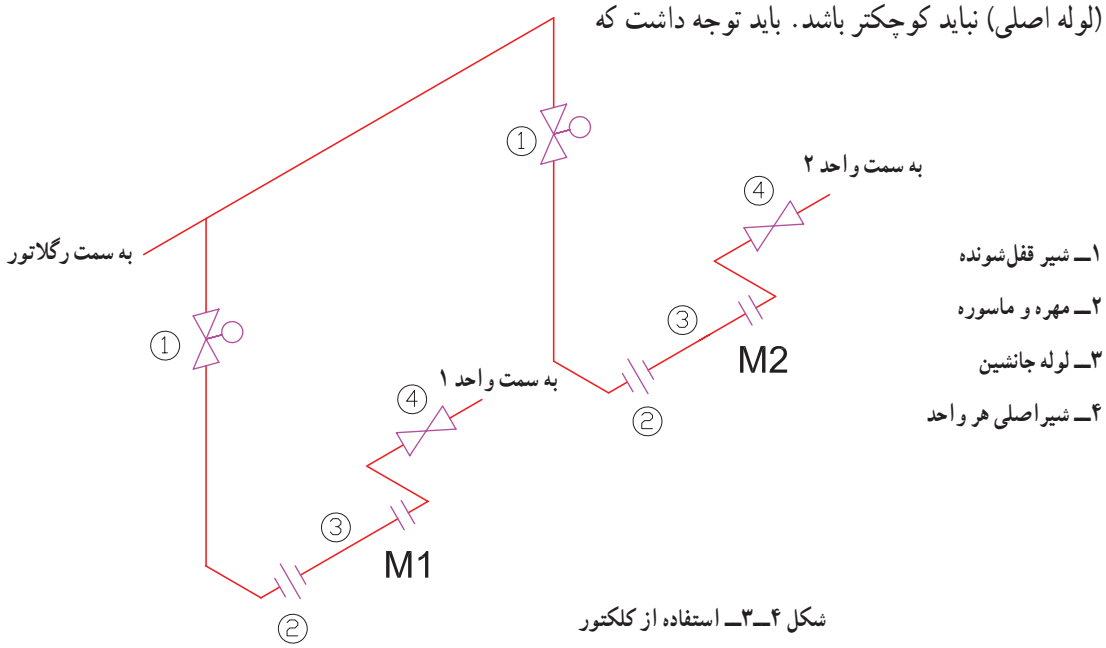

شکل ۴ــ۳ نحوه اتصال چند کنتور به کلکتور را نشان می‌دهد.

شکل ۴ــ۳ــ استفاده از کلکتور

۵ــ۱ــ۳ــ نمادها در نقشه‌کشی گازرسانی : در لوله‌کشی گاز برای هر مصرف‌کننده یک عدد شیرگاز در نظر می‌گیرند تا پس‌از اتمام لوله‌کشی و در زمان بهره‌برداری به وسیله لوله‌کشی مسی یا شیلنگ‌لاستیکی به‌وسیلهٔ گازسوز وصل می‌گردد. وسیله گازسوز در نقشه‌کشی گاز خانگی با نماد شیر —⋈— نشان داده می‌شود که در کنار آن حرف اختصاری نام وسیله گازسوز نوشته می‌شود. در جدول ۵ــ۳ حروف اختصاری وسایل مورد استفاده در لوله‌کشی گازخانگی نشان داده شده است.

جدول ۵ــ۳ــ حروف و علائم اختصاری

نام وسیله گازسوز	معادل انگلیسی	حروف اختصاری
بخاری	Heater	H
آبگرمکن	Water Heater	W.H
اجاق گاز	Gas Cooker	G.C
روشنایی	Light	Li
پلوپز و کباب‌پز	Rice Cooker	R.C
شومینه	Fire place	F.P
مشعل	Burner	B.
کنتور	Meter	M
رگلاتور	Regulator	R
پکیج	Package	p

۶ــ۱ــ۳ــ ترسیم نقشه لوله‌کشی گاز :

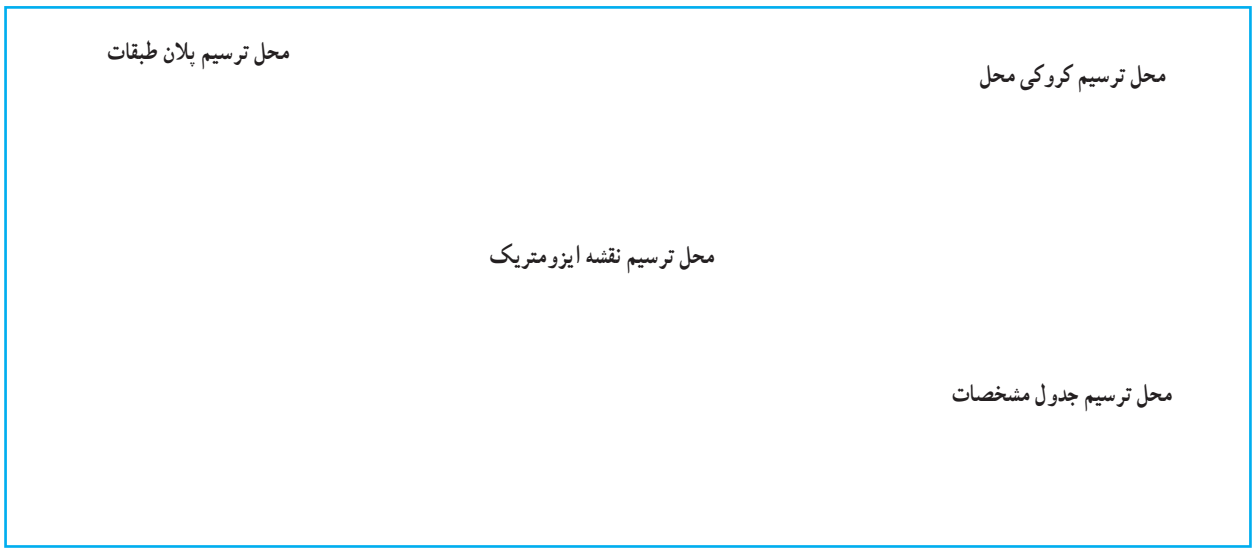

۱ــ برای ترسیم نقشه لوله‌کشی گاز با توجه به وسعت بنا کاغذ مناسب و استاندارد را انتخاب نموده و مطابق شکل ۶ــ۳ محل ترسیم پلان، ایزومتریک لوله‌کشی، کروکی محل و جدول مشخصات را انتخاب می‌نماییم.

شکل ۶ــ۳ــ محل ترسیم اجزای نقشه لوله‌کشی گاز

۲ــ پلان طبقه یا طبقات ساختمان را با مقیاس مناسب ($\frac{۱}{۱۰۰}$ یا $\frac{۱}{۵۰}$) ترسیم نموده و با توجه به مقرّرات مربوطه (مقررات ملی ساختمان مبحث ۱۷) محل مناسب وسایل گازسوز را مشخص می‌نماییم.

۳ــ به دلیل این‌که در نقشه‌های پلان مسیر لوله‌ها در جهات شرق و غرب یا شمال و جنوب ترسیم می‌شوند و حرکت لوله‌ها در جهات عمودی (بالا و پایین) در پلان مقدور نمی‌باشد لذا ترسیم نقشه‌های ایزومتریک ضرورت می‌یابد.

۴ــ در صورت بزرگ بودن نقشه پلان و ایزومتریک می‌توان آن‌ها را در کاغذهای مجزا و در یک اندازه ترسیم کرد.

۵ــ درتهیه نقشه پلان موقعیت قرارگیری ساختمان با توجه به جهات اصلی جغرافیایی ترسیم گردد و دیوارها، پنجره‌ها و درها در پلان به طور کامل مشخص شوند به‌صورتی‌که به‌سهولت از یکدیگر تمیز داده شوند.

۶ــ نقشه‌های ایزومتریک با توجه به پلان ترسیم گردد و طول و اندازه قطر لوله‌ها در نقشه ایزومتریک نوشته شود و مسیر لوله‌کشی دقیقاً در جهت‌های ایزومتریک رسم گردند.

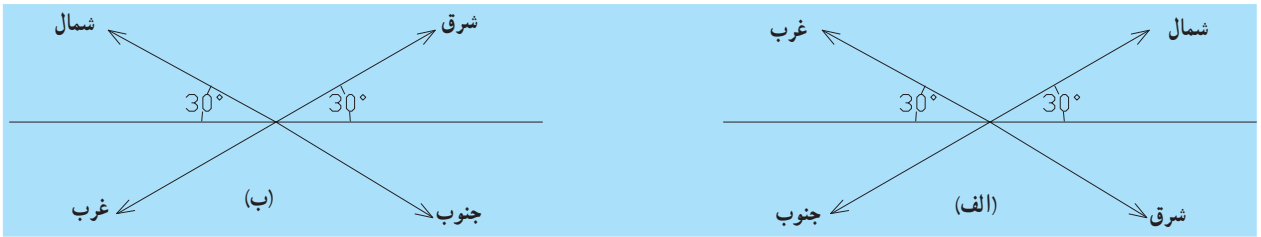

۷ــ مطابق شکل ۷ــ۳ زاویه مسیر حرکت در جهت‌های اصلی ایزومتریک ترسیم می‌گردد.

شکل ۷ــ۳ــ جهت‌های ایزومتریک در لوله‌کشی گاز

۷ــ۱ــ۳ــ محدودیت‌ها و ممنوعیت نصب دستگاه‌های گازسوز :

الف) چراغ روشنایی: نصب چراغ روشنایی در محل‌های زیر مجاز نیست :

۱ــ در فاصلهٔ کمتر از یک متر از پنجره، دیوار مجاور و پرده.

۲ــ درساختمان‌های دارای سقف چوبی یا دیوار چوبی.

۳ــ محل‌هایی با ارتفاع سقف کمتر از ۲۵۰ سانتی‌متر.

۴ــ روبروی دریچه کولر.

۵ــ اتاق خواب

توجه : در هر واحد مسکونی نصب بیش از یک چراغ روشنایی ممنوع است. توصیه می‌شود از آن استفاده نشود.

ب) شومینه :

۱ــ نصب شومینه در اتاق خواب مجاز نیست.

۲ــ نصب شومینه به‌عنوان تنها وسیله گرمایش در هال و پذیرایی ممنوع است.

ج) پلوپز :

۱ــ نصب پلوپز در طبقات زیرزمین و مکان‌هایی که تهویه کافی ندارند ممنوع است.

۲ــ پلوپز باید ترجیحاً در فضای باز مانند حیاط، حیاط خلوت و یا تراس استفاده گردد.

۳ــ استفاده از پلوپز به‌عنوان وسیله گرمایش ممنوع است.

د) بخاری دیواری

نصب بخاری دیواری در اتاق خواب مجاز نیست.

هــ) وسایل گازسوز پرمصرف : نصب وسایل گازسوز پرمصرف مانند آبگرمکن فوری، پکیج در واحدهای مسکونی و غیرمسکونی که مساحت آن‌ها کمتر از ۶۰ متر مربع می‌باشد ممنوع است. مگر آن‌که هوای مورد نیاز جهت احتراق گاز مصرفی از طریق دریچه‌های دائمی که مستقیماً به هوای آزاد راه دارد تأمین گردد.

و) وسایل گازسوز گرم‌کننده : نصب وسایل گازسوز گرم‌کننده (انواع بخاری، آب‌گرم‌کن و پکیج) در فضاهای داخلی ساختمان‌های عمومی و خاص ممنوع است. مگر آن‌که هوای

موردنیاز احتراق آن‌ها از فضای خارج از ساختمان تأمین شود.

توجه : مجتمع‌های مسکونی آپارتمانی که در آن‌ها ۱۰ واحد مسکونی یا بیشتر وجود داشته باشد از نظر رعایت مقرّرات لوله‌کشی گاز در گروه ساختمان‌های عمومی قرار می‌گیرند. ساختمان‌های عمومی کوچک که تعداد نفرات حاضر در آن‌ها اعم از کارکنان یا مراجعه‌کنندگان به طور معمول کمتر از ۲۰ نفر باشند از نظر گازرسانی تابع مقررات ساختمان‌های مسکونی می‌باشند.

۸ــ۱ــ۳ــ موقعیت قرارگیری شیرهای مصرف گاز : فاصله نصب شیر مصرف از زمین و از دستگاه‌های گازسوز باید مطابق جدول ۸ــ۳ باشد.

جدول ۸ــ۳ــ موقعیت قرارگیری شیر دستگاه‌های گازسوز

دستگاه گازسوز	حدود فاصله شیر از کف cm	حدود فاصله شیر از دستگاه گاز cm
آبگرمکن دیواری (فوری)	۱۳۰	ــ
آبگرمکن زمینی	۴۰	۳۰ از بدنه
اجاق‌گاز فردار ۵ شعله	۱۱۰	۱۰ از بدنه
بخاری زمینی	۴۰	۲۰ از بدنه
بخاری دیواری	۱۲۰	۲۰ از بدنه
مشعل‌های سیستم گرمایی مرکزی	۶۰	۵۰ از مشعل
روشنایی (چراغ گازسوز)	۱۷۰	ــ
شومینه	۴۰	۳۰ از دیوار شومینه

تذکر : شیر دستگاه‌های گازسوز باید افقی، موازی دیوار و درجهت دستگاه باشد. استثنائاً شیرهای روشنایی می‌توانند قائم نصب شوند.

۹ــ۱ــ۳ــ انتخاب کنتور :

۱ــ کنتور باید در داخل محدوده ملک و نزدیک‌ترین نقطه به در ورودی ساختمان قرار گیرد.

۲ــ کنتور باید در جایی نصب گردد که در معرض جریان هوا باشد.

۳ــ کنتور باید طوری نصب شود که در معرض صدمات فیزیکی قرار نداشته باشد.

جدول ۹ــ۳ ظرفیت کنتور و قطر و اندازه لوله رابط کنتور و هم‌چنین قطر لوله ورودی و خروجی از رگلاتور را نشان می‌دهد.

جدول ۹ــ۳ ــ انتخاب کنتور

ردیف	نوع کنتور	ظرفیت کنتور m^3/hr	زیربنای مفید m^2	تعداد واحد	فاصله ابتدایی لوله‌کشی از انتهای شیر قفلی رگلاتور cm	لوله جانشین کنتور (فاصله دو سر کنتور cm)	قطر لوله رابط کنتور	قطر لوله ورودی و خروجی از رگلاتور	فاصله کنتور از سقف به سانتی‌متر	فاصله لوله جانشین کنتور از دیوار	فاصله لوله رابط کنتور از سقف
۱	G۴	۰ ــ۶	۱۲۰ تا	۱	۵۰	۲۰	۱″	۱″ و $\frac{۳}{۴}$	۱۰	۱۰	۱۰
۲	G۶	۶/۱ ــ۱۰	۱۲۱ ــ۲۵۰	۲	۵۰	۲۵	۱″	۱″ و $\frac{۳}{۴}$	۱۰	۱۰	۱۰
۳	G۱۰	۱۰/۱ ــ۱۶	۲۵۱ــ۵۰۰	۴	۵۰	۲۸	$۱\frac{۱}{۲}$″	۱″ و $\frac{۳}{۴}$	۱۵	۱۵	۱۵
۴	G۱۶	۱۶/۱ــ۲۵	۵۰۱ ــ۸۰۰	۶	۵۰	۲۸	$۱\frac{۱}{۲}$″	۱″ و $\frac{۳}{۴}$	۱۵	۱۵	۱۵
۵	G۲۵	۲۵/۱ــ۴۰	۸۰۱ــ۱۳۰۰	۱۰	۶۰	۳۳/۵ــ۴۰	۲″	$۱\frac{۱}{۲}$″ و $\frac{۳}{۴}$	۳۰	۲۵	۳۰
۶	G۴۰	۴۰/۱ ــ۶۵	۱۳۰۱ــ۲۰۰۰	۱۵	۶۰	۶۸ ــ۶۹	۲″	$۱\frac{۱}{۲}$″ و $\frac{۳}{۴}$	۴۰	۳۰	۴۰
۷	G۶۵	۶۵/۱ــ۱۰۰	۲۰۰۱ــ۳۰۰۰	۲۰	۶۰	۶۸ ــ۶۹	۲″	$۱\frac{۱}{۲}$″ و $\frac{۳}{۴}$	۴۰	۳۰	۴۰
۸	G۱۰۰	۱۰۰/۱ــ۱۶۰	۳۰۰۱ــ۵۰۰۰	۳۰	۶۰	۷۸	۲″	$۱\frac{۱}{۲}$″ و $\frac{۳}{۴}$	۴۰	۴۰	۵۰

* در مورد کلیه شهرها و روستاها حداکثر زیربنا تا ۱۵۰ مترمربع و برای مرکز استان‌ها حداکثر زیربنا ۱۲۰ مترمربع ملاک است.
* مبنای تعیین ظرفیت کنتور برای مصارف خانگی تطبیق هر دو مورد تعداد واحد و حداکثر زیربنای مفید در جدول است.

۲ــ۳ــ نقشه‌خوانی

همان‌طور که می‌دانیم برای گرم کردن ساختمان از بخاری گازسوز یا پکیج گرمایی و یا موتورخانه مرکزی استفاده می‌گردد. در زیر نمونه‌هایی از لوله‌کشی گاز ساختمان‌ها که در آن‌ها از بخاری گازسوز، پکیج گرمایی یا موتورخانه مرکزی استفاده شده آورده شده است. در نمونه‌های ارائه شده استفاده از سیستم تک‌کنتوری (کنتور مشترک) یا چند کنتوری (کنتور مجزا) نیز مدنظر بوده است :

۱ــ۲ــ۳ــ نقشه نمونه ۱ : دراین نمونه برای گرم کردن ساختمان از بخاری گازسوز استفاده شده است. مطابق پلان شکل ۱۰ــ۳ لولهٔ گاز از سر علمک به کنتور که در فاصله نزدیکی نسبت به رگولاتور قرار دارد در داخل حیاط وصل شده است. اتصال لوله رابط از سمت چپ کنتور و سمت راست کنتور طوری است که گاز از سمت چپ وارد کنتور شده و از سمت راست خارج می‌شود و بعد از کنتور یک شیر قطع و وصل گاز قرار گرفته است.

دراین‌ساختمان یک‌طبقه‌باتوجه‌به‌محل‌دودکش، شیرهای پلوپز (RC) در حیاط، بخاری (H) و روشنایی (Li) در اتاق پذیرایی و یک بخاری دیگر (H) در هال، آبگرمکن زمینی (WH) و اجاق گاز (GC) در آشپزخانه پیش‌بینی شده است. در پلان

طبقه، نقشه لوله‌کشی از نظر جانمایی وسایل گازسوز و لوله ترسیم شده است. برای مشخص شدن ارتفاع شیرهای وسایل گازسوز از کف ساختمان و هم‌چنین روی کار یا زیرکار بودن لوله‌ها به نقشهٔ ایزومتریک و شرح آن مراجعه می‌کنیم.

نقطه R شروع لوله‌کشی است. این نقطه در ارتفاع ۲۲۰ سانتی‌متری از سطح زمین قرار دارد زیرا ارتفاع شیر رگولاتور از کف پیاده‌رو ۱۷۰ سانتی‌متر است و ۵۰ سانتی‌متر فاصله اضافی برای نصب رگولاتور درنظر می‌گیرند.

لوله گاز از نقطه R، ۵۰ سانتی‌متر رو به بالا حرکت می‌کند تا در ارتفاع ۲۷۰ سانتی‌متری از کف پیاده‌رو قرار گیرد سپس با حرکت به طرف شرق وارد حیاط منزل می شود. پس از ۲۳۰ سانتی‌متر به محل نصب کنتور می‌رسد. در این نقطه ۲۰ سانتی‌متر به طرف جنوب حرکت می‌کند تا فاصله لازم برای نصب کنتور فراهم شود. پس از آن ۹۰ سانتی‌متر رو به پایین حرکت می‌کند تا در محل نصب کنتور در ارتفاع ۱۸۰ سانتی‌متری قرار گیرد. برای محل نصب کنتور و شیر ۵۰ سانتی‌متر طول درنظر گرفته شده است. بنابراین ابتدا ۵۰ سانتی‌متر در جهت شرق و ۹۰ سانتی‌متر به طرف بالا و ۲۰ سانتی‌متر در جهت شمال حرکت می‌کند تا به کنار دیوار برسد. در ادامه مسیر به طول ۲۴۰ سانتی‌متر در جهت شرق به محل انشعاب شیر پلوپز RC می‌رسد و سپس ۲۴۰ سانتی‌متر رو به پایین حرکت می‌کند تا در ارتفاع ۳۰ سانتی‌متری (۲۴۰ــ ۲۷۰) شیر پلوپز نصب گردد.

پس از انشعاب‌گیری پلوپز لوله اصلی ابتدا ۳۰ سانتی‌متر در جهت شرق و سپس ۴۰ سانتی‌متر رو به بالا حرکت می‌کند تا در ارتفاع ۳۱۰ سانتی‌متری (۴۰ + ۲۷۰) در جهت شرق وارد اتاق شود. در داخل اتاق پس از ۷۲۰ سانتی‌متر حرکت در جهت شرق به محل انشعاب روشنایی Li و بخاری H می‌رسد. با در نظر گرفتن ۲۰ سانتی‌متر اختلاف ارتفاع کف اتاق با کف حیاط ارتفاع لوله‌کشی از کف اتاق ۲۹۰ سانتی‌متر خواهد شد. بنابراین ارتفاع شیر روشنایی ۱۷۰ (۱۲۰–۲۹۰) و ارتفاع شیر بخاری از کف ۴۰ (۱۳۰– ۱۷۰) سانتی‌متر می‌شود یعنی با ۱۲۰ سانتی متر حرکت رو به پایین به محل نصب شیر روشنایی می‌رسیم و پس از ۱۳۰ سانتی متر دیگر به محل نصب شیر بخاری خواهیم رسید.

پس از این انشعاب قطر لوله اصلی از ۱ اینچ به $\frac{۳}{۴}$ اینچ کاهش می‌یابد و ۳۰۰ سانتی‌متر در جهت شرق ادامه مسیر می‌دهد تا به محل انشعاب بخاری H برسد. سپس ۷۷۰ سانتی‌متر در جهت جنوب و ۱۰۰ سانتی‌متر به طرف غرب و ۲۵۰ سانتی‌متر رو به پایین حرکت می‌کند تا به محل نصب شیر بخاری در ارتفاع ۴۰ سانتی‌متری برسد.

لوله اصلی در ادامه مسیر خود در کنار دیوار شمالی ۴۲۵ سانتی‌متر به طرف شرق، ۸۵ سانتی‌متر به طرف جنوب به محل انشعاب آبگرمکن زمینی می‌رسد و ۲۵۰ سانتی‌متر به طرف پایین حرکت می‌کند تا به محل نصب شیر آبگرمکن زمینی برسد. سپس لوله اصلی به طرف جنوب پلان به طول ۱۰۰ سانتی‌متر ادامه مسیر می‌دهد، ۱۸۰ سانتی‌متر پایین آمده تا به شیر اجاق گاز برسد. در حالی‌که با توجه به نوشته‌های بالا مسیر نقشه ایزومتریک را دنبال می‌کنید، مطابقت آن را با پلان نیز مقایسه کنید تا بدین ترتیب به چگونگی ترسیم پلان و نقشه ایزومتریک در نقشه‌کشی گاز آشنا شوید.

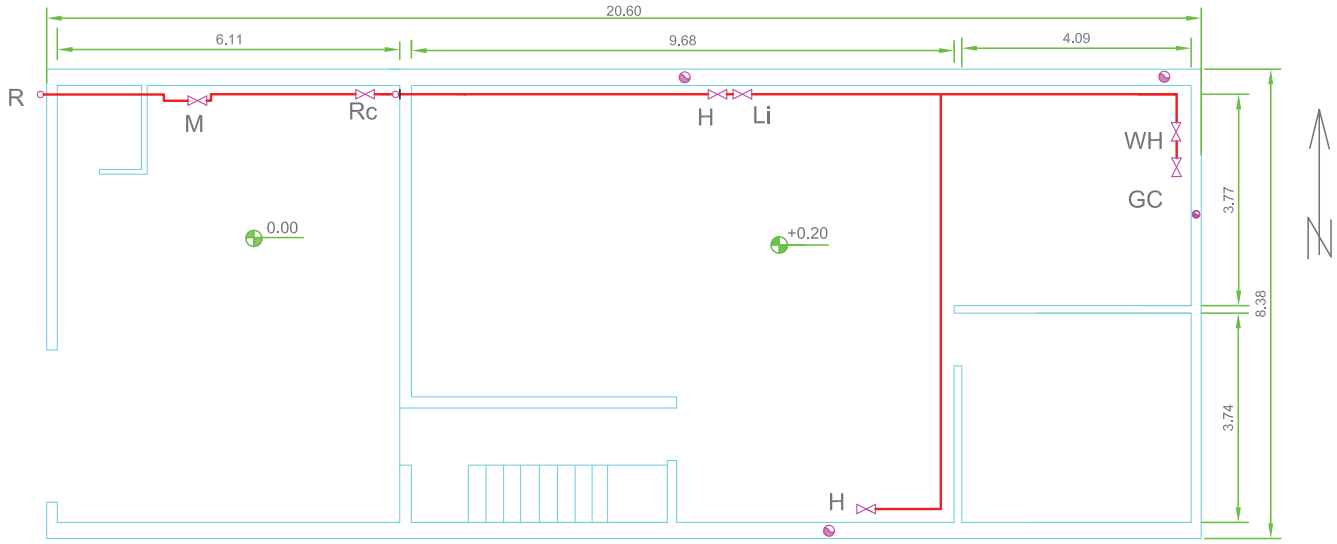

SC 1:100

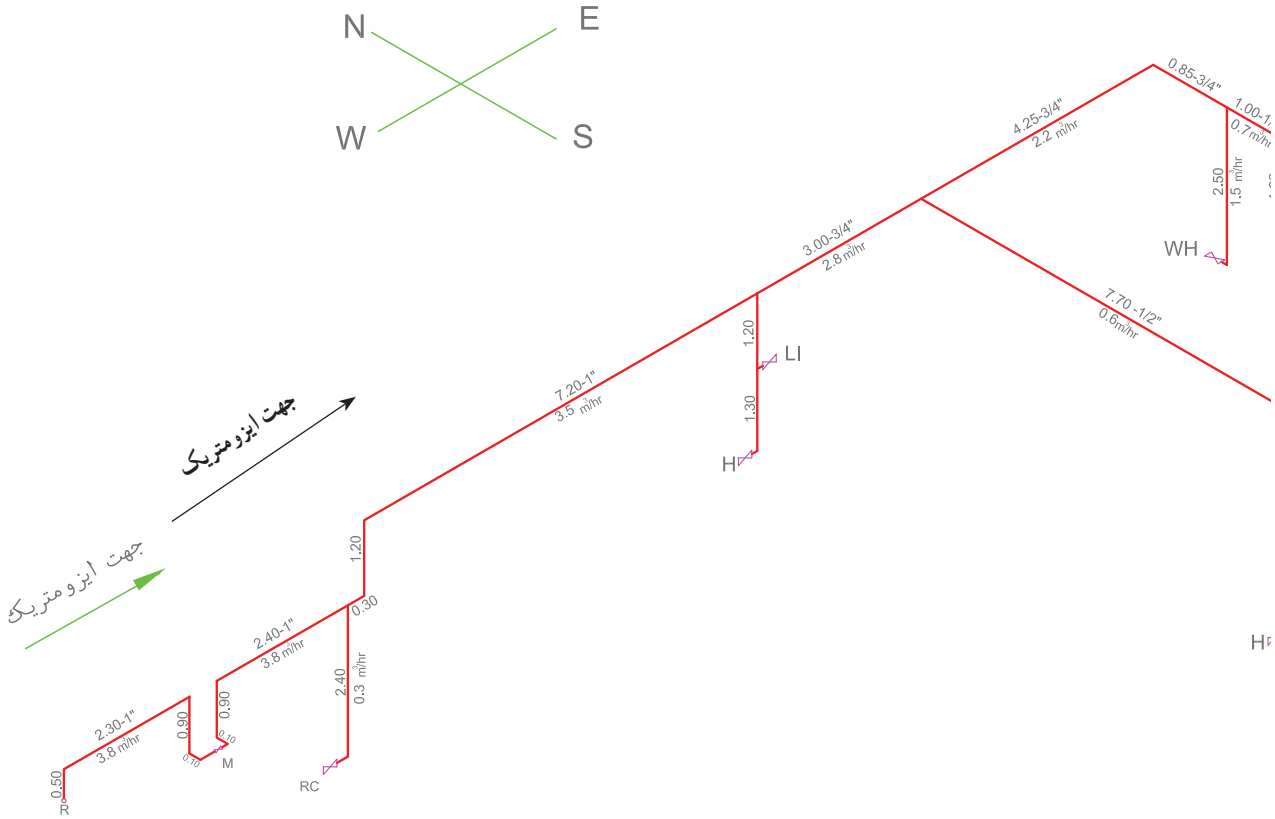

شکل ۱۰ــ۳

۲ــ۲ــ۳ــ نقشهٔ نمونه ۲ : ساختمان دارای کنتور مشترک بوده و برای گرم کردن ساختمان از سیستم حرارت مرکزی استفاده شده است. در پلان ۱۱ــ۳ یک نمونه که لوله‌کشی گاز در آن اجرا گردیده مشاهده می‌شود اینک به شرح آن می‌پردازیم.

لوله‌کشی گاز از سرعلمک به کنتور مشترک متصل شده است. پس از کنتور شیر قطع و وصل اصلی گاز نصب گردیده است و در ادامه لوله پس از عبور از حیاط از کنار سرویس پله به طبقات اول و دوم می‌رود و شاخه‌ای از آن در طبقه پیلوت تا موتورخانه ادامه پیدا می‌کند. در طبقات اول و دوم قبل از ورود به واحد یک عدد شیرسماوری قفل شونده (شیری که در اختیار کلیه افراد ساختمان است) و در ورود به واحد توسط یک شیر قطع و وصل‌کننده گاز کنترل می‌شود. تنها وسیله گازسوز طبقات اول و دوم اجاق‌گاز است. همانطوری‌که ملاحظه می‌شود در نقشه‌های پلان فقط مسیرهای طولی و عرضی لوله در پلان و محل استقرار دستگاه گازسوز مشخص می‌شود. برای تعیین مسیر، اندازه و قطر و هم‌چنین روی‌کار بودن و یا زیرکار بودن لوله‌ها نیاز به نقشه ایزومتریک لوله‌کشی است. با مشاهده نقشه‌های ایزومتریک متوجه می‌شویم که لوله‌کشی به صورت روی‌کار انجام شده است (چرا؟) با توجه به محل نصب شیرقطع‌کن در نقشه ایزومتریک (۱۸۰سانتی‌متر از کف قرار دارد) و ارتفاع آن از سقف معلوم می‌شود که ارتفاع طبقات اول و دوم هرکدام ۲۸۰ سانتی‌متر می‌باشد. هم‌چنین از اختلاف کد طبقات اول و دوم (۳/۲۰ = ۲/۹۰− ۶/۱۰) و ارتفاع طبقه و ضخامت سقف به دست می‌آید که ۴۰ سانتی‌متر است و به همین‌ترتیب ارتفاع طبقهٔ همکف (پیلوت) و موتورخانه ۲۵۰ سانتی‌متر به دست می‌آید. حال با توجه به محل نصب شیر مشعل و اجاق‌گاز مشخص می‌شود که شیرمشعل در ارتفاع ۶۰ سانتی‌متر از سطح زمین و اجاق در ارتفاع ۱۰۰ سانتی‌متر از کف می‌باشند. اندازه قطر لوله‌ها با توجه به میزان مصرف و طولانی‌ترین مسیر لوله‌کشی می‌باشد و ظرفیت مشعل با معلوم بودن زیربنای حرارتی به دست می‌آید. بنابراین ساختمان در ۲ طبقه با زیربنای هر طبقه ۱۴۰ مترمربع جمعاً ۲۸۰ مترمربع است، پس ظرفیت مشعل به قرار زیر است :

$$\frac{۲۸۰\times۱/۵}{۱۰۰}=۴/۲ \qquad m^۳/hr$$

ظرفیت ۲ دستگاه اجاق برابر است با : $۲\times۰/۷=۱/۴\ m^۳/hr$

دراین‌صورت‌مصرف‌کل‌ساختمان‌برابراست‌با $۴/۲+۱/۴=۵/۶m^۳/h$

با داشتن مصرف کل و طولانی‌ترین مسیر (۴۴/۳۰ m) قطر لوله اصلی از جدول به دست می‌آید که $۱\frac{۱}{۴}''$ است و به همین‌ترتیب سایر اندازه‌ها به دست می‌آید که روی نقشه ایزومتریک آورده شده است.

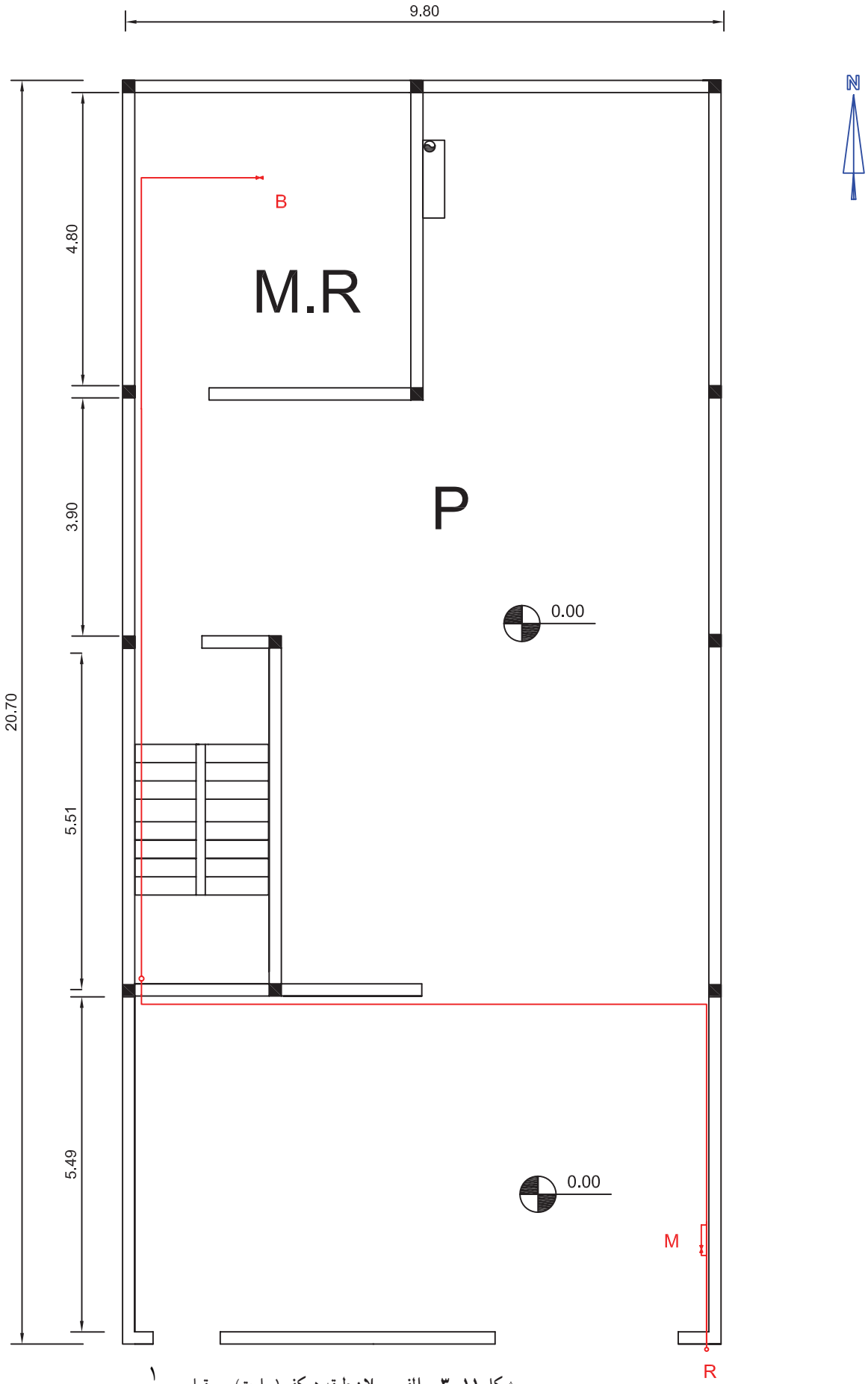

شکل ۱۱ــ۳ ــ الف ــ پلان طبقه همکف (پیلوت) ــ مقیاس $\frac{۱}{۱۰۰}$

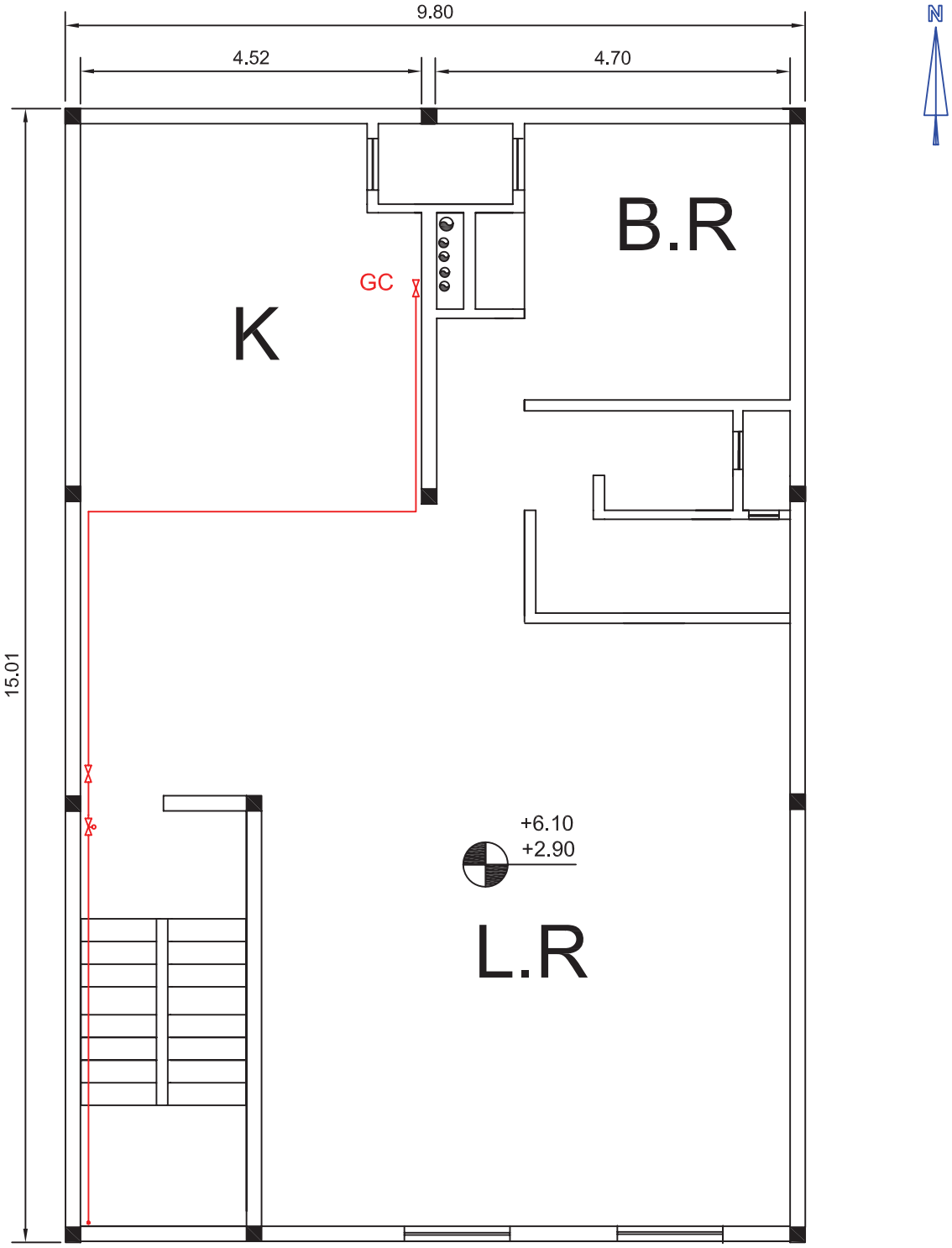

شکل ۱۱ــ۳ــ ب ــ پلان طبقات ــ مقیاس $\frac{۱}{۱۰۰}$

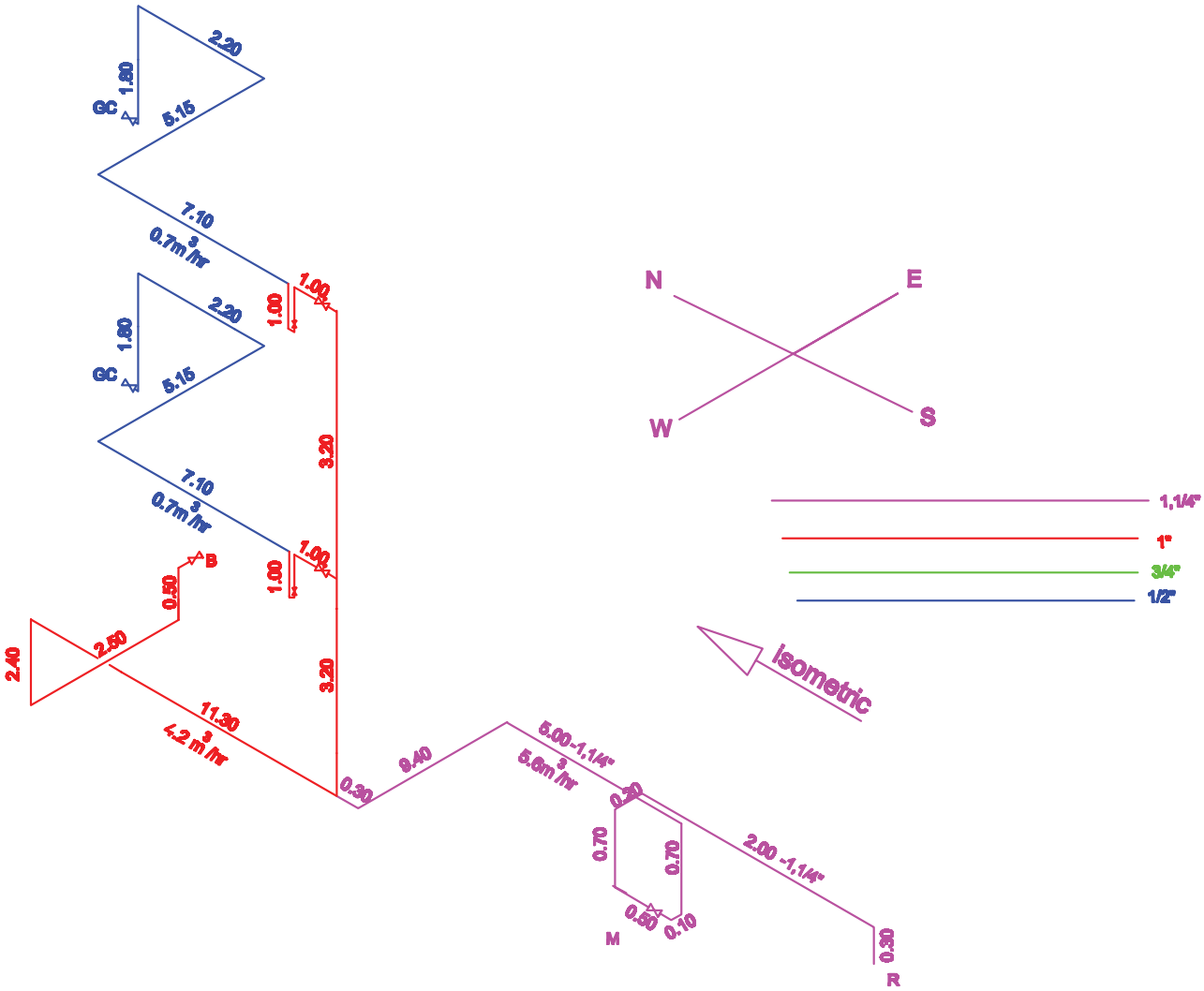

شکل ۱۱ــ۳ ــ پ ــ ایزومتریک لوله‌کشی گاز (بدون مقیاس)

۳ـ۲ـ۳ـ نقشه نمونه ۳ : ساختمان دارای کنتور مجزا بوده و برای گرم کردن ساختمان از پکیج شوفاژگازی استفاده شده است. همانطوری که در پلان شکل ۱۲ـ۳ طبقه همکف آمده است کنتورهای طبقات در نزدیکترین نقطه به علمک و در داخل پیلوت نصب گردیده است و لوله ورودی به ساختمان (رابط) تغذیه ۲ طبقه را عهده‌دار است و در حکم کلکتور است و کنتورها بر روی کلکتور نصب گردیده‌اند. قبل از هر کنتور یک‌عدد شیرسماوری قفل‌شونده و بعد از هر کنتور یک‌عدد شیرقطع و وصل درنظر گرفته‌اند. از هر کنتور یک لوله به سمت سرویس پله ادامه داشته و توسط دو رایزر گاز را به طبقات می‌رسانند. در ورود به طبقه و در داخل واحد یک‌عدد شیر قطع و وصل نصب گردیده و سپس لوله‌کشی به شیرهای اجاق‌گاز و پکیج و شومینه متصل شده است. مصرف‌کننده‌های هر طبقه عبارتند از پکیج ۳/۵ مترمکعب در ساعت و اجاق‌گاز ۰/۷ مترمکعب در ساعت و شومینه ۰/۶ مترمکعب در ساعت که جمعاً ۴/۸ مترمکعب در ساعت است که برای ۲ طبقه ۹/۶ مترمکعب در ساعت می‌باشد. کلکتور بایستی ۹/۶ مترمکعب گاز را در ساعت از خود عبور دهد. با درنظر گرفتن محل نصب شیرهای وسایل گازسوز در طبقات، ارتفاع طبقات ۲۹۰ سانتی‌متر و با توجه به اختلاف کد طبقات ضخامت سقف ۴۰ سانتی‌متر می‌باشد و ارتفاع پیلوت ۲۵۰ سانتی‌متر است.

در نقشه ایزومتریک مسیر حرکت درجهات مختلف و هم‌چنین زیرکار یا روی‌کار بودن معلوم می‌شود که با ملاحظه نقشه ایزومتریک لوله‌کشی روی‌کار و تمام اندازه قطر لوله‌ها و طول لوله‌کشی ملاحظه می‌گردد. محل نصب و سایز دودکش و هواکش وسایل گازسوز در پلان طبقات دیده می‌شود.

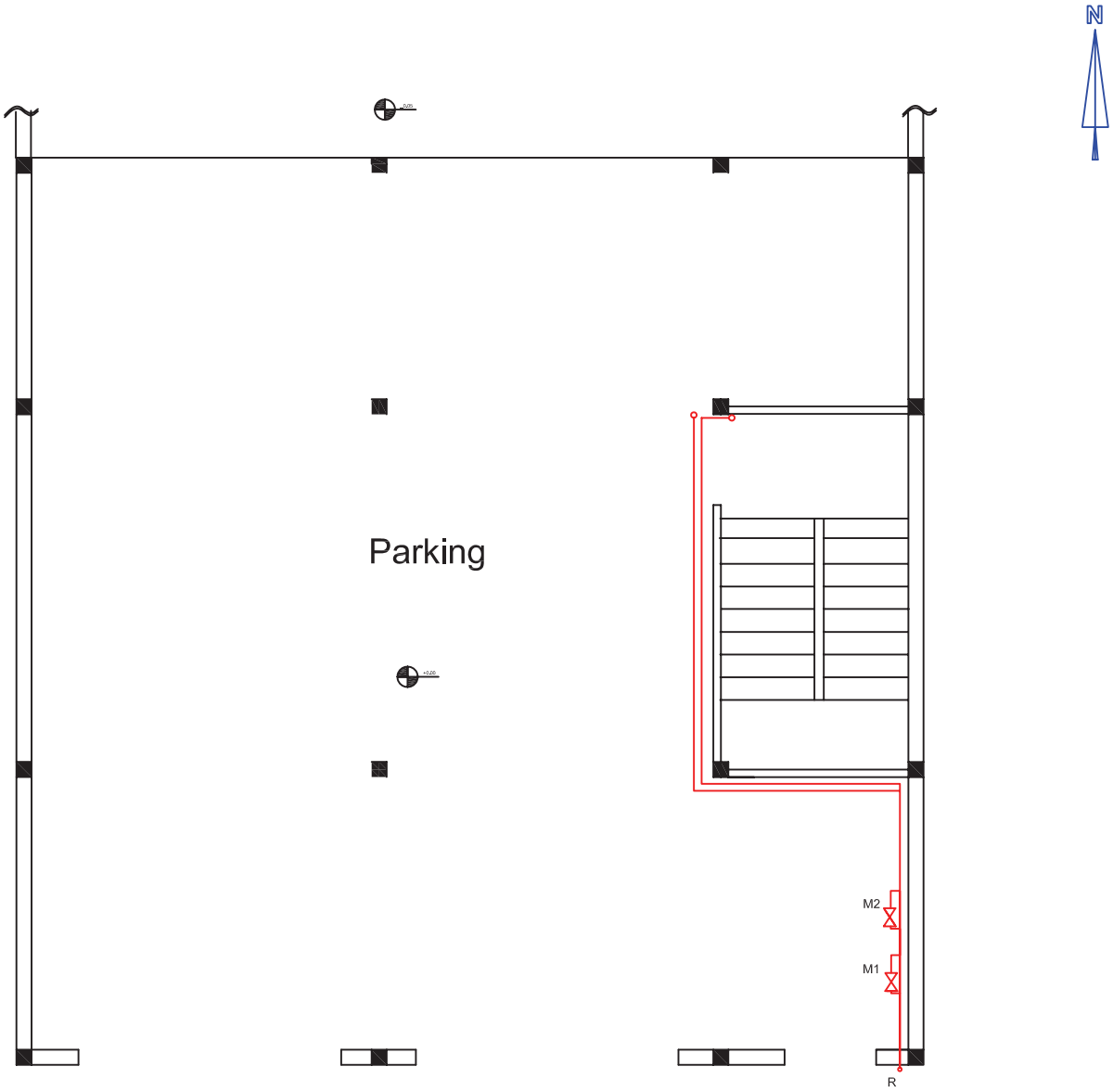

شکل ۱۲ــ۳ــ الف ــ پلان طبقه همکف مقیاس $\frac{۱}{۱۰۰}$

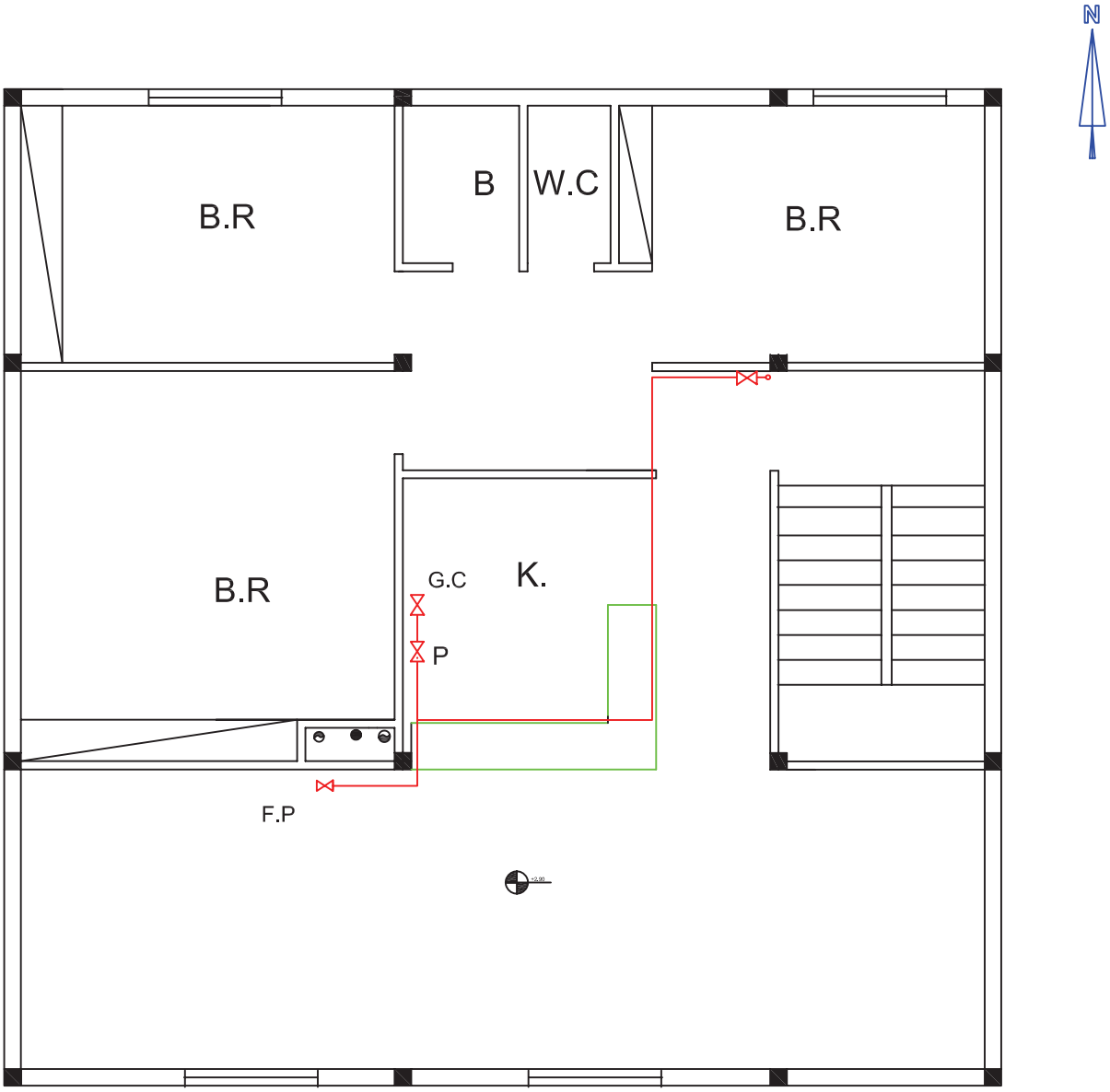

شکل ۱۲ــ۳ــ ب ــ پلان لوله‌کشی طبقات پلان طبقه اول ــ مقیاس $\frac{۱}{۱۰۰}$

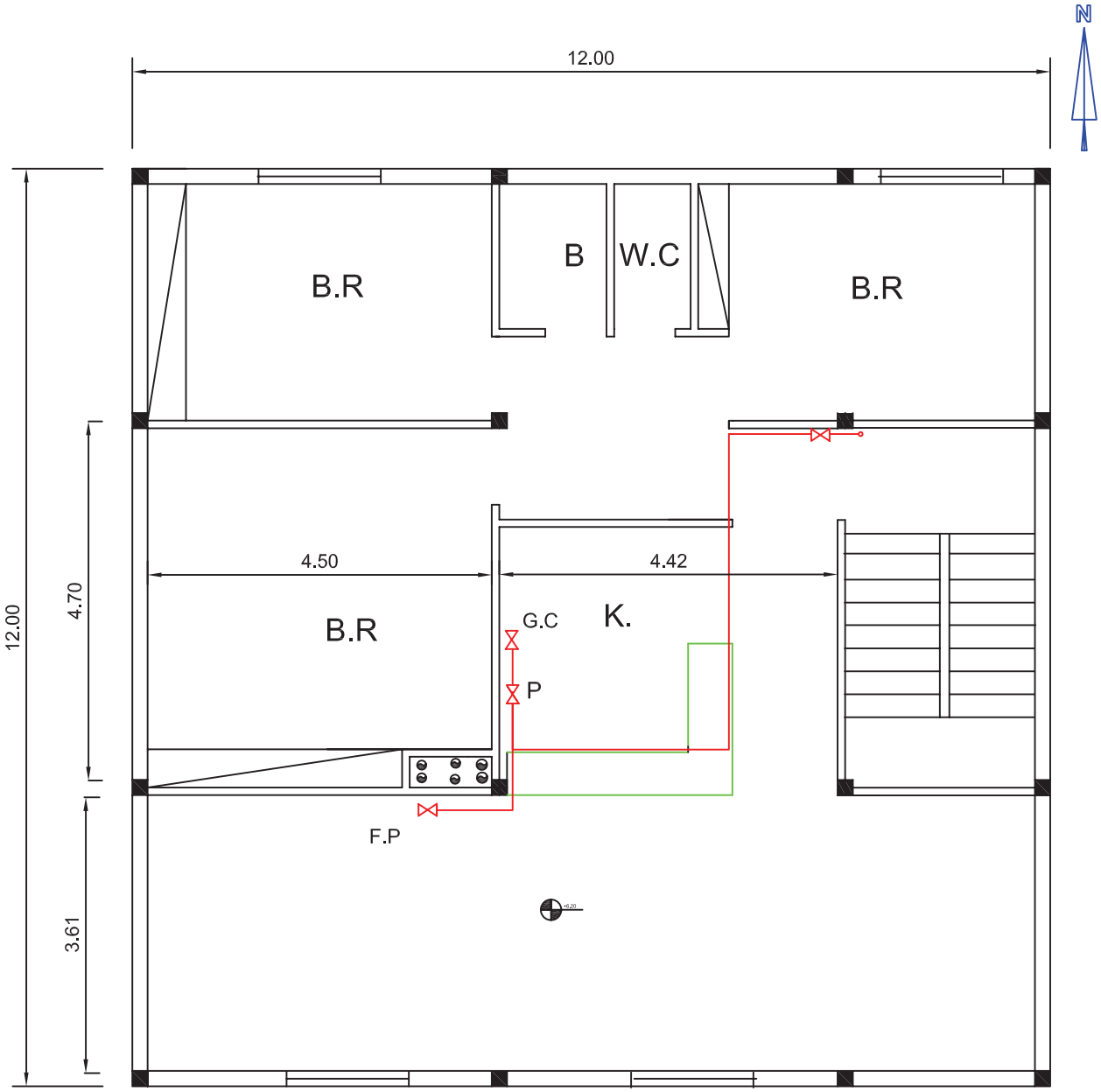

شکل ۱۲ــ۳ــپ ــ پلان طبقه دوم ــ مقیاس $\frac{۱}{۱۰۰}$

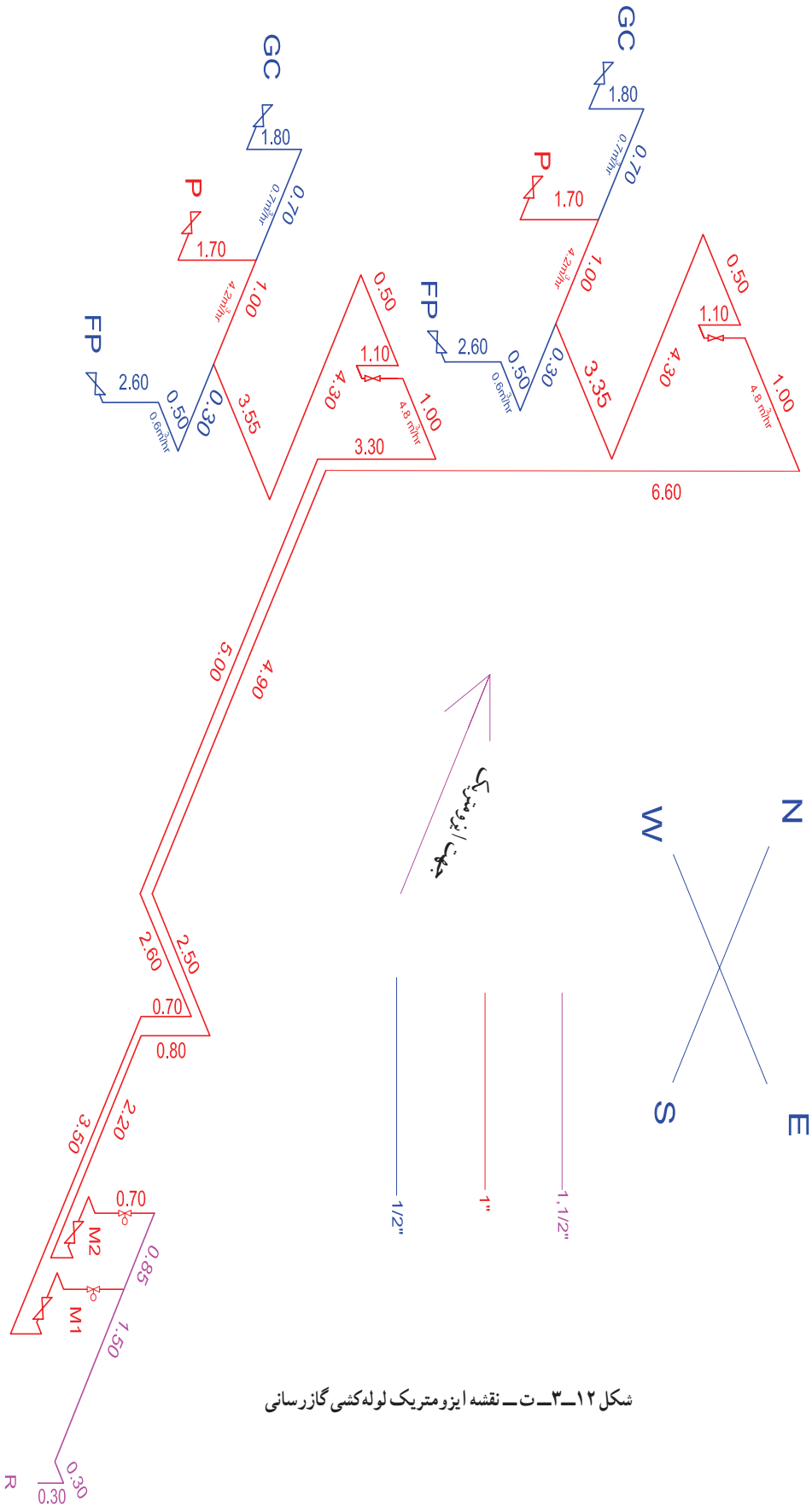

شکل ۱۲ــ۳ــت ــ نقشه ایزومتریک لوله‌کشی گازرسانی

۴ـ۲ـ۳ـ نقشه نمونه ۴ :

ساختمان دارای یک کنتور مشترک بوده و برای سیستم گرمایش از پکیج استفاده شده است. با بررسی پلان‌ها و نقشه ایزومتریک لوله‌کشی در شکل‌های ۱۳ـ۳ ارتفاع طبقات ۳۰۰ سانتی‌متر و پیلوت ۲۶۰ سانتی‌متر و ضخامت سقف ۴۰ سانتی‌متر به دست می‌آید. برای سیستم لوله‌کشی این ساختمان از یک کنتور استفاده شده که در کنار حیاط قرار دارد. لوله‌کشی به سمت سرویس راه‌پله ادامه داشته تا گاز را به طبقات برساند. قبل از ورود به واحد یک شیر قفل‌شونده که در دسترس کلیه طبقات می‌باشد درنظر گرفته و سپس به واحد رفته و قبل از اتصال به مصرف‌کننده‌ها یک شیر قطع و وصل برای هر واحد در نزدیک در ورودی درنظر گرفته شده است. برای مصرف‌کننده پکیج دودکش با حداقل قطر ۱۵ سانتی‌متر در داخل داکت تعبیه گردیده و جهت هود هواکش با قطر ۱۰ سانتی‌متر نصب گردیده است. اندازه قطر لوله‌ها با توجه به طولانی‌ترین مسیر (از سرعلمک تا اجاق‌گاز طبقه دوم) و مصرف لوله در هر قسمت به دست آمده است. اندازه کنتور G۶ با توجه به میزان مصرف و تعداد واحد انتخاب شده است. لوله‌کشی با توجه به مسیر لوله‌کشی و کد استقرار شیرهای مصرف روی کار می‌باشد.

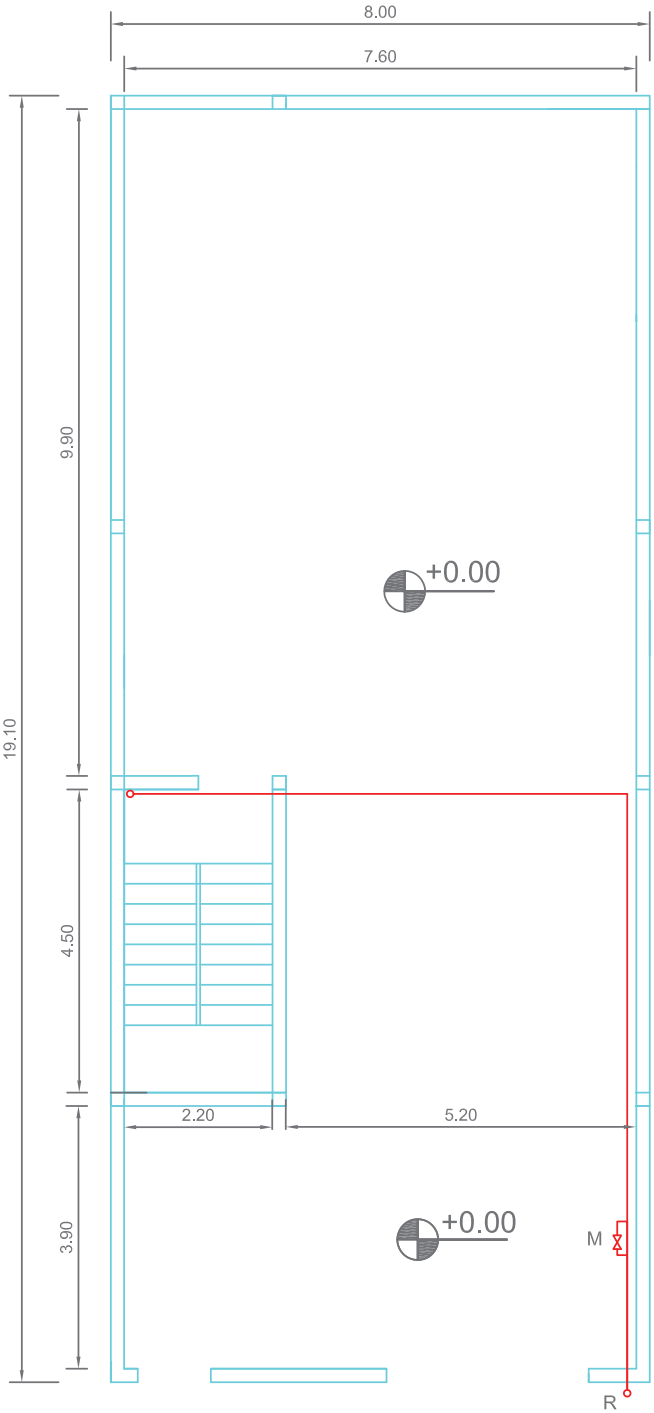

شکل ۱۳ـ۳ـ الف ـ پلان طبقه پیلوت مقیاس $\frac{۱}{۱۰۰}$

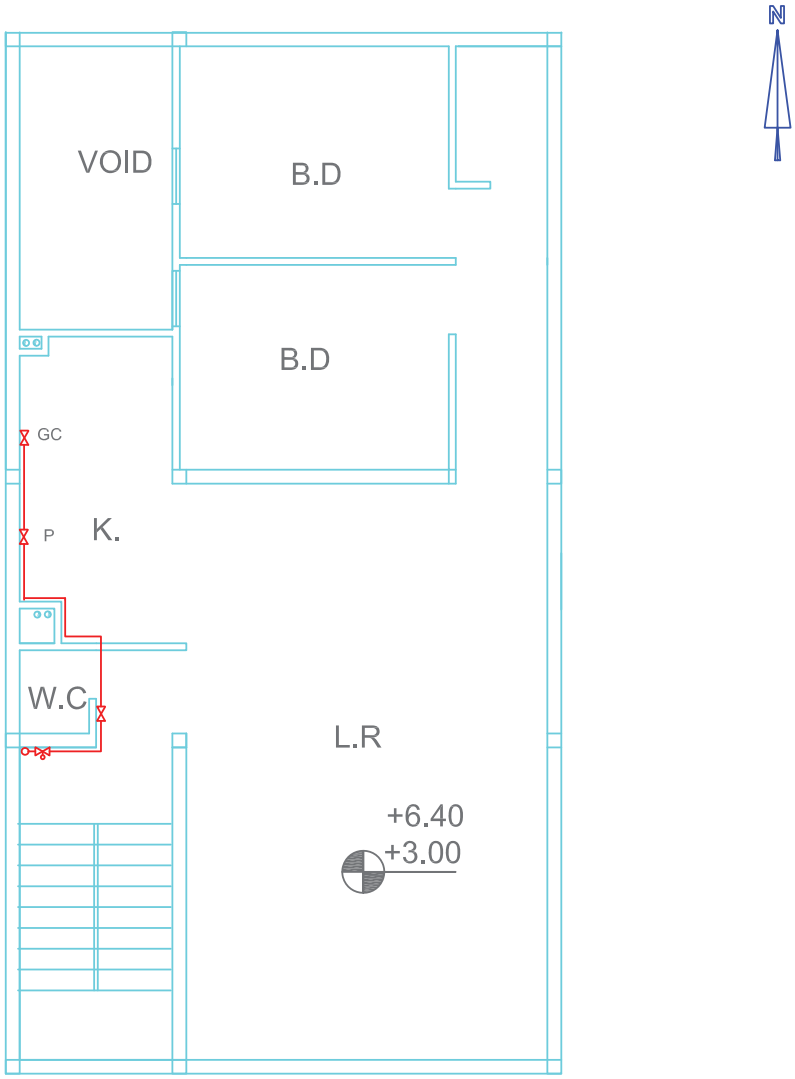

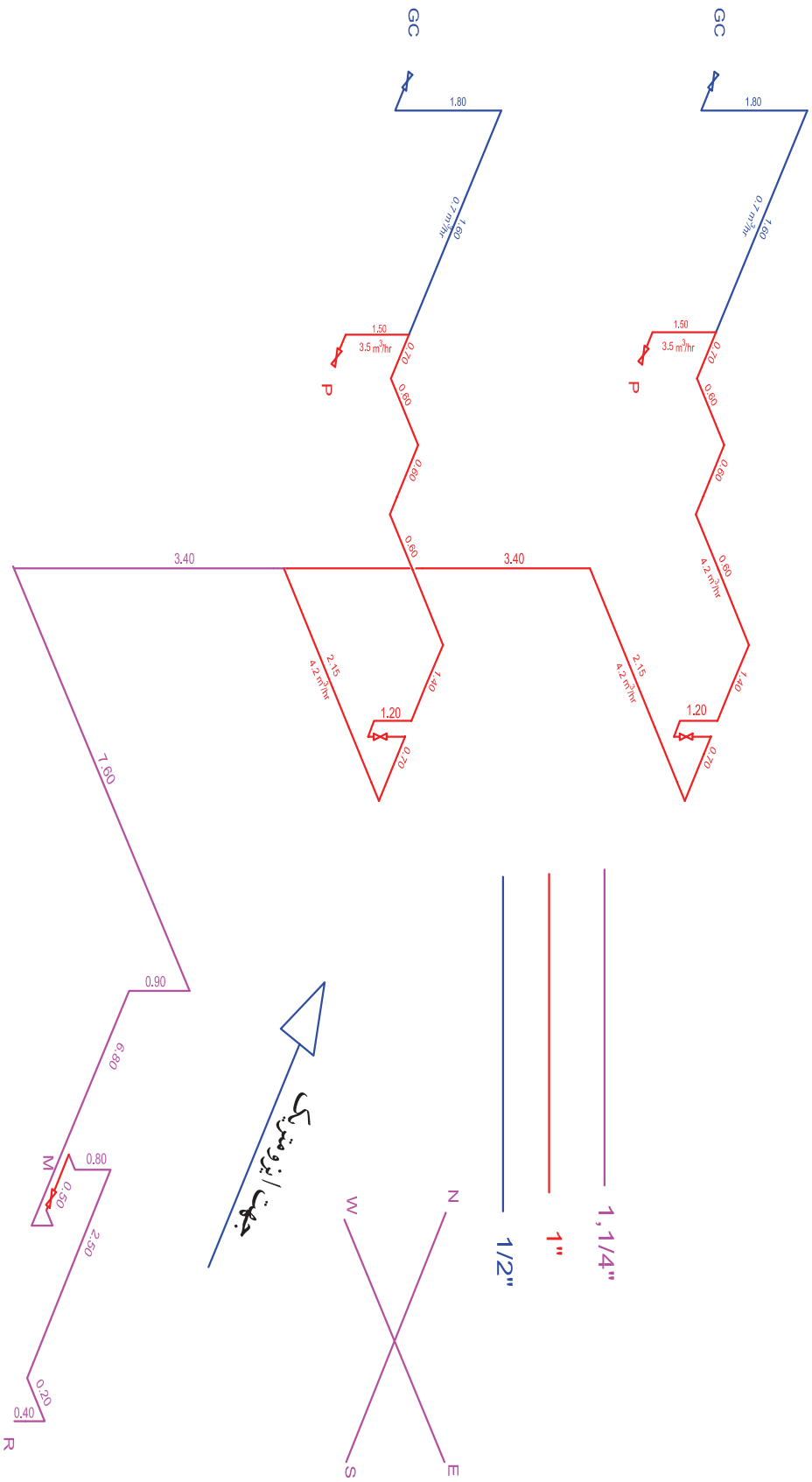

SC - 1:100

شکل ۱۳ــ۳ــب ــ پلان طبقه اوّل و دوم مقیاس $\frac{۱}{۱۰۰}$

شکل ۱۳ــ۳ــپ ــ نقشه ایزومتریک لوله‌کشی گازرسانی

۳ــ۳ــ نقشه‌کشی

۱ــ۳ــ۳ــ ترسیم پلان لوله‌کشی : برای ترسیم پلان نقشه‌های گاز مراحل زیر را انجام می‌دهیم :

۱ــ پلان ساختمان موردنظر با توجه به نقشه‌های معماری با مقیاس $\frac{۱}{۱۰۰}$ یا $\frac{۱}{۵۰}$ در محل تعیین بر روی شیت ترسیم می‌نماییم.

۲ــ وسایل گازسوز با علامت شیر و حروف اختصاری آن وسیله روی پلان مشخص می‌نماییم. دقت شود که شیر در جایی قرار گیرد که دسترسی به دودکش آسان باشد.

۳ــ ارتباط وسایل گازسوز را توسط لوله ترسیم می‌کنیم. به نحوی که مسیر لوله‌کشی کوتاهترین و ایمن‌ترین مسیر باشد.

۴ــ ترسیم لوله‌کشی را تا کنتور و رگولاتور ادامه می‌دهیم.

۵ــ در ساختمان‌های با کنتور مشترک یک شیر قطع و وصل در داخل هر واحد و یک عدد شیر قطع و وصل در بیرون واحد (برای دسترسی اهالی ساختمان) در نظر می‌گیریم.

۶ــ یک نمونه شیت لوله‌کشی مطابق با شکل ۶ــ۳ ترسیم و ذخیره می‌نماییم و نقشه‌ها را بر روی آن رسم می‌کنیم.

پلان‌های شکل‌های ۱۳ــ۳ با رعایت مراحل مذکور ترسیم شده است لازم به یادآوری است که در این ساختمان از کنتور مشترک استفاده شده است.

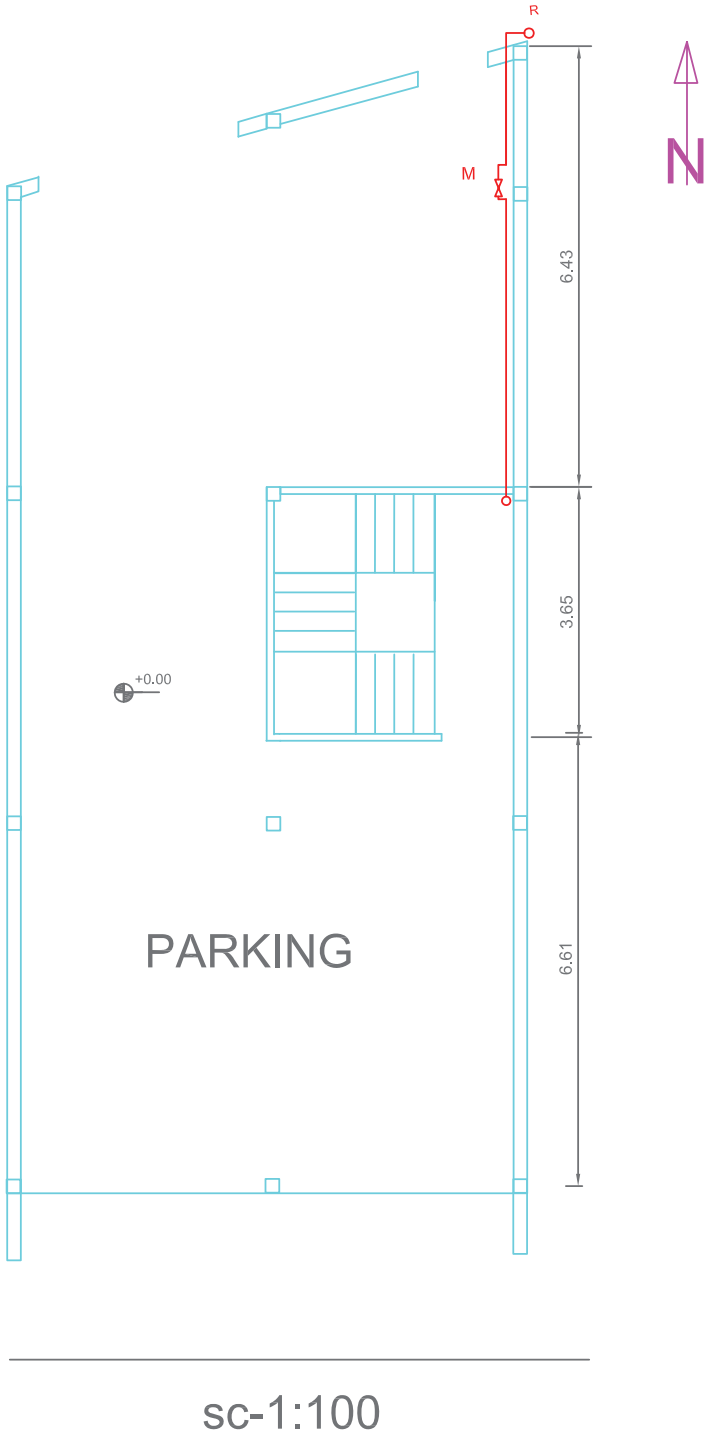

شکل ۱۴ــ۳ــ الف ــ پلان طبقه همکف مقیاس $\frac{۱}{۱۰۰}$

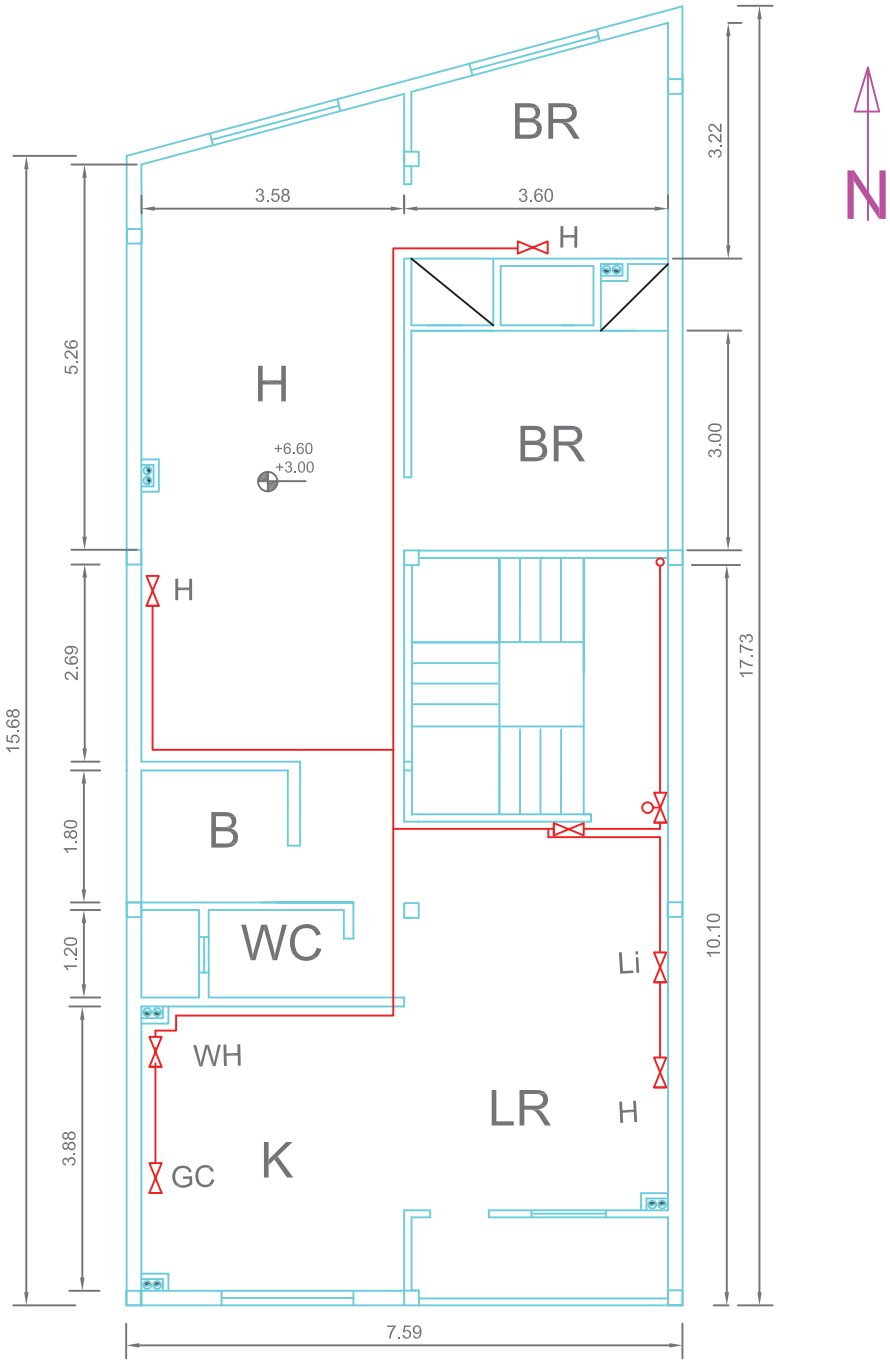

sc-1:100

شکل ۱۴ــ۳ــب ــ پلان طبقه اوّل و دوم مقیاس $\frac{۱}{۱۰۰}$

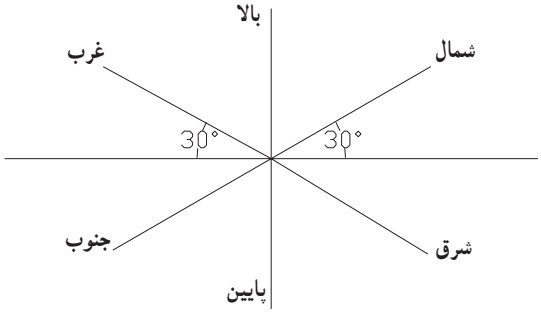

۲ــ۳ــ۳ــ ترسیم ایزومتریک لوله‌کشی : در ترسیم لوله‌کشی روی پلان مسیر لوله‌ها در دو جهت (دو بُعد) مشخص است، بنابراین مسیر بالارونده و یا پایین‌رونده لوله‌ها مشخص نخواهد شد. لذا برای مسیر دقیق لوله‌کشی نیاز به نقشه‌ای است که در سه جهت (۳ بُعدی) ترسیم شده باشد که یکی از روش‌های متداول سه بعدی، ترسیم نقشه ایزومتریک لوله‌کشی است. همانطوری‌که می‌دانیم جهات ایزومتریک، سه جهت است که دو جهت آن با خط افق زاویه °۳۰ درجه می‌سازند و جهت دیگر آن در راستای خط قائم است. در شکل ۱۵ــ۳ جهات ایزومتریک نشان داده شده است.

شکل ۱۵ــ۳ــ جهت‌های ایزومتریک در لوله‌کشی گاز

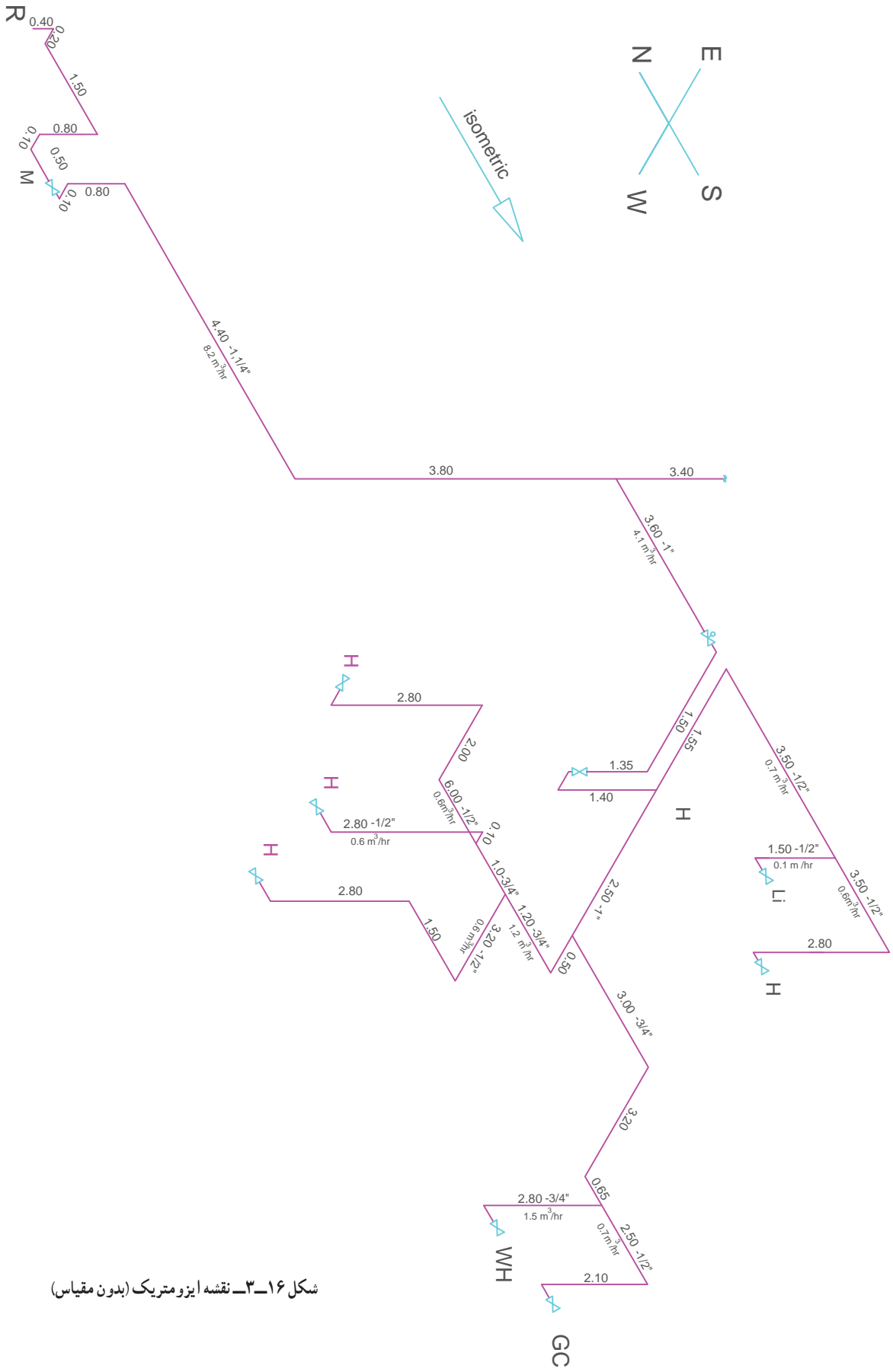

بنابراین برای ترسیم نقشه ایزومتریک، شروع لوله‌کشی (سرعلمک) و خاتمه لوله‌کشی (دورترین مسیر) را مشخص می‌کنیم. این مسیر را جهت ایزومتریک می‌نامیم. ترسیم از بالای رگولاتور در ارتفاع ۲۲۰ سانتی‌متری از کف زمین شروع می‌شود. (۱۷۰ سانتی‌متر ارتفاع سرعلمک از زمین + ۵۰ سانتی‌متر فاصله نصب رگولاتور)

چون ارتفاع پارکینگ ۲۶۰ سانتی‌متر است (۴۰ سانتی‌متر ضخامت سقف ــ ۳۰۰ سانتی‌متر فاصله کف پارکینگ تا کف طبقه اول) بنابراین ۴۰ سانتی‌متر لوله را از نقطه شروع به سمت بالا می‌رویم تا در ارتفاع زیر سقف پارکینگ قرار گیریم و سپس ۲۰ سانتی‌متر در جهت شرق ایزومتریک (سمت راست) ادامه می‌دهیم. در این وضعیت زیر سقف پارکینگ قرار داریم، به اندازه ۱۵۰ سانتی‌متر در جهت شمال ایزومتریک حرکت کرده به محل استقرار کنتور می‌رسیم. (اکنون در ارتفاع ۲۶۰ سانتی‌متری از کف پارکینگ قرار گرفته‌ایم) کنتور در ارتفاع ۱۸۰ سانتی‌متری از کف زمین باید باشد لذا به اندازه ۸۰ سانتی‌متر به سمت پایین می‌آییم تا در کد ارتفاعی کنتور قرار بگیریم. پس از نصب کنتور (لوله رابط کنتور) و نصب شیر قطع و وصل مجدداً به سمت بالا و به زیر سقف می‌رویم و سپس ترسیم لوله را به طول ۸۰۰ سانتی‌متر ادامه می‌دهیم. از این نقطه تا زیر سقف طبقه اول به سمت بالا می‌رویم به طول ۳۶۰ سانتی‌متر (۳۲۰ سانتی‌متر ارتفاع طبقه اول+ ۴۰ سانتی‌متر ضخامت سقف پارکینگ) قبل از ورود به واحد طبقه اول یک شیر قطع و وصل (قابل دسترس اهالی ساختمان) نصب نموده و سپس به واحد طبقه اول وارد می‌شویم. پس از ورود نیاز به یک شیر قطع و وصل جریان گاز در طبقه داریم که در ارتفاع ۱۸۰ سانتی‌متر قرار دارد پس باید ۱۴۰ سانتی‌متر از بالا به سمت پایین حرکت کنیم و شیر را نصب و سپس به سمت سقف حرکت می‌کنیم و به همین روش کار را ادامه داده تا تمام مسیر لوله‌کشی ترسیم گردد.

برای طبقه دوم مطابق طبقه اول انجام می‌دهیم با این تفاوت که ارتفاع لوله عمودی در سرویس پله به جای ۳۶۰ سانتی‌متر، ۷۲۰ سانتی‌متر قرار می‌دهیم و سایر مسیرها با طبقه اول یکسان است. با توجه به توضیحات، شکل ۱۶ــ۳ را ملاحظه کنید و در محل خود ترسیم کنید قابل ذکر است که با توجه به نوشتن اندازه طول لوله‌ها ضرورتی ندارد که نقشه‌های ایزومتریک با مقیاس ترسیم گردد.

شکل ۱۶ــ۳ــ نقشه ایزومتریک (بدون مقیاس)

۳ـ۳ـ۳ـ ترسیم نقشه‌های نمونه دیگر : برای یادگیری بیشتر پلان ساختمانی را در نظر می‌گیریم که دارای پیلوت و دو طبقه روی آن مطابق شکل ۱۷ـ۳ ترسیم شده است. در این نمونه از کنتور مجزا استفاده خواهد شد. مانند نمونه قبل محل استقرار وسایل گازسوز را روی پلان مشخص می‌نماییم. در هر طبقه وسایل گازسوز را با اتصال به یکدیگر ارتباط داده و سپس از هرطبقه به کنتور مربوط در پیلوت وصل می‌کنیم. توجه داشته باشیم که مسیر باید کوتاهترین و ایمن‌ترین باشد. کنتورها از یک کلکتور تغذیه می‌نمایند و کلکتور به رگولاتور که در خارج از ساختمان و در نزدیکی درب ورودی ساختمان است متصل می‌نماییم.

دراین نمونه قبل از هر کنتور یک عدد شیرسماوری قفل‌شونده نصب می‌گردد و در داخل و ورود به واحدها یک شیر قطع و وصل قرار می‌دهیم.

نقشه‌ها را بر روی شیت لوله‌کشی گاز مجدداً ترسیم نمایید و جدول‌های مربوطه را پُر کنید.

روش ترسیم نقشه ایزومتریک لوله‌ها مانند نمونه قبل است و تفاوت آن در تعداد کنتورها و لوله‌های مستقل برای هر واحد از کنتورهاست و هم‌چنین نحوه اجرای لوله‌کشی که زیرکار انجام شده است.

نقشه ایزومتریک لوله‌کشی برای دو طبقه یک جا ترسیم شده، که معمولاً توصیه می‌شود که نقشه ایزومتریک برای هر واحد به صورت مستقل ترسیم گردد. (به دلیل مستقل و مجزا بودن کنتورها و مالک‌ها)

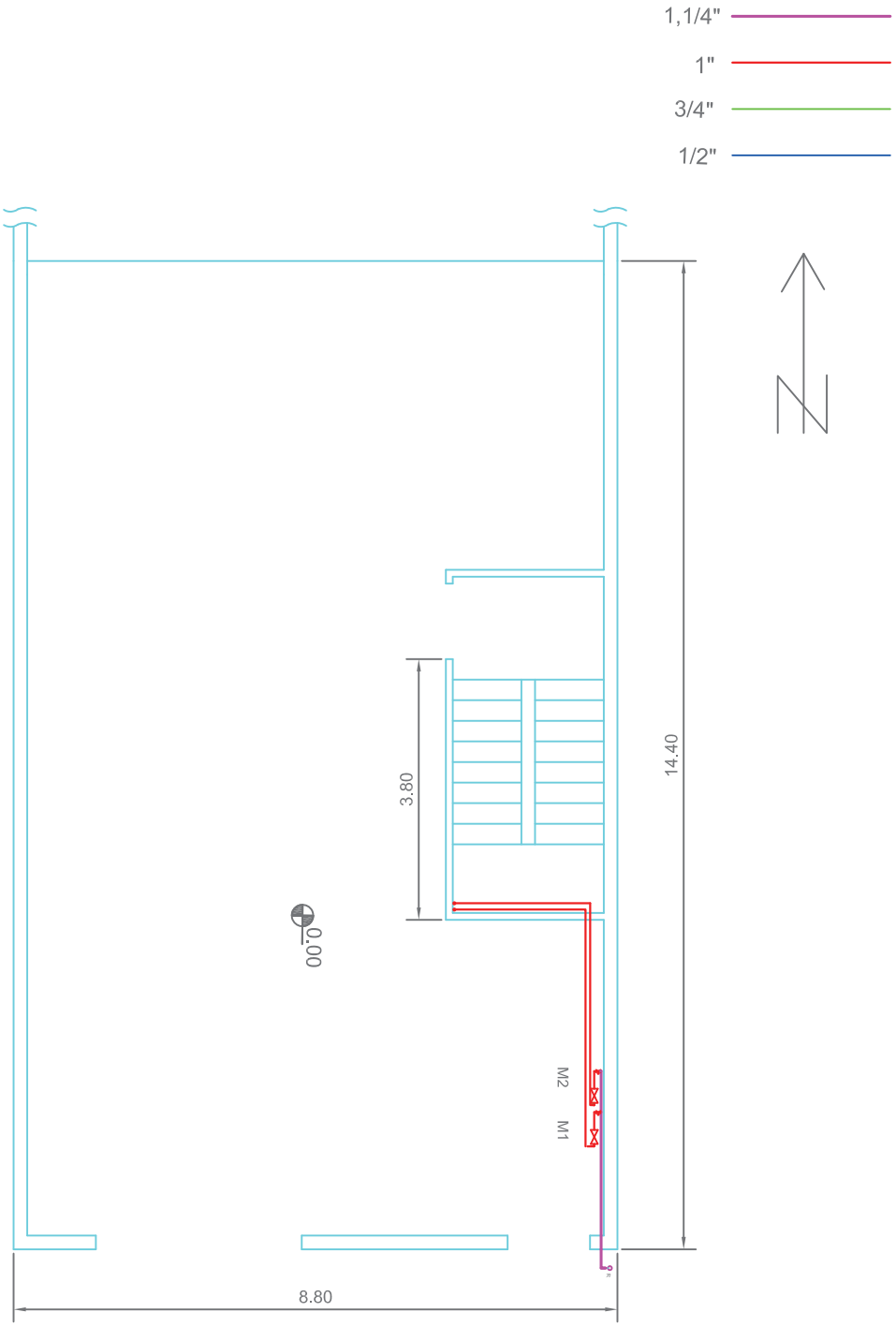

شکل ۱۷ــ۳ــ الف ــ پلان طبقه همکف ــ مقیاس $\frac{۱}{۱۰۰}$

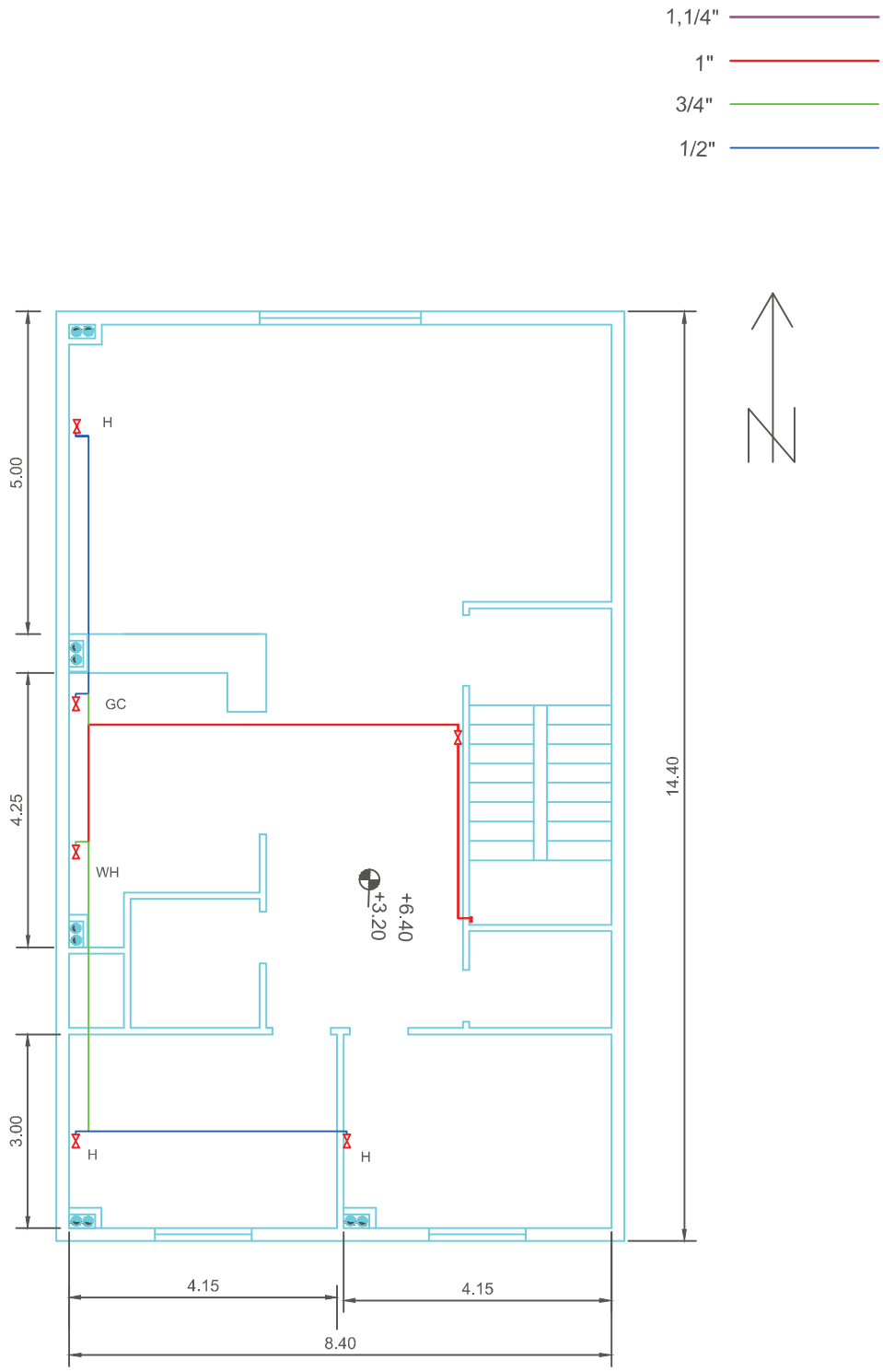

شکل ۱۷ــ۳ ــ ب ــ پلان طبقه اول ــ مقیاس $\frac{۱}{۱۰۰}$

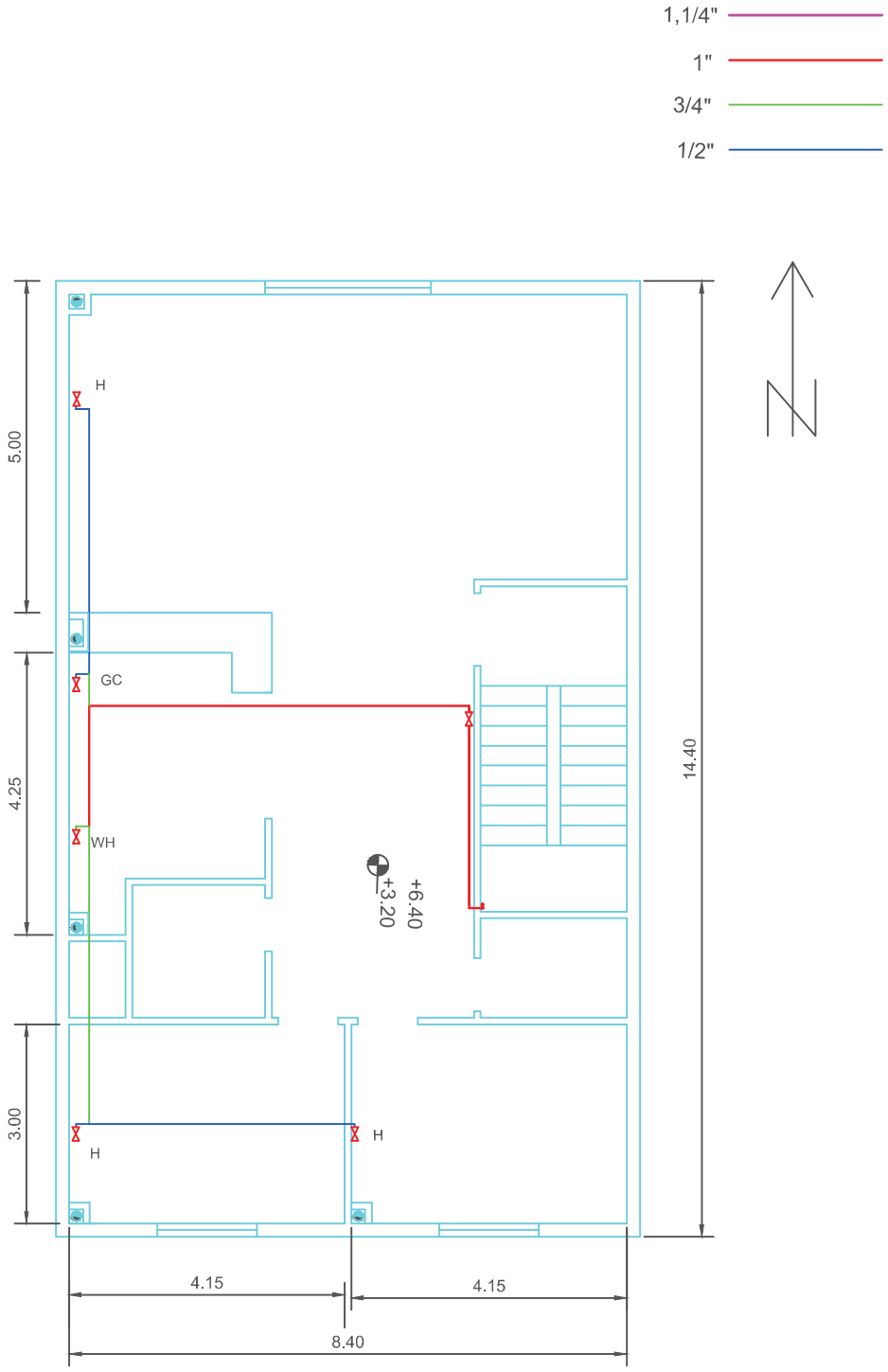

شکل ۱۷ــ۳ــ پ ــ پلان طبقه دوم ــ مقیاس $\frac{۱}{۱۰۰}$

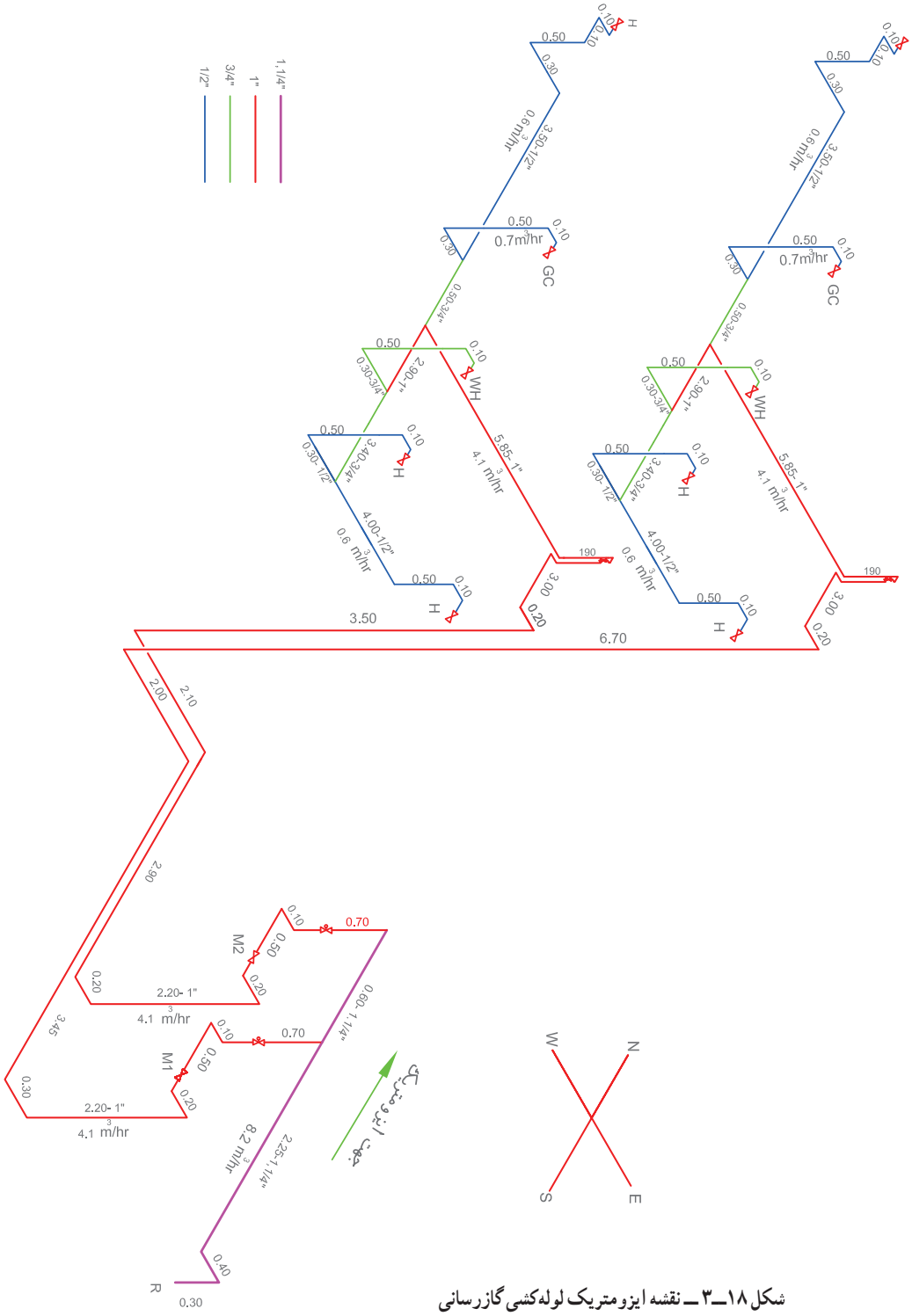

شکل ۱۸ــ۳ ــ نقشه ایزومتریک لوله‌کشی گازرسانی

تمرین ۱ــ پلان یک ساختمان مسکونی چهارطبقه داده شده است : ابتدا محل دودکش را تعیین کنید سپس طراحی لوله کشی گاز ساختمان را با تعیین محل دودکش‌ها و با توجه به موقعیت علمک و درنظر گرفتن یک کنتور مشترک انجام دهید. نقشه‌ها را با استفاده از نرم‌افزار اتوکد بر روی شیت ویژه لوله‌کشی انجام دهید و جدول‌های مربوطه را پُر کنید.

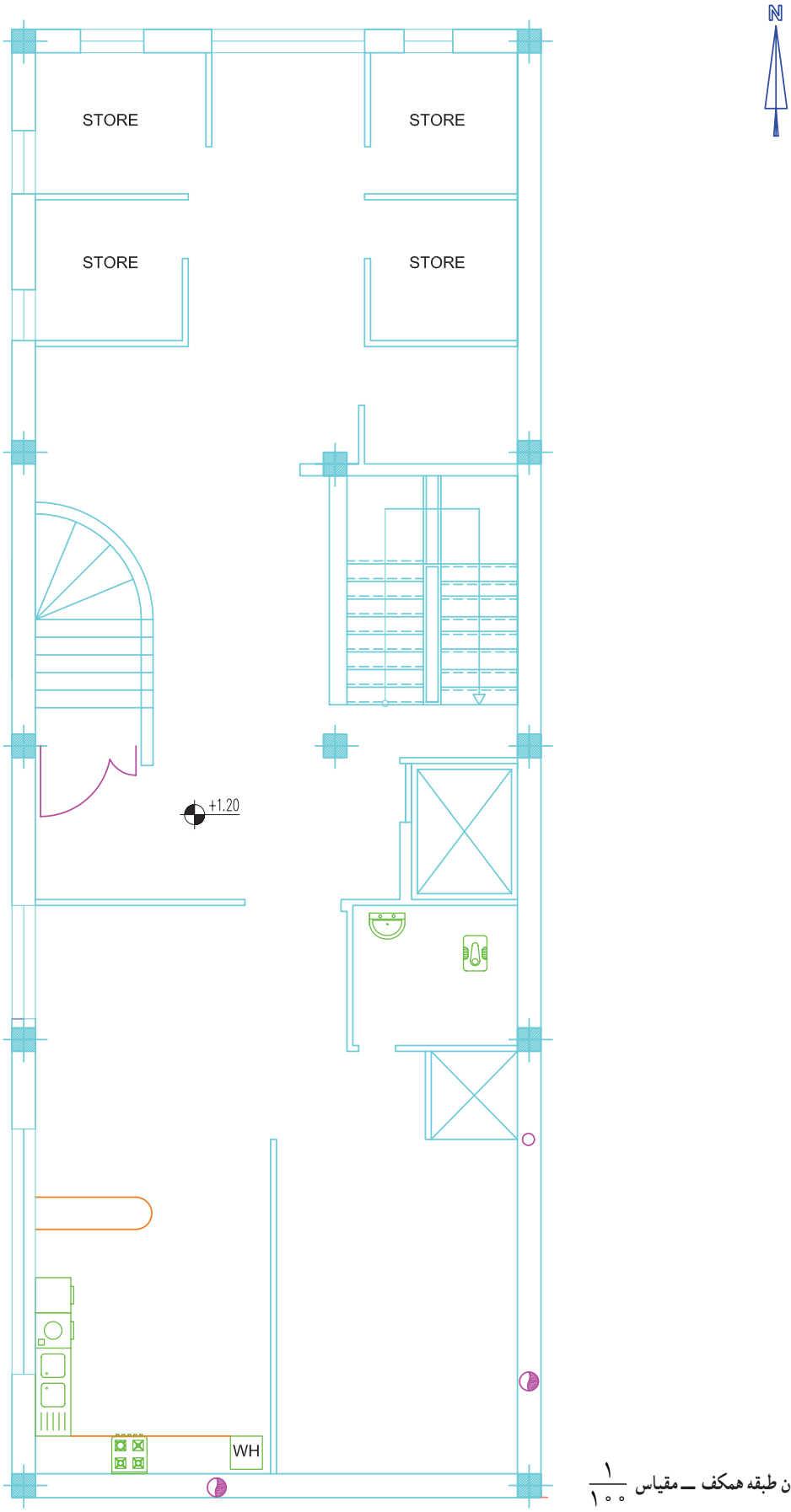

شکل ۱۹ــ۳ ــ الف ــ پلان طبقه همکف ــ مقیاس $\frac{۱}{۱۰۰}$

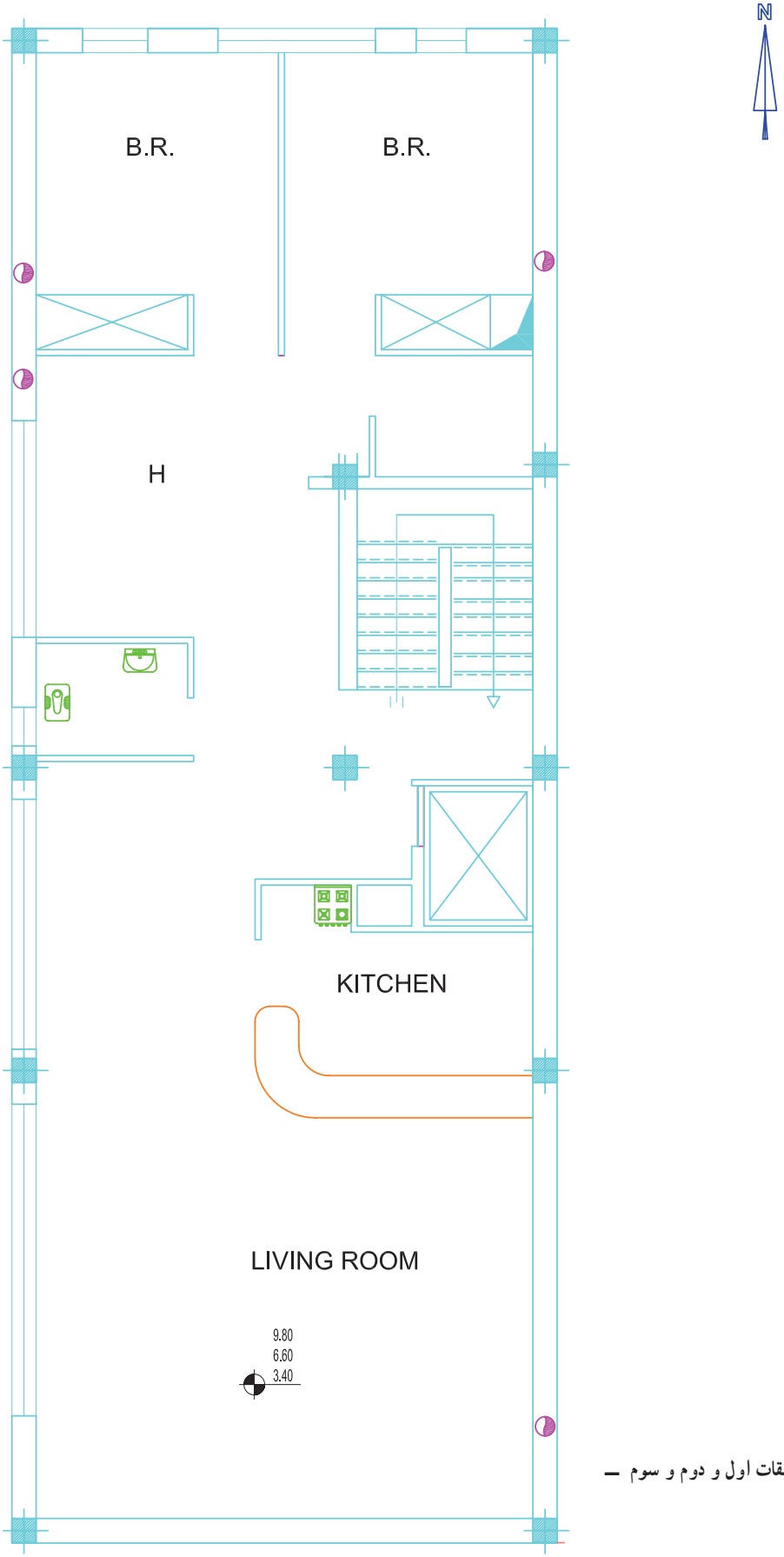

شکل ۱۹ــ۳ ــ ب ــ پلان طبقات اول و دوم و سوم ــ

مقیاس $\frac{۱}{۱۰۰}$

تمرین ۲ــ پلان یک ساختمان مسکونی ۵ طبقه داده شده است : طراحی لوله‌کشی گاز ساختمان را با توجه به موقعیت علمک و درنظر گرفتن کنتور مجزا برای هر واحد مسکونی انجام دهید.

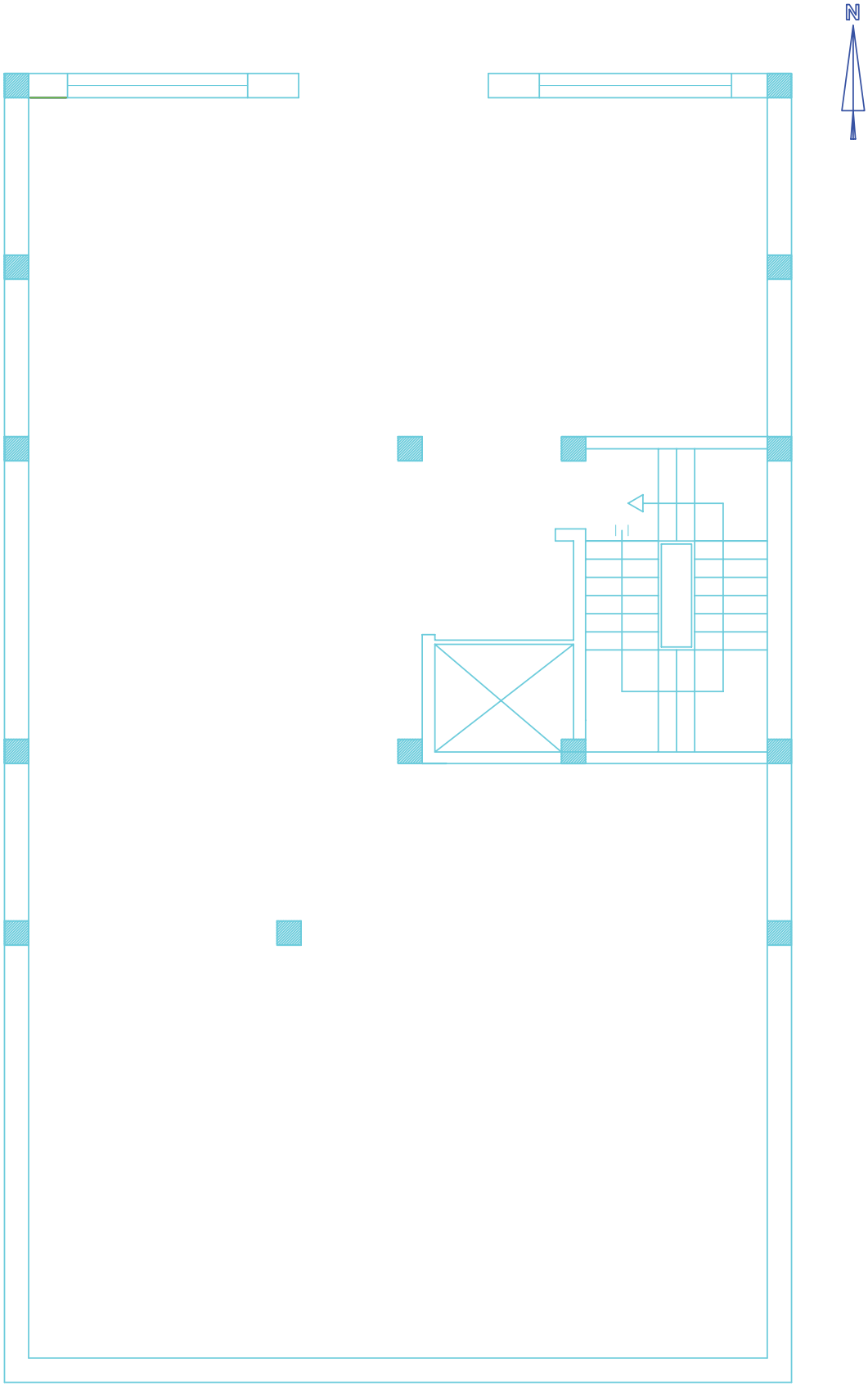

شکل ۲۰ــ۳ــ الف ــ پلان طبقه همکف ــ مقیاس $\frac{۱}{۱۰۰}$

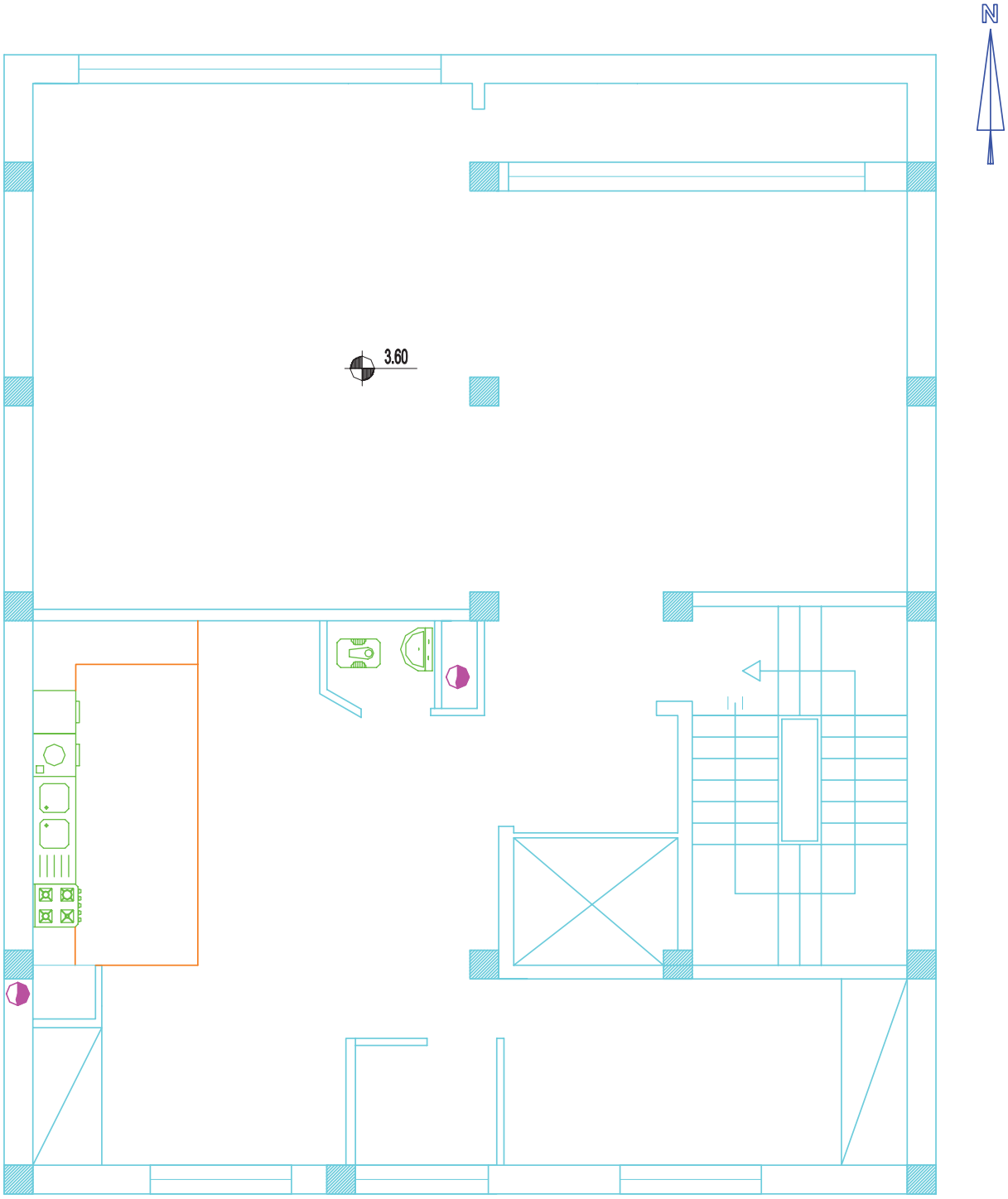

شکل ۲۰ــ۳ــ ب ــ پلان طبقهٔ اول ــ مقیاس $\frac{۱}{۱۰۰}$

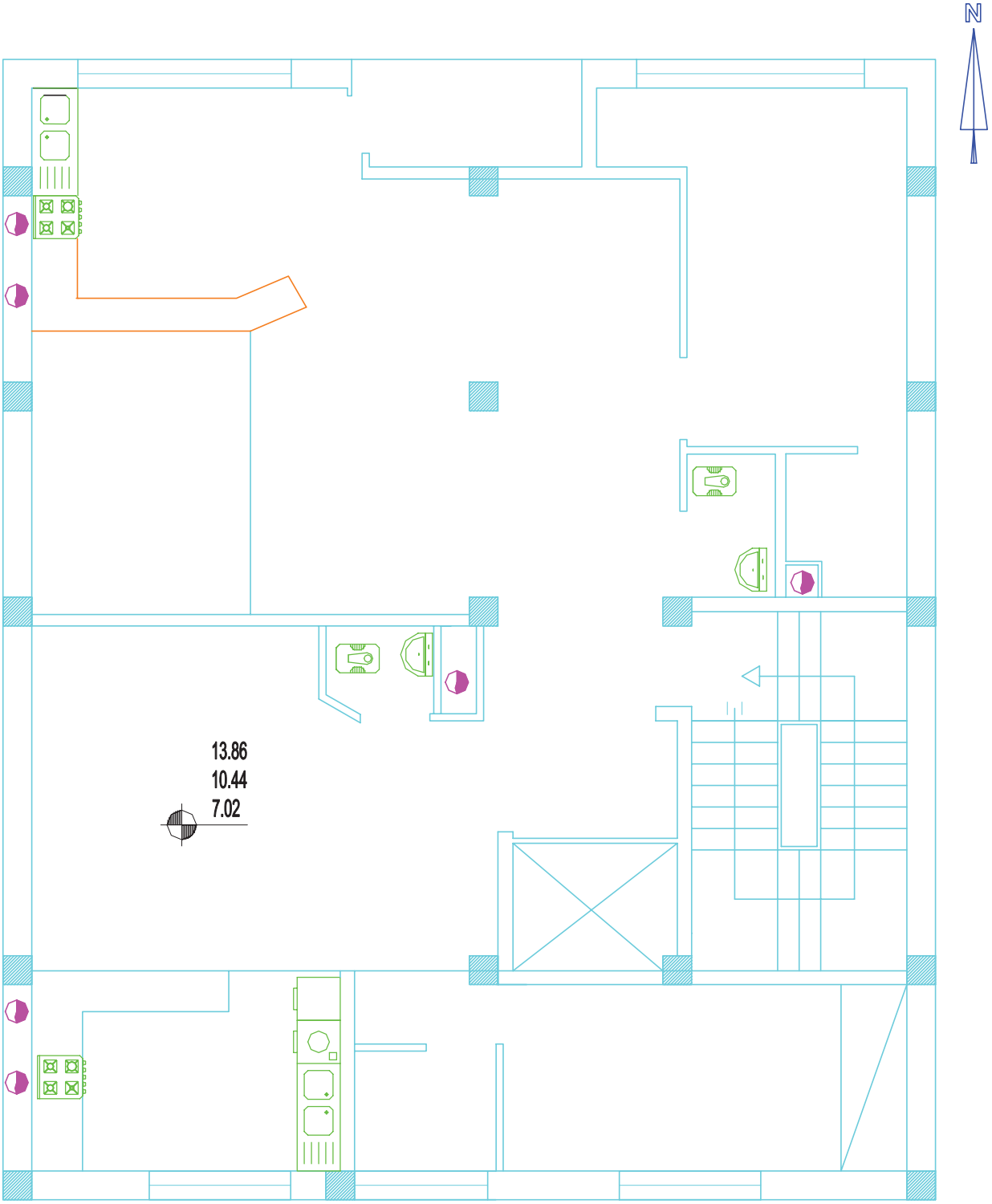

شکل ۲۰ــ۳ــ پ ــ پلان طبقات دوم وسوم ــ مقیاس $\frac{۱}{۱۰۰}$

فصل چهارم

نقشه‌کشی تأسیسات آتش‌نشانی

هدف‌های رفتاری : پس از پایان آموزش این فصل از هنرجو انتظار می‌رود :

۱ــ نقشه‌های تأسیسات آتش‌نشانی را توضیح دهد.

۲ــ نقشه‌های تأسیسات آتش‌نشانی را ترسیم کند.

۳ــ نقشه جزییات نصب جعبه آتش‌نشانی را توضیح دهد.

۴ــ نقشه جزییات نصب کپسول آتش‌نشانی را توضیح دهد.

۴ــ نقشه‌کشی تأسیسات آتش‌نشانی

۱ــ۴ــ نقشه‌خوانی

۱ــ۱ــ۴ــ نقشه‌خوانی نمونه ۱ سیستم خشک :

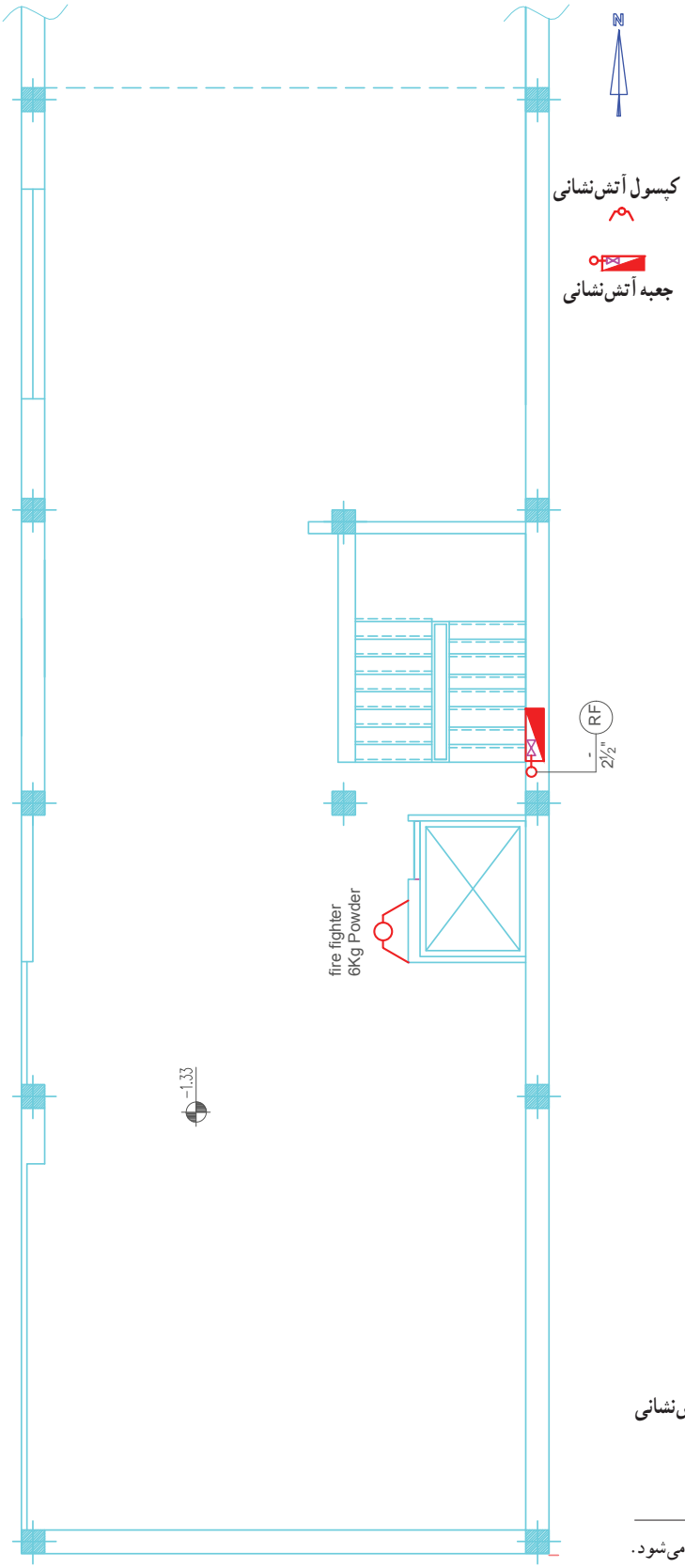

در شکل‌های ۱ــ۴ پلان لوله‌کشی و کپسول‌های آتش‌نشانی یک ساختمان مسکونی که دارای زیرزمین و همکف و چهارطبقه روی آن است ترسیم شده است. همانطوری‌که ملاحظه می‌شود هر طبقه در کنار هر راه‌پله یک جعبه آتش‌نشانی (Fire box) و یک کپسول پودر ۶ کیلوگرمی در نظر گرفته شده و در کنار هر آشپزخانه داخل واحد طبقات یک عدد کپسول ۴ کیلوگرمی پودر قرار داده شده است. جعبه‌های آتش‌نشانی طبقات توسط یک لوله $۲\frac{۱}{۲}''$ به هم ارتباط دارند و سپس توسط یک لوله $۲\frac{۱}{۲}''$ به کنار ورودی ساختمان به شیر دو کوپلینگ متصل[۱] است. شکل ۱ــ۴ ت رایزر دیاگرام لوله‌کشی آتش‌نشانی را نشان می‌دهد که در این شکل نحوه اتصال لوله‌کشی ساختمان به جعبه‌ها در طبقات و به شیر دوکوپلینگ در خارج از ساختمان مشخص شده است. در رایزر دیاگرام در پایین‌ترین لوله قائم یک شیر تخلیه آب و در انتها یک شیر هواگیری اتوماتیک در نظر گرفته شده است. این سیستم لوله‌کشی را سیستم خشک گویند. چون همیشه داخل لوله‌ها آب نیست و به هنگام آتش‌سوزی از طریق شیر دوکوپلینگ به ماشین آتش‌نشانی متصل می‌گردد.

شکل ۱ــ۴ ــ الف ــ پلان لوله‌کشی آب و کپسول آتش‌نشانی

زیرزمین ــ مقیاس $\frac{۱}{۱۰۰}$

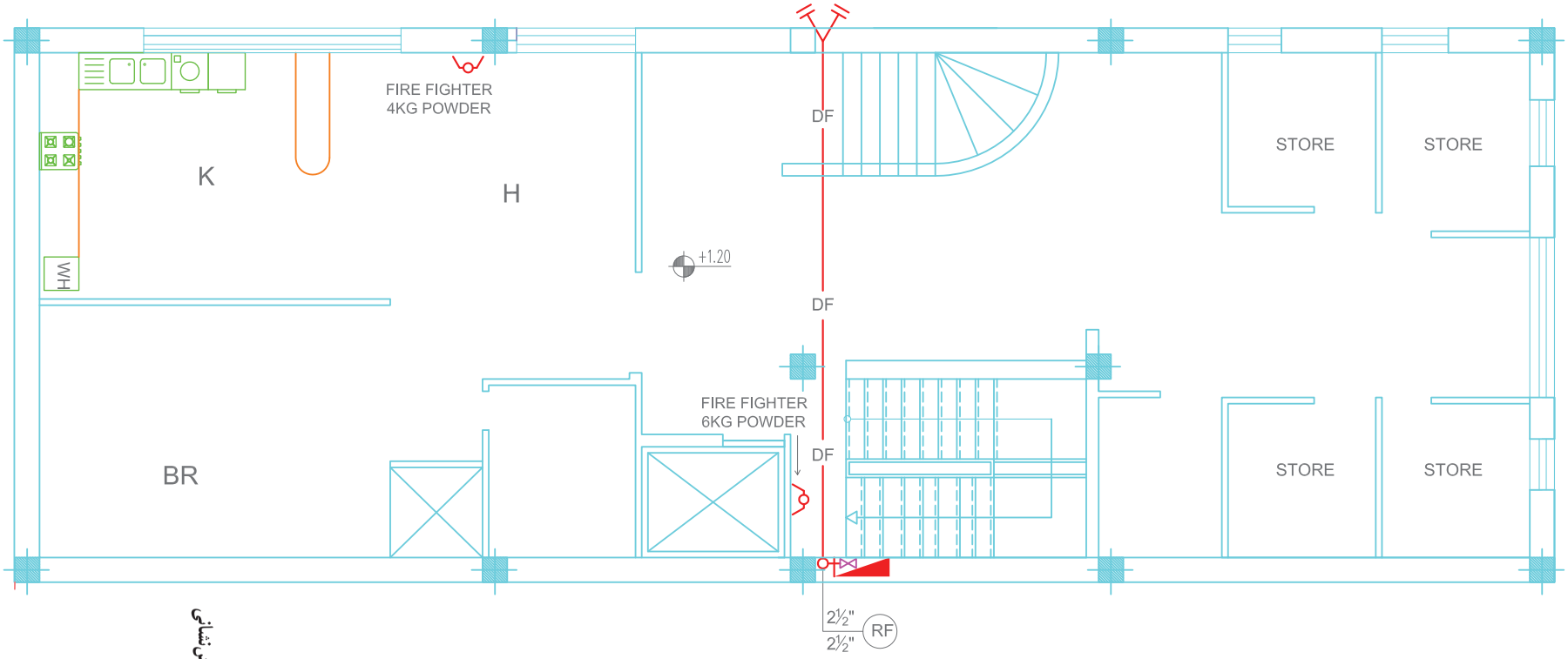

۱ــ شیری که دارای دو محل اتصال به ماشین آتش‌نشانی و در کنار در ورودی نصب می‌شود.

محل اتصال به ماشین آتش‌نشانی

لوله آتش‌نشانی
کپسول آتش‌نشانی
جعبه آتش‌نشانی
شیر دوقلو

شکل ۱ـ۴ ـ ب ـ پلان لوله‌کشی آب آتش‌نشانی
مقیاس ۱/۱۰۰

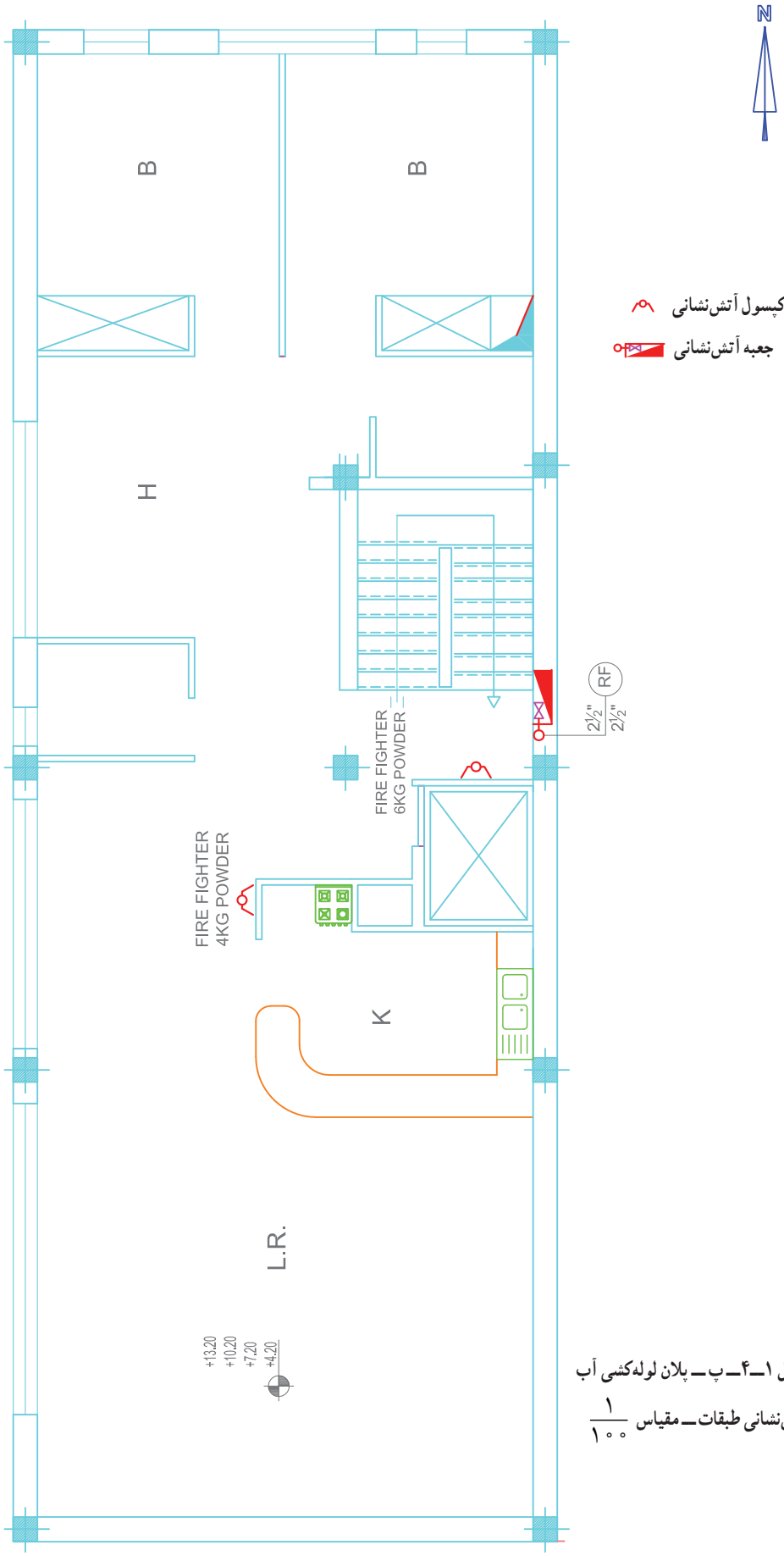

شکل ۱ــ۴ــ پ ــ پلان لوله‌کشی آب آتش‌نشانی طبقات ــ مقیاس $\frac{۱}{۱۰۰}$

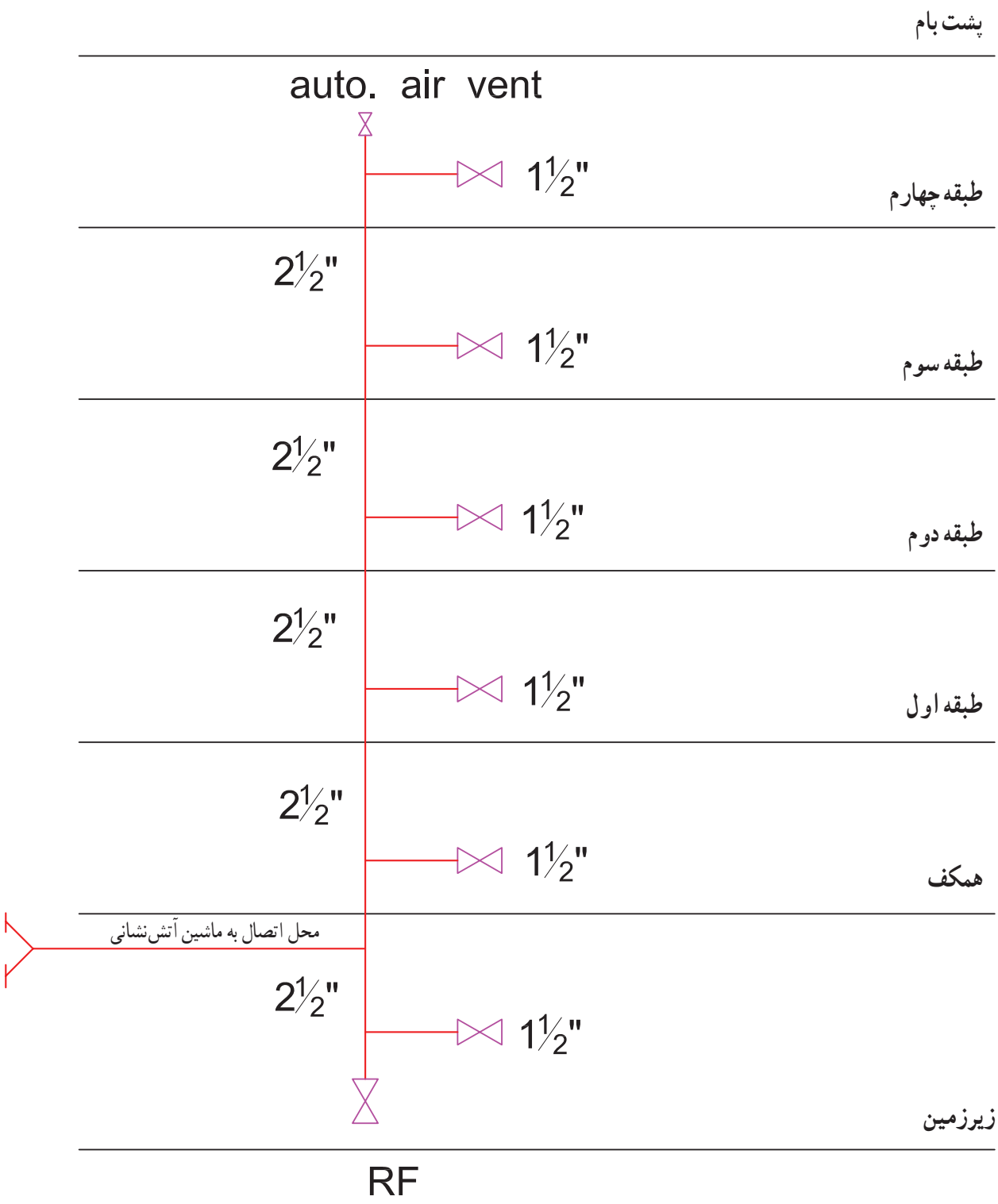

شکل ۱ــ۴ــت ــ رایزر دیاگرام لوله‌کشی آتش‌نشانی ــ مقیاس $\frac{۱}{۱۰۰}$

۲ـ۱ـ۴ـ نقشه‌خوانی نمونه ۲ : در این نمونه مطابق شکل ۲ـ۴ علاوه بر این‌که لوله‌کشی به ماشین آتش‌نشانی متصل می‌گردد به مخزن ذخیره آب و بوستر پمپ آتش‌نشانی نیز متصل می‌گردد. ساختمان مسکونی و دارای ۳ طبقه روی پیلوت است. در پیلوت مخزن ذخیره پمپ‌ها قرار دارد. بنابراین سیستم لوله‌کشی از دو جهت تغذیه می‌گردد و توسط دو شیر یک‌طرفه، یکی بعد از شیر دوکوپلینگ و دیگری در بعد از پمپ قرار دارد. یکی از پمپ‌ها به عنوان رزرو درنظر گرفته شده و یک عدد کپسول ۴ کیلویی پودر در محل پمپ‌خانه درنظر گرفته شده است.

تفاوت دیگری که نسبت به نمونه ۱ دارد در جعبه‌های آتش‌نشانی است که دو لوله به آن وارد می‌شود. لوله‌ای به قطر $1''$ مربوط به هوزریل (شیلنگ و قرقره) است که دارای یک شیرفلکه $1''$ و شیلنگ $\frac{3}{4}''$ است و لوله به قطر $1\frac{1}{2}''$ به شیر هایدرانت جعبه متصل شده است که به هنگام آتش‌سوزی سازمان آتش‌نشانی برای اطفاء حریق از آن استفاده می‌کند و از شیلنگ $\frac{3}{4}''$ برای خاموش نمودن آتش توسط اهالی ساختمان به کار می‌رود.

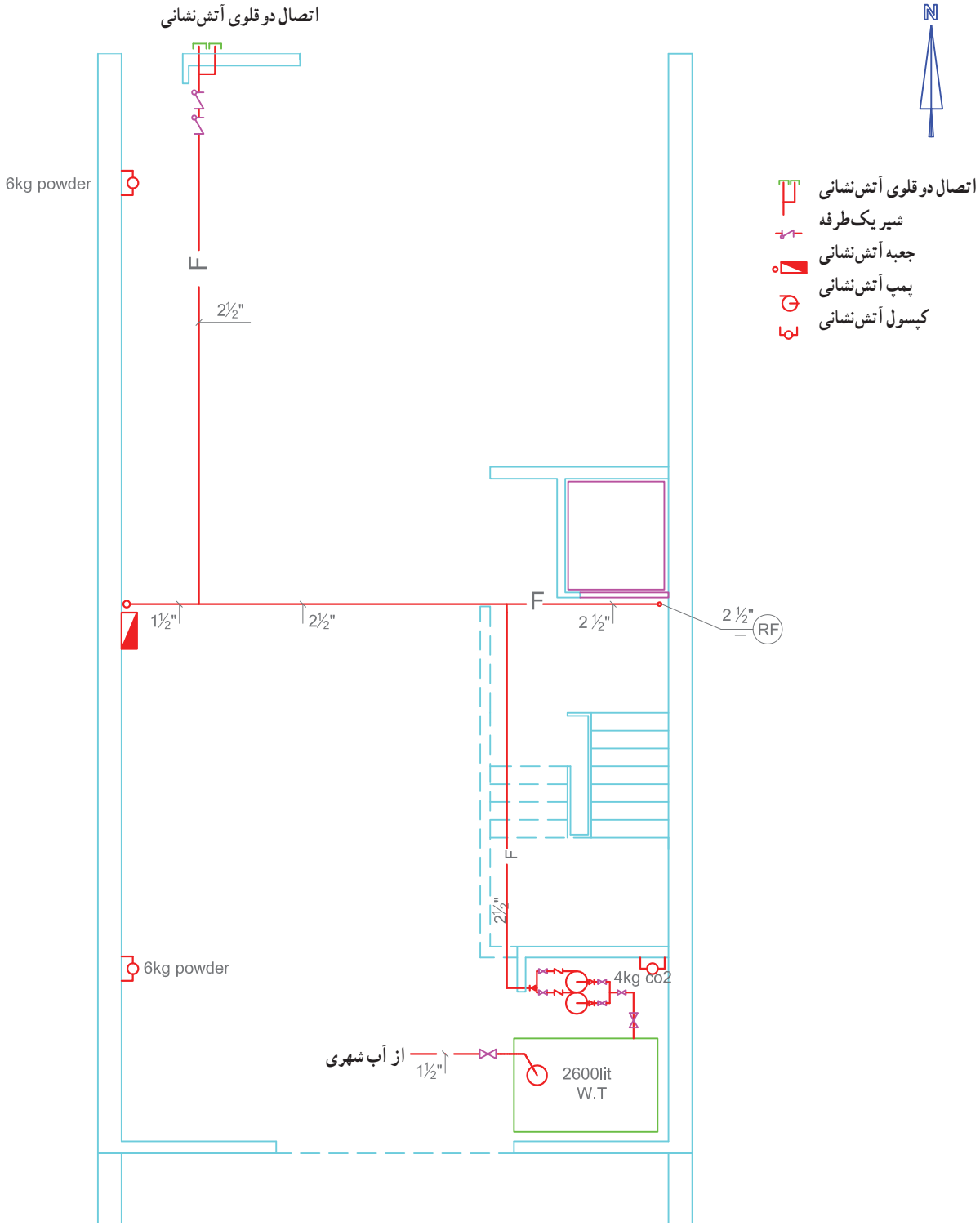

شکل ۲ــ۴ــ الف ــ پلان لوله‌کشی آب آتش‌نشانی طبقه همکف ــ مقیاس $\frac{۱}{۱۰۰}$

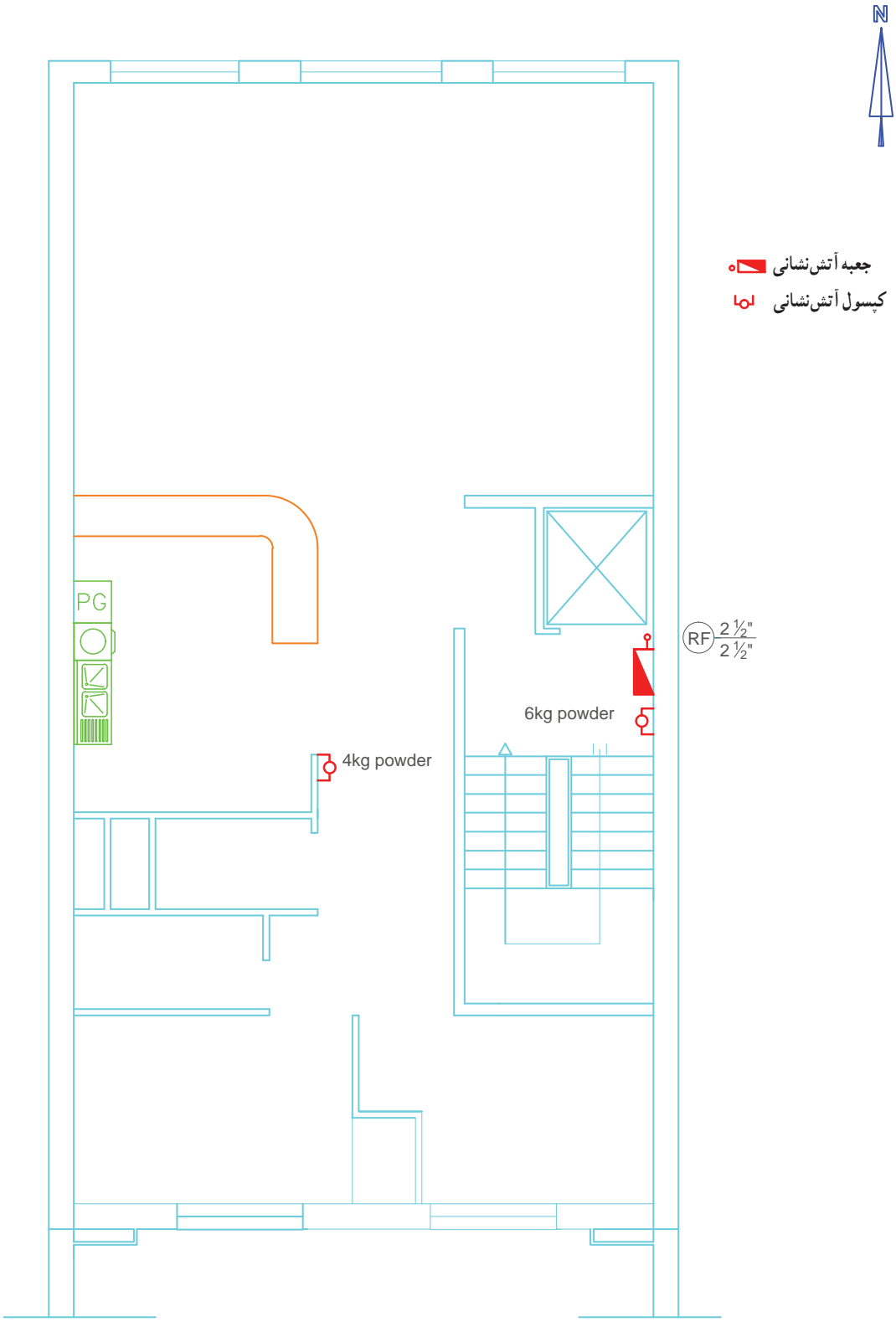

شکل ۲ــ۴ــ ب ــ پلان لوله‌کشی آب آتش‌نشانی طبقات ــ مقیاس $\frac{۱}{۱۰۰}$

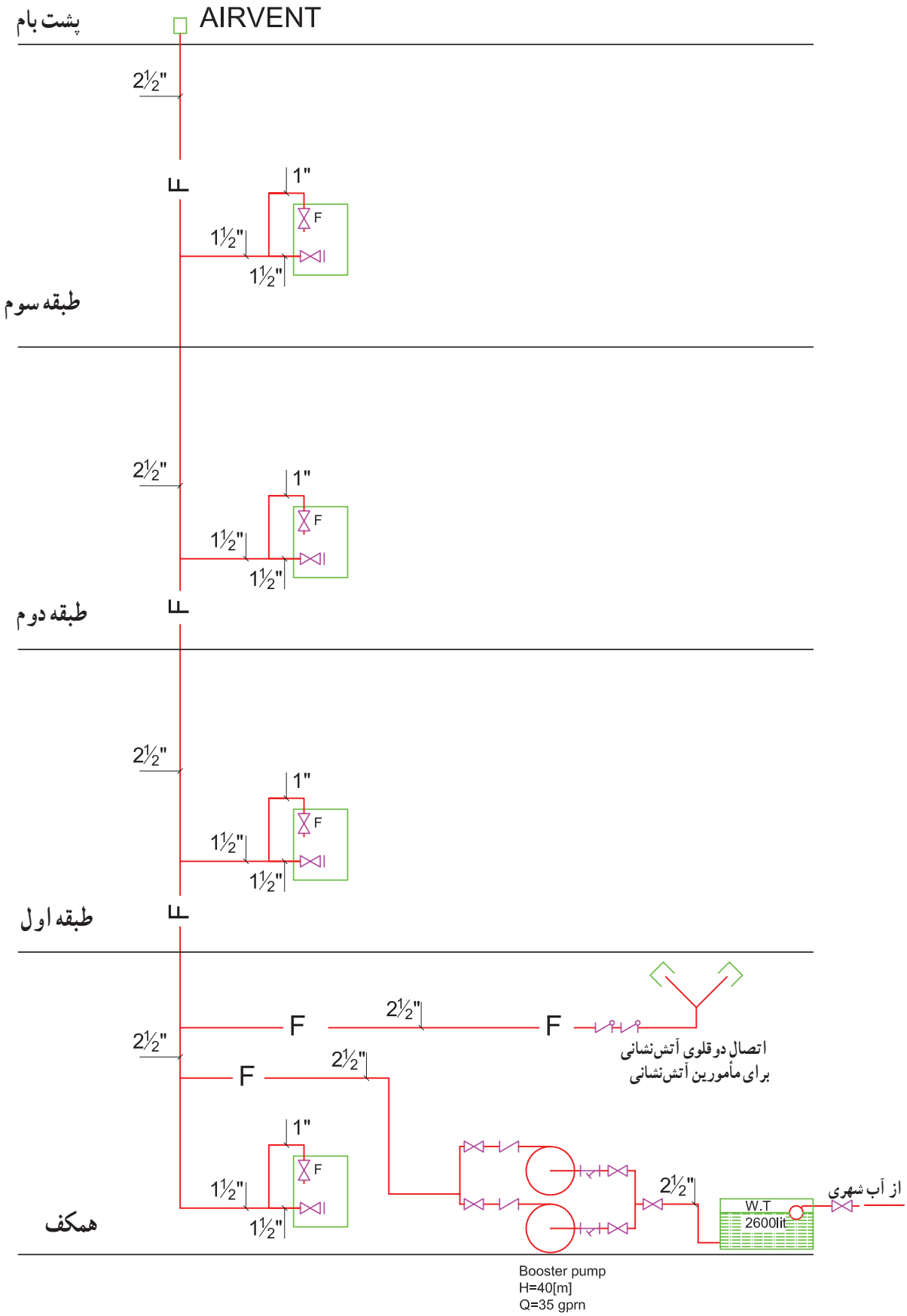

شکل ۲ــ۴ ــ پ ــ رایزر دیاگرام لوله‌کشی آب آتش‌نشانی

۲ــ۴ــ نقشه‌کشی

پلان یک ساختمان مسکونی ۴ طبقه داده شده است: سیستم آتش‌نشانی (آبی و کپسول) را ترسیم نمایید. برای ترسیم لوله‌کشی ابتدا محل جعبه‌ها را روی پلان مشخص می‌کنیم. برای هرطبقه یک جعبه آتش‌نشانی (Fire box) و در کنار هر جعبه یک عدد کپسول ۶ کیلویی پودر قرار می‌دهیم. جعبه‌ها بایستی قابل دسترس اهالی ساختمان و خارج از منطقه آتش و بعد از درب ضد حریق قرار گیرند.

محل قرارگیری کپسول‌ها در فضاهای موتورخانه، اتاقک آسانسور و محل استقرار با تابلوهای برق و کپسول‌ها از نوع CO_2 می‌باشد. در فضای هر آشپزخانه یک عدد کپسول ۴ کیلویی پودر قرار می‌دهیم، سپس محل استقرار مخزن ذخیره و بوستر پمپ‌ها و شیر دوکوپلینگ (قابل اتصال به ماشین آتش‌نشانی) را روی پلان مشخص می‌کنیم. جعبه‌ها را توسط لوله‌ای به قطر $1\frac{1}{2}''$ به شبکه لوله‌کشی (رایزر) ارتباط می‌دهیم و هم‌چنین اتصال رایزر به مخزن ذخیره و بوستر پمپ‌ها و شیر دوکوپلینگ در روی پلان‌ها ترسیم می‌کنیم به طوری‌که اگر آب از بوستر پمپ هدایت شود وارد شیر دوکوپلینگ نشود و چنان‌چه آب از طریق شیر دوکوپلینگ هدایت شود وارد بوستر پمپ نگردد. برای این کار از شیر یکطرفه استفاده می‌شود که بعد از پمپ‌ها و شیر دوکوپلینگ قرار می‌دهیم.

بعد از ترسیم لوله‌کشی روی پلان‌ها نسبت به ترسیم رایزر دیاگرام اقدام می‌کنیم.

برای ترسیم رایزر دیاگرام یک لوله قائم به قطر $2\frac{1}{2}''$ به اندازه ارتفاع طبقات ترسیم می‌کنیم. در انتهای لوله قائم یک سوپاپ تخلیه هوا (air vent) و در پایین لوله قائم یک شیر تخلیه تعبیه می‌کنیم و جعبه آتش‌نشانی طبقات را توسط یک لوله $1\frac{1}{2}''$ به لوله قائم (رایزر) وصل می‌کنیم. شکل‌های ۳ــ۴ پلان طبقات و رایزر دیاگرام لوله‌کشی اطفای حریق را نشان می‌دهد.

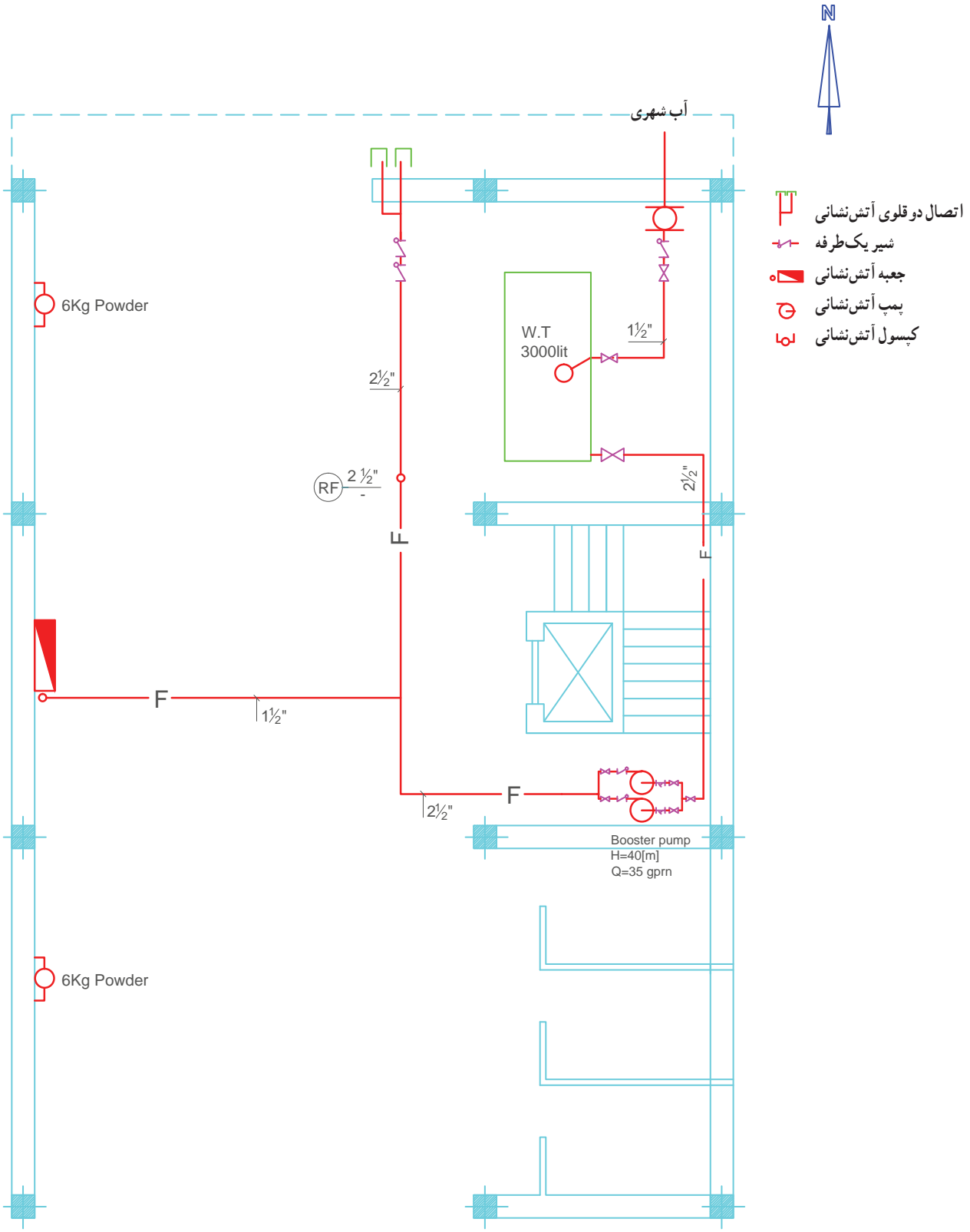

شکل ۳ــ۴ ــ الف ــ پلان لوله‌کشی آب آتش‌نشانی طبقه همکف ــ مقیاس $\frac{۱}{۱۰۰}$

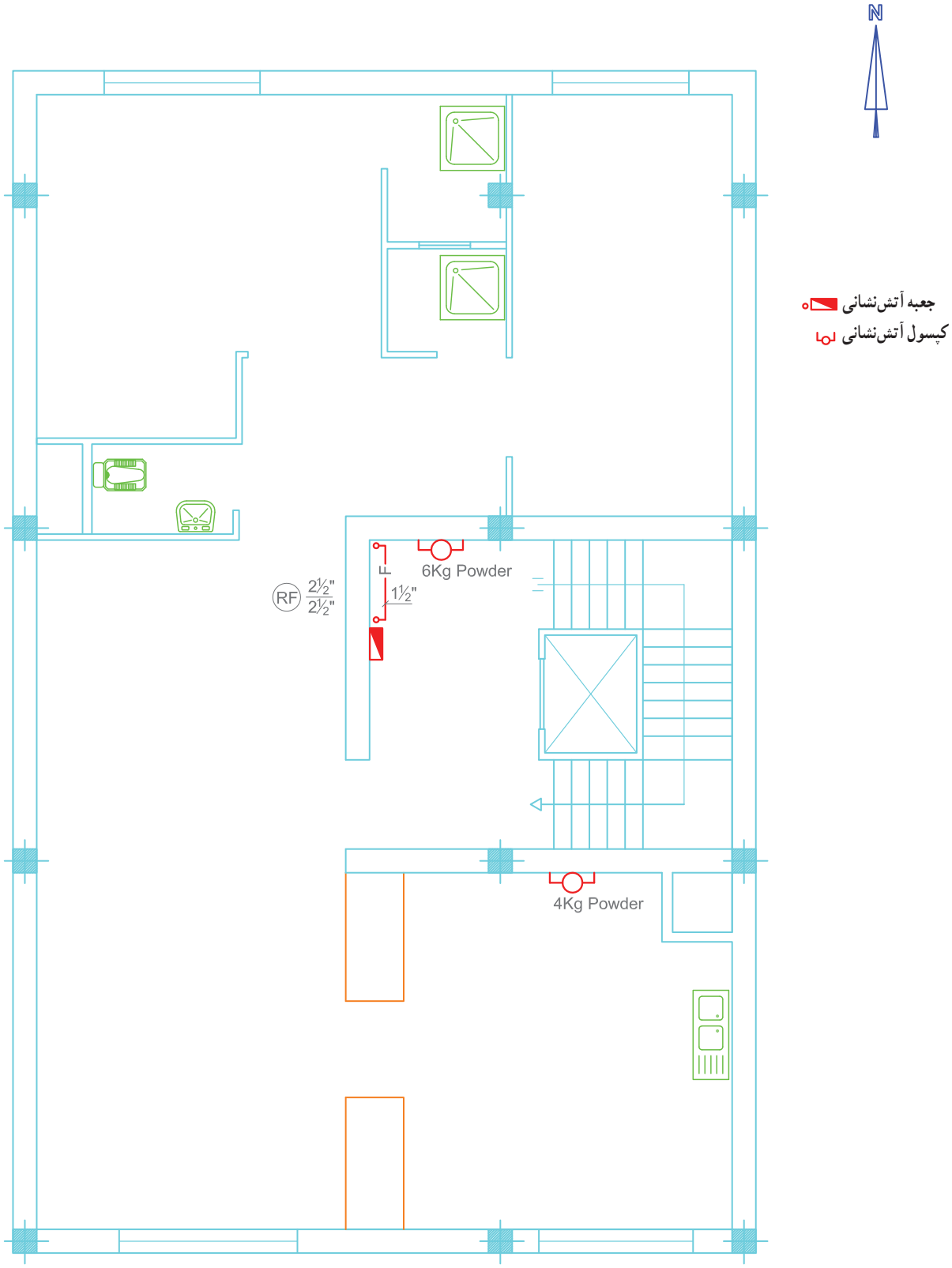

شکل ۳ــ۴ ــ ب ــ پلان لوله‌کشی آب آتش‌نشانی طبقات ــ مقیاس $\frac{۱}{۱۰۰}$

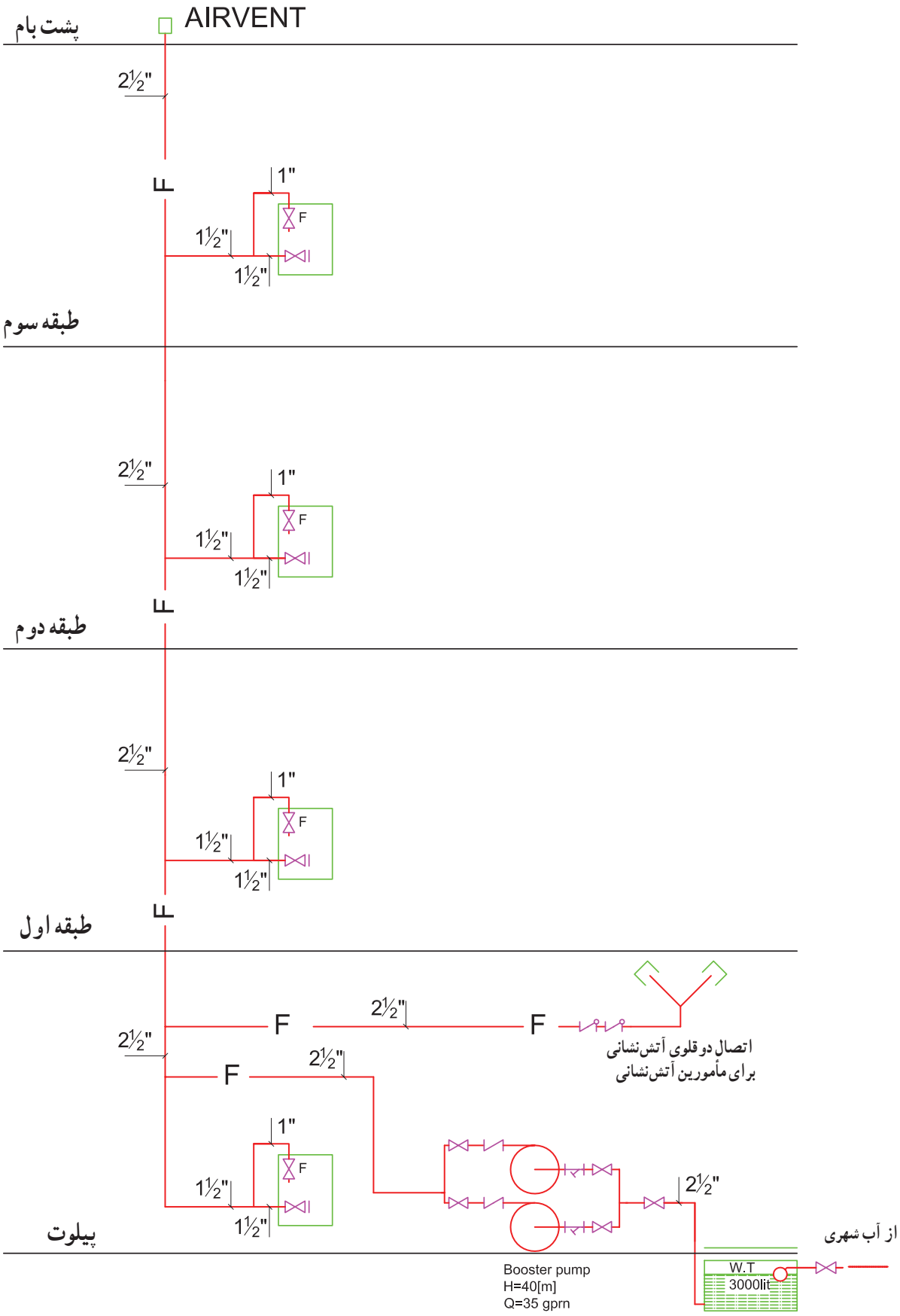

شکل ۳ــ۴ ــ پ ــ رایزر دیاگرام لوله‌کشی آب آتش‌نشانی

۳ـ۴ـ نقشه‌های جزییات

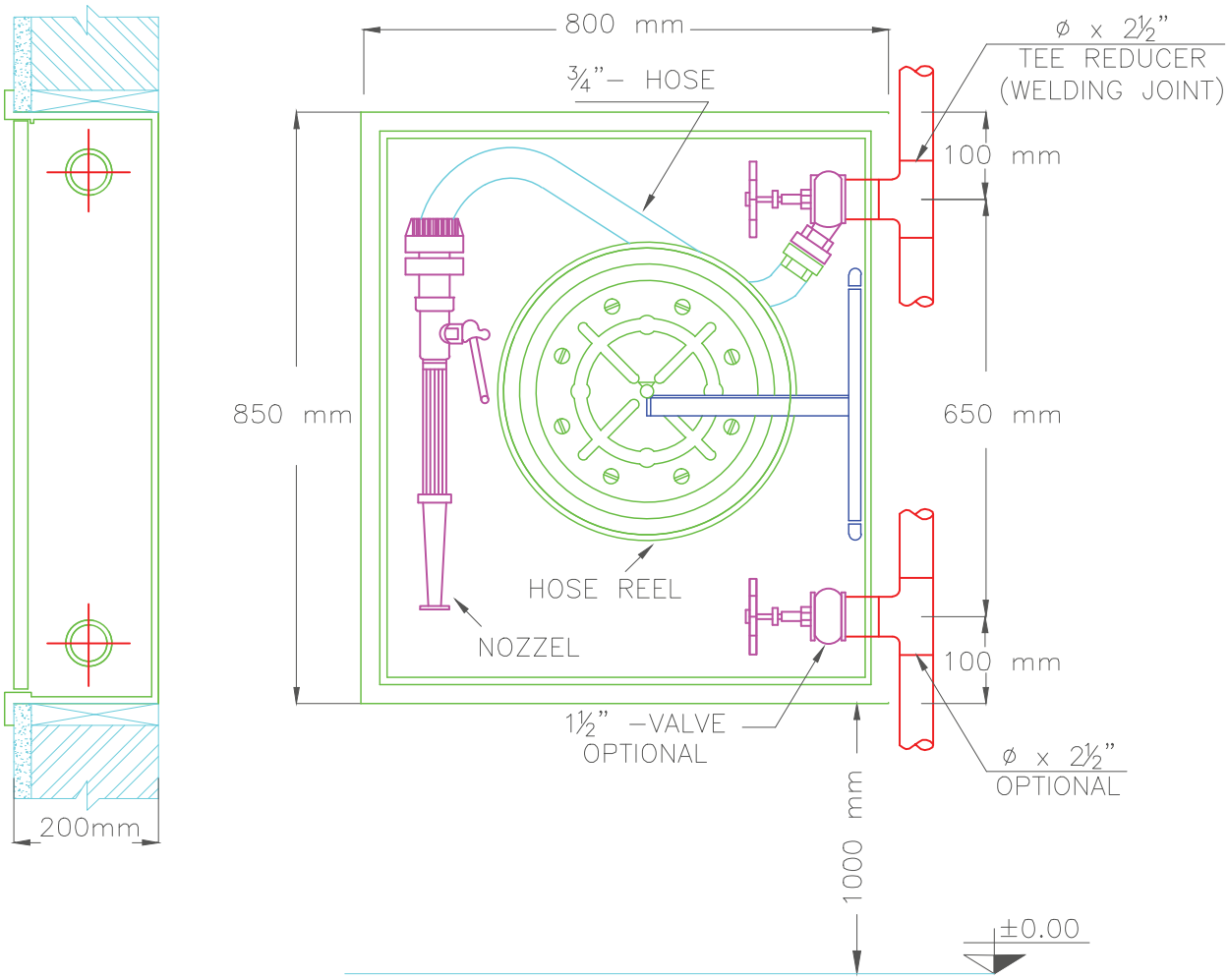

۱ـ۳ـ۴ـ نقشه جزییات جعبه آتش‌نشانی : شکل ۴ـ۴ جزییات لوله‌کشی یک جعبه آتش‌نشانی (Fire box) را نشان می‌دهد و هم‌چنین نشان می‌دهد که در چه ارتفاعی از کف زمین باید جعبه را نصب نمود.

شکل ۴ـ۴ـ نقشه لوله‌کشی جعبه آتش‌نشانی

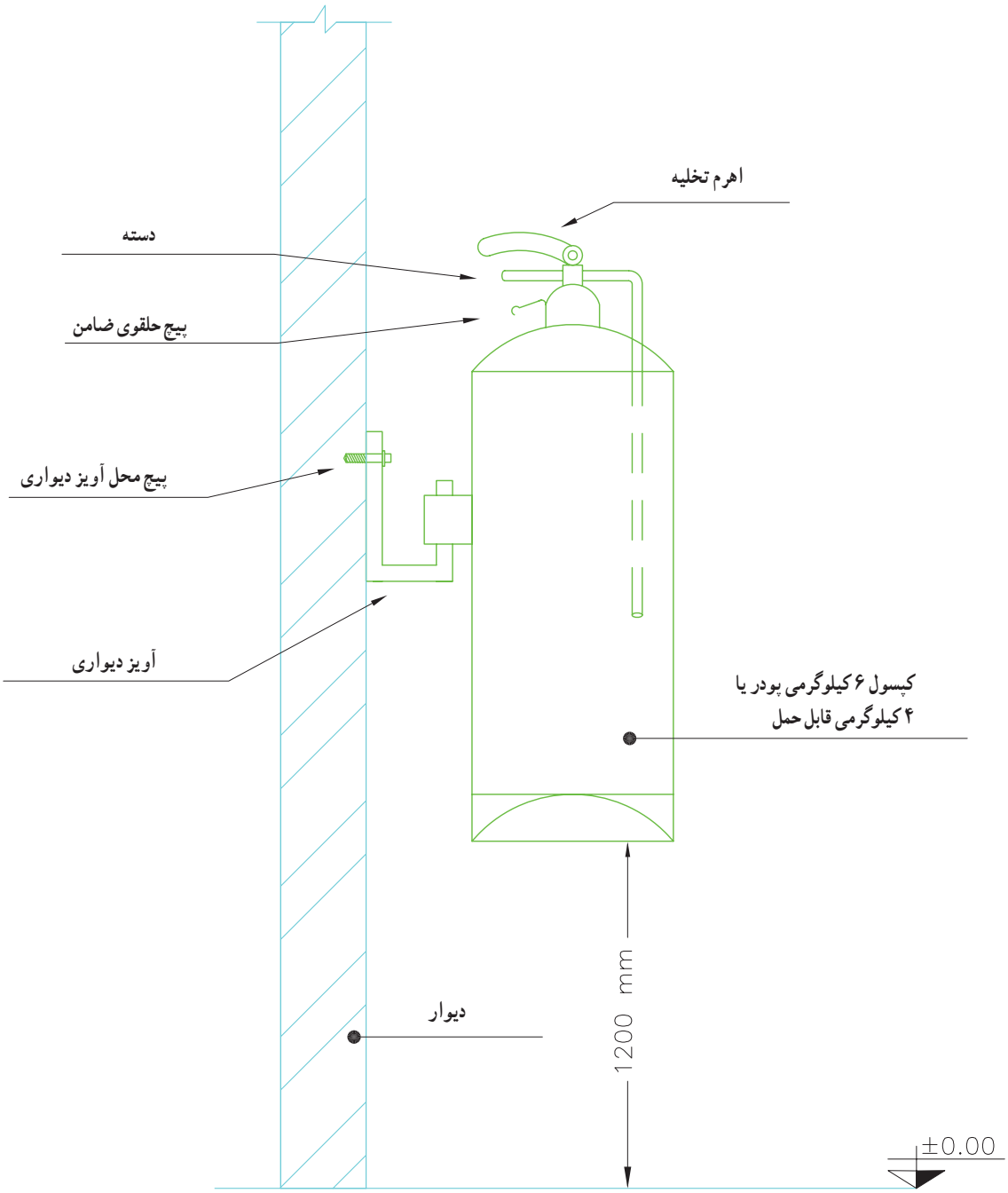

۲ــ۳ــ۴ــ نقشه جزییات کپسول آتش‌نشانی : شکل ۵ــ۴ جزییات نصب کپسول را نشان می‌دهد.

شکل ۵ــ۴ــ نقشه جزییات نصب کپسول آتش‌نشانی

۵ــ پیوست

۱ــ۵ــ نمادهای مورد استفاده در لوله‌کشی تأسیسات بهداشتی

DESCRIPTION	نماد گرافیکی	شرح
Cold Water	_ . _ . _ . _ . _ . _	لوله آب سرد
Hot Water	_ .. _ .. _ .. _ .. _	لوله آب گرم (مصرفی)
Hot Water Return	___ ... ___ ... ___ ... ___	لوله برگشت آب گرم (مصرفی)
Vent	_ _ _ _ _ _ _ _ _ _ _ _ _ _ _	لوله هواکش فاضلاب
Sanitary drain above floor or grade	_____ SAN _____	لوله فاضلاب بهداشتی (روی کف یا طبقه)
Sanitary drain below floor or grade	_____ SAN _____	لوله فاضلاب بهداشتی (زیر کف یا طبقه)
Storm drain	_____ SD _____	لوله آب باران
Storm drain above floor or grade	_____ ST _____	لوله آب باران (روی کف یا طبقه)
Storm drain below floor or grade	___ ___ ST ___ ___	لوله آب باران (زیر کف یا طبقه)
Floor drain		کف‌شوی
Funnel drain (open)		تخلیه غیرمستقیم به شبکه فاضلاب
Dry Well		چاه خشک

۲ــ۵ ــ نمادهای مورد استفاده در لوله‌کشی تأسیسات گرمایی

DESCRIPTION	نماد گرافیکی	شرح
Hot Water Supply (Low Temperatuer)	HWS	لوله رفت آب گرم
Hot Water Return (Low Temperatuer)	HWR	لوله برگشت آب گرم
Domestic Cold water	DCW	لوله آب سرد مصرفی
Domestic Hot water supply	DHWS	لوله آب گرم مصرفی
Domestic Hot water Recirculating	DHWR	لوله برگشت آب گرم مصرفی
Drain Pipe	D	لوله تخلیه
Expansion Pipe	E	لوله انبساط
Non Potabale Water Pipe	NPW	لوله آب غیرآشامیدنی
Gas	G G	لوله گاز شهری
Fuel Oil Suction	FOS	لوله مکش گازوئیل
Fuel Oil Return	FOR	لوله برگشت گازوئیل
Fuel Oil Discharge	FOD	لوله تخلیه گازوئیل
Fuel Oil Gage	FOG	لوله نشان‌دهنده میزان گازوئیل
Fuel Oil tank Vent	FOV	لوله هواکش مخزن گازوئیل
Fuel Oil tank Fill	FOF	لوله پرکن مخزن گازوئیل
Fuel Oil tank Over flow	FOO	لوله سرریز مخزن گازوئیل

۳ــ۵ ــ نمادهای مورد استفاده در فیتینگ‌های لوله‌کشی

DESCRIPTION	نماد گرافیکی	شرح
Threaded		فیتینگ دنده‌ای
Flanged		فیتینگ فلنجی
welded		فیتینگ جوشی
Soldered		فیتینگ لحیمی
Solvent Cement		فیتینگ سیمانی
Belt & Spigot		فیتینگ تسمه و توپی
Bushing (Reduear)		تبدیل
Cap		درپوش
Connection(bottom)		اتصال از زیر
Connection(top)		اتصال از بالا
Coupling(joint)		کوپلینگ
Cross		چهارراهی
Elbow(۹۰°)		زانو ۹۰ درجه
Elbow(۴۵°)		زانو ۴۵درجه
Elbow turn up		زانو به بالا
Elbow turn down		زانو به پایین

۴ــ۵ ــ نمادهای مورد استفاده در فیتینگ‌های لوله‌کشی

DESCRIPTION	نماد گرافیکی	شرح
Elbow Reducing		زانو تبدیل
Elbow,base		زانو پایه‌دار
Elbow,long radius		زانو با شعاع زیاد
Elbow,side outlet , outlet up		زانو با یک خروجی به بالا (سه‌راه کنج)
Elbow,side outlet, outlet down		زانو با یک خروجی به پایین (سه‌راه کنج)
Tee		سه راه
Lateral		سه راه (۴۵ درجه)
Tee,outlet up		سه راه خروجی به بالا
Tee,outlet down		سه راه خروجی به پایین
Reducer,concentric		تبدیل هم محور
Tee,reducing (show size)		سه راه تبدیل
Union,screwed		مهره ماسوره (دنده‌ای)
Union,fanged		مهره ماسوره (فلنجی)
flange		فلنج
Sleeve		غلاف

۵ــ۵ــ نماد شیرهای مورد استفاده در تأسیسات

DESCRIPTION	نماد گرافیکی	شرح
Gate valve		شیرکشویی
Gate, angel		شیر کشویی زاویه‌ای
Globe valve		شیرکف فلزی
Globe angel		شیرکف فلزی زاویه‌ای
Ball vavle		شیر توپکی
Butterfly		شیر پروانه‌ای
Air line		خط هوا
Plug valve		شیر سماوری
Three way		شیر سه‌راهه
Check,swing		شیریک‌سویه (پاندولی)
Check, spring		شیریک‌سویه (سوپاپی)
Check valve		شیریک‌سویه (پاندولی)
Relife(R)or safety(S)		شیر اطمینان
Pressure reducing	PRV-1	شیر فشارشکن
Lock shield		شیر قفلی
Square head cock		شیرسماوری سر چهارگوش
Solenoid	S	شیر برقی (کویل الکتریکی)
Diaphragm		شیر دیافراگمی
Hose bibb		شیر سرشیلنگی
Hose end drain		شیر تخلیه انتهای مسیر
Meter	M	کنتور

۶ــ۵ــ نمادهای وسایل بهداشتی در صنعت تأسیسات

DESCRIPTION	نماد گرافیکی	شرح
BATH	وان	
Corner		کنج
Recessed		عقب‌رفته
Roll Rim		لبه گرد
Angle		زاویه
Whirlpool		گردابی
Institutional or island		رسمی یا جزیره‌ای
Sitz Bath	SB	حمام
Foot Bath	FB	پاشویه
SHOWER	دوش	
Stall		کابین
Corner Stall		کابین گوشه
Shower head(plan)		دوش (پلان)
Shower head(Elevation)		دوش (نما)
Overhead gang Shower head(plan)		دوش جمعی (پلان)
Overhead gang Shower head(Elevation)		دوش جمعی(نما)

ادامه ۶ ــ ۵ ــ نمادهای وسایل بهداشتی در صنعت تأسیسات

DESCRIPTION	نماد گرافیکی	شرح
WATER CLOSET	**توالت و آبریزگاه**	
Floor		کف (شرقی)
Hung		فرنگی
Bidet	B	بیده
Low tank		مخزن شستشو در پایین
No tank		بدون مخزن شستشو
Pedestal		آبریزگاه پایه‌دار
LAVATORY	**روشویی**	
Vanity		پیش‌آمده
Wall	WL	دیواری
Pedestal		پایه‌دار
Corner	LAV	کنج
Manicure/Medical	ML	آرایشگاهی/ طبی
Dental	WL	دندانپزشکی

ادامه ۶ــ۵ــ نمادهای وسایل بهداشتی در صنعت تأسیسات

DESCRIPTION	نماد گرافیکی	شرح
SINK,Dishwasher	ظرفشویی	
Single basin		سینک یک لنگه
Twin basin		سینک دو لنگه
Plain kitchen sink		سینک ساده
Right drainboard		سینک راست‌سینی
Left drainboard		سینک چپ‌سینی
Double drainboard		سینک دوسینی
Sink/Dishwasher Combination		سینک ترکیبی با ماشین ظرف‌شویی
Dishwasher	DW	ماشین ظرف‌شویی
laundry	**رخت شویی**	
Single	LT	ماشین رخت‌شویی
Double	L T	ماشین رخت‌شویی(دوقلو)
Combination sink and laundry tray	S T	ماشین رخت‌شویی با سینک

۷ــ۵ ــ نماد تجهیزات مورد استفاده در صنعت تأسیسات

DESCRIPTION	نماد گرافیکی	شرح
Air vent, automatic		هواگیری خودکار
Air vent, manual		هواگیری دستی
Alignment, guide		هادی محوری
Anchor, intermediate		مهار ثابت (میانی)
Anchor, main		مهار اصلی
Expansion joint		قطعه انبساطی
Expansion loop		خم انبساطی
Flexible connector		رابط تاشو (لرزه‌گیر)
Hanger rod		بست آویز میله‌ای
Hanger spring		بست آویز فنری
Backflow preventer		مانع برگشت جریان
Pitch of pipe, rise(R)drop(D)		شیب لوله (R بالا , D پایین)
pressure gage and cock		فشارسنج با شیرسماوری
Heat transfer surface		سطح انتقال گرما (با توضیح)
Pump(indicate use)		پمپ (با کاربری مشخص)
Strainer		صافی
Strainer, blow off		صافی با شیر تخلیه
Thermometer		دماسنج
Thermometer well, only		دماسنج دیواری
Thermostat, electric		دماپای برقی
Thermostat, self contained		دماپای خود حساس
Unit heater (indicate type)		واحد گرم‌کن (نوع نشان داده شده)
Radiator		رادیاتور
Fan coil – Floor model		فن کویل زمینی
Expansion tank – open system		مخزن انبساط باز
Expansion tank – colse system		مخزن انبساط بسته

۸ــ۵ــ نمادهای مورد استفاده در سیستم آتش‌نشانی

DESCRIPTION	نماد گرافیکی	شرح
Fire protection water supply	F	لوله رفت آب آتش‌نشانی
Wet standpipe	WSP	لوله‌تر عمودی
Dry standpipe	DSP	لوله خشک عمودی
Combination standpipe	CSP	لوله ترکیبی عمودی
Automatic fire sprinklr	SP	آبفشان خودکار
Pipe hanger		نگهدارنده لوله
control valve		شیر کنترل
Alarm check valve		اخطار شیریکطرفه
Dry pipe valave		شیر لوله خشک
Upright fire sprinkler heads		پایه آبفشان بالای سر
Fire hydrant		شیر آتش‌نشانی
Wall fire department connection		شیر سازمان آتش‌نشانی
Sidewalk tire department connection		شیر آتش‌نشانی پیاده‌رو
Fire hose rack		چرخ شیلنگ آتش‌نشانی
Surface mounthed fire hose cabinet	FHC	جعبه شیلنگ آتش‌نشانی
Recessed fire hose cabinet	FHC	جعبه شیلنگ آتش‌نشانی توکار
signal detector	**آشکارسازها**	
Heat (thermal)		گرمایی
Smoke		دود
Gas		گاز
Flame		شعله

فهرست منابع و مآخذ

۱ــ لیلاز مهرآبادی ــ امیر و آقازاده هریس ــ احمد : نقشه‌کشی تأسیسات کد ۴۶۴/۴

۲ــ فولگو، ک : طالع، هوشنگ (مترجم) : تأسیسات و تجهیزات ساختمان ــ مجتمع آموزش صنعتی کشور

۳ــ دفتر تدوین و ترویج مقررات ملی ساختمان ــ مبحث هفدهم ــ لوله‌کشی گاز طبیعی ساختمان‌ها

۴ــ دفتر تدوین و ترویج مقررات ملی ساختمان ــ مبحث شانزدهم ــ تأسیسات بهداشتی

۵ــ دفتر تدوین و ترویج مقررات ملی ساختمان ــ مبحث چهاردهم ــ تأسیسات گرمایی، تعویض هوا و تهویه مطبوع

۶ــ معاونت برنامه‌ریزی ریاست جمهوری نشریه ۶ــ۱۲۸ : مشخصات‌فنی‌عمومی‌تأسیسات مکانیکی ساختمان (جلد ششم) نقشه‌های جزئیات

۷) ASHRAE FUNDEMENTAL 2005